应届生求职网
YingJieSheng.COM
中国领先的大学生求职网站

应届生校园招聘 2019

求职大礼包

广东省农村信用社篇

应届生论坛广东省农村信用社版：
http://bbs.yingjiesheng.com/forum-1488-1.html

应届生求职大礼包 2019 版-其他行业及知名企业资料下载区：
http://bbs.yingjiesheng.com/forum-436-1.html

应届生求职招聘论坛（推荐）：
http://bbs.yingjiesheng.com

目录

第一章 广东农村信用社简介.....5
1.1 广东农村信用社概况.....5
1.2 广东农村信用社历史.....5
1.3 组织架构图.....8
第二章 广东农村信用社笔试资料.....9
2.1 惠州笔试.....9
2.2 2016 年梅州农信社部分题目及经验.....9
2.3 珠海农商银行 2016 招聘考试题目.....22
2.4 惠州笔试.....27
2.5 2016 年梅州农信社部分题目及经验.....28
2.6 广东农村信用社省联社出题的笔试经验.....42
2.7 惠州市 2 月 1 号笔试.....42
2.8 中山农商行.....53
2.9 佛山农商行 2015 笔试真题回忆行测.....53
2.10 2014 广东农村信用社（阳江地区）笔经，回馈论坛.....69
2.11 2014 汕头农商行回忆题.....70
2.12 笔试题型.....71
2.13 揭阳农商行笔试金融题.....71
2.14 清远农商银行笔试试题.....73
2.15 梅州农信社笔试.....78
2.16 农商银行笔经分享.....81
2.17 中山农商行笔试.....81
2.18 广东农信社详细笔经.....81
2.19 汕头农信笔试.....83
2.20 揭阳农信社考试试题 78 道.....90
2.21 清远农商笔试加面试过程.....101
2.22 揭阳农信部分真题与答案解析.....105
2.23 揭阳农商银行考试.....108
2.24 肇庆笔试.....111
2.25 揭阳潮州农信考试题目.....111
2.26 揭阳笔试.....113
2.27 茂名农信社点点.....114
2.28 完整的题目.....114
2.29 阳江卷 部分 35 道.....120
2.30 顺德农商银行笔试经验.....129
2.31 清远农信社 笔试真题和答案详解.....130
2.32 惠州农信社真题真情大奉送【100 道】.....153
2.33 汕头农信题重新整理-更新到 80 题.....171
2.34 韶关农信社的一些考试情况.....184
第三章 广东农村信用社面试资料.....185
3.1 顺德农商行面试感受.....185
3.2 17 年校招顺德农商银行的面.....185

3.3 潮州潮安面试.....187
3.4 潮阳农信社面经（新手发帖攒人品，求勿喷）.....187
3.5 中山农商银行面筋.....188
3.6 佛山高明农商银行面试.....188
3.7 2016 高明农商行面试.....189
3.8 博罗总行面试 留个下一届同学参考.....189
3.9 东莞农商行面试 分享 求 offer~~.....190
3.10 东莞农商行面试.....190
3.11 2015.01.05 三水信社终面面经~.....191
3.12 三水农信社面试归来.....191
3.13 江门融合农商银行笔试一面二面全过程.....192
3.14 清远农商面试.....192
3.15 佛山农商行面经.....193
3.16 顺德农商行面试.....193
3.17 肇庆端州农商银行面试.....194
3.18 肇庆面试归来.....194
3.19 顺德农商第一第二轮面经.....195
3.20 面试归来.....195
3.21 清远连州农信社面经.....195
3.22 顺德农商银行最终面试经验.....196
3.23 高州农信社面试流程.....197
3.24 端州农信面试.....198
3.25 顺德农商银行初面.....198
3.26 顺德农商行 面筋.....199
3.27 阳江农信社面试.....199
3.28 顺德农商银行一面归来.....200
3.29 韶关农信社面试经历.....200
第四章 广东农村信用社综合求职经验.....202
4.1 2017 茂名高州农信社笔试面试经验贴（超级全面）.....202
4.2 2017 年廉江农村信用社的笔经和面经~.....202
4. 3 广东银信中心笔经面经.....204
4.4 广东银信网络岗笔经面经.....204
4.5 潮阳农商笔试面经 和 普宁面经.....205
4.6 农信社上岸经验贴.....206
4.7 2016 潮安农信.....206
4.8 中山农商.....207
4.9 顺德农商行--广东农村信用社 ji 笔试+ 一面+二面.....207
4.10 2016 年佛山三水农信社招聘笔经+面经.....209
4.11 佛山高明农商银行.....210
4.12 2015 年农商行秋招经验分享.....210
4.13 惠州市农商行笔试面试经历.....213
4.14 清远农信社经验之谈.....213
4.15 清远清新农信社备考有感.....215
4.16 2014 年秋招，顺德农商银行面试+笔试+面试经验.....218

4.17 佛山农商 2015 校招面经&笔经.....220
4.18 给下年农信考试的一点经验.....222
4.19 2013 届中山农信社笔试和面试经验.....222
4.20 清远农商行笔试+面试题.....223
4.21 农商笔试面试经验.....224
4.22 江门市区农村信用社笔试+面试经历（超详细）.....225
4.23 谈在农信半年的感想.....226
附录：更多求职精华资料推荐.....228

内容声明：

本文由应届生求职网 YingJieSheng.COM（http://www.yingjiesheng.com）收集、整理、编辑，内容来自于相关企业的官方网站及论坛热心同学贡献，内容属于我们广大的求职同学，欢迎大家与同学好友分享，让更多同学得益，此为编写这套应届生大礼包 2019 的本义。

祝所有同学都能顺利找到合适的工作！

应届生求职网 YingJieSheng.COM

第一章 广东农村信用社简介

1.1 广东农村信用社概况

广东省农村信用社联合社成立于 2005 年 8 月 5 日，是由广东省内的 4 家地市级农村信用合作联社(农村商业银行)和 95 家县(市、区)级农村信用合作联社(农村信用合作社联合社、农村商业银行、农村合作银行)自愿入股组成，具有独立企业法人资格的地方性金融机构。经省政府授权，广东省农村信用社联合社在省政府的领导下，负责行使对辖内市、县(市、区)农村信用合作联社、农村信用合作社联合社、农村合作银行、农村商业银行等农村合作金融机构的行业管理、业务指导、协调服务职能。

截至 2009 年末，广东省农村合作金融机构共有各类营业机构网点 5622 家，从业人员 5.9 万人，是广东省内营业网点最多、服务面最广的金融机构；本外币各项存款余额 7454.99 亿元，本外币各项贷款余额 4589.58 亿元，存贷款规模在省内各金融机构中位居第二，在全国农信系统中位居第一。

成立五年来，省联社积极推进全省农村金融合作机构改革工作，成绩斐然。全省农村合作金融机构 230 亿元央行专项票据全部成功兑付，成为率先完成该项工作的省份之一；资产质量明显提升，不良贷款持续双降；风险防控能力不断提高，案防制度建设和流程化管理改革工作进展顺利；统一法人工作圆满完成，法人治理结构进一步得到完善；产权制度改革取得突破，广州、东莞、顺德 3 家农村商业银行于 2009 年底顺利挂牌营业；经营效益稳步增长，2009 年全年，全省农村合作金融机构实现账面利润 56.3 亿元，经营利润 122.48 亿元，连续五年实现增长，年均增长额分别为 11.97 亿元和 22.258 亿元。

广东省农村合作金融机构始终以服务“三农”、中小企业和县域经济为宗旨，积极推动农村和地方经济的发展，在支持广东农村经济和中小企业发展中发挥着其他金融机构无法替代的作用，是名副其实的农村金融主力军。

1.2 广东农村信用社历史

五十年代艰苦创业

伴随着新中国经济恢复的脚步，广东省第一个农村信用社于 1951 年 12 月在台山县石岗乡试办成立。广东省农村信用社在一无所有中艰难起步，艰苦奋斗，自主发展，逐渐发展壮大，为“三农”事业的发展留下了动人的篇章，为新中国广东农村金融的发展作出了巨大贡献。

六七十年代跌宕起伏

由于历史的原因，六七十年代广东省农村信用社的发展经历了一段跌宕起伏的时期，农村信用社进入一段经营无序、增长停滞阶段。但在全省农信人的努力下，在一定程度上支撑了当时飘摇的农村金融，为迎来改革开放的春天保存了恢复发展的火种。

八十年代改革开放

“忽如一夜春风来，千树万树梨花开。”改革的春风拂醒了沉睡的南粤大地，广东省农村信用社在农业银行的领导下迎来了新的飞跃，经历了一系列的改革，逐步改变经营体制，扩大经营规模，扶持农村经济发展，为改革开放的广东农村燃烧了一把属于信合的烈火。

九十年代蓬勃发展

1996 年底，农村信用社与农业银行脱离行政隶属关系，逐步建立起以市场为导向的现代金融管理构架，走上了“自主经营，自我约束，自负盈亏，自担风险”的发展道路，逐步迈向金融电子化、服务差异化、管理人性化的发展道路。中国加入 WTO 后，广东省农村信用社在立足“三农”的基础上，加强与企业合作，树立良好的社

会形象，推动各地经济发展，促进广东省的现代化进程。

新世纪深化改革

随着各大商业银行退出农村金融市场，外资银行在大中城市开始抢滩。新世纪的农村信用社由于体制和历史原因，遭遇了发展瓶颈，2004 年 8 月，国务院批准我省参加第二批深化农村信用社改革试点。我省农村信用社新一轮的改革正全面铺开。

二十世纪 50 至 70 年代

1951 年 12 月 23 日，广东省第一个农村信用社在台山县石岗乡试办成立。

1952 年，根据试点经验，中国人民银行广东省分行提出“积极组织、加强领导、稳步前进”的方针，布置各级银行配台土改运动，大力开展农村信用社的建社工作。

l954 年 3 月，中共华南分局召开广东省信用合作社会议．信用合作运动进入新的发展阶段。1954 年 11 月，广东省第一届信用合作代表会议召开，会议制定，《广东信用合作社章程准则》，成为进一步办好信用社的指导性文件。

1958 年 lO 月，中国人民银行广东省分行下发《关于人民公社金融机构的意见》，对信用社进行了改革，以公社为单位设立银行营业所。

1958 年 l2 月，中央决定改革农村财贸金融体系，实行“两放、三统、一包”的新体制，把农村信川机构下放到人民公社，信用部既是公社的组成部分，又是人民银行在当地的营业所。

1959 年 4 月，中央作出《关于加强农村人民公社信贷管理工作的决定》，把下放到公设的银行机构重新收回，把原属信用社的经营管理权下放到生产大队。

1959 年 6 月底，银行营业所(即人民公社信用部)与信用分部又实行分帐管理。

l961 年 6 月、9 月，在广东省第二次、的三次分行、中心支行行长会议上决定，重新恢复信用社名义，并提出信用社要做到“独立核算、自负盈亏”。

1969 年，全国推广河南省嵩县阎庄公社实行贫下中农管理信用社的经验。

1972 年 6 月，省财政局(当时人民银行省分行与省财政局合作)主持召开了农村信用合作工作会议，纠正了某些错误做法。

1974 年底，省行根据总行布置进行农村金融体制改革试点。

1976 年，省行制定了《关于试行营业所和信用社合署办公的初步方案》，营业所与信用社实行两种所有制分别核算，两套资金两本帐，两种干部编制，统一领导。

二十世纪 80 至 90 年代

1980 年 9 月，农业银行对信用社体制提出系列改革方案，逐步改变信用社的体制，恢复和加强“三性”(组织上的群众性．管理上的民主性，经营上的灵活性)，还其合作金融组织的本来面目，变官办为民办。

1983 年 2 月，中国农业银行广东省分行根据总行《关于改革信用社管理体制试点的同志》，在全省选取 20 个县作试点。

1984 年，改革农村信川社体制的工作在广东全面铺开，农村信用社实行民主管理，自主经营，独立核算，自担风险，自负盈亏，逐步建立起与合作金融组织相适应的内部经营管理机制。

1987 年底，全省已建立农村信用社县级联社 110 个，配备十部 938 人，统筹掌握信用合作发展基金 1086 万元，退职退休基金 5460 万元，拥有同定资产 3064 万元。

1996 年，农村信用合作社与农业银行脱离行政隶属关系。

二十一世纪初

2001 年 12 月 28 日，珠江三角洲农村信用社储蓄联网业务正式开通。

2003 年 6 月 27 日，《围务院关于印发渫化农村信用社改革试点方案的通知》(国发[2003] 15 号)文件下发，提出深化农村信用社改革方案，明确改革思想、总体原则、主要内容和组织安排等内容，为农村信用改革指明了方向。

2003 年 8 月 18 日，国务院深化农村信用社信用社改革试点工作座谈会在北京召开，中共中央政治局委员、国务院副总理黄菊出席会议并讲话，会议进一步明确十点工作的任务和要求，布置第一批试点单位山东等8个省(自治区、直辖市)的试点工作，标志着深化农村信用社改革试点工作正式启动。

2004 年 8 月 l7 日，《国务院办公厅关于进一步深化农村信用社改革试点的意见》(国办发[2004] 66 号)文件下发，选定广东等 20 个省(自治区、直辖市)进行第二批改革试点。我国农村信用社改革在规模和进程上进入一个新的历史时期。

2005 年 1 月 14 日，广东省委、省政府在广州召开广东省深化农村信用社改革试点动员大会，省深化农村信用社改革试点领导小组成员，各市、县(区)政府，人民银行广州分行，广东银监局及分局，各农村信用社负责人等约 400 人对加了会泌，省委副书记欧广源主持会议，省委副书记、省长黄华华作动员报告。这次会议吹响了广东省农村信用社改革的号角，意味着广东省农村信用社改革试点工作在全省范围内全面铺开。

2005 年 2 月 1 日，我省《广东省深化农村信用社改革试点实施方案》(粤府[2004]130 号)获中国银行监督管理委员正式批复通过。

2005 年 2 月至 5 月，全省农村信用社完成清产核资工作。

2005 年 3 月 28 日，中国银行业监督管理委员会办公厅批复同意我省筹建广东农村信用社联合社

2005 年 3 月 6 日，广东省深化农村信用土改革领导小组下发了《广东省农村信用社增资扩股工作的指导意见》。5 月 20 日，省联社筹备组于中山市举办增资扩股工作培训班，全省农村信用社增资扩股工作全面启动。截至 6 月底，全省共 90 家联社已经开展了增资扩股工作，共增扩新股本金 68.72 亿，完成扩股计划 133 亿的 51.67%。至 2005 年 5 月底，东莞、博罗联社统一法人工作试点工作完成并已开业，广州等 24 家联社统一法人的筹建工作正在进行。

2005 年 6 月 2 日，我省顺德等第一批 25 家联社顺利通过了人民银行总行的审核，成功申请专项票据 55 亿元，较好地完成了农村信用社改革地阶段性目标，为第二批票据申请上作积累了宝贵的经验。

2005 年 7 月 11 日至 12 日，广东省农村信用社联合社创立大会在广州召丌，来自全省 99 家农村信用联社的

法人代表和省联筹备组代表约 150 人参加会议。会议期间召开了省联社第次社员代表大会，讨伦通过了省联章程、有关议事规则和基本管理制度，选举产生了第一届理事会成员。罗继东当选为省联社第一届理事会理事长，苏宝玉当选为常务理事。省联社创立大会的召开，标志着我省深化农村信用社改革试点取得阶段性成果。

2005 年 7 川 28 日，中国银行监督管理委员会批复广东省农村信用社联合社开业。

2005 年 8 月 5 日，广东省农村信用社联台举行开业揭牌仪式，正式丌业。

2006 年 5 月，中共广东省委决定成立中共广东省农村信用社联合社委员会。省联社党委在省委直接领导下进行工作。

1.3 组织架构图

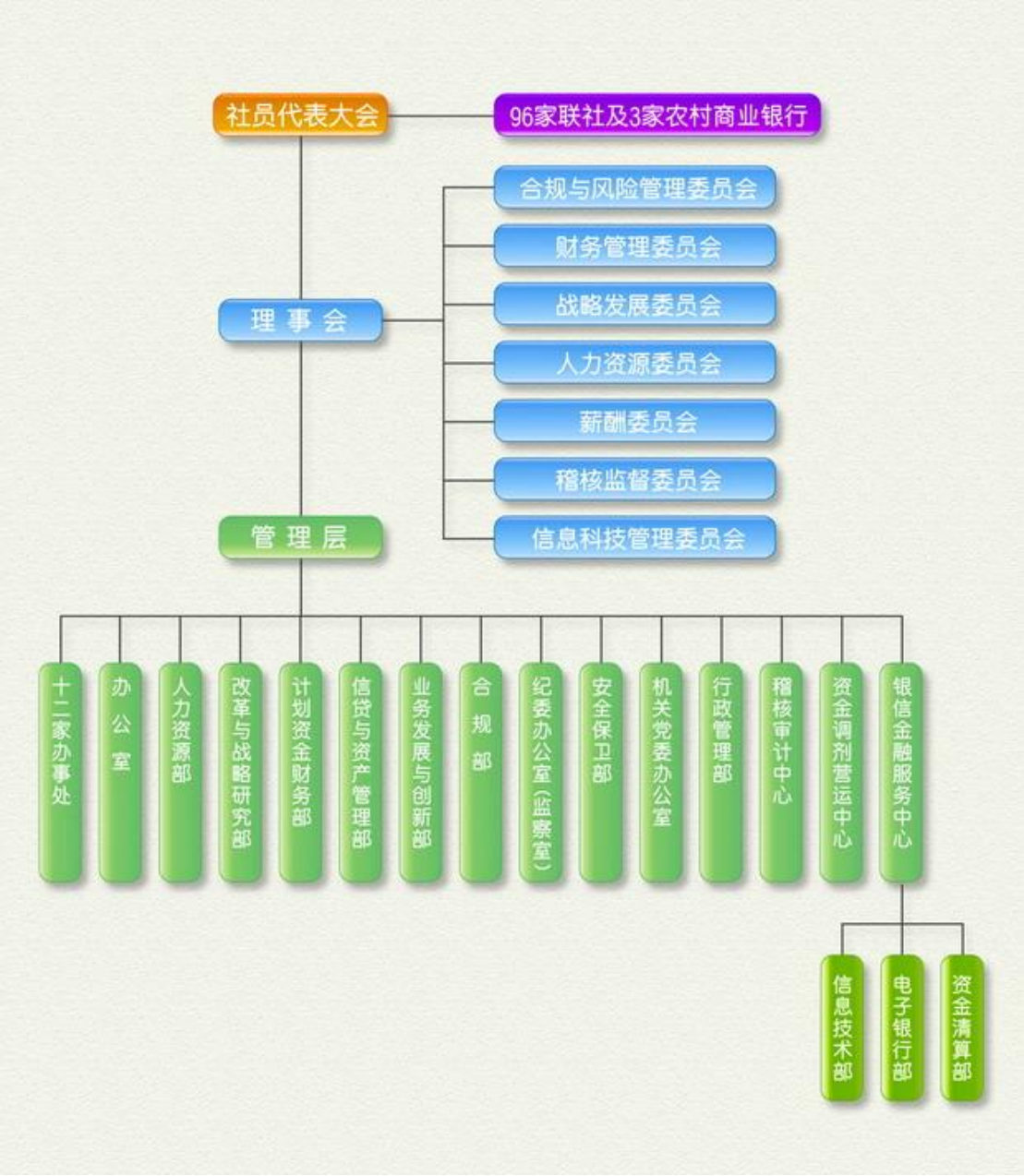

如果你想了解更多广东农村信用社的概况，你可以访问广东农村信用社官方网站：
http://www.gdrcu.com/index.php

第二章 广东农村信用社笔试资料

2.1 惠州笔试

本文原发于应届生 BBS，发布时间：2016 年 4 月 5 日
地址：http://bbs.yingjiesheng.com/thread-2037745-1-1.html

对自己兑现诺言来了，过了笔试就来分享一下经验，在等面试通过与否。 今年惠州的农商行笔试时间好晚，三月十二日才笔试，等不起啊，拿了几个 offer 又不敢签又拒掉了，因为还是想回来发展。

笔试的时候发现很多与公务员的题目一样的，跨度也很大，其中有 12 国考，其他的忘了，好像 16 年的也有，如果真心想考农信社这几年的公务员还是做一做，数学题感觉蛮难的，一个字蒙，金融题的话全部蒙的，只背了传说的三百题，结果好像只出了一两道，人品啊，不过好像出的蛮基础的，只是我不会而已，可以看看银行基础从业。一百道题两个小时，其中 25 道金融。

总的来说，考到感觉运气成分大于实力，主要想分享的是 要为了主要的目标尽可能地搜集更多的信息，才能更有把握，在等通知的时候，不能死守一棵树，要先把握好第二心水的工作，不然到时候就会竹篮打水一场空，这两年好像农商行都在缩招，越来越难考了，去到笔试考前发现还有人坐在考场前的地上奋笔疾书猛背书，学霸的世界虽然不懂，不过还是敬佩的。当然我也有朋友没怎么复习，也不是大神，也考过了，不过不是惠州的，而且已经通过面试体检已经上岗培训的了。

希望大家都能拿到满意的 offer。

2.2 2016 年梅州农信社部分题目及经验

本文原发于应届生 BBS，发布时间：2016 年 2 月 27 日
地址：http://bbs.yingjiesheng.com/thread-2033581-1-1.html

这次出的题目大部分都是近几年的公务员试题。我做了几十张近几年的公务员试题，想不到偏偏出了我没有做过的那些，我想这也是人品不好□， 不过也练了题感吧~ 我发这个贴回馈论坛，因为楼主也是在这里看到一些经验的，希望攒个人品，能拿到面试的机会~

言语理解

21、依次填入下列横线处的词语，最恰当的一组是：A

焦裕禄是在建设社会主义的伟大实践中涌现出来的先进_____，作为领导干部他亲民爱民、艰苦奋斗、科学求实、迎难而上、无私奉献，他是全国党员学习的_____ 。

A.典型 典范

B.楷模 范例

C.类型 典范

D.典范 典型

22、依次填入下列横线处的词语，最恰当的一组是：C

英雄、英雄主义、英雄文化是互为依托、_____的，没有英雄就谈不上英雄主义，谈不上英雄文化，而英雄文化又会源源不断地_____、_____英雄与英雄主义。

A.相濡以沫 产生 滋养

B.相依相伴 孕育 生长

C.相伴相生 孕育 滋养

D.生死相随 出现 滋长

23、依次填入下列横线处的词语，最恰当的一组是 B

作为维护世界和平的两大力量、促进共同发展的两大市场、推动人类进步的两大文明，中国和欧洲的每一次_____、_____，不仅相互影响，也牵引着世界的神经。

A.互望 和谈

B.对望 对话

C.凝望 谈话

D.对视 谈判

24、填入横线上的词语，最恰当的一项是：

马航 MH370 上发生了什么，依然是一个难以揭开的谜团。在飞机黑匣子最终找到之前，具体细节的付之阙如、权威渠道的口径不一、官方消息的前后矛盾，让飞机的去向____A___，也给围绕此事进行的各方解读提供了巨大的想象空间。

A.扑朔迷离

B.虚无缥缈

C.错综复杂

D.眼花缭乱

25、次填入下列横线处的词语，最恰当的一组是：D

_____国防和军队改革，_____军事战略指导，_____现代军事力量体系。

A.完善 深化 加强

B.深化 完善 加强

C.加强 深化 完善

D.深化 加强 完善

26、50 年来，全国道德模范孙茂芳先后赡养了 18 位孤残老人，与 11 位残疾人结为兄妹关系，还从家庭助困金中拿出 46 万多元资助 38 位学童和特困家庭。有人对他说:"你是不是有点傻啊? "他回答到："我愿意当一辈子人民可信可托的'傻子'，我还要带动更多人去做这样的'傻子'。C

对于选文中"傻子"，理解错误的一项是：

A."傻子"不是真的傻，而娃把爱奉献给了社会
B."傻子"在这里是反语，明贬暗褒
C.自私之心人皆有之，所以很多人并不认可孙茂芳的做法
D.从利我的角度孙茂芳是"傻子"，从利他的角度孙茂芳是"智者"

28、正如青春是什么样的并无标准答案一样，成人礼上的少男少女们也有选择的自由，不可拘执一端。穿汉服当然可以，但并不意味着不可以有其他的选择。成人礼之所以令人难忘，正在于从这一天开始，这些走过"成人门"的男生女生具有了独立判断的个体权利。强求一律，横加指责，未免失之过苛。
文中划线处"选择的自由"指的是(B)。
A.成人礼上学生或穿汉服，或穿两装
B.学生可以自主选择成人礼上的着装
C.学生可以自己决定是否参加成人礼
D.学生可以自主选择带到成人礼上的礼物

25、领导人整顿风气，很多人不以为然，以为这是小题大做。据说，形成优良社会秩序，最重要的是制度。这种观念流行一时，然而不乏偏颇。制度是刚性约束，风气是柔性导引，从逻辑上说，风气导引于先，制度约束于后。风气、制度交相为用，自然能够收到奇效。
关于"风气"和"制度"的关系，描述正确的是(A)。
A.风气与制度并重
B.制度比风气重要
C.制度是风气的引导
D.制度不及风气重要

29、进入马年，"马上就有"这一句式迅速流行："马上有钱"、"马上有房"、"马上有份好工作"。"马上就有"的祝福语，是马年才有;"马上就有"的社会心态，却早已在不经意间造访我们的时代。一毕业马上要有高薪工作，一工作马上让全家人凑钱买房，别人有了自己也马上要有，希望不能"马上兑现"就立刻抱怨。"马上就有"，倾诉着人们对美好生活的急切期盼，也在一定程度上映照出当今社会中的焦虑、浮躁与喧嚣心态。C
这段话对"马上就有"，所持的态度是：
A.肯定
B.否定
C.有肯定也有否定
D.不置可否

33、底线无形地存在于两个地方。一在社会中，一在每个人心里。如果人们都降低自己的底线，社会的底线一定下降。社会失去共同遵守的底线，世道人伦一定败坏;如果人人守住底线，社会便拥有一条美丽的水准线——文明。因此说，守住底线，既是为了成全社会，也是成全自己。C
对"底线"的理解，不正确的一项是：
A.每个人心中的底线下降会导致社会的底线下降
B.每个人都遵守底线，社会才会变得文明
C.社会的底线下降时每个人心中的底线下降的标志
D.守住底线既有利于个人成长，又有利于社会发展

37、"酷抠族"是指拥有较高学历、较高收入的中产阶级人群。这类人擅长精打细算过日子，通过转移消费重点，更好地配置"有数"的金钱。他们摒弃奢侈消费，在不影响生活质量的前提下，用最少的金钱获取最大的物质和心理满足感。他们以着装从简为荣，以盲目攀比为耻;以物尽其用为荣，以铺张浪费为耻;以心态阳光为荣，以纠结抑郁为耻……这是一个崇尚节约，追求简单、自然的生活方式的社会族群。

为"酷抠族"定义最准确的一项是：C

A.是指拥有较高学历、较高收入的中产阶级人群

B.是指崇尚节约，追求简单、自然的生活方式的社会族群

C.是指拥有较高学历、较高收入、追求节约、简单、自然的生活方式的社会族群

D.是指精打细算、摒弃奢侈、从简为荣，主张物尽其用、心态阳光的中产阶级人群

39、梁君健希望通过《四个中国人》传递这样一种信息——非物质文化遗产的核心是人，淡化非遗本身的美术或者历史价值，强化它对这一个个传承人生命的价值。书中写道："程宵春手艺的精进，生活态度的恬淡，都向我们展示了一个有传承的行业，是如何塑造出一个个丰富的个体生命。" B

符合原文的一项是：

A.非物质文化遗产应强化其艺术价值

B.非物质文化遗产更注重传承人生命的价值

C.非物质文化遗产的核心是行业的传承

D.历史价值要比个体生命的价值更重要

演绎推理　这原题其实修改考研 MBA 逻辑判断的题

1.实验发现，孕妇适当补充维生素 D 可降低新生儿感染呼吸道合胞病毒的风险。科研人员检测了 156 名新生儿脐带血中维生素 D 的含量，其中 54%的新生儿被诊断为维生素 D 缺乏，这当中有 12%的孩子在出生后一年内感染了呼吸道合胞病毒，这一比例远高于维生素 D 正 常的孩子。

以下哪项如果为真，最能对科研人员的上述发现提供支持？A

A.上述实验中，54%的新生儿维生素 D 缺乏是由于他们的母亲在妊娠期间没有补充足够的维生素 D 造成的

B.孕妇适当补充维生素 D 可降低新生儿感染流感病毒的风险，特别是在妊娠后期补充维生素 D，预防效果会更好

C.上述实验中，46%补充维生素 D 的孕妇所生的新生儿也有一些在出生一年内感染呼吸道合胞病毒

D.维生素 D 具有多种防病健体功能，其中包括提高免疫系统功能、促进新生儿呼吸系统发育、预防新生儿呼吸道病毒感染等

2.某研究中心通过实验对健康男性和女性听觉的空间定位能力进行了研究。起初，每次只发出一种声音，要求被试者说出声源的准确位置，男性和女性都非常轻松地完成了任务；后来，多种声音同时出发，要求被试者只关注一种声音并对声源进行定位，与男性相比，女性完成这项任务要困难得多，有时她们甚至认为声音是从声源相反方向传来的。研究人员由此得出：在嘈杂环境中准确找出声音来源的能力，男性要胜过女性。D

以下哪项如果为真，最能支持研究者的结论？

A.在实验使用的嘈杂环境中，有些声音是男性不熟悉的声音

B.在实验使用的嘈杂环境中，有些声音是女性熟悉的声音

C.在安静的环境中，人的注意力容易分散；在嘈杂的环境中，人的注意力容易集中

D.在嘈杂的环境中，男性注意力更易集中

3.长期以来，人们认为地球是已知唯一能支持生命存在的星球，不过这一情况开始出现改观。科学家近期指出，在其他恒星周围，可能还存在着更加宜居的行星。他们尝试用崭新的方法开展地外生命搜索，即搜寻放射性元素钍和铀。行星内部含有这些元素越多，其内部温度就会越高，这在一定程度上有助于行星的板块运动，而板块运动有助于维系行星表面的水体，因此板块运动可被视为行星存在宜居环境的标志之一。D

以下哪项最可能是科学家的假设？

A.虽然尚未证实，但地外生命一定存在

B.没有水的行星也可能存在生命

C.行星内部温度越高，越有助于它的板块运动

D.行星如能维系水体，就可能存在生命

4.有些低碳经济是绿色经济，因此低碳经济都是高技术经济。

以下哪项如果为真，最能反驳上述论证？A

A.绿色经济都不是高技术经济

B.绿色经济有些是高技术经济

C.有些低碳经济不是绿色经济

D.有些绿色经济不是低碳经济

5.人或许可以分为两类：有那么一点雄心的和没有那一点雄心的。对普通人而言，那一点雄心，是把自己拉出庸常生活的坚定动力；没有那一点雄心的，只能无力甚至无知无觉地，慢慢地被庸常的生活所淹没。在变革时代，那一点雄心或许能导致波澜壮阔的结果。

以下哪项陈述构成对上文观点的反驳？C

A.编草鞋的刘备，从来没有忘记自己是皇叔。就凭这一点，他从两手空空到三分天下有其一

B.张雄虽壮志凌云，却才智庸常，一生努力奋斗，但一事无成，还弄得遍体鳞伤

C.柳琴既无什么雄心，也无特别才华，仅凭天生丽质，一生有贵人相助，做成了很多事情

D.菊花姐姐既不才高八斗，也不貌美如花，但自视甚高，不断折腾，一生也过得风生水起

1.【答案】A。解析：科研人员通过实验得出"孕妇补充维生素 D 可降低新生儿感染呼吸道合胞病毒的风险"的结论。A 项直接支持了题干结论；B 项是"降低新牛儿感染流感病毒的风险"，而题干是"降低新生儿感染呼吸道合胞病毒的风险"，与题干结论无关；题干指出 54%的新生儿缺乏维生素 D，其中 12%感染呼吸道合胞病毒，而 C 项 Jt 余的 46%也有感染该病毒，说明维生素 D 缺不缺乏都会感染该病毒，削弱丫题干结论；D 项解释了维生素 D 的功能，与题干结论无关。故答案选 A。

2.【答案】D。解析：题干观点是男性比女性更能在嘈杂环境中准确找出声音来源。A 项和 B 项只说到"有些 声音"，并不全面，且没有在男女之间进行对比，不能支持题干结论；C 选项并未提到男女的区别，属于无关项；D 项相当于对题干的结论给出了解释，能够加强题干论证。故正确答案为 D。

3.【答案】D。解析：题干由"板块运动有助于维系行星表面的水体"推出"板块运动可被视为行星存在宜居环境的标志之一"的结论。D 项在前提和结论之间建立了联系，是题干结论成立所必需的假设。A 项不足以支撑结论；B 项题干中没有说到；C 项是题干内容的重复。故答案选 D。

4.【答案】A。解析：题干是一个缺少前提的三段论，要使题干结论不成立，只需证明结论的矛盾命题成立，即"有些低碳经济不是高技术经济"能由题干前提中推出。根据三段论的推理规则，一特得特，已知前提为特称，所需前提应为全称，排除 B、C、D 三项；将 A 项代入，可以推出"有些低碳经济不是高技术经济"，则题干结论为假，反驳了题干论证。故答案选 A。

5.【答案】C。解析：题干的观点是：有雄心或许能导致波澜壮阔的结果，没雄心只能被庸常的生活所淹没。A、D 两项均是有雄心的成功案例，都符合题干观点；B 项有雄心但没成功，由于题干只是说"或许"，所以也符合；C 项柳琴没有雄心却也做成了很多事情，反驳了题干观点。故答案选 C。

数学运算

46.有红、黄、蓝三种颜色的木棍各若干根，所有木棍的长度都是整数厘米，且同一颜色的木棍长度也相同。已知用两红两黄、两红两蓝和两黄两蓝的木棍拼成的长方形，面积分别为 20,28 和 35 平方厘米。问蓝色木棍的长度是多少厘米? A

A.8
B.7
C.5
D.4

47.将 10 名运动员平均分成两组进行对抗赛，问有多少种不同的分法? B

A.120
B.126
C.240
D.252

48.某医院药品仓库有 14600 克浓度为 98%的酒精。问加入多少克蒸馏水之后，可以稀释成浓度正好为 73%的消毒酒精? B

A.4600

B.5000

C.9600

D.19600

49.甲、乙、丙三人同时从起点出发，匀速跑向 100 外的终点，并在到达终点后立刻以相同的速度匀速返回起点。甲第一个到达终点时，乙和丙分别距离终点 20 米和 36 米。问当丙到达终点时，乙距离起点多少米? C

A.60

B.64

C.75

D.80

50.某高校学生宿舍实行用电定额制，每个月定额内每度电 0.5 元，超过定额后每度电涨价 60%。某宿舍上月用电 35 度，交费 22 元。问每个宿舍的用电定额是每个月多少度?B

A.15

B.20

C.25

D.30

51.某市针对虚假促销的专项检查中，发现某商场将一套茶具加价 4 成再以 8 折出售，实际售价比原价还高 24 元，问这套茶具的原价是多少元? C

A.100

B.150

C.200

D.250

52.某工厂接了一批订单，要生产 2400 件产品。在开始生产 10 天后，由于工艺改进每天多生产 30 件产品，结果提前 2 天交货。问该厂没有改进工艺前，每天能生产多少件产品? B

A.100

B.120

C.150

D.180

53.把如干个大小相同的立方体摆成如图形状：从上向下数，摆 1 层有一个立方体，摆 2 层共有 4 个立方体，摆 3 层共有 10 个立方体，问摆 7 层共有多少个立方体? A

file:///C:/Users/ADMINI~1/AppData/Local/Temp/msohtmlclip1/01/clip_image001.jpg

A.60

B.64

C.80

D.84

54.小赵每工作 9 天连休 3 天，某次他在周五、周六和周日连休，问他下一次在周六、周日连休是在本次连休之后的第几周? B

A.3

B.5

C.7

D.9

55.商店本周从周一到周日出售 A、B 两种季节性商品，其中 A 商品每天销量相同，而 B 商品每天的销量都是前一天的一半。已知周五和周六，A、B 两种商品的销量之和分别为 220 件和 210 件，问从周一到周日 A 商品总计比 B 商品多卖出多少件? D

A.570

B.635

C.690 D.765

金融题

24. 《票据法》所称票据为（C）。

A. 支票、股票、汇票 B. 支票、股票、本票 C. 支票江票、本票 D. 商业活动中的票证

25.流动资金贷款的偿还方式多为（C）。

A. 每半年结算一次利息，利随本清 B. 本息一次还清

c. 按月或按季结算利息、到期一次还本 D. 年底一次还清

39.境内机构经常项目外汇账户限额统一采用核定币种是（）。

A. 美元 B. 人民币 C. 可自由兑换的任何外币 D. 我国银行开办了外币存款业务的九种外币中的任何一种

80.根据企业的组合形式划分，最重要的企业法人形式为（D）。

A. 单一企业法人 B. 联营企业法人 C. 复合企业法人 D. 公司法人

112.远达化工厂急需一笔资金购买设备，该工厂与甲银行签订了借款合同，并请市医院出面担保。按照法律规定，该医院（）。

A. 可以担保 B. 不能担保 C. 如有足够清偿能力即可 D. 银行接受即可

126.以委托人和受益人是否为同一人为标准，可以将信托分为（D）。

A. 意定信托与法定信托 B. 营业信托与非营业信托

C. 私益信托与公益信托 D. 自益信托与他益信托

129.以下不是商业银行现金流来源的是（D）。

A. 经营活动产生的现金流量 B. 投资活动产生的现金流量

C. 筹资活动产生的现金流量 D. 负债减少所得现金流

238.在交易所以公开竞价方式进行交易的金融衍生产品是（B）o

A. 远期 B. 期货 C. 可转换债券 D. 互换

63.下列关于不良贷款的说法正确的是（C）。

A. 关注类贷款是不良的贷款 B. 关注类贷款的风险大于次级类的贷款

C. 次级类贷款是不良的贷款 D. 次级类贷款的风险大于可疑类的贷款

98.银行柜面工作人员王某在接待一位顾客时，发现该顾客提出的要求明显不合理，这时他应（C）。

A. 按规定向上级主管报告 B. 拒绝办理

C. 耐心说明情况，取得理解和谅解 D. 请保安将顾客带离

出的是模拟题

16.说到底，世上风景闲流水，端的还是要人慢下来。中国这如许的城市中，最是江城得了个中____,且将它_____地挥洒出来。这___江城街头巷尾，湖畔公园里数不胜数的茶馆、茶铺，一个人在清晨里不慌不忙地起来，____到茶馆里，一坐就是一天，那叫一个悠闲！

填入划横线部分最恰当的一项是：

A.滋味 淋漓尽致 便是 踱　　B.趣味 痛痛快快 当是 遛

C.意味 兴致勃勃 自是 逛　　D.韵味 尽情尽兴 恰是 晃

17.后世读史者，如果不_____现代思想之影响而进入历史现场，难以接近并_____历史真相究竟如何；但是，读史人比之历史中人，稍显幸运之处则是，在足够长的时间线索里，有条件将当事人彼时彼刻信息碎片拼集成型，并以历史_的结果而重新审视曾经事实的价值。如此而为，当然挑战智力与情怀。只是，非此，又何以从历史现场而寻得历史逻辑。

填入划横线部分最恰当的一项是：

A.阻止 获悉 循环　　B.限制 探究 变迁

C.遏止 还原 沉淀　　D.克制 理解 演变

18.自由和平等是现代性的两大核心价值，同时这两者之间存在着_____.萨米尔？阿明曾言不讲平等的自由即意味着野蛮。一个良好的社会不应该_____地向任何一个方向倾斜，而是要在二者之间寻找____.

填入划横线部分最恰当的一项是：

A.张力 极端 均衡　　B.差异 随意 平衡

C.博弈 任意 共性　　D.矛盾 过度 中点

19.印度国家旅游局曾经宣布，香格里拉位于喜马拉雅山下的巴尔蒂斯镇；尼泊尔人也_____,声称他们的边陲小镇木斯塘为香格里拉；俄罗斯人则在西伯利亚的冰天雪地里，辗转寻找香格里拉的_____.可实际上，香巴拉作为佛教理想中极乐世界的象征，无论把它放在哪一块现实的土地上，都会显得牵强，甚至会_____了它本身的圣洁。

填入划横线部分最恰当的一项是：

A.不甘示弱 蛛丝马迹 玷污　　B.不甘人后 一鳞半爪 损伤

C.针锋相对 千丝万缕 破坏　　D.积极响应 片言只语 污染

20.以变制变，是一种_____,是一种智慧。世上的万事万物都有其特殊性，因此在尊重_____的同时，要善于以变制变，不断提高自己的应变能力_____赢得主动权。

填入划横线部分最恰当的一项是：

A.谋略 规律 进而　　B.策略 规则 从而

C.策略 规律 从而　　D.谋略 规则 进而

41.某件商品实体店价格要比网店贵，但网店需要加收 10%的运费，自行去实体店购买可享 85 折优惠。若消费者选择总费用最低的实体店，则实体店的加价幅度不得超过：D

A.26 个百分点　　B.28 个百分点

C.29 个百分点　　D.30 个百分点

42.甲、乙、丙三人都把 25 克糖放入 100 克水中配成糖水，甲再加入 50 克浓度为 20%的糖水；乙再加入 20 克糖和 30 克水；丙再加入糖与水的比为 2 ： 3 的糖水 100 克。三人配成糖水中最甜的是：C

A.甲　　B.乙　　C.丙　　D.乙和丙

43.若 A、B、C 三种文具分别有 38 个、78 个和 128 个，将每种文具都平均分给学生，分完后剩下 2 个 A,6 个 B,20 个 C,则学生最多有多少人？D

A.9　　B.12　　C.18　　D.36

44.某家商店决定将一批苹果的价格降到原价的 70%卖出，这样所得利润就只有原计划的 1/3。已知这批苹果的进价是每千克 6 元 6 角，原计划可获利润 2700 元，那么这批苹果共有多少千克？

A.420　　B.450　　C.480　　D.500

45.某工厂三年计划中，每年产量的增量相同，若第三年比原计划多生产 1000 台，那么每年的增长率就相同，而且第三年的产量恰为原计划三年总产量的一半，则原计划第三年生产多少台？

A.5000 B.6000 C.8000 D.9000

91.日本有机蔬菜的认证条件非常苛刻，要求种植有机蔬菜的土地 3 年以内没有使用过任何农药、化肥。日本有机蔬菜的售价只比普通蔬菜高 20%~30%.而在中国，有机蔬菜的价格是普通蔬菜的数倍甚至 10 倍。这说明，中国的有机蔬菜种植业是暴利行业。

以下哪项陈述是上述结论需要假设的？

A.日本普通蔬菜的价格没有偏高

B.中国人对食品安全的普遍担忧导致有机蔬菜供不应求

C.中国的有机蔬菜不比日本有机蔬菜的种植成本高

D.中国普通蔬菜的价格是完全市场化的，其利润率是正常的

92.2013 年 7 月 16 日，美国“棱镜门”事件揭秘者斯诺登正式向俄罗斯提出避难申请。美国一直在追捕斯诺登，如果俄罗斯接受斯诺登的申请，必将导致俄美两国关系恶化。但俄罗斯国 内乃至世界各国有很高呼声认为斯诺登是全球民众权利的扞卫者，如果拒绝他的申请，俄罗斯在道义上和国家尊严方面都会受损。

如果以上陈述为真，以下哪项陈述一定为真？

A.俄罗斯不希望斯诺登事件损害俄美两国关系

B.俄罗斯不会将斯诺登交给美国，而可能将他送往第三国

C.如果接受斯诺登的避难申请，俄罗斯在道义上或国家尊严方面就不会受损

D.如果俄罗斯不想使俄美两国关系恶化，它在道义上和国家尊严方面就会受损

93.现代市场经济所倡导的是：“管得最合适的政府是最好的政府。”改革开放的实践已经告诉人们，在我国社会主义市场经济中，完全依赖市场机制是不明智的选择，我们的起点不应该是古典市场经济而是现代市场经济。

因此：

A.我们要摒弃市场机制

B.以政府的宏观调控为主，市场机制为辅

C.政府干预与市场机制内在统一于现代市场经济之中

D.以市场机制为主，政府宏观调控为辅

94.傅雷曾说过："无论如何微小不足道的事，都反映出一个人的意识与性情，修改小习惯，就等于修改自己的意识与性情。"

从这句话可推知：

A.改正自己的坏习惯，既十分重要，又是一件不易的事

B.要树立良好的意识和健康的性情，就必须改掉坏习惯

C.树立良好的意识和健康的性情，养成自己的好习惯

D.好习惯的养成，必须从微不足道的小事做起

95.某市为了减少交通堵塞，采取如下限行措施：周一到周五的工作日，非商用车按尾号 0、5、1、6、2、7、3、8、4、9 分五组顺序分别限行一天，双休日和法定假日不限行。对违反规定者要罚款。

关于该市居民出行的以下描述中，除哪项外，都可能不违反限行规定？

A.赵一开着一辆尾数为 1 的商用车，每天都在路上跑

B.钱二有两台私家车，尾号不相同，每天都开车

C.张三与邻居共有三台私家车，尾号都不相同，他们合作每天有两台车开

D.王五与邻居共有六台私家车，尾号都不相同，他们合作每天有五台车开

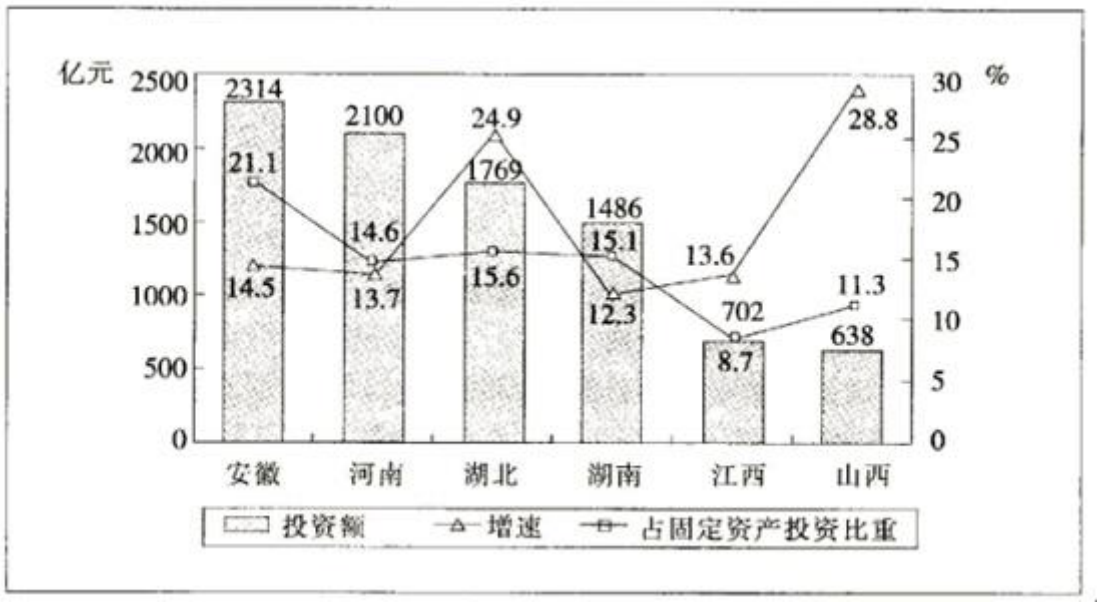

一、根据以下资料，回答 96~100 题。

2012 年前三季度中部六省房地产开发投资总量、增幅及占比情况

96.2011 年前 H 季度，安徽省房地产开发投资达到：

A.1996 亿元　　B.2021 亿元

C.2098 亿元　　D.2068 亿元

97.2012 年前三季度，河南省固定资产投资是山西省的：

A.1.8 倍　　B.2.1 倍

C.2.5 倍　　D.2.9 倍。

98.2012 年前三季度，湖北省房地产开发投资同比增长：

A.353 亿元　　B.359 亿元

C.365 亿元　　D.371 亿元

按 2012 年前三季度同比增长率计算，2014 年同期湖南省房地产开发投资将达到：

A.1753 亿元　　B.1792 亿元

C.1834 亿元　　D.1874 亿元

100. 根据资料，下列说法中止确的是：

A. 2012 年前三季度，中部六省中房地产开发投资低于平均数的有 2 个

B. 2011 年前三季度，湖南省房地产开发投资大于江西省的 2.2 倍

C. 2012 年前三季度，中部六省中固定资产投资最大的是河南省

D. 以上均不正确

2.3 珠海农商银行 2016 招聘考试题目

本文原发于应届生 BBS，发布时间：2016 年 1 月 11 日
地址：http://bbs.yingjiesheng.com/thread-2028706-1-1.html

无意中找到了这次农商考试的部分的题目，发上来与大家分享一下～

1 新一轮的城镇化，势必更加_____质量，_____要让农民进城，_____要以产业转移为依托，确保农民进城后能找到稳定的工作并享有市民待遇，真正做到安居乐业。
依次填入画横线处最恰当的一项是（ ）。**A**
A.注重 不仅 还
B.关注 可是 就
C.侧重 既然 也
D.顾及 如果 就
2 从_____到质疑唏嘘，从“待价而沽”到“折价而售”，“海归”们不再是所谓的“天之骄子”。当求职简历_____，当残酷的现实远不及当初设想的蓝图那么美好，他们开始反思当初的留学是否值得。
依次填入画横线处最恰当的一项是（ ）。**A**
A.众星拱月 石沉大海
B.步月登云 泥牛入海
C.坚定不移 杳无音信

D.春风得意 如石投水
3 网络举报是一把双刃剑，监督和隐私各有边界，如脱缰之马的“网络监督”，很多时候_____，一旦_____到普通公民的“隐私领地”或者_____集体权益，必将会使整个社会陷入不安。
依次填入画横线处最恰当的一项是（ ）。**B**
A.扑朔迷离 触及 影响
B.真假难辨 践踏 危及
C.良莠不齐 侵犯 损伤

D.鱼龙混杂 闯入 伤害

4 一般而言，史学家对史料有兴趣，文学家对铺张场景、_____气氛有兴趣，司马光的《资治通鉴》，爱好文学的人读不下；太史公写的“鸿门宴”，史学家认为_____。

依次填入画横线处最恰当的一项是(　　)。**D**

A.烘托 有失偏颇

B.制造 蔚为壮观

C.描绘 堪为典范

D.渲染 不足取法

5 文化与生命_____，与生命相渗透的前人的文化已随生命的消失而消失，我们仅是得到了它们的倒影——人类历史文化的倒影。好比我们弯腰低头俯对河水，我们看到的水中映像便_____是正相了；但是我们总得直起身来，满脸赧颜羞色地接受这的_____的倒影。

依次填入画横线处最恰当的一项是（ ）。**A**

A.同在 俨然 宿命

B.共生 完全 可怕

C.伴随 必然 艰难

D.纠缠 几乎 可怜

6 生活中的浪费，不管是时间的浪费还是物质财富的浪费，都意味着某种东西没有发挥出它应该发挥的价值，意味着我们的劳动和创造全部或部分做了无用功。因此，从本质上说，浪费与经济发展、生活富裕没有必然的关系，它仅仅是一种应该被彻底改变的生活陋习。

根据以上陈述，可以得出以下哪项？B

A.生活中的浪费无所不在，但改变浪费陋习却很难

B.“舌尖上的中国”不应该出现“舌尖上的浪费”

C.只有经济发展、生活富裕了，才有可能出现浪费现象

D.如果我们的部分劳动打了水漂，就意味着存在浪费现象

7 因饮酒后驾驶营运机动车或者醉酒驾驶机动车依法被吊销驾驶证的，5 年内不得重新申领；因醉酒驾驶营运机动车依法被吊销驾驶证的，10 年内不得重新申领；饮酒后或者醉酒驾驶机动车发生重大交通事故并构成犯罪的，终身不得申请驾驶证。**D**

根据上述规定，可以得知以下哪项？

A.某人饮酒后驾驶机动车，依法被吊销驾驶证，5 年内不得重新申领

B.某人醉酒驾驶机动车，依法被吊销驾驶证，10 年内不得重新申领

C.某人饮酒后驾驶营运机动车发生重大交通事故，10 年内不得申请驾驶证

D.某人醉酒驾驶营运机动车发生重大交通事故构成犯罪，终身不得申请驾驶证

8 大多数老百姓反感官员讲官话套话，例如“高度重视”“亲自过问”“研究研究”等。如果不讲官话套话，一些官员就觉得无话可说或没有优越感。

根据以上陈述，可以得出以下哪项？**B**

A.有些老百姓去政府办事并不反感官员“亲自过问”

B.一听到官员讲“研究研究”，有些老百姓就反感

C.一讲“高度重视”，有些官员就会增强自身优越感

D.官员讲话如果滔滔不绝，一般都是在讲官话套话

9 据研究，到 2013 年底，全球互联网用户将达到 27 亿，相当于全球人口的 39%。发达国家与发展中国家在互联网使用方面存在较大差异。到 2013 年底，发达国家将有 77%的居民使用互联网，而发展中国家仅有 31%的居民使用互联网。欧洲是互联网用户比例最高的地区，达 75%，远远超过亚太地区（32%）和非洲（16%）。
根据以上陈述，可以推出以下哪项？**D**
A.发达国家的互联网用户数超过发展中国家
B.亚太地区的互联网用户数超过非洲
C.英国的互联网用户比例超过日本

D.发展中国家互联网用户比例低于全球
10 恐龙到底是一群呆头呆脑、行动迟缓的冷血动物，还是一群新陈代谢率高、动作敏捷的温血动物？研究发现，对此问题的不同回答，存在以下四条相关证据：
（1）所有的恐龙都是腿部直立地“站在”地面上，这不同于那些四肢趴伏在地上的冷血爬行动物
（2）有些海龟的骨组织构造与哺乳动物的骨组织构造类似，而这些海龟是冷血动物
（3）恐龙骨骼中的骨组织构造与温血的哺乳动物的骨组织构造相类似
（4）鲸类、海豹等海生哺乳动物并不是直立的，但是它们都是温血动物
在以上陈述中，支持恐龙是温血动物的证据是哪几条？**C**
A.仅（1）
B.（1）、（2）
C.（1）、（3）

D.（2）、（3）和（4）
11 有哲学家指出，人生其实应该追求两个简单：物质生活的简单和人际关系的简单。有了这两个简单，心灵就拥有了广阔的空间和美好的宁静。但是，大多数现代人却在这两方面都很复杂，物质生活上是财富的无穷追逐，人际关系上是利益的不尽纠葛，两者几乎占满了生活的全部空间，而有了这两种复杂，就产生了现代人的大部分烦恼。
根据上述哲学家的观点，可以得出以下哪项？**C**
A.大多数现代人的心灵或者没有广阔的空间，或者没有美好的宁静
B.有些现代人生活很复杂，但却拥有心灵的广阔和宁静
C.只有在物质生活或人际关系两方面简单了，现代人的大部分烦恼才不会产生

D.如果在物质生活和人际关系两方面都简单了，现代人的大部分烦恼就不会产生
12 经过努力，甲、乙、丙、丁等 4 位品学兼优的中学生考上了北京大学、清华大学、南京大学、东南大学等 4 所名校。9 月初，甲、丙与乙、丁分别奔赴两座不同的城市去上学了。已知：
（1）甲没有上北京大学（2）乙没有上清华大学
（3）丙没有上南京大学（4）丁没有上东南大学
根据以上陈述，可以得出以下哪项？**D**
A.甲没有上清华大学
B.乙没有上北京大学
C.丙没有上东南大学

D.丁没有上北京大学
13 因工作需要，某单位决定从本单位的 3 位女性（小王、小李、小孙）和 5 位男性（小张、小金、小吴、小余、小孟）中选出 4 人组建谈判小组参与一次重要谈判。选择条件如下：
（1）小组成员既要有女性，也要有男性

（2）小张与小王不能都入选
（3）小李与小孙不能都入选
（4）如果选小金，则不选小吴
如果小张一定要入选，可以得出以下哪项？**D**
A.如果选小吴，则选小余
B.如果选小金，则选小孟
C.要么选小余，要么选小孟

D.要么选小李，要么选小孙
14 碎片式学习：指学习者通过一点一滴的方式积累或获取知识和信息。
下列不属于碎片式学习的是（）。**D**
A.妈妈开车送小敏上学时，小敏常常看小人书
B.小马严格执行自己的学习计划，每天记 5 个成语典故，读一篇时文
C.某品牌手机刚上市，小刘到专卖店连夜排队，一边排队一边翻阅莫言的《蛙》

D.小顾为了完成一篇论文，每天晚上花数小时查阅相关文献
15 约拿情结：指人们面对将获得的成功产生畏惧心理，导致不敢去做自己本来能做好的事情，甚至逃避发掘自己的潜能。
下列属于约拿情结的是（）。**C**
A.小张立志要考上名牌大学，为此他定下计划，刻苦学习，三年后终于如愿以偿，考上了他心仪的大学
B.小王在乒乓球大赛中一路过关斩将进入决赛，但在决赛中战术发挥不佳，以 3∶4 的比分输掉了比赛
C.小吕口才好，反应快，知识面广，已入选校辩论队准备参加电视辩论。随着赛期的临近，小吕愈发紧张，临赛前申请退出了比赛
D.小卢对某个问题已研究多年，写成论文后想投给某刊物又恐遭拒，最终还是投给了那家刊物

16 化归法：指在解决问题的过程中不是直接的，而是对问题进行变形、转化，把它化归为已解决的问题，或容易解决的问题，再返回去求得原问题的解答。
下列不属于化归法的是（）。**D**
A.小张通过把多边形分解为若干个三角形，求得了多边形的内角和
B.小吴与小闻闹别扭，小吴想道歉又放不下面子，就把前因后果告诉了小蔡，请小蔡代小吴解释，小蔡解释后，小吴主动招呼小闻，两人和好如初
C.小李与小江解决同一类问题的方法截然不同，小李是先研究特殊情形，最终解决了一般问题，而小江是先解决了一般问题，然后再研究特殊情形
D.小赵采用先易后难的原则，很快完成了老师布置的一大堆物理作业
17 无影灯效应：指通过诸多要素互相作用而形成的一种整体性机制，可把某问题的不完全或缺点部分减到最低限度，甚至消失，并最终使这一问题得到很好解决。
下列不属于无影灯效应的是（ ）。**C**
A.某省为了杜绝医药回扣致使患者看病贵的问题，加大医药采购监督力度，开设了专门的患者热线，在各家医院的咨询服务台公布了卫生部门的举报电话
B.某城市为了形成大力发展绿色生态文明的有效机制，充分集中民众智慧，成立了公民监督委员会和环境保护组织等，让广大民众更好地建言献策并发挥监督作用
C.2012 年中国网民数量突破 5 亿，越来越多的人利用互联网媒体充分获取和传播信息，信息和民意也得到广泛的立体传播，中国正在形成透明的信息空间和舆论力量

D.某地方政府为治理公车私用顽症，特聘多名义务监督员，并配有数码相机，监督员可随时抓拍发现的疑车，并将照片发送到相关网络，被拍者须对此作出合理的解释

18 生物灾害：指在处理微生物病原体或者包含微生物病原体的材料以及被其感染的个体时造成的对工作人员的危害或者伤害。

下列属于生物灾害的是（ ）。**A**

A.由于抗生素的滥用，普通细菌产生了耐药性，在经历结构变异后，变得更难治疗，或变为超级病菌，仅欧洲每年就有 2 万多人被感染，参与救治的多名医生被击倒

B.各种动植物相互依存，可一旦失去平衡，灾难就会接踵而至。结果招致老鼠泛滥成灾

C.大量的水葫芦覆盖河面，容易造成水质恶化，影响水底生物的生存，太湖等地均出现过水葫芦泛滥成灾的情况

D.由于干旱，蝗灾开始泛滥，大片芦苇叶被蝗虫吃得精光，尚未长出翅膀的成群蝗虫正向附近的草滩和农田逼近

19 行星生态学：指由于人工空间的不断扩大，人们对自然协调的关心在增强，认识到资源有限、自然净化能力有限等问题，开始认真研究包含人类社会在内的生态系统循环机制，将地球这颗行星的总体生态系统作为研究对象。

下列属于行星生态学的是：**B**

A.科学家研究在火星上实行大气改造工程，希望藉此改良火星地表环境袁为人类移居火星做准备

B.由于全球气候变暖导致了全球生物群落的变换，世界各国呼吁共同行动起来，实行节能减排

C.某研究小组试图通过分析综合海洋中发生的碳循环过程中的正、负反馈作用，探讨海洋碳循环系统的复杂性

D.整个宇宙是一个行星生态系统，每时每刻都有行星在诞生、在成长、在衰老、在死亡

20 蓝海战略：指跨越现有竞争边界，将视线移向买方需求，对不同市场的买方价值元素筛选并重新排序，从给定结构下的定位选择向改变市场结构本身转变。

下列属于蓝海战略的是：**B**

A.某企业将创新与效用、价格与成本整合一体，比照现有产业最佳实践去赶超对手，瞄准现有市场“高端”或“低端”顾客，细分市场满足顾客偏好

B.某马戏团从传统马戏的儿童观众转向成年人和商界人士，以马戏的形式表达戏剧的情节，吸引人们以高于传统马戏数倍的门票来享受这项前所未见的娱乐

C.某企业正视行业圈内水质混浊、营养贫乏的现状，决定筑牢自己的“防鲨网”，人人参与市场竞争，力争在一年内“鹤立鸡群”

D.某企业充分重视现有的市场空间竞争，在推销中作降价竞争，虽然增加了销售成本或是减少了利润，但争取到了效率

21 吸管效应：指用一根吸管吸杯中果汁，就能把管子周围的果汁都吸入，比喻在某区域植入某种“吸管”，就能聚集资源，引起明显的区域效应。

以下不属于吸管效应的是（ ）。**A**

A.石油探矿的常识是，两个矿区的标准距离为一百公尺，中国目前在东海已经勘探八座油气田，包括“八角亭”新油气田在内

B.城市功能向南转移，铁路新客站附近的番禺钟村、南海平洲、三山、顺德的楼价都已被推高

C.西樵镇整合镇内工业园区资源，凭借其纺织产业的雄厚基础，确立以纺织特色为主攻方向，引导纺织企业由粗放式向集约式转变，实行集群发展

D.几年内让现代服务业的繁荣搭配便捷交通方式，两者“二合一”，成为资金流纷纷向往的繁华地

22 整合营销：指对营销工具和手段进行系统化结合，并注意即时性的动态修正，以实现价值增值的营销理念与方法。
下列属于整合营销的是：**A**
A.某品牌饮料独家冠名赞助某省级卫视开办一档技能竞赛类的公益节目
B.某网店搞活动,网民购满一定金额的书籍后,加几元即可换购紧俏小商品
C.某传媒集团的多个部门协调工作,受众越来越多,广告收入也随之迅速增加

D.某新品牌化妆品采用广告联盟的方式,在大大小小的门户网站投放广告
23 过度探索行为：指好奇的兴趣不是随着对新事物熟悉程度的增加而下降，而是持续不减，结果造成对所着迷事物损毁的行为。
下列属于过度探索行为的是（）。**B**
A.小侯对玩具遥控汽车爱不释手，而且每次都不准别人碰。就是平时最有威信的妈妈也不能碰一碰，否则就会大哭大闹
B.小南对小航模越来越喜爱，每天都要一个一个地反复把玩，他的小床上已经有 4 个不同类型的小航模散了架
C.小宝对魔方很着迷，每次吃饭的时候都要先把魔方的一面调整到同一色，有几次竟把饭粒都掉到了魔方上

D.3 岁的小贝，有时要玩印有米老鼠图案的实心球，还要爸爸妈妈讲米老鼠踢球的故事，有时又闹着要看会说话的鹦哥

自 2012 年 1 月起，江苏对外贸易进出口总额累计大于去年同期的时段有（ ）。**D**
A.5 个 B.6 个 C.7 个 D.8 个
2012 年前 9 个月江苏对外贸易进出口总额累计与上年同期相比多（ ）亿美元。**A**
A.50 B.40 C.30 D.20
2012 年 4~11 月江苏对外贸易进出口总额月增加最多的月份是（ ）。**C**
A.5 月 B.6 月 C.9 月 D.10 月
2012 年 8 月江苏对外贸易进出口总额与上年同期相比（ ）。**C**
A.少 21 亿美元
B.少 40 亿美元
C.多 32 亿美元
D.多 45 亿美元
下列判断正确的有（ ）。**B**
（1）2011 年 12 月江苏对外贸易进出口总额不足 2011 年的 10%
（2）2011 年 1~8 月江苏对外贸易进出口总额为 3532 亿美元
（3）2011 年 12 月~2012 年 11 月江苏最多有 2 个月的对外贸易进出口总额少于 400 亿美元
A.0 个 B.1 个 C.2 个 D.3 个

2.4 惠州笔试

本文原发于应届生 BBS，发布时间：2016 年 4 月 5 日
地址：http://bbs.yingjiesheng.com/thread-2037745-1-1.html

对自己兑现诺言来了，过了笔试就来分享一下经验，在等面试通过与否。 今年惠州的农商行笔试时间好晚，三月十二日才笔试，等不起啊，拿了几个 offer 又不敢签又拒掉了，因为还是想回来发展。

笔试的时候发现很多与公务员的题目一样的，跨度也很大，其中有 12 国考，其他的忘了，好像 16 年的也有，如果真心想考农信社这几年的公务员还是做一做，数学题感觉蛮难的，一个字蒙，金融题的话全部蒙的，只背了传说的三百题，结果好像只出了一两道，人品啊，不过好像出的蛮基础的，只是我不会而已，可以看看银行基础从业。一百道题两个小时，其中 25 道金融。

总的来说，考到感觉运气成分大于实力，主要想分享的是 要为了主要的目标尽可能地搜集更多的信息，才能更有把握，在等通知的时候，不能死守一棵树，要先把握好第二心水的工作，不然到时候就会竹篮打水一场空，这两年好像农商行都在缩招，越来越难考了，去到笔试考前发现还有人坐在考场前的地上奋笔疾书猛背书，学霸的世界虽然不懂，不过还是敬佩的。当然我也有朋友没怎么复习，也不是大神，也考过了，不过不是惠州的，而且已经通过面试体检已经上岗培训的了。

希望大家都能拿到满意的 offer。

2.5 2016 年梅州农信社部分题目及经验

本文原发于应届生 BBS，发布时间：2016 年 2 月 27 日

地址：http://bbs.yingjiesheng.com/thread-2033581-1-1.html

这次出的题目大部分都是近几年的公务员试题。我做了几十张近几年的公务员试题，想不到偏偏出了我没有做过的那些，我想这也是人品不好 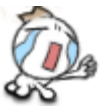 ， 不过也练了题感吧~ 我发这个贴回馈论坛，因为楼主也是在这里看到一些经验的，希望攒个人品，能拿到面试的机会~

言语理解

21、依次填入下列横线处的词语，最恰当的一组是：A

焦裕禄是在建设社会主义的伟大实践中涌现出来的先进_____，作为领导干部他亲民爱民、艰苦奋斗、科学求实、迎难而上、无私奉献，他是全国党员学习的_____ 。

A.典型 典范

B.楷模 范例

C.类型 典范

D.典范 典型

22、依次填入下列横线处的词语，最恰当的一组是：C

英雄、英雄主义、英雄文化是互为依托、_____的，没有英雄就谈不上英雄主义，谈不上英雄文化，而英雄文化又会源源不断地_____、_____英雄与英雄主义。

A.相濡以沫 产生 滋养

B.相依相伴 孕育 生长

C.相伴相生 孕育 滋养

D.生死相随 出现 滋长

23、依次填入下列横线处的词语，最恰当的一组是 B

作为维护世界和平的两大力量、促进共同发展的两大市场、推动人类进步的两大文明，中国和欧洲的每一次_____、_____，不仅相互影响，也牵引着世界的神经。

A.互望 和谈

B.对望 对话

C.凝望 谈话

D.对视 谈判

24、填入横线上的词语，最恰当的一项是：

马航 MH370 上发生了什么，依然是一个难以揭开的谜团。在飞机黑匣子最终找到之前，具体细节的付之阙如、权威渠道的口径不一、官方消息的前后矛盾，让飞机的去向____A___，也给围绕此事进行的各方解读提供了巨大的想象空间。

A.扑朔迷离

B.虚无缥缈

C.错综复杂

D.眼花缭乱

25、次填入下列横线处的词语，最恰当的一组是：D

_____国防和军队改革，_____军事战略指导，_____现代军事力量体系。

A.完善 深化 加强

B.深化 完善 加强

C.加强 深化 完善

D.深化 加强 完善

26、50 年来，全国道德模范孙茂芳先后赡养了 18 位孤残老人，与 11 位残疾人结为兄妹关系，还从家庭助困金中拿出 46 万多元资助 38 位学童和特困家庭。有人对他说:"你是不是有点傻啊? "他问答到："我愿意当一辈子人民可信可托的'傻子'，我还要带动更多人去做这样的'傻子'。C

对于选文中"傻子"，理解错误的一项是：

A."傻子"不是真的傻，而娃把爱奉献给了社会

B."傻子"在这里是反语，明贬暗褒

C.自私之心人皆有之，所以很多人并不认可孙茂芳的做法

D.从利我的角度孙茂芳是"傻子"，从利他的角度孙茂芳是"智者"

28、正如青春是什么样的并无标准答案一样，成人礼上的少男少女们也有选择的自由，不可拘执一端。穿汉服当然可以，但并不意味着不可以有其他的选择。成人礼之所以令人难忘，正在于从这一天开始，这些走过"成人门"的男生女生具有了独立判断的个体权利。强求一律，横加指责，未免失之过苛。

文中划线处"选择的自由"指的是(B)。

A.成人礼上学生或穿汉服，或穿两装

B.学生可以自主选择成人礼上的着装

C.学生可以自己决定是否参加成人礼

D.学生可以自主选择带到成人礼上的礼物

25、领导人整顿风气，很多人不以为然，以为这是小题大做。据说，形成优良社会秩序，最重要的是制度。这种观念流行一时，然而不乏偏颇。制度是刚性约束，风气是柔性导引，从逻辑上说，风气导引于先，制度约束于后。风气、制度交相为用，自然能够收到奇效。

关于"风气"和"制度"的关系，描述正确的是(A)。

A.风气与制度并重

B.制度比风气重要

C.制度是风气的引导

D.制度不及风气重要

29、进入马年，"马上就有"这一句式迅速流行："马上有钱"、"马上有房"、"马上有份好工作"。"马上就有"的祝福语，是马年才有;"马上就有"的社会心态，却早已在不经意间造访我们的时代。一毕业马上要有高薪工作，一工作马上让全家人凑钱买房，别人有了自己也马上要有，希望不能"马上兑现"就立刻抱怨。"马上就有"，倾诉着人们对美好生活的急切期盼，也在一定程度上映照出当今社会中的焦虑、浮躁与喧嚣心态。C

这段话对"马上就有"，所持的态度是：

A.肯定

B.否定

C.有肯定也有否定

D.不置可否

33、底线无形地存在于两个地方。一在社会中，一在每个人心里。如果人们都降低自己的底线，社会的底线一定下降。社会失去共同遵守的底线，世道人伦一定败坏;如果人人守住底线，社会便拥有一条美丽的水准线——文明。因此说，守住底线，既是为了成全社会，也是成全自己。C

对"底线"的理解，不正确的一项是：

A.每个人心中的底线下降会导致社会的底线下降

B.每个人都遵守底线，社会才会变得文明

C.社会的底线下降时每个人心中的底线下降的标志

D.守住底线既有利于个人成长，又有利于社会发展

37、"酷抠族"是指拥有较高学历、较高收入的中产阶级人群。这类人擅长精打细算过日子，通过转移消费重点，更好地配置"有数"的金钱。他们摒弃奢侈消费，在不影响生活质量的前提下，用最少的金钱获取最大的物质和心理满足感。他们以着装从简为荣，以盲目攀比为耻;以物尽其用为荣，以铺张浪费为耻;以心态阳光为荣，以纠结抑郁为耻……这是一个崇尚节约，追求简单、自然的生活方式的社会族群。

为"酷抠族"定义最准确的一项是：C

A.是指拥有较高学历、较高收入的中产阶级人群

B.是指崇尚节约，追求简单、自然的生活方式的社会族群

C.是指拥有较高学历、较高收入、追求节约、简单、自然的生活方式的社会族群

D.是指精打细算、摒弃奢侈、从简为荣，主张物尽其用、心态阳光的中产阶级人群

39、梁君健希望通过《四个中国人》传递这样一种信息——非物质文化遗产的核心是人，淡化非遗本身的美术或者历史价值，强化它对这一个个传承人生命的价值。书中写道："程宵春手艺的精进，生活态度的恬淡，都向我们展示了一个有传承的行业，是如何塑造出一个个丰富的个体生命。" B

符合原文的一项是：

A.非物质文化遗产应强化其艺术价值

B.非物质文化遗产更注重传承人生命的价值

C.非物质文化遗产的核心是行业的传承
D.历史价值要比个体生命的价值更重要

演绎推理　这原题其实修改考研 MBA 逻辑判断的题

1.实验发现，孕妇适当补充维生素 D 可降低新生儿感染呼吸道合胞病毒的风险。科研人员检测了 156 名新生儿脐带血中维生素 D 的含量，其中 54%的新生儿被诊断为维生素 D 缺乏，这当中有 12%的孩子在出生后一年内感染了呼吸道合胞病毒，这一比例远高于维生素 D 正 常的孩子。

以下哪项如果为真，最能对科研人员的上述发现提供支持？A

A.上述实验中，54%的新生儿维生素 D 缺乏是由于他们的母亲在妊娠期间没有补充足够的维生素 D 造成的

B.孕妇适当补充维生素 D 可降低新生儿感染流感病毒的风险，特别是在妊娠后期补充维生素 D，预防效果会更好

C.上述实验中，46%补充维生素 D 的孕妇所生的新生儿也有一些在出生一年内感染呼吸道合胞病毒

D.维生素 D 具有多种防病健体功能，其中包括提高免疫系统功能、促进新生儿呼吸系统发育、预防新生儿呼吸道病毒感染等

2.某研究中心通过实验对健康男性和女性听觉的空间定位能力进行了研究。起初，每次只发出一种声音，要求被试者说出声源的准确位置，男性和女性都非常轻松地完成了任务；后来，多种声音同时出发，要求被试者只关注一种声音并对声源进行定位，与男性相比，女性完成这项任务要困难得多，有时她们甚至认为声音是从声源相反方向传来的。研究人员由此得出：在嘈杂环境中准确找出声音来源的能力，男性要胜过女性。D

以下哪项如果为真，最能支持研究者的结论？

A.在实验使用的嘈杂环境中，有些声音是男性不熟悉的声音

B.在实验使用的嘈杂环境中，有些声音是女性熟悉的声音

C.在安静的环境中，人的注意力容易分散；在嘈杂的环境中，人的注意力容易集中

D.在嘈杂的环境中，男性注意力更易集中

3.长期以来，人们认为地球是已知唯一能支持生命存在的星球，不过这一情况开始出现改观。科学家近期指出，在其他恒星周围，可能还存在着更加宜居的行星。他们尝试用崭新的方法开展地外生命搜索，即搜寻放射性元素钍和铀。行星内部含有这些元素越多，其内部温度就会越高，这在一定程度上有助于行星的板块运动，而板块运动有助于维系行星表面的水体，因此板块运动可被视为行星存在宜居环境的标志之一。D

以下哪项最可能是科学家的假设？

A.虽然尚未证实，但地外生命一定存在

B.没有水的行星也可能存在生命

C.行星内部温度越高，越有助于它的板块运动

D.行星如能维系水体，就可能存在生命

4.有些低碳经济是绿色经济，因此低碳经济都是高技术经济。

以下哪项如果为真，最能反驳上述论证？A

A.绿色经济都不是高技术经济

B.绿色经济有些是高技术经济

C.有些低碳经济不是绿色经济

D.有些绿色经济不是低碳经济

5.人或许可以分为两类：有那么一点雄心的和没有那一点雄心的。对普通人而言，那一点雄心，是把自己拉出庸常生活的坚定动力；没有那一点雄心的，只能无力甚至无知无觉地，慢慢地被庸常的生活所淹没。在变革时代，那一点雄心或许能导致波澜壮阔的结果。

以下哪项陈述构成对上文观点的反驳？C

A.编草鞋的刘备，从来没有忘记自己是皇叔。就凭这一点，他从两手空空到三分天下有其一

B.张雄虽壮志凌云，却才智庸常，一生努力奋斗，但一事无成，还弄得遍体鳞伤

C.柳琴既无什么雄心，也无特别才华，仅凭天生丽质，一生有贵人相助，做成了很多事情

D.菊花姐姐既不才高八斗，也不貌美如花，但自视甚高，不断折腾，一生也过得风生水起

1.【答案】A。解析：科研人员通过实验得出"孕妇补充维生素 D 可降低新生儿感染呼吸道合胞病毒的风险"的结论。A 项直接支持了题干结论；B 项是"降低新牛儿感染流感病毒的风险"，而题干是"降低新生儿感染呼吸道合胞病毒的风险"，与题干结论无关；题干指出 54%的新生儿缺乏维生素 D，其中 12%感染呼吸道合胞病毒，而 C 项 Jt 余的 46%也有感染该病毒，说明维生素 D 缺不缺乏都会感染该病毒，削弱丫题干结论；D 项解释了维生素 D 的功能，与题干结论无关。故答案选 A。

2.【答案】D。解析：题干观点是男性比女性更能在嘈杂环境中准确找出声音来源。A 项和 B 项只说到"有些 声音"，并不全面，且没有在男女之间进行对比，不能支持题干结论；C 选项并未提到男女的区别，属于无关项；D 项相当于对题干的结论给出了解释，能够加强题干论证。故正确答案为 D。

3.【答案】D。解析：题干由"板块运动有助于维系行星表面的水体"推出"板块运动可被视为行星存在宜居环境的标志之一"

的结论。D 项在前提和结论之间建立了联系，是题干结论成立所必需的假设。A 项不足以支撑结论；B 项题干中没有说到；C 项是题干内容的重复。故答案选 D。

4.【答案】A。解析：题干是一个缺少前提的三段论，要使题干结论不成立，只需证明结论的矛盾命题成立，即"有些低碳经济不是高技术经济"能由题干前提中推出。根据三段论的推理规则，一特得特，已知前提为特称，所需前提应为全称，排除 B、C、D 三项；将 A 项代入，可以推出"有些低碳经济不是高技术经济"，则题干结论为假，反驳了题干论证。故答案选 A。

5.【答案】C。解析：题干的观点是：有雄心或许能导致波澜壮阔的结果，没雄心只能被庸常的生活所淹没。 A、D 两项均是有雄心的成功案例，都符合题干观点；B 项有雄心但没成功，由于题干只是说"或许"，所以也符合；C 项柳琴没有雄心却也做成了很多事情，反驳了题干观点。故答案选 C。

数学运算

46.有红、黄、蓝三种颜色的木棍各若干根，所有木棍的长度都是整数厘米，且同一颜色的木棍长度也相同。已知用两红两黄、两红两蓝和两黄两蓝的木棍拼成的长方形，面积分别为 20,28 和 35 平方厘米。问蓝色木棍的长度是多少厘米？ A

A.8

B.7

C.5

D.4

47.将 10 名运动员平均分成两组进行对抗赛，问有多少种不同的分法? B

A.120

B.126

C.240

D.252

48.某医院药品仓库有 14600 克浓度为 98%的酒精。问加入多少克蒸馏水之后，可以稀释成浓度正好为 73%的消毒酒精？ B

A.4600

B.5000

C.9600

D.19600

49.甲、乙、丙三人同时从起点出发，匀速跑向 100 外的终点，并在到达终点后立刻以相同的速度匀速返回起点。甲第一个到达终点时，乙和丙分别距离终点 20 米和 36 米。问当丙到达终点时，乙距离起点多少米？ C

A.60

B.64

C.75

D.80

50.某高校学生宿舍实行用电定额制，每个月定额内每度电 0.5 元，超过定额后每度电涨价 60%。某宿舍上月用电 35 度，交费 22 元。问每个宿舍的用电定额是每个月多少度?B

A.15

B.20

C.25

D.30

51.某市针对虚假促销的专项检查中，发现某商场将一套茶具加价 4 成再以 8 折出售，实际售价比原价还高 24 元，问这套茶具的原价是多少元？ C

A.100
B.150
C.200
D.250

52.某工厂接了一批订单，要生产 2400 件产品。在开始生产 10 天后，由于工艺改进每天多生产 30 件产品，结果提前 2 天交货。问该厂没有改进工艺前，每天能生产多少件产品？ B

A.100
B.120
C.150
D.180

53.把如干个大小相同的立方体摆成如图形状：从上向下数，摆 1 层有一个立方体，摆 2 层共有 4 个立方体，摆 3 层共有 10 个立方体，问摆 7 层共有多少个立方体？ A

file:///C:/Users/ADMINI~1/AppData/Local/Temp/msohtmlclip1/01/clip_image001.jpg

A.60
B.64
C.80
D.84

54.小赵每工作 9 天连休 3 天，某次他在周五、周六和周日连休，问他下一次在周六、周日连休是在本次连休之后的第几周? B

A.3
B.5
C.7
D.9

55.商店本周从周一到周日出售 A、B 两种季节性商品，其中 A 商品每天销量相同，而 B 商品每天的销量都是前一天的一半。已知周五和周六，A、B 两种商品的销量之和分别为 220 件和 210 件，问从周一到周日 A 商品总计比 B 商品多卖出多少件? D

A.570
B.635

C.690 D.765

金融题

24. 《票据法》所称票据为（C）。

A. 支票、股票、汇票 B. 支票、股票、本票 C. 支票江票、本票 D. 商业活动中的票证

25.流动资金贷款的偿还方式多为（C）。

A. 每半年结算一次利息，利随本清 B. 本息一次还清

c. 按月或按季结算利息、到期一次还本 D. 年底一次还清

39.境内机构经常项目外汇账户限额统一采用核定币种是（）。

A. 美元 B. 人民币 C. 可自由兑换的任何外币 D. 我国银行开办了外币存款业务的九种外币中的任何一种

80.根据企业的组合形式划分，最重要的企业法人形式为（D）。

A. 单一企业法人 B. 联营企业法人 C. 复合企业法人 D. 公司法人

112.远达化工厂急需一笔资金购买设备，该工厂与甲银行签订了借款合同，并请市医院出面担保。按照法律规定，该医院（）。
A．可以担保 B．不能担保 C．如有足够清偿能力即可 D．银行接受即可

126.以委托人和受益人是否为同一人为标准，可以将信托分为（D）。
A．意定信托与法定信托 B．营业信托与非营业信托
C．私益信托与公益信托 D．自益信托与他益信托

129.以下不是商业银行现金流来源的是（D）。
A．经营活动产生的现金流量 B．投资活动产生的现金流量
C．筹资活动产生的现金流量 D．负债减少所得现金流

238.在交易所以公开竞价方式进行交易的金融衍生产品是（B）o
A．远期 B．期货 C．可转换债券 D．互换
63.下列关于不良贷款的说法正确的是（C）。
A．关注类贷款是不良的贷款 B．关注类贷款的风险大于次级类的贷款
C．次级类贷款是不良的贷款 D．次级类贷款的风险大于可疑类的贷款

98.银行柜面工作人员王某在接待一位顾客时，发现该顾客提出的要求明显不合理，这时他应（C）。
A．按规定向上级主管报告 B．拒绝办理
C．耐心说明情况，取得理解和谅解 D．请保安将顾客带离

出的是模拟题

16.说到底，世上风景闲流水，端的还是要人慢下来。中国这如许的城市中，最是江城得了个中____，且将它_____地挥洒出来。这___江城街头巷尾，湖畔公园里数不胜数的茶馆、茶铺，一个人在清晨里不慌不忙地起来，____到茶馆里，一坐就是一天，那叫一个悠闲！

填入划横线部分最恰当的一项是：

A.滋味 淋漓尽致 便是 踱　　B.趣味 痛痛快快 当是 遛

C.意味 兴致勃勃 自是 逛　　D.韵味 尽情尽兴 恰是 晃

17.后世读史者，如果不_____现代思想之影响而进入历史现场，难以接近并_____历史真相究竟如何；但是，读史人比之历史中人，稍显幸运之处则是，在足够长的时间线索里，有条件将当事人彼时彼刻信息碎片拼集成型，并以历史_的结果而重新审视曾经事实的价值。如此而为，当然挑战智力与情怀。只是，非此，又何以从历史现场而寻得历史逻辑。

填入划横线部分最恰当的一项是：

A.阻止 获悉 循环　　B.限制 探究 变迁

C.遏止 还原 沉淀　　D.克制 理解 演变

18.自由和平等是现代性的两大核心价值，同时这两者之间存在着_____.萨米尔？阿明曾言不讲平等的自由即意味着野蛮。一个良好的社会不应该_____地向任何一个方向倾斜，而是要在二者之间寻找____.

填入划横线部分最恰当的一项是：

A.张力 极端 均衡　　B.差异 随意 平衡

C.博弈 任意 共性　　D.矛盾 过度 中点

19.印度国家旅游局曾经宣布，香格里拉位于喜马拉雅山下的巴尔蒂斯镇；尼泊尔人也_____,声称他们的边陲小镇木斯塘为香格里拉；俄罗斯人则在西伯利亚的冰天雪地里，辗转寻找香格里拉的_____.可实际上，香巴拉作为佛教理想中极乐世界的象征，无论把它放在哪一块现实的土地上，都会显得牵强，甚至会_____了它本身的圣洁。

填入划横线部分最恰当的一项是：

A.不甘示弱 蛛丝马迹 玷污　　B.不甘人后 一鳞半爪 损伤

C.针锋相对 千丝万缕 破坏　　D.积极响应 片言只语 污染

20.以变制变，是一种_____,是一种智慧。世上的万事万物都有其特殊性，因此在尊重_____的同时，要善于以变制变，不断提高自己的应变能力_____赢得主动权。

填入划横线部分最恰当的一项是：

A.谋略 规律 进而　　B.策略 规则 从而

C.策略 规律 从而　　D.谋略 规则 进而

41.某件商品实体店价格要比网店贵，但网店需要加收 10%的运费，自行去实体店购买可享 85 折优惠。若消费者选择总费用最低的实体店，则实体店的加价幅度不得超过：D

A.26 个百分点　　B.28 个百分点

C.29 个百分点　　D.30 个百分点

42.甲、乙、丙三人都把 25 克糖放入 100 克水中配成糖水，甲再加入 50 克浓度为 20%的糖水；乙再加入 20 克糖和 30 克水；丙再加入糖与水的比为 2 ：3 的糖水 100 克。三人配成糖水中最甜的是：C

A.甲　　B.乙　　C.丙　　D.乙和丙

43.若 A、B、C 三种文具分别有 38 个、78 个和 128 个，将每种文具都平均分给学生，分完后剩下 2 个 A,6 个 B,20 个 C,则学生最多有多少人？D

A.9　　B.12　　C.18　　D.36

44.某家商店决定将一批苹果的价格降到原价的 70%卖出，这样所得利润就只有原计划的 1/3。已知这批苹果的进价是每千克 6 元 6 角，原计划可获利润 2700 元，那么这批苹果共有多少千克？

A.420　　B.450　　C.480　　D.500

45.某工厂三年计划中，每年产量的增量相同，若第三年比原计划多生产 1000 台，那么每年的增长率就相同，而且第三年的产量恰为原计划三年总产量的一半，则原计划第三年生产多少台？

A.5000　　B.6000　　C.8000　　D.9000

91.日本有机蔬菜的认证条件非常苛刻，要求种植有机蔬菜的土地 3 年以内没有使用过任何农药、化肥。日本有机蔬菜的售价只比普通蔬菜高 20%~30%.而在中国，有机蔬菜的价格是普通蔬菜的数倍甚至 10 倍。这说明，中国的有机蔬菜种植业是暴利行业。

以下哪项陈述是上述结论需要假设的？

A.日本普通蔬菜的价格没有偏高

B.中国人对食品安全的普遍担忧导致有机蔬菜供不应求

C.中国的有机蔬菜不比日本有机蔬菜的种植成本高

D.中国普通蔬菜的价格是完全市场化的，其利润率是正常的

92.2013 年 7 月 16 日，美国“棱镜门”事件揭秘者斯诺登正式向俄罗斯提出避难申请。美国一直在追捕斯诺登，如果俄罗斯接受斯诺登的申请，必将导致俄美两国关系恶化。但俄罗斯国 内乃至世界各国有很高呼声认为斯诺登是全球民众权利的扞卫者，如果拒绝他的申请，俄罗斯在道义上和国家尊严方面都会受损。

如果以上陈述为真，以下哪项陈述一定为真？

A.俄罗斯不希望斯诺登事件损害俄美两国关系

B.俄罗斯不会将斯诺登交给美国，而可能将他送往第三国

C.如果接受斯诺登的避难申请，俄罗斯在道义上或国家尊严方面就不会受损

D.如果俄罗斯不想使俄美两国关系恶化，它在道义上和国家尊严方面就会受损

93.现代市场经济所倡导的是："管得最合适的政府是最好的政府。"改革开放的实践已经告诉人们，在我国社会主义市场经济中，完全依赖市场机制是不明智的选择，我们的起点不应该是古典市场经济而是现代市场经济。

因此：

A.我们要摒弃市场机制

B.以政府的宏观调控为主，市场机制为辅

C.政府干预与市场机制内在统一于现代市场经济之中

D.以市场机制为主，政府宏观调控为辅

94.傅雷曾说过："无论如何微小不足道的事，都反映出一个人的意识与性情，修改小习惯，就等于修改自己的意识与性情。"

从这句话可推知：

A.改正自己的坏习惯，既十分重要，又是一件不易的事

B.要树立良好的意识和健康的性情，就必须改掉坏习惯

C.树立良好的意识和健康的性情，养成自己的好习惯

D.好习惯的养成，必须从微不足道的小事做起

95.某市为了减少交通堵塞，采取如下限行措施：周一到周五的工作日，非商用车按尾号 0、5、1、6、2、7、3、8、4、9 分五组顺序分别限行一天，双休日和法定假日不限行。对违反规定者要罚款。

关于该市居民出行的以下描述中，除哪项外，都可能不违反限行规定？

A.赵一开着一辆尾数为 1 的商用车，每天都在路上跑

B.钱二有两台私家车，尾号不相同，每天都开车

C.张三与邻居共有三台私家车，尾号都不相同，他们合作每天有两台车开

D.王五与邻居共有六台私家车，尾号都不相同，他们合作每天有五台车开

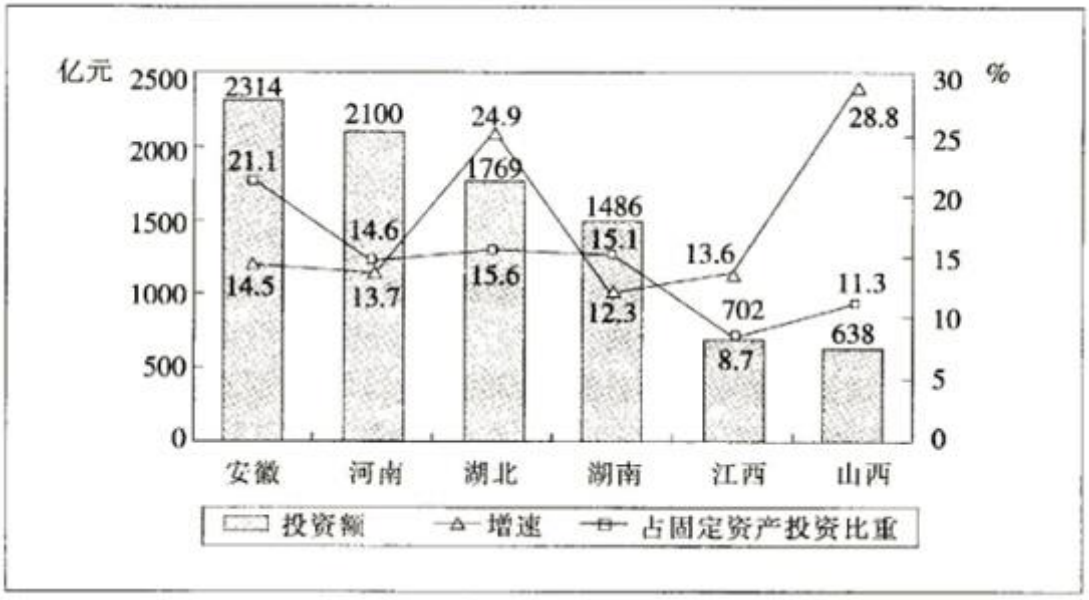

一、根据以下资料，回答 96~100 题。

2012 年前三季度中部六省房地产开发投资总量、增幅及占比情况

96.2011 年前 H 季度，安徽省房地产开发投资达到：

A.1996 亿元　　B.2021 亿元

C.2098 亿元　　D.2068 亿元

97.2012 年前三季度，河南省固定资产投资是山西省的：

A.1.8 倍　　B.2.1 倍

C.2.5 倍　　D.2.9 倍。

98.2012 年前三季度，湖北省房地产开发投资同比增长：

A.353 亿元　　B.359 亿元

C.365 亿元　　D.371 亿元

按 2012 年前三季度同比增长率计算，2014 年同期湖南省房地产开发投资将达到：

A.1753 亿元　　B.1792 亿元

C.1834 亿元　　D.1874 亿元

100.根据资料，下列说法中止确的是：

A.2012 年前三季度，中部六省中房地产开发投资低于平均数的有 2 个

B.2011 年前三季度，湖南省房地产开发投资大于江西省的 2.2 倍

C.2012 年前三季度，中部六省中固定资产投资最大的是河南省

D.以上均不正确

定义判断

请开始答题：

86.职业认同是指个人对所从事的职业主观建构的、与职业特征联系在一起的认知和感受，常常包括职业角色的意义感和价值感、职业是否有乐趣和吸引力等。职业认同分为过程性职业认同和状态职业认同。其中过程性职业认同是指个体从自己经历中逐渐发展出的认同自己职业角色的过程;状态性职业认同是指个体当前对自己所从事职业的认同程度。

根据上述定义，下列属于过程性职业认同的是：D

A.身为一名警察，老张几十年如一日，始终将维护公共安全的原则牢记于心

B.李老师凭借自己灵活的授课方式赢得最佳教师奖，为此她深感自豪

C.听完老党员的模范事迹，小赵顿时感觉到作为一名党员干部身上肩负的重任

D.陈医生行医多年，"救死扶伤"四个字已从字面意思转变为人生追求

87.获致身份是指一个人经历某种公开的、具有竞争性的奋争或因具备某种特殊本领而获得的社会地位。

根据上述定义，下列选项符合获致身份说法的是：B

A.生子当如孙仲谋

B.王侯将相宁有种乎

C.忠臣必出孝子之门

D.上品无寒门，下品无士族

88.优势富集效应是一种起点发展理论，是指起点上的微小优势经过关键过程的级数放大，产生更大级别的优势和积累。

根据上述定义，下列不属于优势富集效应的是：C

A.某名牌大学建校时间很早，文化传统悠久，并拥有政策、资金等多方面支持，全国许多优秀的学生填写高考志愿时都选择了该校

B.上海的金茂大厦楼体高度略微超过"东方明珠"电视塔，被誉为"中华第一高楼"，因此吸引了众多游客和广告商，各类会议也常在此举办，呈现后来居上的态势

C.某教育培训机构为了拓展业务，也像别的培训机构那样，通过发送宣传单来进行宣传，后来随着规模不断扩大，服务质量也更上一层楼，成为业内的典范

D.某服装品牌设立之初，最先提出要做"夹克之王"的理念，并通过电视媒体进行推广，后来这个概念逐渐被人们认可，许多人都认为买夹克就应该买这个品牌的

89.制度的反功能指的是该制度实现了系统的某些功能之后而产生的副作用，诸如破坏该系统的内部协调、稳定关系，造成系统内部冲突，对系统良性运行产生破坏作用等现象。

根据上述定义，下列涉及制度的反功能的是：A

A.某校实行绩效考核，实行一段时间后引发了教师争抢上课、乱发文章等一系列问题

B.某售楼处规定销售额可以提成，结果某销售员一个月卖房近 50 套

C.一对夫妻新婚后实行家庭消费 AA 制，一段时间后觉得不方但就取消了

D.某部门实行人性化管理，结果上班迟到现象反而比实行考勤制度时减少了

90."翻异别勘"是宋代为防止冤假错案而规定的复审制度，是指犯人如果在录问或行刑时提出申诉，案件必须重新审理。宋代的"翻异别勘"分为原审机关的"移司别勘"和"差官别推"两种形式。"翻异别勘"是指由原审机关将案子交给另一个同级的司法机关复审。"差官别推"是指原审机关将案子申报到上级机关，由上级机关负责差派与原审机关不相干的另外一个机关的官员重新审理。这种情况下，往往或者是差派上级机关的官员前往原审机关主审，或者将案子移往上级机关复审。B

根据上述定义，下列不属于"翻异别勘"的是：

A.宁代中央司法机关刑部分左、右两厅，对其中一厅审理的案件，若犯人提出申诉，则由另一厅重审

B.宁代地方司法机关从上至下分为路、州、县三级，对由县上诉至州的案件作出判决后，若犯人提出申诉，则由州发回县重审

C.犯人对州县审理的案件提出申诉，可以将案件移交至州县的上级——路的上长官进行重审

D.犯人对州县审理的案件提出申诉，州县的上级——路的长官可以亲至州县对案件进行重审

91.求助者有两种求助动机：执行性求助和工具性求助。前者是自己不作任何尝试或努力，只想知道答案或让他人代自己完成任务;后者是借助其他人的力量以达到自己解决问题或实现目标的目的。

根据上述定义，下列属于工具性求助的的是：D

A.妈妈为五岁的小明报了很多兴趣班，小明在兴趣班中结识了很多新朋友

B.小文每次阅读英语语文章遇到生词时都会查阅电子词典，掌握生的词的读音和意思

C.家教教师耐心讲解了这道题的思路和原理后，小斌还是请老师直接给出答案

D.综合了多家咨询机构提供的意见，小峰拟定了符合自身条件的出国学习规划

92.电子反对抗是指防止方或己方的电子对抗措施影响己方的设备和人员作战效能所进行的各种活动，以防扩己方的战斗力不遭受其损害，主要措施包含电子反侦察、电子反干扰、抗反辐射摧毁、抗定向能致盲和抗计算机病毒传染。

根据上述定义，下列选项不涉及电子反对抗的是：D

A.军事演习前，演习指挥中心提前对使用的电脑进行病毒查杀

B.发射车向敌方发射反辐射导弹，关闭己方电子设备以免误击

C.军舰在冲突海域降低雷达发射信号功率，并设置反辐射诱饵

D.为对抗敌方电子干扰，指挥部决定重要指令用固定电话下达

93.文化自觉是指生活在一定文化中的人，对自己的文化有"自知之明"，即明白它的来历、形成过程、特色和发展趋向，从而增强自身文化转型的能力，并获得在新的时代条件下进行文化选择的能力和地位。此外，文化自觉还表现为具有世界眼光，能够理解别的民族的文化，增强与不同文化之间接触、对话、相处的能力。

上述定义，下列选项属于文化自觉的是：C

A.经谈判，中方同意增加美国电影进入了中国市场的配额

B.为保护贵州梭嘎苗族文化习俗建立了梭嘎生态博物馆

C.赵武灵王的"胡服骑射"与北魏拓跋氏的"禁断胡语"

D.湖北省樊市与河南省南阳市都自称是"诸葛亮故里"

94.生态演替是指在同一地段上生物群落有规律的更替过程，分为原生演替和次生演替两类。在过去从未有过植被，或者原来有过植被但被彻底破坏，原有植被下土壤已不复存在的裸地上开始的演替称为原生演替;在原有植被虽已被破坏，但仍保持着土壤和植物繁殖体的地方开始的演替称为次生演替。发生次生演替的生物群落趋向于恢复到破坏前的形态。

根据上述定义，下列可能导致次生演替的情形是：D

A.人类利用转基因技术培育的植物种子洒向森林

B.某岛屿火山爆发后，火山岩浆覆盖整座岛屿

C.当森林被反复砍伐后，演化成为了稀疏的草原

D.水坝建成后下游湖泊干涸，洞湖植被大多枯死

95.偶然音乐是指音乐家在创作中拇偶然性因素引入创造过程或演奏过程的一种音乐形式。具体方法包括：谱写作品时采用随意手法，允许演奏者进行没有任何提示的即兴演奏，甚至以改造乐器或加入场外声响来演奏曲目。根据上述定义，下列选项不属于偶然音乐的是(A)。

A.指挥家在演出前随机决定使用乐器的数量，演出时长以及参演人数

B.在钢琴琴弦中塞进橡皮和铁钉等物以模拟打击乐的声响来演奏音乐

C.用掷骰子，丢硬币来确定作品的音高、力度与配器等并创作成曲谱

D.演奏者保持沉默，此时台上台下偶然出现的掌声、笑声构成了乐曲

2.6 广东农村信用社省联社出题的笔试经验

本文原发于应届生 BBS，发布时间：2015 年 4 月 22 日

地址：http://bbs.yingjiesheng.com/thread-1962656-1-1.html

楼主今年考了家里农信社，是省联社出题的，行测 70 道，金融知识 30 道。行测题是近 2 年各地公务员省考的真题，做过的基本都会有印象，所以准备农信社笔试一定要做**近 2 年的各地省考真题**。15 届的农信社基本已经考完了，这篇简短的笔试经验就献给下一届的参考吧。听说应届生论坛是个神奇的地方，希望这篇简短的处女贴为楼主攒攒 RP，愿楼主今天笔试顺利通过、拿到心中的理想 offer 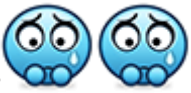

2.7 惠州市 2 月 1 号笔试

本文原发于应届生 BBS，发布时间：2015 年 2 月 1 日

地址：http://bbs.yingjiesheng.com/thread-1951231-1-1.html

不知道大家之前是怎么复习的呢。去到考场跟一些人交流一下，发现他们都去了中公啊什么的买了历年广东农信的题目来做，我想说的是做那些题目其实作用不大，要考得好，我们就要猜出题老师怎么出题，如何出题。相信有在论坛交流的都知道，题目大多是历年公务员题目里抽出来组成一张试卷的（可以自行拿论坛历年的题目搜一下就知道了），根据这方向我做了 20 个省 14 13 12 年的历年公务员题目，我主要把重点放在 12 跟 13 年的试题了 做题不够全，但今天基本有 40 题是秒杀的，废话少说吧，大家来对对答案。

我把我记得先发一下 （以下出自 2014 年甘肃秋季公务员考试）

在人们的印象中，生物燃料是一种可再生的绿色能源。而最新公布的研究成果颠覆了人们的这一传统印象。研究人员发现，生物燃料可能因其未完全燃烧而转化为乙醛，进而污染空气，这种污染会导致 M 国每年有 1400 人早亡。因此，有 M 国医疗机构人员认为现阶段应该暂缓推广生物燃料，限制其使用。以下哪项如果为真，会对医疗机构人员的观点提出最有力的质疑。

A．现阶段 M 国科学家已研制出使生物燃料充分燃烧的新技术。
B．目前 M 国正在使用的其他燃料的污染每年会导致超过 3000 人早亡。
C．石油等传统燃料已经得到技术改善，由燃烧所带来的污染大幅降低。
D．科学家预计，随着研究工作的推进，5 年后新型生物燃料将不会再产生乙醛。

[url=]想一想再看解析？[/url]

我的答案：
正确答案：A
解析：题干的论点：现阶段要暂缓推广生物燃料，限制其使用。A 答案直接说明了已经有生物燃料充分燃烧的技术，可以削弱论点。B 项，其他燃料和生物燃料无关。C 项，石油燃料也和生物燃料没有关系。D 项，5 年后的技术不能解决现阶段生物燃的使用问题。故答案为 A。
我有疑问

[url=]想听老师讲[/url][url=]试题报错[/url][url=]取消收藏[/url][url=]试题收藏[/url][url=]做笔记[/url][url=]其他笔记[/url]

第[size=+0]67 题:
某单位要选拔人才下乡挂职。符合条件的候选人有甲、乙、丙、丁、戊、己，
人事部门、组织部门和办公室分别提出了自己的要求：
人事部门：丙、丁两人中只能有一人去
组织部门：若丁不去，则戊也不去
办公室：甲、丙和己三人必须留下一个
由此可以推出，能够同时满足三个部门要求的派出方案是（ ）。
A．乙、丙、丁、戊 B．乙、丙、戊 C．甲、乙、丙、己 D．甲、乙、丙[url=]想一想再看解析？[/url]

我的答案：
正确答案：D
解析：题干信息肯定，优先考虑使用排除法。题干要求同时满足三个部分给出的信息。这是问题解决的关键。人事部门：丙、丁两人中只能去一人，A 中同时出现了丙和丁，由此可以排除 A；组织部门：-丁→-戊，即戊→丁，即有戊必有丁，由此排除 B；办公室：甲、丙、戊必须留下一下，即不可都参加，由此排除 C。故答案为 D
我有疑问

[url=]想听老师讲[/url][url=]试题报错[/url][url=]取消收藏[/url][url=]试题收藏[/url][url=]做笔记[/url][url=]其他笔记[/url]

第[size=+0]68 题:
某校学生家长：现在学生学习压力太大，每天做作业要晚上十点多，都没有童年快乐了！
该校老师：学校本身没给孩子们太多压力，布置作业很少，是家长给孩子们报的补习班太多，导致各种作业做完就很晚了。孩子们没有时间玩，所以没有快乐的童年。
以下哪项如果为真，最能质疑该校老师的解释？
A．该校学生作业与其它学校相比确实不多 B．学校老师觉得作业布置很少，但学生仍然觉得很多 C．老师虽没布置多少书面作业，但作业的要求使得学生必须报班补习 D．学生压力大是普遍的社会问题，不是该校老师减少作业就能解决的[url=]想一想再看解析？[/url]

我的答案：
正确答案：C
解析：论点：学样本身没给学生太多压力；论据是：学校布置作业少，学生的压力来自于家长给孩子报的补习班。题干要求质疑学校老师的解析，即对论据的削弱，C 选项说学生之所以报补习班，是因为老师布置的作业要求，需要报补习班，削弱了论据。故答案为 C。
我有疑问

[url=]想听老师讲[/url][url=]试题报错[/url][url=]取消收藏[/url][url=]试题收藏[/url][url=]做笔记[/url][url=]其他笔记[/url]

第[size=+0]69 题:
根据某国卫生部门统计数据，贫困家庭儿童的肥胖率要比富裕家庭儿童高出近一倍，根据该国政府 2012 年 12 月公布的数据，全国 11 岁的贫困家庭儿童当中，有超过 24.3%的人有体重超标问题，而富裕家庭的同龄儿童肥胖率只有 13.7%，因此专家认为：越是贫穷的家庭，越有可能出现儿童体重超标的现象。以下哪项如果为真，最能支持上述结论？
A．贫困家庭一般选择到廉价超市买食材 B．贫困家庭日常食用的多是价格低廉但热量高的食品 C．贫困家庭儿童与富裕家庭儿童喜欢的体育运动项目不同 D．贫困家庭的儿童与富裕家庭的儿童往往在不同的学校就读[url=]想一想再看解析？[/url]

我的答案：
正确答案：B
解析：论点：越是贫穷的家庭，越有可能出现儿童体重超标的现象。B 答案增加一个论据，解释了为什么越是贫困的家庭，越有可能出现儿童体重超标的现象，支持了上述结论。故答案为 B。
我有疑问

[url=]想听老师讲[/url][url=]试题报错[/url][url=]取消收藏[/url][url=]试题收藏[/url][url=]做笔记[/url][url=]其他笔记[/url]

第[size=+0]70 题:
弗朗西斯.H.劳舍尔博士在 1993 年通过实验展示了音乐和学习之间的联系。欣赏音乐可以提高智商，从而促进学习，这种现象叫做莫扎特现象。以下哪项如果为真，能够削弱上述观点？
A．音乐对人的品格的影响比对智商的影响更大。B．研究音乐的专家并不比其他领域的专家智商更高。C．学习

音乐所需要的毅力是在任何学习中都需要的性格特征。D．听莫扎特作品后智商表现出的短暂提高没有持续到实验结束。

我的答案：

正确答案：

解析：题干的论点是：欣赏音乐可以提高智商，从而促进学习。D 选项说明了智商只是短暂提高并没有持续到实验结束，所以并不会提高智商，直接削弱论点。故答案为 D

我有疑问

[url=]想听老师讲[/url][url=]试题报错[/url][url=]取消收藏[/url][url=]试题收藏[/url][url=]做笔记[/url][url=]其他笔记[/url]

第[size=+0]71 题:

一项对 3.7 万名年龄在 49 至 75 岁之间的某国男性进行的跟踪调查发现，10 年中，这些男性里有近 2000 人得过中风，那些经常食用巧克力的受调查者与少量食用甚至不食用巧克力的人相比，患中风的风险要低不少。研究人员推测，经常食用巧克力可降低中风风险。以下哪项如果为真，最能支持上述研究人员的推测？

A．研究发展，经常食用巧克力可调节低血糖患者体内的血糖含量 B．研究人员对女性的类似调查结果与上述研究基本一致 C．巧克力中含有黄酮类比化合物，而它具有预防中风的功效 D．在此项调查中，得过中风的男性患者中部分人有经常食用巧克力的习惯[url=]想一想再看解析？[/url]

我的答案：

正确答案：C

解析：论点：经常食用巧克力可降低中风风险。论据中只提交男性的相关数据，B 选项补充女生的结果与男生一致，具有加强作用。C 项起解释说明的作用，为补充论据，也有加强作用。但是 B 项强调的是巧克力的作用范围，即对多少人有作用，虽然扩大了样本，但是并没有穷尽所有的人，而 C 项强调的是巧克力有无作用。论点中强调的是巧克力有无作用，而不是对多少人有作用，因此相比较而言，C 项的加强程度更为强烈，故答案为 C。

我有疑问

[url=]想听老师讲[/url][url=]试题报错[/url][url=]取消收藏[/url][url=]试题收藏[/url][url=]做笔记[/url][url=]其他笔记[/url]

第[size=+0]72 题:

研究表明，适当休息可以提高工作效率。当完成一项复杂艰巨的艰巨的任务时，可与适当休息一下，做点较简单的其他事情。之后继续工作，这样可以让工作业绩提高 40%。一家公司老总将这一结论应用于公司，增加了员工的休息时间，但生产业绩却没有上升，反而明显下降。以下哪项如果为真，最能解释上述矛盾现象？

A．公司的有些部门并没有严格执行老总的休息计划。B．一些员工在休息的时候想工作，工作的时候想休息。C．近段时间公司的销售业绩不佳，没有出现明显的增长。D．公司生产都是流水线作业，员工做的都是单一机械动作。[url=]想一想再看解析？[/url]

我的答案：

正确答案：D

解析：题干之中的矛盾为增加了休息时间，生产业绩没有提升，反而下降。A 项中没有严格执行，只能说明没能

提升太多，即没达到如 40%的高度，但无法说明下降的问题。BC 无关，D 项说公司生产都是流水线作业，员工做的都是单一机械动作，这和题干中所交待的大前提：完成一项复杂艰巨的任务不同。所以前提不同，必须会产生不一样的结果。故答案为 D。

我有疑问

[url=]想听老师讲[/url][url=]试题报错[/url][url=]取消收藏[/url][url=]试题收藏[/url][url=]做笔记[/url][url=]其他笔记[/url]

第[size=+0]73 题:

近 50 年来，某市户籍人口的平均寿命提高了 38 岁，达到了 82 岁，居全国最高水平。与此同时，该市恶性肿瘤的总体发病率与死亡率也逐年上升，目前已相当于欧美发达国家和地区的 2/3～3/4，在世界范围内处于中等水平，在全国则处于较高的水平。由此可以推出（ ）。

A．该市恶性肿瘤的总体发病率和死亡率虽逐年上升，但此类疾病并不是造成目前该市人口死亡的主要原因 B．目前该市对于恶性肿瘤的治疗水平是全国最高的 C．如果 50 年前导致该市人口死亡的主要疾病发病率目前没有降低，那么对这些疾病的治疗水平在 50 年间一定有提高 D．该市恶性肿瘤的总体发病率和死亡率其实比欧美等发达国家和地区低[url=]想一想再看解析？[/url]

我的答案：

正确答案：D

解析：A 项从题干中并未提到恶性肿瘤是不是致死主要原因，故错误；B 项题干中恶性肿瘤的治疗水平也未提及，故错误；C 项假使主要疾病在所有疾病中占到 30%，其他每种疾病都小于 30%，但是其他疾病总和占到 70%，其他所有疾病的病发率下降，治愈率提高，也会导致该市人口平均寿命的提高，但此提高与主要疾病并无关系，故错误；D 项题目中提到该市恶性肿瘤的总体发病率和死亡率目前已相当于欧美等发达国家和地区的 2/3--3/4，这充分说明了比欧美等发达国家和地区低，故答案为 D。

我有疑问

[url=]想听老师讲[/url][url=]试题报错[/url][url=]取消收藏[/url][url=]试题收藏[/url][url=]做笔记[/url][url=]其他笔记[/url]

第[size=+0]74 题:

某开发区发展委员会召开环境工作专题圆桌会议，参加会议的有委员会主任和副主任，以及委员会所属的开发区环保局，工业局和农业局的局长和副局。他们八个人均匀地坐在一张会议圆桌旁。只有一个同部门的正职和副的座位被分隔开了。并且：（1）委员会副主任对面的人是坐在环保局局长左边的一位局长；（2）工业局副局长左边的人是坐在农业局局长对面的一位副局长；(3)农业局局长右边的人是一位副局长，这位副局长坐在委员会主任左边第二个位置上的副局长的对面。则座位一定被隔开的是：

A．环保局的局长和副局长 B．工业局的局长和副局长 C．农业局的局长和副局长 D．委员会的主任和副主任[url=]想一想再看解析？[/url]

我的答案：

正确答案：B

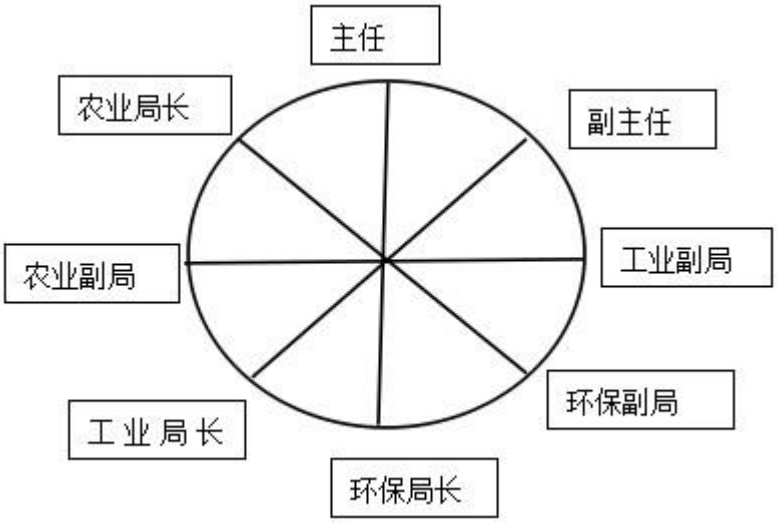

解析：根据题干信息和条件，可以列出如下的列表：根据上述的图表，我们会发现只有工业局长和工业副局长是

不相邻的，也就是说是被隔离开来的。故答案为 B。

我有疑问

[url=]想听老师讲[/url][url=]试题报错[/url][url=]取消收藏[/url][url=]试题收藏[/url][url=]做笔记[/url][url=]其他笔记[/url]

第[size=+0]75 题:

有研究结果显示，看电视对儿童尤其是婴幼儿的智力发展存在着负面影响。研究人员据此警告家长，避免让 2 岁以下的孩子看电视，因为过早看电视可能有碍幼儿智力发展。以下哪项如果为真，能够支持上述观点？

A．电视上五彩斑斓的颜色会影响幼儿的视力 B．1～2 岁是儿童认知形成的重要时期 C．幼儿过多看电视会减少他们对真实环境的观察和触摸 D．过早地接触电视会减少幼儿与家长间表情、动作、言语的互动[url=]想一想再看解析？[/url]

我的答案：

正确答案：D

解析：论点：过早看电视可能有碍幼儿智力发展。A 项，视力和智力并不一样，它们之间存在什么样的关系我们无法从题干获得，所以无法支持观点；B 项：该项仅仅说明此阶段是儿童认知的重要时期，并未提及和看电视之间的关系，无法支持观点；C 项：看太多电视与过早看电视概念不同，题目中强调的是过早看电视，看太多电视并不意味着就过早看电视，所以 C 项无法支持论点。D 项，过早看电视会减少幼儿与家长间表情、动作和触摸，婴幼儿智力增长的方式可以通过与周围人的言语、表情、动作的互动进行，论点中强调的是过早看电视，该项强调的也是过早看电视会影响幼儿的智力，所以支持了论点。故答案为 D。

我有疑问

[url=]想听老师讲[/url][url=]试题报错[/url][url=]取消收藏[/url][url=]试题收藏[/url][url=]做笔记[/url][url=]其他笔记[/url]

（以下出自 2014 河北公务员考试）

①谁也不能以任何理由_____赡养父母的义务。 ②要合法经营，不能靠搞歪门邪道来_____。 ③咱们认真_____一下这件事该怎么办。

A．推托 盈利 合计 B．推托 营利 核计 C．推脱 盈利 核计 D．推脱 营利 合计[url=]想一想再看解析？[/url]

我的答案：
正确答案：D
解析：本题考查实词辨析。第一空，“推托”是借故拒绝或推辞，即不直接加以拒绝。“推脱”是推卸、推辞、开脱责任。两词的区别在于：“推托”的对象往往是他人的请求，通过推托来阻止事情的发生；“推脱”的对象是与己有关的事，多为已经形成的责任、错误等。赡养父母是自己的义务，此空应填“推脱”，可排除 A、B 选项。营利：谋求私利，谋求利润。"营"在这里是"谋取"的意思。盈利：收支相减之后的利润。本句表达的是不能用歪门邪道谋取利益，故排除 C 选项。第三空，合计：①盘算②商量。核计：核算 。通过语境，这里应该选商量之意的合计。故正确答案为 D 选项。
我有疑问

[url=]想听老师讲[/url][url=]试题报错[/url][url=]取消收藏[/url][url=]试题收藏[/url][url=]做笔记[/url][url=]其他笔记[/url]

第[size=+0]22 题:
①今年全国两会实行矿泉水“实名制”，不再提供沏茶服务。这_____ 不是一种创新？ ②只要我们还拥有生命，就得对生命负责，让生命_____ 出光彩。 ③我们经历了灾难的创痛，更在灾难中铸就了不屈的精神，_____ 了无尽的力量。
A．难道 散发 凝结 B．何尝 散发 凝聚 C．何尝 焕发 凝聚 D．何曾 焕发 凝结[url=]想一想再看解析？[/url]

我的答案：
正确答案：C
解析：本题考查实词辨析。第一空，何曾：用反问的语气表示未曾。何尝：用反问的语气表示未曾或并非。难道：副词，加强反问的语气。第一句想强调实行矿泉水“实名制”是一种创新，故排除 D。第二空，焕发：①光彩四射；②振作。基本意思：散发出年轻的健康所特有的红润；充满或显示出热情洋溢、精神愉快。一般是指精神面貌。 散发：①分散发出；②释放出某种东西；③披散着头发，指解冠隐居。此句形容的是生命，故选焕发最为恰当，排除 AB。第三空，“凝结”指聚集，指气体因为压力增加或温度降低变成液体，或者液体遇冷变成固体，多用于形容物理变化；也用来表示心血等的集聚。“凝聚”指凝结、集中，聚集，积聚，汇聚。第三句是经历灾难，在灾难中凝聚了无尽的力量。故最优选项为 C。
我有疑问

[url=]想听老师讲[/url][url=]试题报错[/url][url=]取消收藏[/url][url=]试题收藏[/url][url=]做笔记[/url][url=]其他笔记[/url]

第[size=+0]23 题:
①澳大利亚国防部长 3 月 25 日发表声明称，在马航失联客机的搜寻工作中，澳方没有_____任何真相。 ②调配表明，当前有许多中小学生_____了互相攀比、讲究吃穿、不爱劳动、懒惰自私、贪占便宜、花钱大手大脚的不良习气。 ③如果只注意脚上和身上穿得暖和而不戴帽子，人体就会像一个没盖瓶塞的暖瓶一样，大量的热量就会从头上_____ 。

A．暗藏 污染 散失 B．暗藏 沾染 消失 C．隐藏 沾染 散失 D．隐藏 污染 消失[url=]想一想再看解析？[/url]

我的答案：
正确答案：C
解析：本题考查实词辨析。第一空，暗藏：隐蔽地藏起来，不让发现，动词，用于贬义。"隐藏"躲藏起来使不被发现，可用于人，也可用于事物。澳方只是在发表声明，陈述事实，用"暗藏"语义过重。排除A、B选项。第二空，污染：①沾染上肮脏的东西。 ②指废气、废水和废料等对自然生态环境的破坏。③感染；传染。沾染：①因接触而被不好的东西附着上。②因接触而受到不良影响。与不良习气搭配应用"沾染"。第三空，散失：流散遗失，消散失去。消失：事物逐渐减少至不复存在，强调最终失去。本句是说不戴帽子，身上的热量就会保存不住。用"消失"语义过重。故最优选项为C。
我有疑问

[url=]想听老师讲[/url][url=]试题报错[/url][url=]取消收藏[/url][url=]试题收藏[/url][url=]做笔记[/url][url=]其他笔记[/url]

第[size=+0]24题:
①比起秋天的枫林来，夏天的枫林没有那么撩人的红韵，但那生机盎然的绿，____着的却是一股青春的朝气。 ②推进黄河三角洲高效生态经济发展，有利于实现开发建设与生态保护的有机统一，有利于____经济结构，创造高效生态经济发展新模式。 ③我们相隔的不是几小时的车程，而是一个整块大陆，就像歌里所唱的，用我的晚安陪你吃早餐，但是____也隔不断彼此的思念。
A．萌动 调整 地久天长 B．涌动 调整 山长水远 C．萌动 调节 山长水远 D．涌动 调节 地久天长[url=]想一想再看解析？[/url]

我的答案：
正确答案：B
解析：本题考查综合辨析。第一空，萌动：最初指草木发芽，一般用于事情刚起头。涌动：一般用来形容心情，比喻人或事物像水一样冒出流动。在形容心情方面，"萌动"重开始，程度轻；"涌动"重状态，程度重。盛夏时节枫林的勃勃生机用"涌动"形容更形象恰当。第二空：调节：①从数量上或程度上调整?使适合要求。②整治?调理。③使曲调合于音律。 ④指阴晴风雨调匀而适度。 调整：①调弄整治。 ②重新调配或安排?使合于新的情况。 二者程度不同。调节是程度的深入，调整是轻微的变化。故应选"调整"。第三空：地久天长：时间长，日子久。强调的是时间上的长久。山长水远：山水阻隔，道路遥远。比喻道路遥远艰险。强调的是距离上的远。文中"相隔的不是几小时的车程，而是一个整块大陆"指的是距离上的远而非时间的长，故应选山长水远 。故答案为B选项。
我有疑问

[url=]想听老师讲[/url][url=]试题报错[/url][url=]取消收藏[/url][url=]试题收藏[/url][url=]做笔记[/url][url=]其他笔记[/url]

第[size=+0]25题:
说到底，世上风景闲流水，端的还是要人慢下来。中国这如许的城市中，最是江城得了个中 ____，且将它____地挥洒出来。这____江城街头巷尾，湖畔公园里数不胜数的茶馆、茶铺，一个人在清晨里不慌不忙地起来，____

到茶馆里，一坐就是一天，那叫一个悠闲！
A．滋味 淋漓尽致 便是 踱B．趣味 痛痛快快 当是 遛C．意味 兴致勃勃 自是 逛D．韵味 尽情尽兴 恰是 晃[url=]想一想再看解析？[/url]

我的答案：
正确答案：A
解析：本题考查综合辨析。第一空。滋味：比喻某种感受。趣味：兴趣。意味：情调、情趣。韵味：指含蓄的意味，情趣的风味。个中滋味是固定搭配，意为其中的味道。故答案选A项。第二空。淋漓尽致：形容文章或说话表达得非常充分、透彻，也形容非常痛快。痛痛快快：马上，毫不犹豫，尽情。兴致勃勃：形容兴趣很浓厚，情绪很高的样子。尽情尽兴：尽由自己的感受。此处形容江城尽显趣味，故用"淋漓尽致"。第三空便是、当是、自是、恰是均是判断动词，表肯定的意思。"便是"有承上之意，符合语境。第四空，要与悠闲照应，踱意为慢慢地走，遛、逛、晃都不如踱效果好。故本题答案为A选项。
我有疑问

[url=]想听老师讲[/url][url=]试题报错[/url][url=]取消收藏[/url][url=]试题收藏[/url][url=]做笔记[/url][url=]其他笔记[/url]

第[size=+0]26题:
有位作家说，要想使自己生活的扁舟轻驶，务必要让它的____仅限于必不可少之物，不然轻则____无以进，重则可能____自己的生活之舟。道理很明白，什么都舍不得撒手，往往____什么都不得不____。
A．装载 徜徉 压塌 致使 割爱B．承载 徜徉 压垮 导致 割爱C．装载 徘徊 压垮 致使 舍弃D．承载 徘徊 压沉 导致 舍弃[url=]想一想再看解析？[/url]

我的答案：
正确答案：D
解析：本题考查实词辨析。第一空，装载：用运输的工具装（人或物），是主体自己发出动作。承载：托着物体，承受它的重量，不是主体自己发出的动作。根据题中的"让"，选择"承载"。（或根据装载侧重于"体积"，承载侧重于"重量"，题干出现"轻则……，重则……"判断出该题侧重强调"重量"，故选择"承载"。）排除A、C选项。第二空，徜徉：闲游，安闲自在地步行。 徘徊：在一个地方来回地走。根据文意，"徘徊"更恰当。第三空结合语义，"生活之舟"确定"压沉"。第四空，导致:引起;造成(常用于不好的结果)。 致使：比较强调一种因果关系或者说是必然结果。根据文段"不得不"的提示，此空应选"导致"。第五空，割爱 :舍弃所爱，不是出自本意地放弃心爱的东西。"舍弃"的意思是"放弃、不要"。与文中"什么都"相照应的是"舍弃"，包括了爱与不爱之物。故答案为D。
我有疑问

[url=]想听老师讲[/url][url=]试题报错[/url][url=]取消收藏[/url][url=]试题收藏[/url][url=]做笔记[/url][url=]其他笔记[/url]

第[size=+0]27题:
拖延是一种对待生活的消极态度，____你总是寄希望于明天，____你终究会被拖入一事无成的困境。____再美丽的花朵，____终将有枯萎的那一天，____不要等到一切都枯萎了再采取行动。

A．因为 所以 即使 都 所以 B．如果 那么 即使 也 所以 C．只要 那么 哪怕 都 因此 D．只要 那么 即使 都 因此[url=]想一想再看解析？[/url]

我的答案：
正确答案：B
解析：本题考查虚词辨析。前两空考查的是一种假设关系，假设一种情况对"拖延是一种对待生活的消极态度"进行说明。"因为...所以..."表因果关系。"只要...那么..."表必要或充足条件。确定答案 B。第三、四空考查让步关系。即使，表示假设的让步。承认某种事实，暂让一步，在正常句里常用"也"呼应，说出结论。"哪怕...都..."也是让步连词，相当于"即使"，表示姑且承认某种事实。根据此空无法排除选项。最后一空是对前文的总结，故选择"所以"、"因此"均可。故答案为 B 选项。
我有疑问

[url=]想听老师讲[/url][url=]试题报错[/url][url=]取消收藏[/url][url=]试题收藏[/url][url=]做笔记[/url][url=]其他笔记[/url]

第[size=+0]28 题:
1.战士们在充满硝烟的战场上奋勇杀敌，____，赢得了最终的胜利。 2.一辈子的____，终于让作为旅行家的他明白了自己这一生的意义和价值。 3.她本以为自己的谎言编得____，却还是被细心周密的探长找出了致命的破绽。
A．锐不可当 含辛茹苦 天花乱坠 B．无坚不摧 含辛茹苦 天衣无缝 C．锐不可当 风尘苦旅 天衣无缝 D．无坚不摧 风尘苦旅 天花乱坠[url=]想一想再看解析？[/url]

我的答案：
正确答案：C
解析：本题考查成语辨析。第一空："锐不可当"形容勇往直前的气势无法抵挡；"无坚不摧"形容力量非常强大，没有什么坚固的东西不能摧毁，一般指强大的力量。第一个空形容的是战士们，且与"奋勇杀敌"是并列的，故锐不可当合适，排除 B、D。第二空："含辛茹苦'形容备受艰难，忍受痛苦,也比喻忍受千辛万苦。"风尘苦旅"形容旅途奔波，忙碌劳累,比喻旅途的艰辛劳累。在这里和旅行者对应，故"风尘苦旅"，故选 C 项。第三空："天衣无缝"比喻事物周密完善，找不出什么毛病。"天花乱坠"形容说话有声有色，极其动听。"却"表转折，空格处应与"破绽"相对，故选"天衣无缝"。故正确答案是 C。
我有疑问

[url=]想听老师讲[/url][url=]试题报错[/url][url=]取消收藏[/url][url=]试题收藏[/url][url=]做笔记[/url][url=]其他笔记[/url]

第[size=+0]29 题:
①《四库全书》与《四库全书总目》____，构成一个巨大的研究空间，潜藏着重大的学术价值。 ②这个老头大冷的天还在早晨打着赤膊跑步，让人____ 。 ③一个时期以来，歌剧《图兰朵》的上演，成了许多人____ 的话题。
A．珠联璧合 匪夷所思 津津乐道 B．交相辉映 不可思议 津津乐道 C．交相辉映 匪夷所思 口口相传 D．珠联璧合 不可思议 口口相传[url=]想一想再看解析？[/url]

我的答案：
正确答案：B
解析：本题考查成语辨析。第一空，“珠联璧合”即珍珠联成串，美玉合成双。比喻杰出的人才或美好的事物结合在一起。“交相辉映”指的是各种光亮、彩色等互相映照。这里形容两本书籍共同给人们提供了巨大的研究空间，强调《四库全书》与《四库全书总目》的互相映照，而不是结合在一起。排除 A、D 选项。第二空，“匪夷所思”指言谈行动离奇古怪，不是一般人根据常情所能想象的。“不可思议”有神秘奥妙的意思。区别：“不可思议”是一个中性词语，而“匪夷所思”却带有强烈的“超乎正常想象”的感情色彩，较多用于形容一个人或者一件事大大与意料相反（多为不好）。此处形容老大爷赤膊晨练，排除 C 项。第三空，津津乐道：作谓语、定语；形容对有兴趣的事说得很开心。津津：兴趣浓厚的样子；乐：开心；道：说；形容对这件事十分的感兴趣。口口相传：作谓语；指口头传布或传授。此处从语句成分上看，是做“话题”的定语，故应选津津乐道。故答案为 B 选项。
我有疑问

[url=]想听老师讲[/url][url=]试题报错[/url][url=]取消收藏[/url][url=]试题收藏[/url][url=]做笔记[/url][url=]其他笔记[/url]

第[size=+0]30 题:
下列加点词词义相同的一项是：
A．人老心不老 老机器 老朋友 老地方 B．反戈一击 易如反掌 反客为主 反守为攻 C．见教 见解 固执己见 见义勇为 D．诊断准确 断案如神 妄下断语 断章取义[url=]想一想再看解析？[/url]

我的答案：
正确答案：B
解析：本题考查词义理解。A 项人老心不老中人老的老字是指年龄。老机器是指使用时间长的旧机器。老朋友是指交往的时间很久。老地方是指故地，常去的地方，跟之前含义不同。B 项中反戈一击、易如反掌、反客为主、反守为攻都是指调转、改变的意思。C 项见教是指教我。见解是主张。固执己见是意见、看法。见义勇为是看见。D 项是诊断准确，是指判断。断案如神是指判断。妄下断语是臆断。断章取义是指截断。故选 B。
我有疑问

[url=]想听老师讲[/url][url=]试题报错[/url][url=]取消收藏[/url][url=]试题收藏[/url][url=]做笔记[/url][url=]其他笔记[/url]

第[size=+0]31 题:
①迄今所有的探索和研究表时，我们赖以____、繁衍的地球，才是人类最好的天堂和最舒适的伊甸园，我们必须珍惜、爱护她。 ②“低碳生活”是个新概念，提出的却是世界可持续发展的老问题，它____了人类因气候变化而对未来产生的担忧。 ③中国传统节日____着丰富的文化内涵，是弘扬中华民族精神的重要文化载体，传承传统节日文化有利于增强民族凝聚力。 ④一个省的文化系统____能肩负起继承当地文化传统的使命，那么这个省的文化底蕴____得到保持，而不至于中断和流失。
A．栖息 反应 蕴藏 假如/就会 B．生存 反应 包含 只要/就能 C．生息 反映 蕴含 如果/就会 D．存在 反映 蕴含 只有/才能[url=]想一想再看解析？[/url]

我的答案：B

正确答案：C

解析：本题考查综合辨析。第一空结合句意，又根据文段中的"、"可知空格处与繁衍是同义并列词，排除 B、D 两项。根据第二空，反映是指把客观事物的实质表现出来，而反应仅是有机体受到体内或体外的刺激而引起的相应的活动，根据原文表达的意思是通过新概念和老问题反映出人对未来担忧的实质，故排除 A。第三空。蕴藏：蓄积深藏未露。蕴含是动词，指一个词包含了的内容。包含：里面含有。本句想表达中国传统文化所体现出的文化内涵，故用"蕴含"更恰当。第四空，"如果，那么"符合关联词语的搭配，而"只有，才。"语气太过绝对。故本题最优答案为 C。

2.8 中山农商行

本文原发于应届生 BBS，发布时间：2014 年 12 月 26 日

地址：http://bbs.yingjiesheng.com/thread-1940808-1-1.html

9：:3-11:30 总共 100 题，金融题 20 道左右，瞎蒙的，其他的题目不算太难，资料分析题两大题 10 小题，图形规律挺容易的，语言部分选项差别也挺大的，数字规律那里就不怎么发现规律。期待我能过！

2.9 佛山农商行 2015 笔试真题回忆行测

本文原发于应届生 BBS，发布时间：2014 年 12 月 26 日

地址：http://bbs.yingjiesheng.com/thread-1940720-1-1.html

我考得不好，刚得知差不多 60 分才进面，其他也别问我了，对完答案的楼主哭晕在地上。也不知道自己能否进面试，不属于攒人品，纯属闲的，刚好发现一些原题，给大家看看。大概 75，行测基本齐了，数量那里有七八题不是原题，我没改过来。我金融部分不懂，一点也没复习，好伤心，错了起码一半以上。主要是从农村商业银行考试题目出得。题目都是 2015 年国考模拟题，或者河北安徽等地 2014 真题，顺序打乱了。去年他们说考的江苏，上海，辽宁，我就只看她们，结果一题也没有，气死了，看来每年都会偷不同省的公考题呢！楼主估计只能等春招了。

答案加颜色，以后不可能出原题。数量关系太难了。记忆不好，先找到这么多，估计周一会公布名单。

本部分出自：2015 年国家公务员考试《行测》全真模拟试卷（一）

1.导演把这部影片的主角设定为一个律师。因为这是个纯粹　　的职业，运用繁复的人际规则，处理人和人之间的冲突，跟自然界不打交道。把这样一个人扔到动物性说了算的地方，有戏。

填入划横线部分最恰当的一项是（　）

A.自律性 B.社会性 C.规定性 D.趋利性

2.回过头来看看那些潮起潮落的科技公司，不由令人唏嘘。传统移动通信时代的巨头如诺基亚和摩托罗拉已经快速 ,昔日互联网时代的霸主微软、英特尔和雅虎也都陷入迷茫，而基于数据而生的新生科技公司如亚马逊、谷歌、Facebook 却迎来了又一轮朝阳。填入划横线部分最恰当的一项是（ ）

A.销声匿迹 B.行将就木 C.寿终正寝 D.人去楼空

3.一个有些残忍的事实是，中国联通的 3G 投资尚处在回收期，恐怕难有太多余钱投人 4G 建设。中国联通从 2013 年 7 月 9 日开始已经发行了四期高达数百亿的融资券，可谓 。

填入划横线部分最恰当的一项是（ ）

A.左支右绌 B.穷途末路 C.雪上加霜 D.捉襟见肘

4.入世进取的极致，是追求安邦定国事业的成功和光宗耀祖的荣耀，归根结底是一种名利心，然而我赞同范仲淹所言，健康的名利追求是 人们向上和向善的媒介，无需 更不是羞耻。

依次填入划横线部分最恰当的一项是（ ）

A.引导 讳言 B.指引 逃避 C.引领 羞辱 D.指令 排斥

5.无论是刘慈欣结构宏大内容庞杂的《三体》系列、王晋康充满人性拷问的《与吾同在》还是韩松意象丰富、富批判精神的《红色海洋》等，都拥有并培养了庞大的受众群体，无疑为优秀科幻电影的出现打下基础。当下中国电影市场 ,相信不会太久，中国自己的科幻电影也会 。那时观众看到的不仅仅是作为调剂的中国元素，而是真正的中国制造。

依次填入划横线部分最恰当的一项是（ ）

A.生机勃勃 应运而生 B.方兴未艾 从天而降 C.日新月异 蒸蒸日上 D.欣欣向荣 一日千里

6.孩子的成长需要在实践中积累失败的经验，父母不宜过度 ,在一些小事上更应以开放的态度鼓励孩子自行做出决定，即使孩子会犯错或失败，也应该让他们自行承担 。

依次填入划横线部分最恰当的一项是（ ）

A.影响 结果 B.干预 后果 C.破坏 恶果 D.主导 苦果

7.很显然，声音商标被纳入立法范围内，是 ,目前我国以商标注册为主的知识产权行业发展是 ,更多企业开始重视商标的重要性，除了传统的图文显示的商标，新立法的声音商标也给了更多企业展示自身品牌和形象的机会，而消费者除了在视觉上感受企业商标之外，也可以通过声音来识别企业的产品，提升消费者对企业的好感度。

依次填入划横线部分最恰当的一项是（ ）

A.大势所趋 如火如荼 B.合情合理 风生水起 C.显而易见 朝气蓬勃 D.众望所归 前途无量

8.世界万物的有与无、聚与散、难与易、长与短、高与下、前与后都是相对而言并相互 的，没有一成不变

的事物。没必要碰到点不顺心、不如意的事情就唉声叹气、　　。要相信，事情总会向好的方面发展，风雨过后会有晴天，从而乐观对今天，快乐奔明天。

依次填入划横线部分最恰当的一项是（

A.关联　怨天尤人　　B.对立　闷闷不乐　　C.排斥　愁眉不展　　D.转化　一蹶不振

9.众所周知，西方法律的一个主要　　就是圣经，尤其是法律原则（法理），如自然法。哈佛大学的法律教授亚兰？德修威曾写了《法律的创世记：从<圣经>故事寻找法律的起源》，指出《圣经》所包含的许多高标准的道德观念，都纳进了西方法律，并一直　　到今天。

依次填入划横线部分最恰当的一项是（　）

A.起因　传承　　B.标志　延续　　C.来源　流传　　D.形式　影响

10.有一位名人说：算计一年不如算计一月，算计一月不如算计一天，算计一天不如算计一时。汉代扬雄，为了作赋，家里到处置笔，又壁间粘纸，便于他有所　　,立刻记下，扬雄之能成为大作家，盖能重　　、惜当下也。

依次填入画横线部分最恰当的一项是（　）

A.理解　思维　　B.思悟　灵感　　C.感触　坚持　　D.启发　感觉

11.从所给的四个选项中，选择最合适的一个填入问号处，使之呈现一定的规律性（ c ）

12.从所给的四个选项中，选择最合适的一个填入问号处，使之呈现一定的规律性（a ）

13.从所给的四个选项中，选择最合适的一个填入问号处，使之呈现一定的规律性（ d ）

-
- 以下出自 2014 安徽公务员，2014 年湖北公务员真题，考的一样啊

14(单选题)营性资产是在生产力和流通中能够为社会提供商品或服务，经营性资产的使用单位具有法人地位的企业，其运营要求以追求利益为原则，从会计角度看，主要指因利益目的而持有，实际也具有盈利能力的资产。根据上述定义，下列不属于"经营性资产"的是：　A.某电视机场中积压的黑白电视机　B.建设中尚未投入使用的水利发电机　C.某外贸公司用于交纳税金的银行存款　D.某重点中学购入的实验室设备和器

15(单选题)风险规避是指通过计划的变更来去除风险或风险发生的条件，保护目标免受风险的影响，风险规避并不意味着完全消除风险，而是规避风险可能造成的损失，一是要降低损失发生的机率，这主要是采取事先控制措施，二是要降低损失程度，这主要包括事先控制，事后补救两个方面。　根据上述定义，下列不属于"风险规避"的是（A）

A.某外语培训机构近两年业务的发展，但缺乏配套的资金投入，因此该机构选择通过上市发行股票这一渠道来筹集资金　B.某广告公司为减少员工流失，实行了许多激励机制，包括提供更多培训机会、加大奖金幅度，增加保险

度等措施 C.小李业余时间喜欢理财，他在银行选择理财产品涉及多种类型，有债券，基金，有短期，也有长期的他认为这样选择才更稳健 D.某购物网站有专门的储物仓库，平时供货正常，但过节期间常供不应求，为此公司制定一系列方案来控制货物储备和加强物流管理

16(单选题)选择性接触是指受众在接触大众传播活动之际，并不是不加区别地接待任何媒介和内容，而是更倾向于接触与自己的既有立场，观点，态度一致或接近的加以接触，或有意无意地回避与自己既有倾向相左的媒介或内容。根据以上定义，下列属于"选择性接触"的是（D）

A.旅游社推出的夕阳红系列游的团体活动受到很多退休老人的欢迎 B.减肥产品最畅销的人群是那些正在减肥的人，而不是那些打算减肥的人 C.初中政治老师王某每天回家第一件事就是收看新闻联播 D.赵总监推荐人性化管理，经常参加人本主义取向的心理学培训课程

17(单选题)潜伏需求是指相当一部分消费者对某种商品或服务有强烈的需求，而现有产品或服务又无法使之满足的一种需求状况。 根据上述定义，以下最能体现"潜伏需求"的是 A： A.某市所售楼盘多为三居室大户型，让想在这里安家的工薪阶层望而却步 B.某药厂推出的中药降糖保健品在部分程度上可以取代药品，常供不应求 C.目前市场上的防辐射孕妇装抵御电子产品辐射的有效率是多少尚不明确 D.新型的电动游戏机带有护眼功能，想必可以说服一些学生家长前来购买

18(单选题)喻代是一种建立于比喻基础之上的以喻体代本体的一种修辞方式。即先比喻，后用喻体代本体。喻代是比喻后的名称代换，喻体作为别名而存在，其比喻的色彩、意味减弱，含蓄表达成为关键。 根据上述定义，下列各项中没有使用喻代这一修辞方式的是 B： A.我吃了一吓，却见一个五十岁上下的女人站在我的面前，两手搭在髀间，张着两脚，正像一个画图仪器里细脚伶仃的圆规然而圆规很不平，显示鄙夷的神色 B.多么熟悉的声音，多么动人的曲子，去年春节文娱晚会上因这支歌而被同学们昵称为"李谷二"，她的声音，我一下子就能听出来 C.他走了，像只风筝，在山坡上摇啊摇，弯弯曲曲的白线越放越长，到底放到头了，那儿是山顶，是和天连着的地方，"风筝"停了，他知道这条白线线还拴着一颗心呢 D.那外国人想雇我的驴去游山东，我要五块钱。他嫌贵。你嫌贵，我还嫌你胖呢。胖的像大白熊，别压坏了我的驴。讲来讲去，大白熊答应我的价格，骑着驴去逛了半天

19(单选题)著作人身权，又称著作精神权，指著作权人对其作品所享有的各种与人身相关联系或者密不可分而又而又无直接财产内容的权利，是作者通过创作表现个人风格的作品而依法享有获得名誉、声望和维护作品完整性的权利。著作财产权，又称著作经济权，是著作人身权的对称，是指著作权人自己使用或者授权他人以一定方式使用作品而获得物质利益的权利。

根据上述定义，下列说法中正确的是 A：

A.某知名网络小说作家要求出版社使用其真实姓名出版其作品，则该作家行使的是著作人身权 B.画家王某将自己的画作以高价卖给了姜某，则姜某获得了该画作的著作财产权

C.某知名舞蹈家创作的舞蹈深受群众喜爱，不少人纷纷模仿并进行商业演出，该舞蹈家要求停止这一侵权行为，则她行使的是著作人身 。剩下来 D 就不写了

20(单选题)姑息治疗室指对那些治愈性治疗无望或不能接受治愈性治疗的病人采取的完全的主动的医疗和护理，控制疼痛及有关症状，并对心理、社会和精神问题予以重视。其目的是为了病人和家属赢得最好的生活质量，姑息治疗同样适用于早期肿瘤病人，将姑息治疗与抗肿瘤治疗相结合。 根据上述定义，下列不属于姑息治疗的是 D： A.某患者因病情恶化且年老体衰，无法翻身，身体生了褥疮，口腔也有霉菌感染，护士为其洗澡擦身，并做了口腔清洁 B.某患者因为癌症晚期，且自身状况差无法进行抗癌治疗，医生认为患者已没有治疗价值，劝患者回家休养 C.年轻患者刚结婚便被诊断为乳腺癌，情绪非常激动，拒绝接受治疗，医生为其进行心理辅导 D.某患者手术后严重疼痛，无法入睡，医生给他安置了止疼泵，并给以一定的镇静药，让患者能好好休息

21(单选题)心理记账是人们在心理上对结果进行分类、编码、估计和预算等过程，消费者在决策时可能根据不同的任务进行相应的心理记账。 根据上述定义，下列不属于典型心理记账的是 B： A.损失 10 元钱的人心理带来的痛苦要比获得 10 元钱奖金带来的高兴更强烈 B.公会发放福利时不再发食物而改发购物卡以使员工有更多的自由选择 C.相比丢了 10 元钱的人，丢了电影票的人更不可能掏钱买电影票去看电影 D.王某出差选星级酒店，因它他比宾馆更可能提供免费网络和自助早餐。

22(单选题)诱导运动是一种视力错觉，即观察者知觉到某个物体在运动，而实际上该物体没有发生移动，是由于其他物体的运动使得被观察物体看起来好像在运动。 根据上述定义，下列属于诱导运动的是 C： A.在没有月光的夜晚仰望天空，决定星星好像在动 B.电影院里播放的精彩电影 C.月亮在云彩后面穿行 D.注视飞速开过的火车之后，会觉得附近的树木在向相反方向移动

23.生产、销售有毒、有害食品罪是指在生产、销售的食品中掺入有毒、有害的非食品原料的，或者销售明知掺有有毒、有害的非食品原料的食品的行为。

根据上述定义，下列构成生产、销售有毒、有害食品罪的是 A：

A.刘某在地下工厂用工业用高纯度酒精加自来水制造大量假酒，并将其销售给商店，获利 8 万多元

B.某肉食品加工厂用病死猪肉作原料生产火腿，造成大批消费者食物中毒

C.某饮料生产厂家在生产的可乐中添加了食品添加剂——咖啡因，但并未在包装上予以注明，使大量消费者饮用了含有咖啡因的可乐

D.某食品厂在所生产的一款彩虹糖中添加食用色素超标，长期食用会给人体健康造成危害

无答案。。

24.某单位组织参加理论学习的党员和入党积极分子进行分组讨论，如果每组分配 7 名党员和 3 名入党积极分子，则还剩下 4 名党员未安排;如果每组分配 5 名党员和 2 名入党积极分子，则还剩下 2 名党员未安排。问参加理论学习的党员比入党积极分子多多少人?

A.16

B.20

C.24

D.28

25.某单位利用业余时间举行了 3 次义务劳动，总计有 112 人次参加。在参加义务劳动的人中，只参加 1 次，参加 2 次和 3 次全部都参加的人数之比为 5：4：1。问该单位共有多少人参加了义务劳动?

A.70

B.80

C.85

D.102

26.环形跑道长 400 米，老张、小王、小刘从同一地点同向出发，围绕跑道分别慢走、跑步和骑自行车。已知三人的速度分别是 1 米/秒、3 米/秒和 6 米/秒，问小王第 3 次超越老张的时候，小刘已经超越了小王多少次?

A.3

B.4

C.5

D.6

27 箱子里有大小相同的 3 种颜色玻璃珠各若干颗，每次从中摸出 3 颗为一组，问至少要摸出多少组，才能保证至少有 2 组玻璃珠的颜色组合是一样的?

A.11

B.15

C.18

D.21

28.某市电价为一个自然月内用电量在 100 度以内的每度电 0.5 元，在 101 度到 200 度之间的每度电 1 元，在 201 度以上的每度电 2 元。张先生家第三季度缴纳电费 370 元，该季度用电最多的月份用电量不超过用电最少月份的 2 倍，问他第三季度最少用了多少度电?

A.300

B.420

C.480

D.512

29.一菱形土地的面积为 平方公里，菱形的最小角为 60 度。如果要将这一菱形土地向外扩张变成一正方形土地，问正方形土地边长最小为多少公里?

A. B. C. D.

30.从 A 市到 B 市的航班每周一、二、三、五各发一班。某年 2 月最后一天是星期三。问当年从 A 市到 B 市的最后一次航班是星期几出发的?

A.星期一

B.星期二

C.星期三

D.星期五

31.甲乙两辆车从 A 地驶往 90 公里外的 B 地，两车的速度比为 5：6。甲车于上午 10 点半出发，乙车于 10 点 40 分出发，最终乙车比甲车早 2 分钟到达乙地。问两车的时速相差多少千米/小时?

A.10

B.12

C.12.5

D.15

32.某有色金属公司四种主要有色金属总产量的 1/5 为铝，1/3 为铜，镍的产量是铜和铝产量之和的 1/4，而铅的产量比铝多 600 吨。问该公司镍的产量为多少吨?

A.600

B.800

C.1000

D.1200

33.药厂使用电动研磨器将一批晒干的中药磨成药粉。厂长决定从上午 10 点开始，增加若干台手工研磨器进行辅助作业。他估算如果增加 2 台，可在晚上 8 点完成，如果增加 8 台，可在下午 6 点完成。问如果希望在下午 3 点完成，需要增加多少台手工研磨器?

A.20

B.24

C.26

D.32

34.某工厂有 100 名工人报名参加了 4 项专业技能课程中的一项或多项，已知 A 课程与 B 课程不能同时报名。如果按照报名参加的课程对工人进行分组，将报名参加的课程完全一样的工人分到同一组中，则人数最多的组最少有多少人?

A.7

B.8

C.9

D.10

35.一个圆形的草地中央有一个与之同心的圆形花坛，在花坛圆周和草地圆周上各有 3 个不同的点，安放了洒水的喷头，现用直管将这些喷头连上，要求任意两个喷头都能被一根水管连通，问最少需要几根水管?(一根水管上可以连接多个喷头)

A.5

B.8

C.20

D.30

36.工厂需要加工一批零件，甲单独工作需要 96 个小时宪成，乙需要 90 个小时，丙需要 80 个小时。现在按照第一天甲乙合作，第二天甲丙合作，第三天乙丙合作的顺序轮班工作，每天工作 8 小时。当全部零件完成时，甲工作了多少小时?

A.16

B. C.32

D.

37.一家四口人的年龄之和为 149 岁，其中外公年龄、母亲年龄以及两人的年龄之和都是平方数，而父亲 7 年前的年龄正好是孩子年龄的 6 倍。问外公年龄上一次是孩子年龄的整数倍是在几年前?

A.2

B.4

C.6

D.8

38.一间房屋的长、宽、高分别是 6 米、4 米和 3 米。施工队员在房屋内表面上画一条封闭的线，其所画的线正好在一个平面上且该平面正好将房屋的空间分割为两个形状大小完全相同的部分。问其所画的线可能的最长距离和最短距离之间的差是多少米?

A.6

B.

C.8

D.

一、根据以下资料，回答 106～110 题。

2013 年 3 月末，金融机构人民币各项贷款余额 65. 76 万亿元，同比增长

14. 9%，增速比上午同期低 0.8 个百分点。

2013 年 3 月末，主要金融机构及小型农村金融机构、外资银行人民币小微企业贷款余额 11. 78 万亿元，同比增长 13. 5%，比全部企业贷款余额增速高 1.2 个百分点。

2013 年 3 月末，主要金融机构本外币工业中长期贷款余额 6. 46 万亿元，同比增长 3. 2%。其中，轻工业中长期贷款余额 6824 亿元，同比增长 7.6%;重工业中长期贷款余额 5. 77 万亿元，同比增长 2.7%。服务业中长期贷款余额 16. 55 万亿元，同比增长 8.9%。

2013 年 3 月末，主要金融机构及小型农村金融机构、村镇银行、财务公司本外币农村贷款余额 15. 24 万亿元，同比增长 18. 4%;农户贷款余额 3.86 万亿元，同比增长 16.9%;农业贷款余额 2. 87 万亿元，同比增长 12. 3%。

2013 年 3 月末，主要金融机构及小型农村金黜机构、外资银行人民币房地产贷款余额 12. 98 万亿元，同比增长 16. 4%。地产开发贷款余额 1.04 万亿元，同比增长 21. 4%。房产开发贷款余额 3.2 万亿元，同比增长 12.3%。个人购房贷款余额 8. 57 万亿元，同比增长 17. 4%。保障性住房开发贷款余额 6140 亿元，同比增长 42. 4%。

39.2013 年 3 月末，金融机构人民币各项贷款余额约是 2011 年同期的多少倍?

A.1.1

B.1.2

C.1.3

D.1.4

40.2013 年 3 月末，轻工业中长期贷款余额占工业中长期贷款余额总体的比重与上年相比：

A.约上升 0.4 个百分点

B.约上升 4 个百分点

C.约下降 0.4 个百分点

D.约下降 4 个百分点

41.2013 年 3 月末，各项贷款余额从高到低排序正确的是：

A.农户贷款余额 地产开发贷款余额 农业贷款余额

B.房产开发贷款余额 地产开发贷款余额 轻工业中长期贷款余额

C.服务业中长期贷款余额 农户贷款余额 重工业中长期贷款余额

D.重工业中长期贷款余额 轻工业中长期贷款余额 房产开发贷款余额

42. 2013 年 3 月末，房地产开发贷款余额同比增速约为：

A. 12. 3%

B.14. 4%

C. 19. 3%

D. 21. 4%

43.关于 2013 年 3 月末贷款余额情况，能够从上述资料中推出的是：

A.全部企业贷款余额同比增长了 14. 7%

B.农村贷款余额比上年同期增长了 3 万多亿元

C.个人购房贷款余额同比增速快于保障性住房开发贷款余额

D.服务业中长期贷款余额同比增量超过工业中长期贷款余额的 3 倍

本部分出自 2013 河北公务员

44.虽然处于不同的地域，属于不同的民族，拥有不同的风貌，但人们对主食样貌、口感的追求，处理和加工生食的智慧，以及对主食的深厚感情是同样的。从远古时代赖以充饥的自然谷物到如今人们餐桌上丰盛的、让人垂涎欲滴的美食，一个异彩纷呈、变化多端的主食世界呈现在你面前，这段话的主题是： A.主食与地域性 B.主食与民族性 C.主食与多样性 D.主食与时代性

45.片面强调"知识改变命运"的价值取向，使得理想、信念教育难以入脑入心。大学内外把大学歪曲成名利场，这种认识对高等教育造成了严重的误解和挤压。对此，高校要重建大学精神，整顿学风、校风。更重要的是从小学、中学就要突破应试教育的偏向，培养有正确追求、人格健全的新人。最符合这段话主旨的一项是：

A.为了爹娘，为了自己，拼了 B.目标清华当仁不让，理想北大美梦成真 C.教育改变命运，草根子弟翻身 D.得天下英才而育之，为中华崛起而读书

46.快乐不应该是单一的、短暂的、完全依赖外部条件的，而应该是丰富的、持久的、能够缩自己创造的，否则结果仍是不快乐。"可持续的发展"用在这里正合适。青春终究会消逝.如果只是及时行乐，毫不为今后考虑，倒真是"老大徒伤悲"了。对上述观点概括比较正确的一项是： A.应该创造丰富持久的快乐 B 自己创造的快乐是可持续的 C.快乐应该是及时行乐 D.青春会消逝，快乐恒久远

47.每个年轻人都要经历社会化过程。正道直行固然有一种简约之美，但在参差多态的社会里，仅有这一招是远远不够的。灵动如蛇固然是聪明而富有效率的，但如果没有内心的方圆和规矩，纯粹的机会主义者行而不远。因而，社会这位无处不在的严师总是教化人们，要在坚持原则和事急从权之间找到一个平衡点，在无伤大雅和誓不低头之间找准分寸感。最能体现这段话主旨的是： A.歧路纷纷，直道而行 B.处世之道的选择 C.过于锋芒毕露不利于年轻人的成长 D.参差多态方为世界之美

48.这是中国式的隐忍，中国人像野草一样，即使遭遇地火焚烧的大灾难，他们仍然熬得住，挺得牢，来年春天，又会满山遍野绽放新绿。一个人可以有许多品德，但基本的品德，我认为是"熬"这个字。一个人懂得了"熬"，就说明他有信念，他有坚持，他有原则，咬紧牙关能熬下来，他就是一个个性英雄，虽败犹荣。这段文字意在强调：A.中国人的忍耐和坚强 B.中国人的信念和原则 C.中国人能够战胜任何灾难 D.中国人的英雄气概

49.王羲之书法所表现出的那种姿韵萧散、超然于物外的雅逸之风，一直是后代书法家极力追摹的理想境界。王羲之的书法从容自得、真率烂漫，没有一点尘埃气的风流神韵，散发着当时的时代趣味，展示了当时士人向外发现了自然、向内发现了自我的自信和超逸，成为引领这一书风的代表。最能概括王羲之书法风格的是： A.傲岸磅礴，潇洒出神 B.肉不没骨，筋不外透

C.清华雅淡，晋人尚韵 D.丰富肥厚中藏道劲之趣

50.本文针对直接法和二步法合成聚乳酸的共性，从单体纯度、催化剂选择到共沸脱水、微波辅助、超临界流体介质，以及到固相聚合、反应挤出、扩链等各个方面，对近年来聚乳酸合成研究的新进展进行了综述，指出各种新方法、新技术的复合应用是提高聚乳酸分子量、降低其成本的关键。最能概括这段话主题的是： A.聚乳酸的共性及合成关键 B.聚乳酸的共性与降低成本的新技术 C.聚乳酸超临界流体介质的研究 D.聚乳酸介成研究中复合应用的新进展

51.世界汽车之都"底特律的日趋没落让人们看到，一座城市的产业结构如果过于单一，抗击外部风险的能力就会很差。对于产业结构单一城市来说，一旦支柱产业或支柱企业出现衰退，整个城市的经济就容易陷入闲境，从而影响城市的持续发展。例如一些资源型城市，依靠自然资源的开采和相关产业得到发展，但随着资源的枯竭，就会陷入衰退。最能概括这段文字的是： A.底特律的产业结构过于单一 B.底特委属于资源型城市 C.底特律没落的警示意义 D.底特律的没落不是个案

52.碳汇造林正逐渐成为北方某市市民履行义务植树责任的形式之一。在经过几十年的营造和平原大造林后，该市适宜大规模造林的地方越来越少，由于路途遥远、交通问题、活动统筹困难等原因，组织大型植树活动也越来越困难.而人人都能参加的碳汇造林从根本上解决了这个问题。相关细则规定，个人购买碳汇达到 60 元的，折算为 3 株植树义务。购买碳汇的资金将由专业人员实施碳汇造林、营林，协助单位和个人履行义务造林和应对气候变化的社会责任。对这段话的理解正确的是： A.该市不再适宜大规模造林，以后将不再组织大型植树活动 B.关心环境和气候变化的该市市民可以成为"买碳人" C.碳汇造林辅助解决了该市的交通问题，有利于市民的身心健康 D.人人都要参加碳汇造林，这是个人要履行的造林义务

53.一份哈佛商学院的报告表明，公司管理和薪资的变化使美国公司管理人员采取一种关注股份和短期业绩的管理方式。当一家公司聚焦短期利润和股价，管理层可能会创新，但这些创新都与提高效率和降低成本有关，相反，能够带来附加值的创新，特别是具有变革意义的创新，则很可能被认为风险过大、代价过高而得不到投资。公司将持续被节省成本的创新所吸引，即使这种方式会使公司走上全球竞争力不断减弱直到灭亡的道路。最适合这段

文字的标题是：

A.短期利润与具有变革意义的创新 B.哈佛商学院与美国公司的管理理念 C.利润压力使公司管理方式误入歧途 D.管理层的短视使美国公司缺乏创新动力

一、数字推理。每道试题给出一个数列。请你依照数列的排列规律从四个选项中选出最合理的一项。 请开始答题：

54.1，3，6，9，9，（ ） A.0 B.6 C.9 D.18

55.1，7/8，11/16，1/2，11/32，（ ） A.29/128 B.27/64 C.15/32 D.7/32

56.1，5，9，（ ），17，21 A.12 B.13 C.14 D.15

57.1，10，37，82，145，（ ） A.170 B.197 C.224 D.226

58.-1，1，7，25，79，（ ） A.121 B.241 C.243 D.254

59.

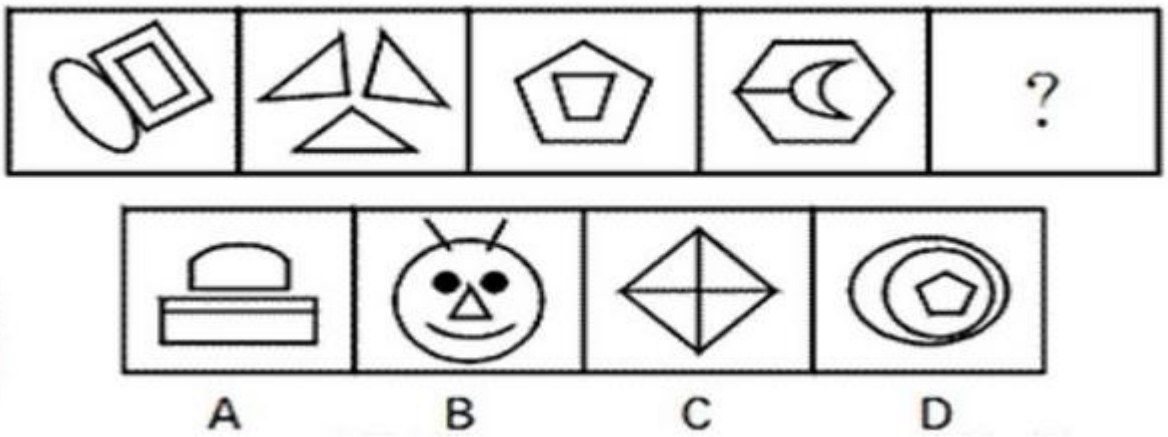

从所给的四个选项中，选抒最合适的一个填入问号处，使之符合已呈现的规律性

57.从所给的四个选项中，选抒最合适的一个填入问号处，使之符合已呈现的规律性 A

60.C

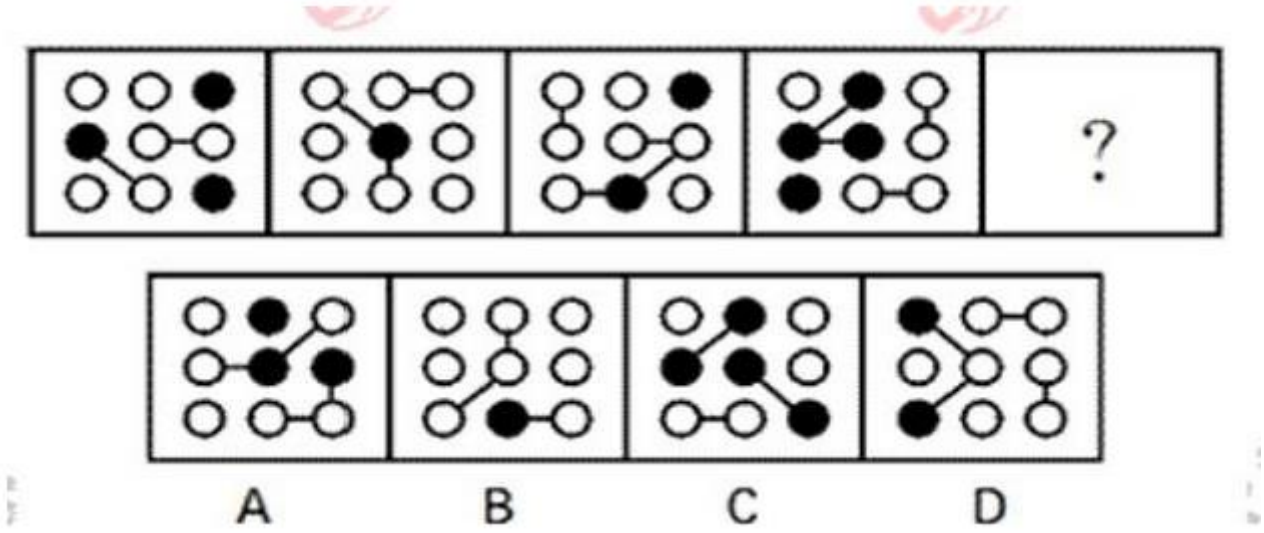

材料分析：

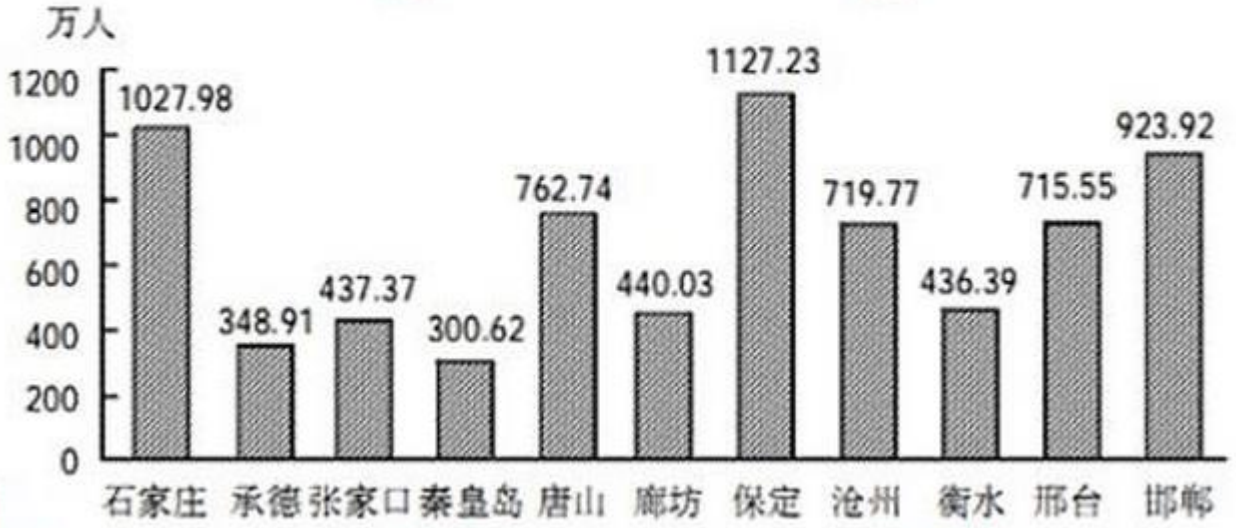

一、根据下面提供的信息完成 86-90 题。

2011 年河北省各市人口分布图

2011 年河北省各市文化、卫生情况统计表

城市	公共图书馆（个）	公共图书馆图书藏量（千册）	医院和卫生院（个）	医院和卫生院床位数（张）	医生数（人）	注册护士数（人）
石家庄	8	3522	93	18640	12550	11079
承德	3	315	32	4470	2266	2254
张家口	2	754	40	5860	2817	2568
秦皇岛	2	605	55	6014	3642	3169
唐山	5	1235	144	17550	9309	10057
廊坊	2	1358	45	3813	2567	1953
保定	1	750	41	10385	4731	5131
沧州	1	270	14	5974	3281	3374
衡水	1	133	35	3575	2483	1623
邢台	1	365	52	6537	3387	3215
邯郸	4	615	92	12395	5759	5502

61.2011 年，石家庄平均每人拥有公共图书馆图书多少册？ A.0.3426 B.3.426 C.34.26 D.342.6

62.2011 年，河北省各市的公共图书馆、注册护士、医院和卫生院数量均排在前五位的市有几个？

A.1 B.2 C.3 D.4

63.2011 年，公共图书馆平均图书藏量大于 50 万册的城市有几个？ A.1 B.2 C.9 D.11

64.2011 年，每千人口医院和卫生院床位数最高的市是：A.石家庄市 B.秦皇岛市 C.张家口市 D.唐山市
65.2011 年.河北省平均每个医院和卫生院医生数量约为： A.64 人 B.77 人 C.82 人 D.148 人

66.有甲、乙、丙、丁四人，如果甲炒股，那么乙、丙、丁也都炒股。如果上述断定为真，那么以下哪项一定也为真。
A. 如果甲没有炒股，那么乙、丙、丁也没有炒股
B. 如果甲没有炒股，那么乙、丙、丁中至少有一人没有炒股
C. 如果乙、丙、丁都炒股，那么甲也炒股
D. 如果丁没有炒股，那么乙至少有一人没有炒股
67.曹操又称魏武王，河南安阳西高穴大墓中出土了刻有"魏武王格虎大戟"的石碑以及刻有"魏武王常用魏项石"的石枕等随葬品。所以西高穴大墓就是曹操墓。如果下列哪项为真，最能加强上述推断。
A. 随葬品是证明墓穴墓主身份的重要证据
B. 如果在墓穴中没有发现刻有"魏武王"之类字样的随葬品，就不能证明该墓穴是曹操墓
C. 只有在墓穴中发现刻有"魏武王"之类的字样的随葬品，才能证明该墓穴是曹操墓
D. 只要在墓穴中发现刻有"魏武王"之类字样的随葬品，那么该墓穴就是曹操墓
68 某工厂的生产线会排放废弃物导致大气污染，为了迫使该工厂改变生产流程，减少污染，当地居民决定对该厂销量最大的产品——荧光灯进行联合抵制。因为居民们认为对销售量最大的产品进行抵制能够最大程度地降低该厂的利润。
以下哪项如果为真，最能质疑上述推论？
A. 联合抵制行动仅考虑产品的销售量，无法推断其相应的利润
B. 联合抵制行动没有考虑该工厂改变生产流程的可能途径等信息
C. 联合抵制行动没有涉及可以使得该工厂改变生产流程的其他方法
D. 居民通过联合抵制的方式，想要达到目的需要花费很长时间
69.近年来，学术不端甚至腐败现象愈演愈烈。有些人剽窃他人研究成果，有些人编造实验数据，有些人私自拿患者做实验，不仅丧失了学者的底线，甚至是连最起码做人底线都没有了，身为学者的李教授对此感到非常痛心，他认为学术腐败已经到了非惩治不可的地步，但是同样身为学者的妻子说："我不同意你的观点，我们学院的张教授治学严谨，他从来没有学术不端的行为
以下哪项最能反驳李教授妻子的观点
A. 惩治学术腐败光靠榜样的力量是不够的，更需要法律的约束
B. 张教授也可能存在学术不端行为，只是没有被发现而已
C. 作为一名公共知识分子，张教授要注意自己在公众面前的正面形象
D. 张教授的情况属于个别案例，并不能反驳带有普遍性的某种规律
70.雪豹属于世界级濒危物种，国家一级保护动物，已被入动物保护白皮书，它常栖息于 2500-5000 米人迹罕至的高原地带，但近年来，雪豹与人类邂逅的故事屡间报端，很多人觉得这无疑是雪豹种群上升的有力证据。
以下哪项如果为真，最能反驳上述观点？
A. 一些国家设立了保护区来保护雪豹
B. 雪豹的生存环境不断恶化，开始进入人类的生活区觅食
C. 有些雪豹白天也会出来活动
D. 人类比以前更加关注雪豹的活动
71.目前，我国新能源汽车推广的战略方向是在公共交通领域进行示范应用，截至 2012 年 12 月，全国约有 27800 多辆新能源汽车，其中 80%是公交车，但是汽车生产商认为，新能源汽车在全社会的推广还是比较艰难，短期内难以大规模普及。
以下哪项如果为真，不能支持厂商的观点？
A. 另外 20%的新能源汽车大部分是机关单位公务用车

B. 新能源汽车的维修网点等配套设施而不完善
C. 新能源汽车的性能与普通汽车无异
D. 目前公众的节能环保意识还不强
72.某国今年来放松了对销售民用枪支的管制，枪击案发生快速上升。据统计，大多数枪击案与合法购置的民用枪支被滥用有关，所以有人提出为减少该国的枪击案发生率，政府应该加强销售民用枪支的限制。
下列哪项最能支持上述论述？
A. 该国走私枪支的数量远远大于合法购置的枪支
B. 目前对枪击案罪犯的严厉惩罚没有足够的威慑力
C. 大多数在该国销售的民用枪支的杀伤力并不大
D. 严格限制销售民用枪支能得到国民的支持
73.某慈善基金会收到一名没有署名的捐款，经多方调查得知，是林川、吴飞、郑傅、郭博四人中一人中捐的，但问他们时，林川说："我没捐"，郑傅说："是吴飞捐的"，吴飞说："是郭博捐的"，郭博说："不是我捐的"
如果四人中只有一人说了真话，则下列哪项为真？
A. 林川说真话，是吴飞捐的
B. 林川说假话，是林川捐的
C. 吴飞说真话，是郭博捐的
D. 郑傅说假话，是郑傅捐的
74.科学家研制出一种新型纳米涂层材料，能够促使任何液从物体表面反弹出去。例如，油类、酒、有机碱和溶剂等表面张力很低的液体洒到用这种材料制作的衣物上时，会立刻被反弹，不会弄脏衣物。因此，有商业人士预测，这种材料如果大量用于生产服装，洗涤剂的销量将大幅下降。
以下哪项如果为真，不能质疑该商业人士的预测？
A. 消费者使用洗涤剂往往还因为洗涤剂具有消毒的功效
B. 这种涂层材料将影响服装穿着舒适度，从而影响服装的销量
C. 该研究成果商业化还需要相当长的一段时间
D. 人们习惯于根据穿着时间来洗衣服，无论衣服是否已经被弄脏
75.某校报受学生会委托，在全校师生中进行抽样调查，推选最受欢迎的学生会干部，结果姚俊得到65%以上的支持，得票最多，据此学生会认为最受欢迎的学生会干部是姚俊。
以下哪项如果为真，最能削弱学生会的结论
A. 这次调查大部分来自于姚俊所在的院系
B. 多数被调查者并不关注学生会成员及其工作
C. 该校师生中有部分人没有在调查中发表自己的意见
D. 这次调查问卷在设计上把姚俊放在了调查首位。

金融部分

1.针对我国商业银行的主要对象是企业，业务内容是批发业务的结构这一现象，许多商业银行都提出（ 。

2.中央银行从市场上买人证券，会导致(D)。 A.汇率水平的提高 B.物价水平上涨 C.证券发行量的下降 D.货币供应量的增加

3.针对我国商业银行的主要业务对象是企业，业务内容是批发业务的结构这一现象，许多商业银行都提出(C)。 A.向农村市场发展的战略 B.向海外市场发展的战略 c.向零售方向发展的经营战略 D.向多元化业务方向发展的经营战略

4 金边债券是：国债

5.以下关于风险管理流程的说法，不正确的是(C)。 A.风险识别包括感知风险和分析风险两个环节 B.风险监测既需要监测可量化的关键风险指标的变化和发展趋势，也需要监测不可量化的风险因素的变化和发展趋势 C.风险管理部门向各部门提供的风险监测报告应是相同的 D.在日常风险管理操作中，具体的风险管理、控制措施应采取从基层业务单位到业务领域风险管理委员会，最终到达高级管理层的三级管理方式

6.下列不属于中国人民银行采用的利率工具的是(C)。 A.调整中央银行基准利率 B.制定金融机构存贷款利率的浮动范围 C.负责金融业的统计、调查、分析和预测 D.制定相关政策对各类利率结构和档次进行调

7.储户向银行提供填写完毕的存款凭条，这属于合同签订过程中的(B)。 A.要约邀请 B.要约 C.承诺 D.诺成

8.中国反洗钱监测分析中心的职责不包括(B)o A.按照规定向中国人民银行报告分析结果 B.制定金融机构反洗钱规章 c.接收并分析人民币、外币大额交易和可疑交易报告 D.要求金融机构及时补正人民币、外币大额交易和可疑交易报

9.刘某欲将儿子从美国汇来的美元汇票直接存入银行，请问银行应当将刘某的美元汇票存入其(A)。 A.现汇账户 B.现钞账户 C.人民币账户 D.可兑换货币账户

10、下列不属于流动资产的是(B)。 A.存放联行款项 B.逾期贷款 C.买人返售证券 D.短期贷款

11 根据《刑法》第一百七十六条规定，犯非法吸收公众存款罪的，处(C)。 A.3 年以下有期徒刑或拘役，并处 1 万元以上 10 万元以下罚金 B.3 年以上 10 年以下有期徒刑，并处 2 万元以上 20 万元以下罚金 C.3 年以下有期徒刑或拘役，并处 2 万元以上 20 万元以下罚金 D.3 年以上 10 年以下有期徒刑，并处 5 万元以上 50 万元以下罚金

12.根据《反洗钱法》的规定，金融机构必须妥善保护客户开户资料及交易信息(C)以上。A.l 年 B.2 年 C.5 年 D.10 年

13..根据企业的组合形式划分，最重要的企业法人形式为(D)。 A.单一企业法人 B.联营企业法人 C.复合企业法人 D.公司法人

14 银行购买了某公司四亿元的应收账款，这属于(A)。 A.保理业务 B.负债业务 C.代理业务 D，贷款业务

15.房贷 50 万，30 年还，等额本息按月付款，月利率 1%。5137？

16.按来源分，不属于个人住房贷款的是：个人商用贷款

17、我国银行业对外开放是：2006 年

18.信用证项下附有商业收据的是：跟单信用证

2.10 2014 广东农村信用社（阳江地区）笔经，回馈论坛

本文原发于应届生 BBS，发布时间：2014 年 5 月 26 日
地址：http://bbs.yingjiesheng.com/thread-1863838-1-1.html

本人是 2014 届应届毕业生，考上家乡农信社，现在改制成农商行了。相信现在找论坛看到我这篇帖子的人大多都是 2015 届的学弟学妹了，农信社的笔试复习的确要有套路，不像一般的四大银行考试题型，当时我也像你们一样，在论坛里搜各种笔经，广东农信社的笔试不是全省统一卷子的，各地级市自己组织时间，卷子也不是一样的题目，可能阳江人比较低调，论坛里很少有阳江的笔经。当时下决心考过笔试一定上来写笔经福泽后辈，呵呵，三月份笔试到现在已经过去两个月了，才闲下来写。

说一下阳江的笔试情况，首先在 12 月底全省农信社在广东金融学院会有一场专场收简历，其实也可以在自己报考地方的农信社人力资源部报名。不是所有报名考生都可以参加笔试，会有筛选，筛选标准主要是生源地，专业。接着将近两个月后才安排笔试，一般都是过完春节后，春节前考的可能性不大，因为年底银行很多事要忙，所以！这两个月是你闭关复习的重要关头，很重要！如果你把农信社作为进银行的最后一根救命稻草的话，请你认真做题！做什么题后面会说。

考试题型就是公务员题型，没有常识题，加了金融常识。卷子是在省农信社题库里抽的，地方不会自己出题，还有一个，省农信社题库你是找不到的，所以乖乖自己买全国各地近三年的公务员

考题来做，你肯定觉得说全国题那么多怎么做得完，这里我推荐用华图的考前必做 1000 题系列复习书，我就是用的这个，买了《言语理解与表达必做 1000 题》，《判断推理考前必做 1000 题》，《资料分析考前必做 1000 题》，《数量关系考前必做 1000 题》，用一个月的时间做完了，之后快到春节了，你可以放松自己去玩，不然天天做题人会崩溃的，最后，也是最关键的！到笔试前一周，把你做过的题看熟，至少答案要记住！我就是看过之前的笔经说会有原题，把答案记住了，卷子出现了 30 道原题，最终以前几名的成绩入围面试。

要说的就这么多了，望能给后来者帮助。

2.11 2014 汕头农商行回忆题

本文原发于应届生 BBS，发布时间：2014 年 3 月 29 日
地址：http://bbs.yingjiesheng.com/thread-1848936-1-1.html

大家都来补充下呀 别沉帖子

2014, 汕头

2014 汕头农商行笔试回忆题.doc

622.5 KB, 下载次数: 151

2014 汕头农信真题（缺金融和 5 道阅读 4 道推理 1 道图形）.doc

2014 汕头农信真题（缺金融和 5 道阅读 5 道推理 1 道图形）.doc

708.5 KB, 下载次数: 125

2.12 笔试题型

本文原发于应届生 BBS，发布时间：2014 年 3 月 9 日
地址：http://bbs.yingjiesheng.com/thread-1839841-1-1.html

1~5 数字推理
6~20 数学计算题
21~25 病句
26~30 成语运用是否恰当
31~65 阅读理解，逻辑推理（具体的忘记了）
66~70 图形推理
71~90 金融题（比较简单，论坛的资料里面有）
91~100 资料分析

2.13 揭阳农商行笔试金融题

本文原发于应届生 BBS，发布时间：2014 年 2 月 23 日
地址：http://bbs.yingjiesheng.com/thread-1835244-1-1.html

1.公安机关因查处经济违法犯罪案件，需要向银行查询企业的存款资料时，应当出具（c）公安局签发的"协助查询存款通知书".
A.省级（含）以上
B.市级（含）以上
C.县级（含）以上
D.镇级（含）以上
2.商业银行冻结单位存款的期限不超过（d）
A.1 周 B.2 周 C.1 个月 D.6 个月
3.关于冻结单位存款的利息计算，说法正确的是（d）。
A.被冻结的款项，在冻结期均不计算利息
B.被冻结的款项，在冻结期均应计算利息
C.如果冻结单位存款发生失误，被冻结款项从解冻时开始计算利息
D.被冻结款项，不属于赃款的，冻结期应计付利息
4、张某使用信用卡过程中，超过规定的限额进行透支达 10 万元，发卡银行再三催讨欠款，张某故意不予理会。经银行核查，张某完全没有偿还能力，张某的行为（ c）。
A. 是合法的，因为张某使用的是自己的信用卡，而信用卡本身就具有透支功能
B. 是合法的，因为张某没有伪造、使用作废的或冒用他人的信用卡
C. 是不合法的，因为张某恶意透支了信用卡
D. 是不合法的，因为张某冒用了他人的信用卡
5、根据《公司法》，下列关于公司资本制度的说法中，正确的是（ c）。
A. 《公司法》允许公司资本分批缴纳
B. 股票发行价格不得高于票面金额

C．非货币出资不得高估作价
D．公司资本不得任意变 6.下列关于流动资金贷款的说法中错误的是(C)
A 流动资金贷款是为满足客户在生产经营过程中临时性、季节性的资金需求，保证生产经营活动的正常进行而发放的贷款,或银行向借款人发放的用于满足生产经营过程中长期平均占用的流动资金需求的贷款。
B.流动资金贷款按期限可分为临时流动资金贷款、短期流动资金贷款和中期流动资金贷款
C.临时流动资金贷款：期限在 6 个月（含）以内，主要用于企业一次性进货的临时性资金需要和弥补其他支付性资金不足。
D.中期流动资金贷款：期限 1 年至 3 年（不含 1 年，含 3 年），主要用于企业正常生产经营中经常占用资金需要。
7.不属于间接融资工具的是(b)。
A.银行债券 B.企业债券 C.可转让大额存单 D.人寿保险单
8.监管中的附属资本不包括(a)。
A.少数股权 B.一般准备 C.优先股 D.混合资本证券
9.在商业银行内部控制的要素中，下列不属于内部控制措施的是(b)。
A.会计系统控制 B.人力资源管理控制 C.授权审批控制 D.绩效考评控制
10.下列关于票据权利的叙述中错误的是（c）
A.票据权利包括付款请求权和追索权
B.为防止追索权的丧失采取作出拒绝证书的方式
C.追索权是第一顺序权
D.从票据取得的主观状态看，分为善意取得和恶意取得
11、全国统一的银行间外汇市场的建立是在（B）
A.1993 B.1994 C.1995 D.1996
12.认定存单关系效力的形式要件不包括（ B）。
A．存单的样式的真实性
B．存单持有向金融机构交付存单所记载事项的真实性
C．存单的版面的真实性
D．存单的签章的真实性
13.下列关于票据行为的表述，正确的是(c)。
A．承兑只适用于汇票和本票
B．背书只能在汇票上进行
C．汇票的出票人可以为银行
D．保证可以适用于支票
14.近年来，城市商业银行发展呈现的趋势不包括（b）
A.引进战略投资者
B.上市
C.联合从组
D.跨区域经营

15. 下列农村金融机构中，属于 2007 年批准新设立的机构是（b）。

A．农村商业银行

B．农村资金互助社

C．农村信用社

D．农村合作银行

2.14 清远农商银行笔试试题

本文原发于应届生 BBS，发布时间：2014 年 2 月 23 日
地址：http://bbs.yingjiesheng.com/thread-1835348-1-1.html

今年的试题听说比上一年的试题难 N 多，希望如果下一年准备要考的童鞋们要好好准备啊，不然只会白费心机而已。
好像每一年的笔试都会在 2 月份举行的，这次是我第二次去银行的笔试，成绩还没有出来，心里很是忐忑的~
好吧，还是说说今年的试题吧，攒攒 RP 吧。这次是跟 2014 年揭阳农商银行的试题一样的，我在百度复制了一下（不过只有 68 题）来看看吧！！

2014 年揭阳农村信用社笔试真题共享（2 月 22 日）
1.0,0,2,12,（b）。 A. 8B. 36C. 12D. 32
2.2,11,32,（c）。 A. 56B. 42C. 71D. 134
3.1/2，5/7，11/16，(c)
A.11/21 B.17/33 C.19/29 D.26/37
4.0.2,4.04,20.008,（c）。
A. 48.0032B. 40.0032C. 54.0016D. 61.0214
5.4.5,8,10.5,（d）。 A. 11B. 14C. 14.5D. 16.5

6.《参考消息》、《青年参考》全年订价分别为 292 元、156 元。全室人员都订阅这两种报纸中的一种，用去 2084 元，如果他们换订另一品种，需用 1948 元。该室有多少人？（ ） A.7 B.9 C.11 D.15
7.甲、乙两件商品的成本共 400 元，分别以 25%、40%的利润定价，然后分别以定价的 9 折、8.5 折售出，共获得 65.6 元的利润。乙的售价是多少元？（ ） A.216.8 B.285.6 C.294.6 D.272.8
8.某企业实行计件工资报酬，加工一件合格的得 5 元；不合格的不计报酬且每件扣除 15 元。某员工第一个月加工 800 件，合格率为 97%；第二个月加工 1000 件，合格率为 98%，该员工第二个月报酬比第一个月多多少元？（ ） A.980 B.1020 C.1080 D.1100
9.4 辆车运送货物，每辆车可运 16 次；7 辆车运送，每辆车只能运 10 次。设增加的车辆数与运送减少的次数成正比，且每车次运送货物相等，运送货物总量最多是多少车次？（ ） A.72 B.74 C.64 D.68
10.某公司有三个部门，第一个部门的人数是其他两个部门人数的三分之一，第二个部门的人数是其他两个部门人数的五分之一，第三个部门有 35 人。则第一个部门与第二个部门人数相差多少？（ ） A.4 B.5 C.6 D.8
11 在一次亚丁湾护航行动中，由"北斗"定位系统测得护航舰队与海盗船在同一经度上，其纬度分别在北纬 11°46′和北纬 26°46′。地球半径为 R 千米，护航舰队与海盗船相距多少千米？（ ） A。tr/12
12.募捐晚会售出 300 元、400 元、500 元的门票共 2200 张，门票收入 84 万元，其中 400 元和 500 元的门票张数相等。300 元的门票售出多少张？（ ） A.800 B.850 C.950 D.1000
13.生产一件 A 产品日耗原料甲 4 千克、乙 2 升，可获得 1000 元利润，生产一件 B 产品消耗原料甲 3 千克、乙 5 升，可获得 1300 元利润。现有原料甲 40 千克、乙 38 升，通过生产这两种产品，可获得的最大利润为多少元？（ ） A.15000 B.14500 C.13500 D.12500

14.赵、钱、孙 3 人共同完成经费为 50400 元的工程，赵、钱合作 8 天完成工程的 40%，钱、孙合作 2 天完成工程的 20%，3 人合作 3 天完成剩余工程，根据完成工作量分配经费，3 人的经费由高到低的排序是（　　）。 A.孙、赵、钱 B.钱、赵、孙 C.赵、孙、钱 D.孙、钱、赵

15.火车通过 560 米长的隧道用 20 秒，如果速度增加 20%，通过 1200 米的隧道用 30 秒。火车的长度是多少米？（　　） A.220 B.240 C.250 D.260

16.某次招标规定，与每个报价数之差的平方和最小的价格为"预中标价"，接近"预中标价"报价的为预中标单位。6 家单位投标，报价分别是 37 万元、62 万元、61 万元、47 万元、49 万元、56 万元，其中"预中标价"是多少万元？（　　） A.51 B.51.5 C.52 D.52.5

17.一件产品要经过三道工序，每道工序的合格率分别为 99.98%，99.95%，99.93%。该产品的合格率是多少？（　　） A.99.23% B.99.86% C.99.56% D.99.94%

18.公司上半年销售收入占全年销售收入的 50%还多 40 万元，下半年销售收入占全年销售收入的 25%还多 120 万元，公司全年销售收入是多少万元？（　　）

A.560 B.600 C.640 D.680

19.身高不等的 5 人站成一排照相，要求身高最高的人排在中间，按身高向两侧递减，共有多少种排法？（　　） A.4 B.6 C.12 D.24

20.2010 年末，某公司高收入员工（占 20%）收入是一般员工（占 80%）的 6 倍。未来 5 年实现员工总收入增加 1 倍，同时缩小收入差距，当一般员工收入增加 1.5 倍时，则高收入员工收入是一般员工的多少倍？（　　） A.5 B.4.5 C.4 D.3 言语理解

21.文字是文化的一种　　，它的产生　　着社会文化有了划时代的进步。汉字是跟中国人重实际、多想象、包容万物的那种使用理性　　和物我一体的精神密切相关的。　填入划横线部分最恰当的一项是（　）。 A.载体　标志　思维　　B.积淀　象征　思想　C.标志　证明　精神　　D.符号　说明　观念

22.　家长自己艰苦朴素、尊老爱幼、和睦邻里、乐于助人、　　会使孩子耳濡目染，久而久之便留下深刻的烙印。这时，稍加言教点拨，就能收到事半功倍的效果。　、
如果家长自己言行不一、碌碌无为、不孝敬长辈、见利忘义，　　难以使自己的言教有说服力，　　会为孩子树立坏的"榜样"。　填入划横线部分最恰当的一项是（　）。

A.只有　才　相反　因为　所以　B.只要　就　同时　既　又　C.既然　就　可见　不仅　还　D.如果　就　反之　不但　而且

23.书法艺术在总体上是一种　　美，它与人品的关系，曲折错综。许多性格柔弱的文人却有一副　　的笔墨，而沙场猛将的字迹倒未必有　　之气。
填入划横线部分最恰当的一项是（　）。 A.形象　奇崛　暴戾　B.形象　雄健　杀伐　C.形式　雄健　暴戾　D.形式　奇崛　杀伐

24.大山因为有脊梁，所以挺拔俊美；人因为有脊梁，所以　　；新闻因为有了脊梁，才能出淤泥而不染，才能　　、稳如泰山。
填入划横线部分最恰当的一项是（　）。
A.英姿飒爽　铁面无私　　B.精神抖擞　克己奉公　C.威风凛凛　忠于职守　　D.顶天立地　刚正不阿

25. 下列句子中，没有歧义的一句是( )。 A. 刘勇对小吴说他要做的事情太多了 B. 王强取出了他摄于 2009 年春节两人共游黄山的照片 C. 刘处长与三位科长一起到设在芜湖的考场应考去了 D. 周院长对举报者称监考老师对作弊现象坐视不管表示愤慨

26. 下列句子中，没有语病的一句是( )。
A. 把北山建设成省级森林公园，是当地政府实施可持续发展战略的一项重要工程 B. 发电站每年的发电量，除了供应给杭州使用外，还向上海、南京等地输送 C. 自编自演的课本剧在发展个性、引导学生阅读名著都有一定的

作用 D. 街道希望通过多种渠道，大力开展法制教育，防止青少年不违法犯法

27. 下列句子中，有语病的一句是( )。

A. 近几年的调查数据显示，随着育儿方式和儿童膳食结构等的改变，儿童肥胖症发生率正在逐渐增加

B. 要提高人均资源，不能靠减少人口，而只能依靠科技创新，依靠高效的行政、法治下的市场对资源的合理配置

C. 抑郁症的发生和生物、社会、心理三个方面都有关系，工作紧张、压力增大等社会因素使越来越多的现代人被抑郁困扰

D. 目前我市确有个别学校出现了聚集性的流感样病例，疾控中心对此正在做进一步的病原调查核实，也已联系校方采取了措施 28. 下列各句中，加点的熟语使用恰当的一句是( )。

A. 这家建筑装潢公司拥有一流的专业技术人才，把居室交由该公司装修，保管使你蓬荜生辉

B. 最近几年，俄罗斯杜布纳核研究所可谓是惨淡经营，国家拨给的预算实际上只能到位一半

C. 有些商厦一楼窗户全部焊有粗粗的铸铁护栏，一位消防专家指出，这样的做法是消防法规所令行禁止的

D. 一个单位裁减几个人的确算不了什么，但在现行的体制下，这是牵一发而动全身的事，一不小心，会招来很多的麻烦

29. 下列各句中，没有语病的一句是( )。 A. 这位主持人拥有丰富的生活经验和知识背景，他对时事的积极关注与实践参与，是近年来华语世界中最为著名的知识型媒体人之一

B. 甘肃省还将加快城乡客运一体化进程，加强农村客运站点建设，大力发展城乡公交、农村公交和农村客运，促进农村客运网络与城市公交网络的合理衔接和有效融合

C. 虽然奥运会的电视报道可以堪称最高水平，但是由于电视摄像设备的复杂沉重，多人作战的电视频道小组很难具备摄影记者单兵作战的机动性，对于一些未能覆盖的报道"盲区"，电视也只好依靠静态的图片来解说、描述新闻 D. 新农村电气化建设系统地解决了农村电力设施和农村用电存在的问题，使农村电网更加安全、经济、高效，供电能力和供电质量明显提高，为促进农业生产和农村经济发展打下了坚实基础

30.火星的甲烷标志不断变化，这可能是地下生物圈活动的结果。另外，这些标志的附近地表有大量的硫酸钾盐黄钾铁矾，这是一种在地球温泉里发现的矿盐，尽管像温泉这样的环境不适合生命存在，但科学家在这样的环境里已经发现了生命体。 这段文字强调的是（）

A.火星上可能存在生命体 B.温泉环境可能产生生命体 C.火星上的大气环境变化很大 D.火星的地表元素与地球上很近似 31.寺里有个小和尚，方丈让他每天去寺后两座山外的镇上买日用品，而别的小和尚都是去山前中途平坦又近的市镇，却回来得比他还晚，他们对方丈说："我们说说笑笑，看看风景，就到这个时候了。"小和尚说："我每天在路上都想着早去早回，由于肩上的东西重，我才更小心走，所以反而走得稳走得快。我已养成了习惯，心里只有目标，没有道路了。"方丈闻言大笑说："道路平坦了，心反而不在目标上了。只有在坎坷的路上行走，才能磨练一个人的心志啊！"这小和尚就是日后声名远扬的玄奘法师。 最适合做这段文字标题的是（ ）。

A.路曲心直 B.付出才能收获 C.佛心源自坎坷路 D.劣势也是优势

32.对于在线阅读是否会提高人们的阅读效率，伦敦大学花了 5 年时间研究大英图书馆的在线读者，发现读者总是忙于一篇又一篇地浏览，却极少细看访问过的文章。他们打开一篇

文章，通常读上一两页，便"蹦"到别处去了。报告说："很明显，网络阅读让人们读得更多，却读得更浅。人们上网正是为了回避传统意义上的阅读。" 这段文字意在说明（ ）。

A.网络使我们步入了信息社会，但也会造成信息泛滥 B.传统阅读比网络阅读更有韵味和深度，我们不应回避 C.网络容易分散人们的注意力，会影响网络阅读效率 D.网络阅读使人读得更浅，并不能真正提高阅读效率

33.我们现在说到"官吏"，一般都笼而统之，一概叫"官吏"。实际上，"官"与"吏"乃是两回事。就其来源来说，"官"是指朝廷命官，是需要经过科举、军功或世袭得来的，而"吏"却是官雇佣的人员，也叫做幕僚。对于现代社会，"官"应该是需要选举的人员，"吏"就是公务员。"官"的来源非常清楚：通过科举考试政府任命——所谓"朝廷命官"是也。

而"吏"的来源却很复杂：很多科举失得的人开始从幕，并形成了固定的群体，最著名的就是绍兴的师爷。 这段文字意在说明（ ）。

A.现在所使用的"官吏"是对"官"、"吏"的误读 B.在古代，"官"与"吏"是两种完全不同的概念 C."官"、"吏"来源不同造成职位高低差距显著

D.古代"官"、"吏"与现代职位的对应

34.网络问政，领导干部之责在于"问"，网民之责在于"正"。何谓"正"？就是要以正确的舆情信息影响领导干部。即使是涉及切身利益的问题。出应出以公心，不夸大，不歪曲，不谩骂。

网络已经越来越成为人们反映意见、建议和诉求的重要渠道，这个渠道应当重用，但不能滥用，否则就会削弱其公信力。

这段文字主要讨论的是（）

A.网络问政中领导和网民之间的相互责任 B.政府应该如何对待网络问政中出现的问题 C.网民在网络问政中的责任 D.如何增强网络问政的公信力

35.我国传统文化宣传孔融让梨，表扬他把最好的给兄弟姐妹，最差的留给自己，这种

教育的特点是强调自觉。古罗马人不是这样。为了解决军队中出现的严重不公平现象，他们没有找一个榜样来教育人，

而是着眼于制度设计。比如两个士兵得到一个面包，按规定其中一个负责切割，另一个人则有权首先挑选。这样，那个切割面包的士兵为了防止自己吃亏，就会非常小心，尽量切得一样大，这样的传统延续发展，就使现代

西方社会比较重视制度设计。 这段文字意在说明（）

A.我国文化与古罗马文化在教育理念上存在巨大分歧 B.好的制度设计比一味的道德说教来得更有效 C.现代西方社会重视制度设计源于其文化传统 D.完善的制度设计有助于最大限度地实现社会公平

推理

42.二胡演奏家胡某，在其晚年的演奏表演中，并没有像其青年时代那样严格遵守曲目的节律，而是融入了其毕生演奏形成的精微而细致的体验。最近，市面上出现了一部她演奏的作品，经其数比倾听鉴别，发现此作品与其早年演奏的一样，严格遵守曲目的节律。因此断定此作品是其早年的作品，更具收藏价值。

上面论断所依据的前提是（）

A.胡某在晚年演奏是，比早年更不愿意打破其一贯坚守的节律

B.随着演奏技巧及领悟作品内涵的功力日渐深厚，胡某越来越意识不到她是在演奏别人的作品

C.在其晚年的演奏中，她是业内唯一有意在演奏中加入个人节律的演奏家，这使得其演奏更多地充满了个人风格

D.胡某在晚年演奏时，没有再以其青年时代那样的方式，演奏过任何一部作品 43.2008 年之前国内新培植的大豆品种平均产油率仍低于原产于某国的大豆，但自 2008 年 3 月至 2010 年 4 月，经过科技人员的精心培植，其平均产油率提高了很多。至今，平均产油率虽没再提高，但与进口某国的大豆产油率平均值差距在缩小。

基于上述论断，下面一定正确的一项是（）

A.从 2010 年 4 月后进口的某国大豆平均产油率逐渐降低 B.新培植的本土大豆平均产油率从 2010 年 4 月后逐渐降低

C.2010 年 4 月后培植的本土大豆平均产油率高于同期进口某国的大豆

D.2008 年之前进口的某国大豆平均产油率高于 2010 年 4 月后进口的

44.刑警王某从某个杀人现场勘察完毕后回到局里。门卫老张问他结果怎么样，王某说知道了杀人犯到过现场。老张知道王刑警在调侃他，因为根本无须王某告诉，他就知道：

如果某人是杀人犯，那么案发地他一定在现场。 据此回答，我们可以推知（）

A.如果张三案发时在现场，那么他就是杀人犯 B.如果李四不是杀人犯，那么案发时他就不在现场 C.如果王五案发时不在现场，那么他就不是杀人犯 D.即使许六不在案发现场，也有可能是杀人犯

45.为保护凤凰山红枫林免受山顶季节性犯风的肆虐而不被刮倒，凤凰山国家风景管理局在山顶上设置了巨大的防风屏障。这些屏障的建立虽然挡住了狂风的侵袭，但就风景的整体性而言，有两个副作用，一是近乎将红枫林圈

围起来了，二是红枫林山顶在狂风季节的"风"景，也因此屏障而大为逊色;另外也使本来就不太大的山顶显得更狭小了。

上述信息最支持的一项论断是（）

A.通过建筑防风屏障来保护红枫林，从长远来看，其作用可能是适得其反的 B.由于季风的猛烈程度不断加深，必须从红枫林周围建立起更多有效的防风屏障 C.为人类留下宝贵的红枫林资源，应该是红枫林风景管理的道要目标 D.防风屏障永远不被风暴破坏，也不需要昂贵的维修和更新

46.某市某繁华街道"十字路口可见度改善工程"竣工使用后，有关它对交通事故预防效果的两份调查报告出台了。

第一份报告的结论是：此项工程改善了此十字路口的通风度，从而大大减少了那里的交通事故的发生。

第二份报告的结论是：此项工程完工后，每周交通事故增加了而不是减少了，因此，此项工程增加了事故发生的几率。

以下对于评价第二份报告的论述最有用的选项是（　　）。 A.工程完工后，在十字路口处值勤的交警员平均值勤时间是多少

B.工程竣工使用后，作为该市最为繁忙的十字路口之一，车流量的改变情况如何 C.邻近城镇在改善危险路段可见度方面采取了什么样的措施 D.工程完工后，该十字路口是否会不便于行人通行

47.已知法学 10 级 3 班有 36 人，假定下列四种说法有二个为真，其余为假： （1）并非法学 10 级 3 班所有同学都去过庐山。 （2）法学 10 级 3 班王芳和李娜都去过庐山。

（3）只有法学 10 级 3 班有人去过庐山，才能说该班长张斐既去过庐山，也去过三清山。 （4）并非法学 10 级 3 班没有同学去过庐山。

依据上述假定及其给定条件，下列判断为真的选项是（　　）。

A.该班至少有三个同学去过庐山 B.王芳没有去过庐山，但是李娜去过 C.张斐和李娜去过庐山 D.王芳、李娜、张斐都没有去过庐山

53．偶遇抽样：是研究在一定的时间、地点、环境中遇到或接触到的人均选入样本的方法。配额抽样：按照调查对象的某种属性，将总体中的所有个体分为若干类或层，然后在各层中按其在总体中的相应比例非随机的抽取样本。整体抽样：是将总体分成许多群，每个群由个体按一定方式结合而成，然后随机地抽取若干群，并由这些群中的所有个体组成样本。

下列情形中，属于配额抽样的是：c

A．要研究退休老人的生活，可以清晨到公园去结识几位散步老人，再通过他们结识其朋友，不用很久，就可以交上一大批老年朋友

B．调查三百个老人每天锻炼的时间，对每个老人都进行调查

C．某高校有 2000 名学生，其中男生占 60%，女生占 40%；文科学生和理科学生各占 50%；一年级学生占 40%，二年级、三年级、四年级学生分别占 30%、20%和 10%。现要依上述三个变量抽取一个规模为 100 人的样本

D．为了调查某市的交通情况，研究者到离他们最近的公共汽车站，把当时正在那里等车的人选作调查对象

54．完全竞争又称纯粹竞争，是一种不受任何阻碍和干扰的市场结构，指那些不存在足以影响价格的企业或消费者的市场。是经济学中理想的市场竞争状态。完全竞争是这样一种市场结构，在其中同质的商品有很多卖者，没有一个卖者或买者能控制价格，进入很容易并且资源可以随时从一个使用者转向另一个使用者。

根据上述定义，下列最接近完全竞争市场的是：b

A．自行车市场 B．鸡蛋市场 C．烟草市场 D．服装市场

55.中性犯罪动机，是指对社会不具有卑鄙、下流等道德沦丧性质的个人犯罪动机。如因怜悯、同情亲友或因被害人的不正当行为而感到屈辱、羞耻，以及因迷恋某物品或某种活动而导致犯罪。这类犯罪既不同于卑鄙犯罪动机，也不同于对社会有益的行为动机。

依据上述定义，下列行为行为中行为人的犯罪动机属于中性犯罪的是：

A.齐某因不堪忍受父母经常吵架而对生活绝望，遂产生弑杀父母的想法，趁父母熟睡之机杀害了父母
B.张某因迷恋女性内衣，偷偷潜入内衣店，盗走价值 5000 元的名牌内衣 C.宋某因女友与自己分手，另结新欢，而砍伤女友
D.犯罪嫌疑人龚某持刀抢劫一辆"黑车"后自首，而其犯罪动机令人瞠目结舌，竟是想进监狱戒掉赌瘾
56．生物群落是指生活在一定地区内的有机体包括植物、动物、微生物相互结合在一起，以多种多样的方式彼此发生作用，形成一种有规律的特殊集体。换句话说，生物群落是各种生物种群在同一特定的空间或环境范围内的自然组合，反映了该空间范围的典型自然面貌。
依据上述定义，下列情形中，属于生物群落的是：d A．海洋中的全部鱼 B．一个草地中的全部蛇
C．潮湿的农贸市场上的鸡、鸭、鱼、青菜、蘑菇等 D．一个池塘的藻类、细菌、蚌、水生昆虫等全部生物
57．公共物品是指公共使用或消费的物品。公共物品是可以供社会成员共同享用的物品，严格意义上的公共物品具有非竞争性和非排他性。所谓非竞争性，是指某人对公共物品的消费并不会影响别人同时消费该产品及其从中获得的效用，即在给定的生产水平下，为另一个消费者提供这一物品所带来的边际成本为零。所谓非排他性，是指某人在消费一种公共物品时，不论他们是否付费都不能排除其他人消费这一物品，或者排除的成本很高。
依据上述定义，下列物品中不属于公共物品的是：
A．商场中出售的电冰箱 B．警察提供的安全服务 C．公园 D．公共图书馆

就复制这么多吧，大家就看看吧~~~
好人一生平安。

2.15 梅州农信社笔试

本文原发于应届生 BBS，发布时间：2014 年 2 月 22 日
地址：http://bbs.yingjiesheng.com/thread-1835083-1-1.html

今天上午刚考完梅州的农信社笔试，一大早来到考场，妈蛋好多人啊瞬间倍感压力。个人觉得今天的考试有难有易，下面我先说一下大概的情况。 自从在 12 月份在广金投了简历后，一直在家等待笔试通知，等啊等，一直到了 1 月 28 号，终于等到了笔试通知，悬着的心放了下来，然后过完年之后，考试前 4 太难左右收到去拿准备考证的通知，最后就是今天 22 号的笔试，这个过程可谓是相当的漫长啊。说句题外话，其实完全可以不用千辛万苦去广金面试的，我那天好辛苦去广金，没想到人家也不过是收简历而已，正式的面试问，寒暄了几句，由于要求很多的资料我都没有带齐，当时我很慌，心想这次白来了，没想到说回去把资料补齐寄到梅州人力资源部就可以。后来了解到广金学生

其实很多那天都没去面，直接让一些有去的同学帮忙交简历就可以。血特，这才是主场优势啊，楼主我可是千里迢迢从珠海赶过去的啊，而且还放弃了当天的六级考试，真是伤不起啊。后来了解到，只要是本地生源，专业对口就基本上有笔试机会，然后能否有面试就看自己造化了。所以下届报农信社的童鞋啊，你们要记住了，淡定淡定。

本次笔试是纸质试卷的形式，一本厚厚的题册，字体印的好大有十几页，笔试的地点是在梅州技师（三角地圆盘那边），从上午 9 点开始考到 11 点，两个钟 100 道题目，所以给的时间还是比较充裕的，因为广东省考 100 道题也才一个半钟的时间。试题题型分布的情况是行测 75+经济金融基础知识 25，跟传说中的一样。行测具体的题型有数字推理、数学运算、填词、阅读理解、查找病句、定义判断、真假推理、加强削弱、图形推理、资料分析。个人觉得图形推理跟资料分析比较简单，可以成竹在胸。可能我是数学白痴，觉得数量关系部分觉得特别难，数字推理尼玛看不出规律来，数学运算尼玛时间不够不会算，然后整个节奏就打乱了，基本全靠猜，最后全是乱填，我觉得这次过还是不过，全靠数量关系这部分的运气了，看人品够不够。

从备考角度来说，我觉得很难复习，除了经济金融知识那块，其他很难短时间内提升。行测主要看底子看基础，建议大家好好复习行测部分，目标不仅仅是为了农信社，国考省考市考不说，银行大型企业的招聘，现在都离不开要行测笔试，所以认认真真系统地复习行测，很有必要。言语理解判断推理那些很难拉开距离，大家基本一样，行测的真正 boss 是数量关系，我强烈建议下届童鞋好好搞定数量关系这一大块，想要脱颖而出，必取数量关系。得数量关系者，得天下。另外，经济金融知识部分，之前在论坛上搜了很多资料，得到很多传说，现在觉得银行公共基础 300 题那份资料作用还是有的，印象中出了有两三道题目吧，不过都是比较简单的感觉。所以，还是多看一下这些资料吧，多多少少还是有用的。经济金融知识考的算是比较基础的，这对专业对口的同学来说，

可能好对付点，但首先你的基础要扎实一点。

报考梅江区的人真是超多，我觉得这次也就是志在参与了，过的希望不大。今晚发这个笔经，不为别的，希望大家看后共勉之，求职的路还很长，任重而道远，艰难困苦也要不断前行。笔试之前楼主在网上搜了很多，都没有看到关于梅州农信社的介绍，所以今天笔试后干脆就写写自己的感想，给以后的人看看，留点福利给大家，攒人品，希望下届童鞋看后心中有数，认真备考，打一场有准备的战斗。（另附几个楼主备考的资料，拿去！）

我知道靠近梦想是一场艰难的持久战，坚持下来必是胜利。现在，我还记得我的梦想，多年后，希望我的梦想还在。

农村信用社常考试题专项练习.doc

89 KB, 下载次数: 18, 下载积分: 应届生币 -2 枚

农村商业银行考试基础试题选择 261 道.doc

281.5 KB, 下载次数: 28, 下载积分: 应届生币 -2 枚

广东农村信用合作社 备考资料 说明.doc

27 KB, 下载次数: 20, 下载积分: 应届生币 -2 枚

2013 年农村商业银行考试必考题库（汇总）.doc

136 KB, 下载次数: 27, 下载积分: 应届生币 -2 枚

《公共基础》过关必做 300 题.doc

123 KB, 下载次数: 23, 下载积分: 应届生币 -2 枚

2.16 农商银行笔经分享

本文原发于应届生 BBS，发布时间：2014 年 1 月 16 日
地址：http://bbs.yingjiesheng.com/thread-1825484-1-1.html

参加过交通银行，中国银行的校园招聘的笔试，相比而言，中山农商银行的题目相对来说简单一点，正常一点，平常有准备公务员考试的同学相对来说比较有优势。

第一大题，数字推理，就是找数字规律，第二大题就是类似那些工程问题啊，行程问题这类，第三大题，是言语理解题，第四大题，好像是金融知识类的，和银行比较相关，第五大题，是两道资料分析题。

2.17 中山农商行笔试

本文原发于应届生 BBS，发布时间：2014 年 1 月 10 日
地址：http://bbs.yingjiesheng.com/thread-1822576-1-1.html

今早去了中山党校参加农商行笔试，看了看名单，参考人数可谓庞大呀！！笔试时间 120 分钟，100 题，金融基础有 20 道，其他题型都与国考一样，而且有国考原题，建议同学多看看历年真题，LZ 没有看呀。金融基础考的知识面太广了，就算复习了作用不大，就像 LZ 看了银行从业资格证公共基础教材一样，发现没用什么作用，全都是靠平时积累！！本人觉得时间比较充裕，就是数学推理有点难、金融基础靠蒙、、 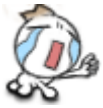 。希望能过，也希望大家能有份理想的 offer！！求 RP、挣 RP。

2.18 广东农信社详细笔经

本文原发于应届生 BBS，发布时间：2013 年 12 月 9 日
地址：http://bbs.yingjiesheng.com/thread-1796058-1-1.html

先祝贺一下自己进了面试，你能懂的~
先报一下自己的分数吧，本人不才，67 分笔试成绩，见笑了，因为数学部分对我来说有点难，导至实在失分太多，并且经济与金融常识部分也不是太理想~！！
先来说一说题型。题型较往年有了不少的变化，

以前是 20 道数学，30 道言语，40 道判断推理（包括常识判断）和 10 道资料分析。

但从今年开始最大的改变就是不再考原来的 10 道常识题（如生活常识，科技常识等的常识），再从言语理解部分题目再压缩 10 道，然后加起来一共 20 道经济金融基础知识（注意：不单止是金融常识，而且还有经济常识，而且经济常识比金融常识所占的比例略大一些~！！）

现在的题型是（虽然现在 2012 届的信社招聘都差不多已经进行得七七八八了。就当是为 2013 届的童鞋作一作

参考吧）

现在的具体题型是，

数学运算：1 至 10 数字推理，11 至 20 数学运算

言语理解：20 至 25 选词填空，26 至 30 语句表达题（如病句歧义句语句排序等），31 至 35 片段阅读，36 至 40 篇章阅读

判断推理：演绎推理 41 至 50，定义判断 51 至 60，图形推理 61 至 65，类比推理 66 至 70.

经济金融基础知识：71 至 90

资料分析：91 至 100

题目来源：试卷上写着出自广东农信考试题库。

（至于试题来源：行政能力测试部分的那些题目都是历年全国各地公务员考试的真题原封不动的拿来，经济与金融常识部分的题目，是从历年的银行从业资格证考试试题上面拿来的）

因为每个市的农信考试基本都不是一样的，除了第一批农信考试（指每年 11 月份在广东金融学院招聘会上的那一批），是基本统一的之外，其余的市都是不统一的，所以导至的结果是，农信社的考试的非本地生源歧视是非常严重的。因为考试名额有限，所以如果是非本地生源的话可能往往在筛简历的那一关就被筛掉了。例如今年年笔试比例是 1 比 6，而试比例是 1 比 2

至于复习，还是以公务员为主吧！这只是建议。。

复习的话，至少要有 20 天以上的时间进行（千万别等招聘信息出来之后才开始复习，因为招聘信息出来之后，一般十天左右以内的时间，就要考试的了），其次有条件的话，尽量把题目打印出来做，别在网上做题（去买本书来做也不是很贵），因为在纸张上的作答和在电脑屏幕上的作答的效果是很不一样的。。

至于复习的资料，去买一本专门的书来做吧，职业能力测验 还考到了真题。系统的复习一遍，然后再做十多份真题（注意不要在电脑上面做，尽量去打印出来做。因为很多是需要动到笔来圈圈画画再算的，而这一点在电脑上是做不到的）

而金融方面的知识想复习的话，去买一本银行从业资格证书（公共知识部分），来看，这样能够系统的复习一遍金融体系的知识，对备考肯定是有帮助的。。（当然如果你是金融经济类专业毕业的话可以无视这一点。。）所以基本下来 20 天也就这样就差不多的了，当然并不排除基础非常好的人也可以无视这一点

2.19 汕头农信笔试

本文原发于应届生 BBS，发布时间：2013 年 3 月 25 日
地址：http://bbs.yingjiesheng.com/thread-1680962-1-1.html

81. 大公无私：公而忘私 CC
A.毛骨悚然：胆战心惊　B.大智若愚：横七竖八
C.百读不厌：脍炙人口　D.旁敲侧击：真伪难辨
82. 重量：质量 C
A.主语：谓语　B.名词：动词
C.压力：压强　D.浮力：动力
83. 作战部：司令：参谋 C
A.教师：学生：教育　B.人事处：职工：管理
C.农技站：农民：服务　D.卫生局：研究所：咨询
84. 海洋：水：氧气 C
A.生物：植物：微生物　B.军队：战士：武器
C.草原：牧草：叶绿素　D.地球：山脉：森林
85.扦插：播种 A
A.分株：嫁接　B.授粉：孤雌生殖
C.剪枝：分根　D.克隆：受精

1.潜在的问题常在症状明显出现后才会引起注意，而且即使发现了．人们也往往因为需要付出极高的代价去处理，而，采用一些简便的、立即见效的解决办法．不幸的是，较为容易的"解"经常只能改善症状，并不能改变潜在的问题。填入最恰当的一项是：
A.趋利避害　B.避重就轻　C.进退维谷　D.因陋就简

2.氢是宇宙中最常见的元素，宇宙质量的 75%都是氢。如今，氢有望成为世界能源舞台上一种的二次能源．氢是一种极为优越的新能源．它燃烧热值高，每千克氢燃烧后的热量，约为汽油的 3 倍，燃烧的产物为水，是世界上最的能源。依次填入划横线部分最恰当的一项是：
A.举足轻重　清洁　B.无可替代　无害　C.至关重要　高效　D.独一无二　环保

3．品牌，具有一般产品和服务所不具有的消费地域性和缩短市场培育时间的优势。它在消费人群中享有的认可度、信誉度，以及在它身上的高附加值特征，都使它具有强大的竞争能力和市场高回报率。依次填入划横线部分最恰当的一项是：
A.淡化　凝结　B.融合　依托　C.消除　承载　D.超越　附着

4.只有拥有一颗强大的心脏，面对挫护和失败时,才不会丧夫斗志和信念，相反会愈挫愈勇;面对机遇或暂时的成功，才不会，相反会继续前行，。
A.目空一切　奋发图强　B.故步自封　励精图治
C.沾沾自喜　萃路蓝缕　D.得意忘形　再接再厉

5.实验设计来源于理论预设或工作假说，例如现代宇宙学提出的"暗物质"是一种不发光而只有引力效应的物质，它是作为"拯救"暴涨宇宙论的辅助假说．并用来说明银河系自转而提出来的。有了这种从理论出来的暗物质假说，然后才能有确证它的。

依次填入划横线部分最恰当的一项是：

A.延伸 条件 B.分化 证据 C.发展 思路 D.推衍 实验

6.对于广告主来讲．互联网时代是最好的时代，的新媒介，多元化的媒体组合、花样翻新的营销方式．让广告主；然而，这又是最坏的时代，当面临太多选择时．就意味着无从选择。依次填入划横线部分最恰当的一项是：

A.层出不穷 应接不暇 B.五花八门 无所适从

C.日新月异 猝不及防 D.无孔不入 眼花缭乱

7.茶自唐起，逐渐成为猜神需求，茶具也与之，获得极大发展。以存世文物论，唐宋元明清的茶其都恰到好处地了茶之地位．让国人知道了茶大仅仅是茶．依次填入划横线部分最恰当的一项是：

A.并驾齐驱 佐证 B.交相挥映 见证 C.相依相随 提升 D.不即不离 衬托

8.上世纪初，有舆论认为世界的进步已经到顶了．人类应该，学会在一个无增长的世界里生存：世纪结束时，一切关于达到了极限时代的说法都被证明是目光短浅和愚蠢的，世界不仅没有陷于，而且每个领域几乎都处于取得空前进展的边缘。依次琪入划横线部分最恰当的一项是：

A.未雨终缪 危机 B.高瞻远嘱 绝境

C.节衣缩食 停滞 D.另辟蹊径 无助

9.批判时，如果对批判的对象一无所知或，那就不具有批判的资格．因而，批判首先意味着准确和充分地理解批判的对象。在这方面，批判性思维坚持理解的宽容原则，也就是以的最大限度理解批判的对象。宽容原则批判者对所批判的对象进行歪曲的或者片面的理解，要求批判者具有公正，准确的理解能力。依次填入最恰当的一项是：

A.不明就里 正确性 禁止 B.一知半解 合理性 限制

C.略知一二 可能性 反对 D.不求甚解 真实性 鄙视

10.科技成果转化离不开科学家和企业家双方的合作．而持有技术的科学家往往对自己的科研成果过分，对转化的难度和风险认识不足，在合作中要价偏高，影响了投资者的合作积极性。另一方面，许多急需新技术的企业或者因为自身的技术承接能力太低，或者，不愿承担转化中的风险，也导致许多新技术、新产品。

A.爱惜 墨守成规 有始无终 B.自信 急于求成 束之高阁

C.重视 好高骛远 功败垂成 D.保护 心存芥蒂 无人问津

二、定义判断

41、向性运动是指植物受到单一方向的外界刺激而引起的定向运动，主要包括向光性运动、向重力性运动、向触性运动和向化性运动等。向性运动大多是生长性运动，是不可逆的运动过程。根据上述定义，下列属于向性运动的是：

A、反复被骨头引诱的小狗，再次看到骨头就不停地流口水

B、水稻的根总是向着土壤中肥料较多的方向生长

C、牵牛花花瓣早上展开，中午阳光直射时，花瓣闭合

D、喜阴植物在阴凉处比在阳光直射的地方生长得好

42、自然匹配的设计原则是指利用物理环境类比文化标准理念，设计出让用户一看就明白如何使用的产品。根据上述定义，下面设计不符合自然匹配设计原则的是：

A、控制一排灯的开关，把开关的排列顺序与灯的顺序保持一致

B、开车时方向盘设计是顺时针转动方向盘表示向右转，逆时针转动方向盘表示向左转

C、电话拨号键上 0 被排在最后一行的中间，符合 0 的使用频次少的原则

D、控制室内空调温度时，按"+"号调高温度，按"-"号降低温度

43、生物全息现象是指无论是能直接看见的，或是不能直接看见的，生物体局部包含着整体全部信息的现象，也叫生物的全息性。根据上述定义，下列不属于生命全息现象的是：

A、通过克隆技术用绵羊体细胞培育出一头新的绵羊

B、壁虎的尾巴断掉后，可以重新长出一个新尾巴

C、月季花的一节枝条经差枝养护可以发育成一个新个体

D、一条蚯蚓被切成若干段，每段可再长成一条完整的蚯蚓

44、潜人才是指没有得到承认的人才，包括未果型潜人才和遮蔽型潜人才两种。未果型潜人才初见成果，尚未取得最终成果；遮蔽型潜人才就是已经成才，但其进行创造性劳动取得的成果不被社会承认，或者德才不能得到正确评价，因而被埋没。下列属于未果型潜人才的是：

A、罗君的"量子化跳跃式"投资理论虽然问世只有几个月，但已经取得了骄人成绩

B、苏斌独创的软性管理在实践中取得成效，却一直在小范围试行，没有得到推广

C、赵丽上门推销化妆品，尽管产品的质量好、价格公道，掏钱购买的人还是寥寥无几

D、张强的一期成果试用良好，公司决定，如果能在二期解决遗留问题就考虑投入市场

45、消费者的净收益是指消费者为取得一种商品所愿意支付的价格与他取得该商品支付的实际价格之间的差额。消费者净收益衡量了买者自己感觉到所获得的额外利益。

根据上述定义，下列选项体现了消费者净收益的是：

A、李女士刚发了月工资 4000 元，准备把钱全部都用来买衣服，周末逛完商场后，发现还剩了 1000 元没花完

B、某位购房人用月工资支付房贷月供，定期直接从工资卡中扣除，每月能剩 500 元

C、张经理打算花 20000 元买自己看中的一块手表，但经过价格协商，最后 18000 元成交，比原来省了 2000 元

D、小刘花了 500 元在某酒店请朋友吃饭，酒店最后给了他 100 元的返券，下次可以在该酒店使用

46、"自己人"效应是指在信息接受活动中，听众感到信息传播者在许多方面与自己有相似或相同之处，并在心理上将其定位为"自己人"，因而提高了传播者（宣传者）的影响力。根据上述定义，以下能够产生"自己人"效应的是：

A、班主任把几个因上网耽误学习的学生叫到办公室，语重心长地说："我跟你们一样，也是从中学时代过来的，我们那时候根本不知道互联网是什么，一心一意把精力放在学习上。"

B、某推销员在推销幼儿英语早教光盘时对顾客说："我儿子跟你女儿一样大，三岁的时候就用这个光盘学英语，特别喜欢里面的卡通人物，他现在已经可以用英语进行简单的交流了。"

C、林肯出身于一个平民家庭，在参加总统竞选时，他的一个非常富有的竞争对手对其贫寒的出身进行攻击。林肯回应说："我实在没有什么可依靠的，唯一可依靠的就是你们，我亲爱的选民。"

D、某容貌姣好、身材苗条的明星在电视上为某减肥产品做代言，广告语是："你也可以跟我一样美。"

47、共同危险行为是指二人以上共同实施危及他人人身安全的行为并造成损害后果，而实际侵害行为人又无

法确定的侵权行为。共同危险行为成立后，虽然真正侵害行为人只能是其中一人或一部分人，但如果无法确定谁是真正的侵害行为人，共同实施危险行为的数人承担连带责任。根据上述定义，下列判断正确的是：

A、王某于某日深夜在高速路被撞身亡，事后查明共有五辆车于当时经过该路段，但无法确定肇事车辆，则五位驾驶员的行为构成共同危险行为

B、三人喝醉酒后向楼下投掷玻璃酒瓶，其中一个酒瓶将路人砸成重伤，则三人的行为构成共同危险行为

C、赵某将机动车停放于一居民楼下，次日清晨发现车被楼上坠下的花盆砸中，车辆严重损坏。因无法确定花盆从哪一户坠下，则楼内所有住户承担共同危险行为的连带责任

D、黄某等四人因琐事争吵，继而互殴，围观者曾某上前劝架，拉扯中被推倒，曾某被四人踩踏致伤，则黄某等四人的行为构成共同危险行为

48、人们通常把剧作家创作剧本、词曲家创作词曲等艺术活动称为一度创作，而二度创作是指导演、歌唱家、演奏家等表演者在舞台或银幕上运用艺术手段，将一度创作的产物表现出来的艺术活动。根据上述定义，下列选项中属于二度创作的是：

A、在大学生传统文化音乐会上，河南某大学民乐队的成员用竹笛吹奏一首古曲《秦王破阵乐》

B、剧作家根据我国文学史上第一步长篇叙事诗《孔雀东南飞》的故事内容，创作了现代版《孔雀东南飞》的电影剧本

C、某著名歌唱家受聘于某高校音乐系，根据该系编著的教材《声乐曲选集》，给大学一年级学生讲授声乐课

D、摄影记者将自己拍摄的关于非洲部落的自然状况、社会风习、人文风貌的录像，整理形成了纪录片《异域奇观》，并由此转型为纪录片导演

49、临界温度是指使物质由气相变为液相的最高温度。每种物质都有一种特定的温度，在这个温度以上，无论怎样增大压强，气态物质也不会液化，这个温度就是临界温度。下列属于达到临界温度而产生的变化是：

A、夏天从冰箱里拿出的冰棍在室温下冒出白气　B、做饭时，水加热到 100℃以上就会变成水蒸气

C、只有再-268℃一下，才能通过加压使空气中的氦气变成液态

D、天燃气在常压下，当冷却至-162℃时，则由气态变成液态，称为液化天燃气

50、现象间的因果联系是指某个现象的存在必然引起另一现象发生，那么这两个现象之间就具有因果联系。探求现象间因果联系的方法之一就是求同法，其含义是：被研究的现象在不同的场合出现，而在各个场合中只有一个情况是共同的，那么这个唯一共同的情况就与该现象有因果联系。根据上述定义，下列各项中正确应用了求同法的是：

A、把一组胃溃疡患者和一组非患者进行比较，两组人唯一不同的是患者胃部受到幽门螺杆菌感染，非患者没有感染。由此推断幽门螺杆菌感染可能是胃溃疡的病因

B、将创造力不同的学生进行比较，发现在其他情况相同时，发散思维越强的，创造力越强；反之亦然。由此推断发散思维与创造力之间有因果联系

C、某村发生多人中毒事件，中毒村民年龄、性别、家庭情况、饮食各异，但都引用过公共水井中的水。警方推断井水可能是导致村民中毒的原因

D、有心理学家发现，在具有反社会人格的人群中，75％的人心胸狭隘。由此推断心胸狭隘有可能是导致反社会人格形成的原因

四、逻辑判断。

61.对 20 万颗星体的普查结果证实，以持续增加的速度撕裂宇宙的神秘力量来自于暗能量。这项为期 5 年的星系勘测结果进一步支持了当前较为盛行的神秘暗能量运行理论——暗能童作为一神宇宙恒力，均匀地影响着宇宙，并驭动宇宙快速膨胀。但是，引力理论的支持者坚持认为，暗能量并没有导致宇宙膨胀，星系是被引力牵引而脱离邻近星系的，引力才是导致太空分离，并促使宇宙进一步膨胀的原因。以下哪项如果为真，最能削弱引力理论支持者的观点？

A.很多研究结果已经证实了暗能量的存在

B.天文学家通过观测发现，目前宇宙膨胀正处于减速之中

C.导致星系被引力牵引而脱离邻近星系的力量来自于暗能量

D.引力理论能否用于解释宇宙膨胀现象还有待于进一步研究

62.一项研究中，科学家们分析了美国和 39 个欧洲国家从 1964 年到 2007 年的人口数据。他们发现，从 1964 年到 1975 年间，所有国家的男婴出生率都高于女婴。1986 年后，许多东欧国家也出现类似现象．科学家们经分析认为这一现象和核电站泄漏以及核试验导致的核辐射泄露密切相关，前者出现主要和 20 世纪 60 年代到 70 年代的原子弹实睑有关，而后者则很可能与切尔诺贝利核事故有关。 以下哪项如果为真，最能支持上述结论？

A.据数据分析，二战后日本的男性出生率和欧洲一些国家相比，并没有显著地增高

B.正常环境下，男性出生率一般会略高于女性，比率约为 105 : l00 ，但女性的平均寿命要高于男性，所以男女比例通常是平衡的

C.研究数据表明，切尔诺贝利核事故发生后，靠乌克兰最近的白俄罗斯新出生的男婴较女婴的比例比距离较远的法国要高

D.实验结果表明，核辐射粒子对精子中的 X 染色体具有一定的损害，受到核辐射后，雄性后代出生率均超过雌性

63.巨型蚂蚁是生活在 5000 万年前始新世时代的物种，它们的化石在过去大都被发现于非洲热带地区，如今古生物学家们发现北极的地层中也存在这样的化石，于是他们推测：始新世时代的北极出现了周期性的高温阶段，上述推论隐含的假设是：

A.历史上北极曾与非洲大陆相连接

B.巨型蚂蚁是一种只适合在高温环境下生存的物种

C.全球变暖的现象曾经出现于 5000 万年前的史前时代

D.相比非洲的热带地区．生物类化石更容易在冰冻的北极环境下保存

64.传统的精神分析学家认为母婴依恋的产生是由于母亲给婴儿喂食时，会降低婴儿的饥饿感，从而使婴儿获得满足。婴儿会记住这种满足感，并将饥饿感的降低和母亲进行联结，所以婴儿更加喜欢母亲．更加亲近母亲。下列哪一现象能够削弱以上观点？

A.刚出生的小猴更喜欢的是温暖却不提供食物的棉布母猴，而不是提供食物但冰冷的钢丝母猴

B.小鸭子会把喂食的主人当成自己的母亲，在遇到危险时跑到主人身旁寻求帮助

C.杜鹃会将自己的蛋产在其他鸟类的巢穴，而这些鸟类孵化出小杜鹃后也把它当作自己的孩子

D.保护区的工作人员在喂食熊猫幼崽时都装扮成熊猫的样子，希望熊猫幼崽能够认识自己母亲的样子

65.植物遭受虫害时，其叶子内部通常会合成挥发性化合物，用以吸引害虫的天敌。通常情况下，为保护自己免遭虫害，植物会调节自身散发的气味，夸大受害程度，从而招来害虫更多的天敌。研究人员认为这一发现有望帮助科学家开发环保的治虫方法。以下最能说明上述现象的一项是：

A.当某种食草害虫吃草时，草会散发出一种类似于薰衣草的气味吸引黄蜂，而该种害虫正是黄蜂的美餐

B.紫茉莉能像磁铁一样招引日本金龟子，等日本金龟子吃了紫茉莉以后，不久就都被毒死了

C.小菜蛾幼虫侵害圆白菜时，圆白菜释放大量令小菜蛾讨厌的挥发性物质，从而赶走小菜蛾
D.被毛虫袭击的柳树会产生抵抗物质，3 米外没有被咬的柳树也产生了这种抵抗物质

四、逻辑判断。

61.对 20 万颗星体的普查结果证实，以持续增加的速度撕裂宇宙的神秘力量来自于暗能量。这项为期 5 年的星系勘测结果进一步支持了当前较为盛行的神秘暗能量运行理论——暗能童作为一神宇宙恒力，均匀地影响着宇宙，并驭动宇宙快速膨胀。但是，引力理论的支持者坚持认为，暗能量并没有导致宇宙膨胀，星系是被引力牵引而脱离邻近星系的，引力才是导致太空分离，并促使宇宙进一步膨胀的原因。以下哪项如果为真，最能削弱引力理论支持者的观点？

A.很多研究结果已经证实了暗能量的存在
B.天文学家通过观测发现，目前宇宙膨胀正处于减速之中
C.导致星系被引力牵引而脱离邻近星系的力量来自于暗能量
D.引力理论能否用于解释宇宙膨胀现象还有待于进一步研究

62.一项研究中，科学家们分析了美国和 39 个欧洲国家从 1964 年到 2007 年的人口数据。他们发现，从 1964 年到 1975 年间，所有国家的男婴出生率都高于女婴。1986 年后，许多东欧国家也出现类似现象．科学家们经分析认为这一现象和核电站泄漏以及核试验导致的核辐射泄露密切相关，前者出现主要和 20 世纪 60 年代到 70 年代的原子弹实睑有关，而后者则很可能与切尔诺贝利核事故有关。 以下哪项如果为真，最能支持上述结论？

A.据数据分析，二战后日本的男性出生率和欧洲一些国家相比，并没有显著地增高
B.正常环境下，男性出生率一般会略高于女性，比率约为 105 : l00 ，但女性的平均寿命要高于男性，所以男女比例通常是平衡的
C.研究数据表明，切尔诺贝利核事故发生后，靠乌克兰最近的白俄罗斯新出生的男婴较女婴的比例比距离较远的法国要高
D.实验结果表明，核辐射粒子对精子中的 X 染色体具有一定的损害，受到核辐射后，雄性后代出生率均超过雌性

63.巨型蚂蚁是生活在 5000 万年前始新世时代的物种，它们的化石在过去大都被发现于非洲热带地区，如今古生物学家们发现北极的地层中也存在这样的化石，于是他们推测：始新世时代的北极出现了周期性的高温阶段，上述推论隐含的假设是：

A.历史上北极曾与非洲大陆相连接
B.巨型蚂蚁是一种只适合在高温环境下生存的物种
C.全球变暖的现象曾经出现于 5000 万年前的史前时代
D.相比非洲的热带地区．生物类化石更容易在冰冻的北极环境下保存

64.传统的精神分析学家认为母婴依恋的产生是由于母亲给婴儿喂食时，会降低婴儿的饥饿感，从而使婴儿获得满足。婴儿会记住这种满足感，并将饥饿感的降低和母亲进行联结，所以婴儿更加喜欢母亲．更加亲近母亲。下列哪一现象能够削弱以上观点？

A.刚出生的小猴更喜欢的是温暖却不提供食物的棉布母猴，而不是提供食物但冰冷的钢丝母猴
B.小鸭子会把喂食的主人当成自己的母亲，在遇到危险时跑到主人身旁寻求帮助
C.杜鹃会将自己的蛋产在其他鸟类的巢穴，而这些鸟类孵化出小杜鹃后也把它当作自己的孩子
D.保护区的工作人员在喂食熊猫幼崽时都装扮成熊猫的样子，希望熊猫幼崽能够认识自己母亲的样子

65.植物遭受虫害时，其叶子内部通常会合成挥发性化合物，用以吸引害虫的天敌。通常情况下，为保护自己

免遭虫害，植物会调节自身散发的气味，夸大受害程度，从而招来害虫更多的天敌。研究人员认为这一发现有望帮助科学家开发环保的治虫方法。以下最能说明上述现象的一项是：

A.当某种食草害虫吃草时，草会散发出一种类似于薰衣草的气味吸引黄蜂，而该种害虫正是黄蜂的美餐

B.紫茉莉能像磁铁一样招引日本金龟子，等日本金龟子吃了紫茉莉以后，不久就都被毒死了

C.小菜蛾幼虫侵害圆白菜时，圆白菜释放大量令小菜蛾讨厌的挥发性物质，从而赶走小菜蛾

D.被毛虫袭击的柳树会产生抵抗物质，3 米外没有被咬的柳树也产生了这种抵抗物质

近期，某机构随机选取 10000 名网民（男女性别比为 3 ： 2 ），对其科普行为进行了调查研究，部分结果如下：

file:///C:/DOCUME~1/ADMINI~1/LOCALS~1/Temp/msohtmlclip1/01/clip_image002.jpg

file:///C:/DOCUME~1/ADMINI~1/LOCALS~1/Temp/msohtmlclip1/01/clip_image004.jpg

86.

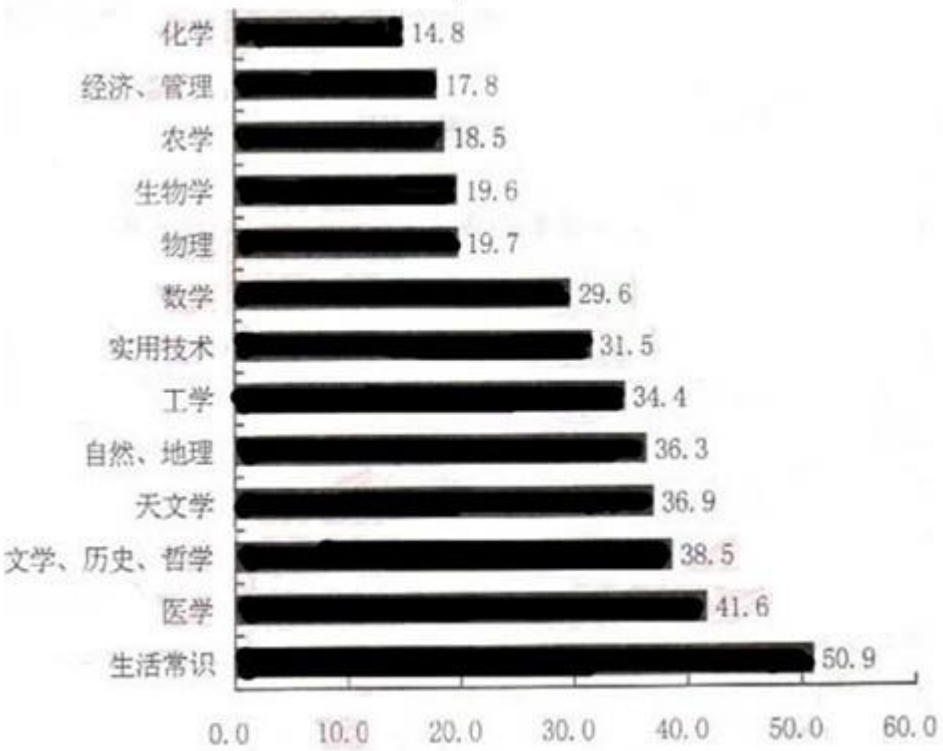

图1 网络科普用户关注的部分科普内容比重

接受调查的用户中，对生活常识感兴趣的人比对医学感兴趣的人多多少人？

A.630　　B.780　　C.930　　D.1080

87.接受调查的女性中，对生活常识感兴趣的约是对工学感兴趣的：

A.2 倍　　B.3 倍　　C.4 倍　　D.5 倍

88.接受调查的用户中，对实用技术感兴趣的男性网民人数约是女性网民的几倍？

A.近 2 倍　　B.近 3 倍　　C.近 4 倍　　D.近 5 倍

89.接受调查的用户中，在生活常识、医学和天文学中关注超过一项的至少有多少人？

A.1470　　B.1840　　C.2940　　D.3680

90.关于接受调查的网络科普用户，以下说法正确的是：

A.对天文学感兴趣的人中一定有对自然、地理科学不感兴趣的

B.网络科普用户关注人数超过 2000 人的科普内容有 7 项

C.关注工学知识的人比关注化学知识的人约多 2.3 倍

D.对物理、生物学感兴趣的总人数多于对文史哲感兴趣的总人数

未命名.jpg (34.82 KB, 下载次数: 0)

2013 汕头笔试部分试题.doc

130.5 KB, 下载次数: 28, 下载积分: 应届生币 -2 枚

来源 2012 年省级以下邮政监管考试行测

2.20 揭阳农信社考试试题 78 道

本文原发于应届生 BBS，发布时间：2013 年 1 月 21 日

地址：http://bbs.yingjiesheng.com/thread-1662863-1-1.html

57. 角色压力：指在组织或一特定的社会环境中，因有不利因素干扰角色任务的动作，致使个人陷入无所适从的困境。下列属于角色压力的是（）

A. 职场女性赶时间上班，赶时间买菜、做饭，还得抽空和家人联络感情等等，总是觉得没有真正属于自己的时间

B. 小李上班不想家务事，回家也不想工作，工作生活两不误

C. 银行要求职员对顾客笑脸相迎，但有些人感到很难做到

D. 张教师最近教学任务繁重，出版社又向他约稿，他忙得不亦乐乎

58. 精神磨损：指机器、设备等固定资产由于科学技术的进步而贬值。下列属于精神磨损的是（）

A. 某企业有一台高精度磨床，使用年限为 10 年，但是由于高效率使用，仅仅两年，一些主要部件已经需要更换

B. 找到新工作后，小陈购买了一台价格昂贵的手提电脑。仅仅过了一年，该电脑虽然保养如新，但是已经不值多少钱了

C．老蔡是一位远近知名的质朴木匠，对于电刨、电锯，就是觉得不顺手，因此他帮人家打家具时所用的刨、锯等木工用具仍然是传统的

D．某企业进口了一套最先进的冶炼设备，但由于技术人员积极性不高，致使这些进口设备的效率并没有充分发挥

59．虚假安全：指在高度紧张状态下大脑处于极度兴奋中，反而不容易出问题；而在接近成功状态下精神越来越放松，顿时有了安全感，然而恰恰是这一瞬间的放松，酿成大祸。

下列属于虚假安全的是（）

A．一些唯利是图的中介机构，暗示、提醒、协助高危企业炮制虚假材料，骗取安全生产许可证

B．利空出尽是利好，许多股票都会在出了不尽如人意的年报后走出一波蓬勃向上的行情

C．高考前，小李总觉得睡眠不足；可是高考结束了，小李却经常睡不着

D．在热电厂这种特殊行业，在用电高峰期、恶劣天气下，一般不会出现人为误操作的事故；但在平时，事故却是屡见不鲜

60．病态怀旧心理：总是沉溺于对过去的追忆，不厌其烦地重复叙述往事和过去的环境、条件。

下列不属于病态怀旧心理的是（）

A．小张换了新单位后，总是抱怨现状，总是说原单位多么多么好

B．依恋过去的经历，过分看重过去的功绩，把所获得的奖状、勋章、奖品保存得完美无缺，时常追忆当年那辉煌的经历

C．依恋过去的友人，难以结交新朋友，个人交际圈难以扩大

D．独在异乡为异客，每逢佳节倍思亲

图形推理。从每题所给的四个选项中，选择最合适的一个填入问号处，使之呈现一定的规律性：

请开始答题：

56.

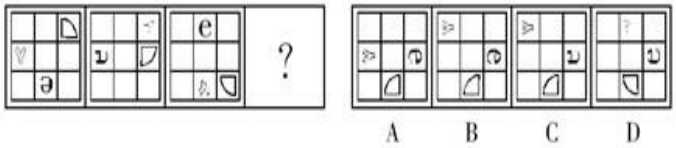

57.

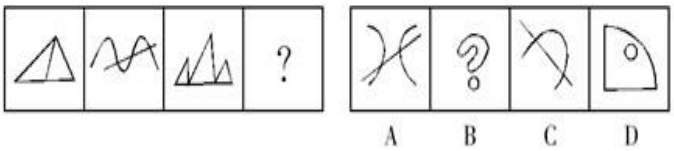

58.

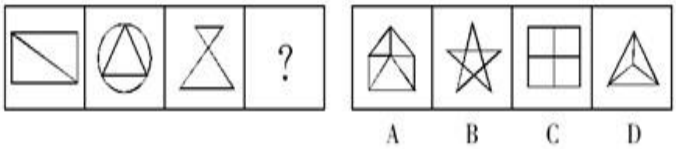

59.

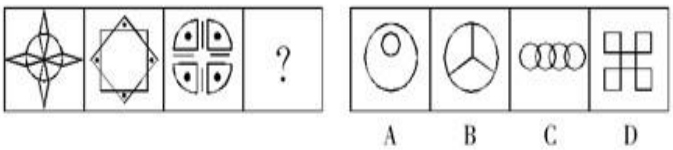

60.

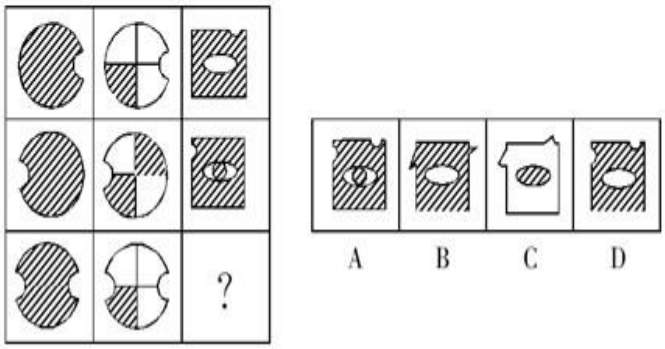

答案：56~60 BCBDD

71．9， 20， 42， 86， （ ）， 350

A．172 B．174 C．180 D．182

7．100，10，12·1| 2，16·2|3，25，（ ）

A．25 B．30 C．40 D．50

8．1/3，4/7 ，7/11 ，2/3 ，13/19 ，（ ）

A．16/21 B．16/23 C．18/21 D． 17/21

9．568，488，408，246，186，（ ）

A．105 B．140 C．156 D．169

10．2，11/3 ，28/5 ，53/7 ，86/9，（ ）

A. 12 B. 13 C. 123/11 D. 127/11

74.-1， -1， -4， -6， -15， （ D ）

A. -18 B. -20 C. -25 D. -27

75. 1， 26， 9， 124， （ ）， 342

A. 57 B. 66 C. 79 D. 123

59.现有甲、乙两个水平相当的技术工人需进行三次技术比赛，规定三局两胜者为胜方，如果在第一次比赛中甲获胜，这时乙最终取胜的可能性有多少?

A 1/2 B 1/3 C1/4 D 1/6

解析：选 C，乙最终想要获胜的话，剩下两局乙必须全赢，而他全赢的概率只有 1/2* 1/2= 1/4

60.公园里准备对 300 棵珍惜树木依次从 1~300 进行编号，问所有的编号中数字"1"一共会出现几次?

A 148 B152 C156 D 160

解析：先讨论 0-99，个位上 1 出现了 10 次，十位上 1 出现了 10 次，一共 20 次，所以 300 个数字的个位加十位一共出现了 20*3=60 次，此外 100-199 的百位上 1 出现了 100 次，所以一共出现了 100+60=160 次。

61.若干学生住若干房间，如果每间住 4 人，则有 20 人没地方住，如果每间房住 8 人，则有一间房只有 4 人住，问共有多少学生?

A.30 B.34 C.40 D.44

解析：选 D，住 4 人 20 人没地方住可知人数是 4 的倍数，住 8 人余 4 人可知人数不是 8 的倍数，既是 44

62.将矩形的宽增加 4 米，长减少 5 米，得到的正方形面积比原来的矩形面积增加了 6 平方米，问原矩形的面积为多少平方米?

A.190 B.196 C.250 D.256

解析：选 A，由选项 BD 可知矩形边长不是 14 就是 16，所以用代入法求解比较快。

63.有一 1500 米的环形跑道，甲，乙二人同时同地出发，若同方向跑，50 分钟后甲比乙多跑一圈，若以反方向跑，2 分钟后二人相遇，则乙的速度为：

A.330 米/分钟 B.360 米/分钟

C.375 米/分钟 D.390 米/ 分钟

解析：选 B，两人两分钟跑 1500 米，所以两人平均速度 375 米/分钟，乙跑得慢，所以必然少于 375 米/分钟，剩下两个选项用代入法(甲—乙)* 50=1500 能够得出的既是正确选项。

64.甲乙丙三人爬山，空手从山脚到山顶，甲用 10 分钟，乙用 20 分钟，丙用 30 分钟，有 20 个同等重量的包，甲每多带一个包，山上时间多 5 分钟;乙每多带一个包，上山时间多 2 分钟;丙每多带一个包，上山时间多 1 分钟。三人同时出发，讲这 20 个包都带到山顶，最少需用多少分钟?

A.35 B.36 C.37 D.38

解析：选 C，这道题用代入法，从 B 选项开始尝试。

65.某水库共有 10 个泄洪闸，当 10 个泄洪闸全部打开时，8 小时可将水位由警戒水位降至安全水位;只打开 6 个泄洪闸时，这个过程为 24 个小时，如水库每小时的入库量稳定，问如果打开 8 个泄洪闸时，需要多少小时可将水位降至安全水位?

A.10 B.12 C.14 D.16

解析：选 B，牛吃草问题。设每小时进入水库的水流量为 X，则(10-X)8=(6-X)24，得 X=4，水库容量为 48，通过计算可得需要 12 小时。

92．太平洋某个岛上只有两个民族：高山族和苗族。他们每年都过同一个节日——端午节。但是，这一天，岛上所有高山族的人都只吃鸡蛋，岛上所有苗族的人都只吃粽子。还知道喀那尔什这一天吃了粽子。(　)

根据上述信息，下面哪一个选项是正确的？

A．喀那尔什是该岛上的苗族人

B．喀那尔什是该岛上的高山族人

C．喀那尔什不是该岛上的苗族人

D．喀那尔什不是该岛上的高山族人

100．某国家乒乓球队有队员 80 名。男女队员各占一半，其中有 50 名队员业余喜欢唱卡拉 OK，有 60 名队员业余喜欢玩电子游戏。

根据以上陈述，以下哪项有可能是对的？( )

A．30 名男队员业余喜欢唱卡拉 OK 但不喜欢玩电子游戏

B.30 名男队员业余喜欢玩电子游戏但不喜欢唱卡拉 OK

C.40 名女队员业余喜欢玩电子游戏但不喜欢唱卡拉 OK

D.40 名女队员业余喜欢唱卡拉 OK 但不喜欢玩电子游戏

106.无因管理，是指在没有法定或约定义务的前提下，为他人管理事务的行为。

下面属于无因管理的是（　　）。

A．某售货员将别人遗忘在柜台上的雨伞保管起来，后来发现是丈夫买的伞

B．某人抢救落水儿童

C．甲的邻居久出未归，其房屋因暴雨而成危房，甲雇人为其修缮

D．甲基于合同代乙保管货物

107．博弈思维，是指由于我们的目标取决于自己和他人的策略选择，因此要理性分析各种可能的备选策略及其组合下的各种可能后果，以及实现这些后果的可能性，从而使我们收益最大化的一种思维方式。

根据以上定义，下列反映博弈思维的一项是（　）。

A.知己知彼，百战不殆　　B.塞翁失马，焉知非福

C.种瓜得瓜，种豆得豆　　D.人有多大胆，地有多大产

108.专项整治，是指政府出于整治某种突出市场行为，某个行业或者社会问题的需要，由主管部门或多个部门，集中人力、设备、资源，在较短的时间内从重、从快地进行声势浩大的行政检查，执法处罚行动。

根据以上定义，下列不属于专项整治的是（ ）。

A.北京交管局在奥运测试赛期间对特定路段进行交通管制

B.公安部门联合相关单位进行为期三个月的扫黄打非行动

C.煤矿安全管理部门对生产能力 10 万吨以下的煤矿进行为期一个月的安全排查

D.国家工商总局在 3·15 期间开展打假专项行动

109.次级群体，是指其成员为了某种特定的目标集合在一起，通过明确的规章制度结成正规关系的社会群体。

下列属于次级群体的是（　）。

A.军队中的老乡群　　B.同一班飞机上的旅客

C.九三学社　　D.某家庭

文章阅读。阅读下面文章，回答问题。本题共有五个小题，每道小题提供四个选项，要求你从中选出最恰当的一项，你的选择必须与题干要求相符合。

请开始答题（76～80 题）：

地震发生时，最基本的现象是地面的连续振动，主要是明显的晃动。极震区的人在感到大的晃动之前，有时首先感到上下跳动。这是因为地震波从地内向地面传来，纵波首先到达的缘故。横波接着产生大振幅的水平方向的晃动，是造成地震灾害的主要原因。1960 年智利大地震时，最大的晃动持续了 3 分钟。地震造成的灾害首先是破坏房屋和构筑物，如 1976 年中国河

北唐山地震中，70%～80%的建筑物倒塌，人员伤亡惨重。地震对自然界景观也有很大影响。最主要的后果是地面出现断层和地裂缝。大地震的地表断层常绵延几十至几百千米，往往具有较明显的垂直错距和水平错距，能反映出震源处的构造变动特征。但并不是所有的地表断裂都直接与震源的运动相联系，它们也可能是由于地震波造成的次生影响。特别是地表沉积层较厚的地区，坡地边缘、河岸和道路两旁常出现地裂缝，这往往是由于地形因素，在一侧没有依托的条件下晃动使表土松垮和崩裂。地震的晃动使表土下沉，浅层的地下水受挤压会沿地裂缝上升至地表，形成喷沙冒水现象。大地震能使局部地形改观，或隆起，或沉降，使城乡道路坼裂、铁轨扭曲、桥梁折断。在现代化城市中，由于地下管道破裂和电缆被切断造成停水、停电和通讯受阻，煤气、有毒气体和放射性物质泄漏可导致火灾和毒物、放射性污染等次生灾害。在山区，地震还能引起山崩和滑坡，常造成掩埋村镇的惨剧。崩塌的山石堵塞江河，在上游形成地震湖。

76．文中提到“唐山地震中，70%～80%的建筑物倒塌，人员伤亡惨重”，旨在说明（）

A．地震的表现即地面的破坏 B．地震首先破坏地面建筑物

C．地震灾害后的主要表现 D．地震带给人类巨大的伤害

77．属于地震“次生灾害”的是（）

A．桥梁断裂 B．管道破裂 C．山体滑坡 D．通讯中断

78．下列说法不符合文意的是（）

A．地震中道路旁出现的地裂缝直接与震源的运动相关

B．造成地震灾害的主要原因是横波产生的大振幅晃动

C．地震中发生的火灾很可能是地震波造成的次生影响

D．地震中喷沙冒水的现象也是地震晃动产生的结果

79．下列说法符合文意的是（）

A．地震极震区的人首先必定感受到上下跳动

B．山区发生地震就会造成掩埋村镇的惨剧

C．地震造成地形的改变既有隆起也有下降

D．地震崩塌的山石往往在山下形成地震湖

80．本文主要讨论的问题是（）

A．地震产生的原因 B．地震的次生灾害

C．地震的各种现象 D．地震造成的危害

11.一帆风顺的旅途只能酿就　　的思维，而人生中的　　从来都是经历了颠簸与坎坷之后才赫然出现。依次填入划横线部分最恰当的一项是：

A．墨守成规　捷径　　B.一成不变　捷径

C．画地为牢　道路　　D.中规中矩　道路

12.春天翻动思绪，春景使人联想，行到水穷处，坐看云起时，都是哲人对春天的一种见解沐浴春天的一种方式，对春天的理解　　，春天呈现的种类自然也就　　。

依次填入划横线部分最恰当的一项是：

A．莫衷一是　千变万化　　B.因人而异　千姿百态

C．浮想联翩　姹紫嫣红　　D.众说纷纭　千娇百媚

13.依次填入下列各句划横线部分最恰当的一项是：

①这几年新建的楼房　　，使这座城市更加繁荣。

②文艺晚会上他们把自己的表演才能发挥得　　。

③现在到人才市场应聘的人多。但　　，用人要找到真正能胜任工作的人也不容易。

A．星罗棋布　良莠不齐　目不暇接

B.目不暇接　淋漓尽致　鱼龙混杂

C．鳞次栉比　淋漓尽致　良莠不齐

D. 层出不穷　目不暇接　鳞次栉比

14.我们中华民族有悠久的历史和优秀的文化传统，有丰富的文化遗产，中国文化是世界上最古老的文化之一，　　，我们的文化不同于其他古代文化的一个特点是，几千年来它一直没有中断，我们丰硕的文化遗产　　可以丰富我国人民　　可以丰富世界人民的精神文明的宝库。

依次填入划横线部分最恰当的一项是：

A. 同时　不仅　而且　　B.但是　不仅　而且

C. 于是　既　也　　D.同时　既　也

15.精神是一种无形的力量，精神上高尚富有，就会焕发　　，增强　　。

依次填入划横线最恰当的一项是：

A. 凝聚力　创造力　战斗力　　B.创造力　战斗力　凝聚力

C. 创造力　凝聚力　战斗力　　D.战斗力　创造力　凝聚力

11.答案：A 解析：墨守成规：指思想保守，守着老规矩不肯改变。一成不变：形容已经形成，不再改变。画地为牢：在地上画了一个圈作为监狱，比喻只许在指定的范围内活动。中规中矩：符合规矩，平平常常，根据题意可知，一帆风顺的旅途使人的思想停留在某一天的固定思维上，人们更愿意已有的现成的思维模式，题干更强调人们对于原有思维模式的一种遵循，而不在于强调它的一种变化，第一空应选墨守成规，因为没有重复词语，所以 A 为正确答案。

12.答案：B 解析：由"春天呈现的种类"可知，第二个空要着重表现种类之多。"千变万化"强调的是变化，"姹紫嫣红"强调的色彩，"千娇百媚"多用于形容女性容貌极好，都与语境不符，只有千姿百态体现出这一点。故选择 B。

13.答案：C 解析：第二句重在说明"将表演水平充分发挥出来"，只有"淋漓尽致"表达出了这一点，可排除 A、D。目不暇接：景色即多又美，令人的眼睛顾不及全看。鳞次栉比：像鱼鳞和梳子齿那样密密排列。第一句中的主语是楼房，而非景色，故选择 C。

14.答案：B 解析：由"我国人民"到"世界人民"的精神文明，范围逐步扩大，因此，第二和第三个空应该为一组递进关系的关联词，故可排除 C、D。第一个空所连接的内容之间并不存在并列关系，故第一空应选"但是"，而非"同时"，故 B 为正确答案。

15.答案：C 解析："焕发"通常用来形容精神，故第一空不能填写"战斗力"，可排除 D。"创造力"多指人的意识方面，而"凝聚力"则体现的人的一种精神，故第一空应为"创造力"。就语境来看

76.纠纷：诉讼：裁判

A.损害：车祸：赔偿　　B.文学作品：作家：写作

C.学习：借鉴：创新　　D.书籍：撰写：纸张

77.赣：江西：辽宁

A.辽：辽宁：辽河　　B.桂：广西：漓江

C.粤：广东：珠江　　D.湘：湖南：湘江

78.拱桥对于（　）相当于樟树对于（　）

A.建筑　绿化　　B.高超　高大

C.技艺　生长　　D.桥梁　树林

79.寒对于（　）相当于叫对于（　）

A.冷　喊　　B.冬　唱　　C.春　吟　　D.冰　说

80.糖对于（　）相当于汞对于（　）

A.苦　毒　　B.核糖　非金属

C.咖啡　温度计　　D.碳水化合物　水银

有争议,C 或 D　糖用于咖啡，汞用于水银　碳水化合物、水银是糖和汞的俗称

病句解析

【例题 6】下述各句有歧义的是（）

A.作为他一生一世的亲密朋友，他无怨无悔

B.大气污染是多年来人们一直十分关注的问题

C.如果存在强而有效的全国范围的政府反盗版行为，盗版狂潮是完全能够遏制的

D.思维模拟和人工智能为揭示意识本质提供了重要的科学技术基础

【例题 7】从给出的几句话中选出没有语病的一句（ ）

A.你应该考虑自己的人生观问题，因为作品的情调是积极向上，还是消沉低落，关键在于作者的人生观起决定作用

B.如果着眼于这封信的内容，而不是个别偏激的词语，你就不会恼火了;但因为写信的同志确实指出了你文中的缺点，并提出了很有参考价值的修改建议

C.不管周围的人怎样冷嘲热讽，物质条件怎样差，他总是坚持研究，并最终取得了世人瞩目的成绩

D.两千年来，由于统治阶级的残酷压迫，黎族人民的社会地位十分低下，生活极端贫困，被剥夺了学习文化的权利

【例题 8】从给出的几句话中选出没有语病的一句（ ）

A.经过刻苦努力，期末考试，他 6 门功课平均都在 90 分以上

B.考试开始后，大约过了半小时，就有人陆续交卷了

C.如果作者的想象脱离了人物的思想实际，过于夸大人物的事迹，反而可能给人一种不真实的感觉

D.我市矿泉水的主要消费者是前来旅游的港澳台同胞、华侨和外国人

【例题 9】从给出的几句话中选出没有语病的一句（ ）

A.从大量的统计资料看，吸烟能导致肺癌是毫无疑问的

B.只有坚持改革开放的方针，我们国家就会富强起来

C.能否提高学习成绩，很大程度上取决于自己虚心刻苦

D.我们中华民族在人类文明发展史上，曾经有过优越的贡献

【例题 10】从给出的几句话中选出没有语病的一句（ ）

A.尽管他成绩很好，也从来不骄傲

B.经过半年来的综合治理，这个铁路局已取得了可喜的阶段性成果

C.葵花子、西瓜子和小核桃等炒货，都是小孩子们深受欢迎的食品

D.为纠正这个乡在贯彻制止乱摊派和乱收费现象上的错误决定，老赵一早就下去了

160.对于银行业金融机构重组失败的，国务院银行业监督管理机构可以决定终止重组，由（）按照法律规定的程序依法选购破产。

A.人民法院 B 人民检察院 .C.公安机关 D.银监会

55. 在统一国家范围内，经济金融活动中一定不存在的风险是（ ）。

A. 信用风险 B. 操作风险 C. 国家风险 D. 法律风险

101. 下列属于短期金融工具的是（）

A. 商业票据 B. 企业债券 C. 定金 D. 可转让大额存单

111.民事行为主体依法被宣告破产的资格，是指( )。

A.破产能力 B.破产证明 C.破产清算 D.破产法律

112.下面各种证券中属于有价证券诈骗罪所涉及的"有价证券"的一项是( )。

A.股债 B.公司债券 C.国债 D.以上都是

144.下列关于商业银行进行信贷分析的说法中，错误的是( )。

A.银行信贷分析主要采用财务分析和非财务分析两种方法

B.财务分析偏重于定量分析

C.非财务分析偏重于定性分析

D.财务分析主要包括宏观分析、行业分析、经营分析和管理层分析等

202.有形市场是指( )。

A.场外交易市场 B.场内交易市场 C.期货市场 D.衍生产品市场

52．以下关于保护客户隐私的说法中，不正确的是(　)。

A．在离职后可以将客户信息带至新机构，向其介绍新机构的产品与服务

B．出于好奇或其他目的向其他同事打听客户的个人信息和交易信息属于不当行为

C．银行应当保护在为客户提供开户服务时了解到的客户财务状况信息

D．银行业从业人员不得违反规定透露任何客户资料和交易信息

216.国家开发银行成立于 1994 年。

217.通货膨胀一般指因货币供给大于货币实际需求而引起的一段时间内物价持续而普遍上涨的现象。通货膨胀的实质是：（　　）。

A. 社会总需求大于社会总供给

B. 物价很快地上涨，使货币失去价值

C. 货币供给量大于需求量

D. 社会总需求小于社会总供给

41.历史曾为民族复兴之路留下许多珍贵的影像，但不论哪一帧历史的截影，似乎都不能直接放大成为一件历史主题的完美杰作。历史题材的美术作品作为一种历史的图像，当然对缺失的历史即时影像的弥补，但更重要的是一种符合历史逻辑与影像的艺术创造。一幅历史主题的美术作品，至少记载并浓缩了一个历史事件，也通过这个历史事件塑造了历史人物。　　这段文字意在说明，历史题材的美术作品应：

A. 充分尊重并充分再现历史事实

B. 在理解历史的基础上进行历史创作

C. 对历史人物及事件进行细致刻画

D. 在还原历史的同时突出艺术感召力

解析：选 B，根据转折词"但更重要的是"可知历史题材的艺术创造要符合历史逻辑与影像。状语修饰词是重点，而且依据最后一段解释的话：一幅历史主题的美术作品，至少记载并浓缩了一个历史事件，也通过这个历史事件塑造了历史人物。强调的也是历史，所以可得出结论 B。

42.茶饮料今年受到历史的追捧，根源正是消费者对健康饮食的追求。中国人对茶情有独钟，认为茶有很多保健功效，茶饮料也因沾了"茶"的光，而被消费者认为是更加健康的饮料。研究表明，茶的保健功能主要归于茶多酚，也就是说，消费者选择茶饮料，其实是选择这种含有茶多酚元素的饮品。但这一个最为重要的指标，却并未被要求向公众公开，一瓶茶饮料中到底有多少茶多酚，消费者无法知道。

这段文字一再强调：

A. 茶饮料需标明具体保健功能的成分含量

B. 公众对茶饮料营养价值的认识存在误区

C. 消费者在消费过程中应强化知情意识

D. 国家应加强对茶饮料的质量监控

解析：选 A，BC 是对原文的误读，D 选项在原文中没有体现，根据最后一句话可知作者要求茶饮料需标明具体保健功能的成分含量。

43.从《论语》看，孔子对音乐的重视，可以说远远超出了后世那些尊敬他的人的想象，这一方面来自他对于乐的精神艺术的新发现，艺术，只在人们精神的发现中才存在，可以说，就现在见到的材料看，孔子可能是中国历史上最伟大的艺术精神的发现者。

这段文字重点强调：

A. 孔子在音乐方面的成就与贡献

B. 后人评价孔子时所存在的偏颇

C. 艺术精神在乐教传承中的作用

D. 《论语》作为文献的重要意义

解析：选 A，材料首先从《论语》中说明孔子对音乐的重视，结尾肯定了孔子乐的艺术精神发现者的地位。原文中并未体现乐的艺术精神的具体作用，所以 C 选项不正确。

44.在中国，大家非常明显的感觉网络民意代表了民意。所谓网络民意其实非常复杂，通过研究，可以证实网民的统计学构成跟整个中国人群统计学构成是不同的，如果把网络民意直接等同于当今社会民意的话，其实有点像把一个城市里的富人区视为整个城市的代表。常上网的人都知道，这里大多数人是沉默的，只有少部分人是积极的参与者，大家喧哗的其实永远是少数人，然而就是这些少数人决定了网络议题的走向，给人造成一种感觉，似乎这些人代表了网络民意，再推广一下的话，似乎代表了整个中国社会的民意。

这段文字意在强调：

A. 调查网络民意需要科学分析网民的统计学构成

B. 通过网络进行社会民意调查的方式不够科学

C. 对网络民意应理性分析和全面认识

D. 网络议题的走向不应由少数人决定

解析：选 C，材料中无法体现 ABD 选项，作者认为少部分网络积极参与者不应代表民意，因而对网络民意应理性分析和全面认识。

45.月球是距离地球最近的天体，但是如何从地球飞到月球并不是一个简单的问题，虽然早在 30 多年前阿波罗航天员就已经登上月球，但是今天人类重返月球不能简单的重复阿波罗登月的方式。因为今天人类重返月球比当年阿波罗登月要复杂和困难，不仅飞往月球的人数比阿波罗飞行要多得多，而且人们到达月球后不是简单的进行探险和考察，而是要在月球上建造基地，要对月球进行全面的开发和利用，还要在月球上长期的工作和生活。

这段文字旨在说明：

A. 人类重返月球所肩负的使命更艰巨

B. 人类重返月球所面临的环境更加复杂

C. 人类登月的目的是开辟新的生存空间

D. 人类对月球的开发和利用尚待时日

解析：选 A，材料后半段列数了人类重返月球需要做的种种任务，说明人类重返月球所肩负的使命更艰巨了。

76.知识技能型人才是既具备较高的专业理论知识水平，又具备较高的操作技能水平的人员，他们能够将所掌握的理论知识用于指导生产实践，创造性地开展工作，分布在高新技术产业和新兴职业领域。

根据上述定义，下列属于知识技能型人才的是：

A.西式面点师 B.快递业务员

C.动车组司机 D.色彩搭配师

解析：选 D，分析一下有争议的 C 选项，从分布上面看，动车组司机所在行业属于交通运输行业而并非高新技术产业，自 1964 年日本的新干线系统开通以来，这个职业领域业已经存在了接近半个世纪之久。所以 C 不符合定义。

77.社区作为社会生活的基本单位，是指一定数量居民组成的，具有内在互动关系与文化维系力的地域性的生活共同体，地域，人口，组织结构和文化是社区构成的基本要素。

根据上述定义，下列属于社区的是：

A. 某医院住院部的所有病人

B. 具有多个地方办事处的某行业歇会

C. 居住在某个自然村的所有农村居民

D. 负责处理居民事务的某街道办事处

解析：选 C，C 符合定义的全部要件，其他选项都不符合。

解析：选 B，牛吃草问题。设每小时进入水库的水流量为 X，则(10-X)8=(6-X)24，得 X=4，水库容量为 48，通过计算可得需要 12 小时。

根据下图回答 131～135 题。

一、截至 2010 年 5 月底，北京市朝阳区规模以上文化创意产业单位共有 1777 家，总资产达到 1534.6 亿元，同比增长 19.6%;1-5 月累计实现收入 521.6 亿元，同比增长 20.4%；从业人员平均人数为 16.4 万人，同比增长 0.8%；单位数量，资产总计，收入合计，从业人员平均数在全市规模以上文化创意产业中的比重分别达到 23.6%，19.9%，23.9%和 20.3%。

2010 年 1-5 月朝阳区规模以上文化创意产业主要指标分行业分组数据

121．2010 年 1-5 月北京市规模以上文化创意产业累计实现收入约为多少亿元？( )

A．521.6　B．2182.4

C．2569.5　D．7711.6

122．2009 年 1-5 月朝阳区规模以上文化创意产业中，收入位居第二的产业是（ ）。

A．其他辅助服务业

B．广播、电视、电影业

C．广告会展业

D．软件、网络及计算机服务

123．2010 年 1-5 月朝阳区广告会展从业人员平均人数在全市文化创意产业从业人员平均人数所占的比重约为（ ）。

A．13.2%　B．7.5%

C．5.2%　D．2.7%

124．表中 2010 年 1-5 月，朝阳区从业人员人均创收水平最高的行业是（ ）。

A．广播、电视、电影业　B．广告会展

C．艺术品交易　D．旅游、休闲娱乐

125．下列说法中，正确的一项是（ ）。

A．2010 年 1-5 月朝阳区旅游、休闲娱乐业单位数仅次于广告会展业

B．2010 年 1-5 月朝阳区有 5 个产业的从业人员平均人数比上年同期有所下降

C．与上年同期相比，2010 年 1-5 月朝阳区广播、电视、电影业的资产增长速度最快

D．与上年同期相比，2010 年 1-5 月朝阳区艺术品交易业从业人员平均人数增长量最大

某电视厂月生产盈亏图

file:///C:/Users/WUQIAO~1/AppData/Local/Temp/ksohtml/wps_clip_image-20421.png

96.假若该电视厂计划盈利 100 万元，则每月的销售量大约为多少万台？（ ）

A.9　B.9.6　C.10.1　D.11

B【解析】该厂的盈亏平衡点为每月生产 9 万台，由图上可知要想月盈利 100 万元，每月的销售量在 9.5 万台到 10 万台之间，对比四个选项，发现只有 B 项符合，故应选 B。

97.该电视厂的盈亏平衡点为（ ）万台。

A.8　B.9　C.10　D.11

B【解析】由图易知该电视厂的盈亏平衡点为每月销售量 9 万台，故应选 B。

98.如果该厂在某月的销售量为 8.5 万台，则该月的盈亏情况如何？（ ）

A.亏损　B.盈利　C.不盈不亏　D.无法判断

A【解析】由图易知当每月销售量为 9 万台时，盈亏平衡，由当月生产 8.5 万台时，该月属于亏损状态。选 A 项。

99.该厂每月的基本维护费是多少百万元？（ ）

A.23　B.25　C.27　D.30

C【解析】基本维护费是图中的直线，观察图中直线的位置知它处于 25 百万元～30 百万元之间，对比四个选项，只有 C 项的 27 百万元符合，故选 C 项。

100.由以上数据统计图，试估计每台电视的销售价是多少元？（ ）

A.450 B.500 C.530 D.600

B【解析】该的盈余平衡点是：成本 4500 万元，销售量 9 万台，故每台电视的销售价为 4500÷9=500（元），选 B 项。

2.21 清远农商笔试加面试过程

本文原发于应届生 BBS，发布时间：2013 年 1 月 20 日

地址： http://bbs.yingjiesheng.com/thread-1662644-1-1.html

1 月 19 号参加了清远农商在清远技师学院的笔试，然后在傍晚接到了面试通知，是 1 月 20 号 8:30 的，还说了是群面。下面说一下具体情况吧！

首先是笔试，笔试时间是 9:30-11:30，题目有一百题，一分一题，我以为只是行测，因为往届只有行测题，但今年加了一些金融基础知识，不过总体变化不大。具体的题目我无法呈现，不过我看了下，是和揭阳农商的题目一样的，这里引用一些，希望原贴主原谅我的懒惰！

11.一帆风顺的旅途只能酿就_____的思维，而人生中_____的从来都是经历了颠簸与坎坷之后才赫然出现。

依次填入划横线部分最恰当的一项是：

A. 墨守成规 捷径 B.一成不变 捷径

C. 画地为牢 道路 D.中规中矩 道路

12.春天翻动思绪，春景使人联想，行到水穷处，坐看云起时，都是哲人对春天的一种见解沐浴春天的一种方式，对春天_____的理解，春天呈现的种类自然也就_____。

依次填入划横线部分最恰当的一项是:

A. 莫衷一是 千变万化 B.因人而异 千姿百态

C. 浮想联翩 姹紫嫣红 D.众说纷纭 千娇百媚

13.依次填入下列各句划横线部分最恰当的一项是：

①这几年新建的楼房_____，使这座城市更加繁荣。

②文艺晚会上他们把自己的表演才能发挥得_____。

③现在到人才市场应聘的人多_____。但，用人要找到真正能胜任工作的人也不容易。

A. 星罗棋布 良莠不齐 目不暇接

B.目不暇接 淋漓尽致 鱼龙混杂

C. 鳞次栉比 淋漓尽致 良莠不齐

D. 层出不穷 目不暇接 鳞次栉比

14.我们中华民族有悠久的历史和优秀的文化传统，有丰富的文化遗产，中国文化是世界上最古老的文化之一，_____，我们的文化不同于其他古代文化的一个特点是，几千年来它一直没有中断，我们丰硕的文化遗产_____可以丰富我国人民_____可以丰富世界人民的精神文明的宝库。

依次填入划横线部分最恰当的一项是：

A. 同时 不仅 而且 B.但是 不仅 而且

C. 于是 既 也 D.同时 既 也

15.精神是一种无无形的力量，精神上高尚富有_____，就会焕发_____，增强_____。

依次填入划横线最恰当的一项是：

A. 凝聚力 创造力 战斗力 B.创造力 战斗力 凝聚力

C. 创造力 凝聚力 战斗力 D.战斗力 创造力 凝聚力

B

C

B

D

D

76.纠纷：诉讼：裁判
A.损害：车祸：赔偿 B.文学作品：作家：写作
C.学习：借鉴：创新 D.书籍：撰写：纸张
77.赣：江西：辽宁
A.辽：辽河：辽宁 B.桂：广西：漓江
C.粤：广东：珠江 D.湘：湖南：湘江
78.拱桥对于（）相当于樟树对于（）
A.建筑绿化 B.高超高大
C.技艺生长 D.桥梁树林
79.寒对于（）相当于叫对于（）
A.冷喊 B.冬唱 C.春吟 D.冰说
80.糖对于（）相当于汞对于（）
A.苦毒 B.核糖非金属
C.咖啡温度计 D.碳水化合物水银

根据下图回答 131～135 题。
某电视厂月生产盈亏图

96.假若该电视厂计划盈利 100 万元，则每月的销售量大约为多少万台？（ ）
A.9 B.9.6 C.10.1 D.11
97.该电视厂的盈亏平衡点为（ ）万台。
A.8 B.9 C.10 D.11
98.如果该厂在某月的销售量为 8.5 万台，则该月的盈亏情况如何？（ ）
A.亏损 B.盈利 C.不盈不亏 D.无法判断
99.该厂每月的基本维护费是多少百万元？（ ）
A.23 B.25 C.27 D.30
100.由以上数据统计图，试估计每台电视的销售价是多少元？（ ）
A.450 B.500 C.530 D.600

参考答案： 96.B【解析】该厂的盈亏平衡点为每月生产 9 万台，由图上可知要想月盈利 100 万元，每月的销售量在 9.5 万台到 10 万台之间，对比四个选项，发现只有 B 项符合，故应选 B。
97.B【解析】由图易知该电视厂的盈亏平衡点为每月销售量 9 万台，故应选 B。

98.A【解析】由图易知当每月销售量为 9 万台时，盈亏平衡，由当月生产 8.5 万台时，该月属于亏损状态。选 A 项。
99.C【解析】基本维护费是图中的直线，观察图中直线的位置知它处于 25 百万元～30 百万元之间，对比四个选项，只有 C 项的 27 百万元符合，故选 C 项。
100.B【解析】该的盈余平衡点是：成本 4500 万元，销售量 9 万台，故每台电视的销售价为 4500÷9=500（元），选 B 项。
截至 2010 年 5 月底，北京市朝阳区规模以上文化创意产业单位共有 1777 家，总资产达到 1534.6 亿元，同比增长 19.6%;1-5 月累计实现收入 521.6 亿元，同比增长 20.4%；从业人员平均人数为 16.4 万人，同比增长 0.8%；单位数量，资产总计，收入合计，从业人员平均数在全市规模以上文化创意产业中的比重分别达到 23.6%，19.9%，23.9%和 20.3%。2010 年 1-5 月朝阳区规模以上文化创意产业主要指标分行业分组数据 121．2010 年 1-5 月北京市规模以上文化创意产业累计实现收入约为多少亿元？(B)A．521.6 B．2182.4C．2569.5 D．7711.6122．2009 年 1-5 月朝阳区规模以上文化创意产业中，收入位居第二的产业是（ D ）。A．其他辅助服务业 B．广播、电视、电影业 C．广告会展业 D．软件、网络及计算机服务 123．2010 年 1-5 月朝阳区广告会展从业人员平均人数在全市文化创意产业从业人员平均人数所占的比重约为（ D ）。A．13.2% B．7.5%C．5.2% D．2.7%124．表中 2010 年 1-5 月，朝阳区从业人员人均创收水平最高的行业是（ B ）。A．广播、电视、电影业 B．广告会展 C．艺术品交易 D．旅游、休闲娱乐 125．下列说法中，正确的一项是（ C ）。A．2010 年 1-5 月朝阳区旅游、休闲娱乐业单位数仅次于广告会展业 B．2010 年 1-5 月朝阳区有 5 个产业的从业人员平均人数比上年同期有所下降 C．与上年同期相比，2010 年 1-5 月朝阳区广播、电视、电影业的资产增长速度最快 D．与上年同期相比，2010 年 1-5 月朝阳区艺术品交易业从业人员平均人数增长量最大 71．9， 20， 42， 86， （ B ）， 350
A．172 B．174 C．180 D．182
74.-1， -1， -4， -6， -15， （ D ）
A．-18 B．-20 C．-25 D．-27
75．1， 26， 9， 124， （B ）， 342
A．57 B．65 C．79 D．123
92．太平洋某个岛上只有两个民族：高山族和苗族。他们每年都过同一个节日——端午节。但是，这一天，岛上所有高山族的人都只吃鸡蛋，岛上所有苗族的人都只吃粽子。还知道喀那尔什这一天吃了粽子。(D)
根据上述信息，下面哪一个选项是正确的？
A．喀那尔什是该岛上的苗族人
B．喀那尔什是该岛上的高山族人
C．喀那尔什不是该岛上的苗族人
D．喀那尔什不是该岛上的高山族人
100．某国家乒乓球队有队员 80 名。男女队员各占一半，其中有 50 名队员业余喜欢唱卡拉 OK，有 60 名队员业余喜欢玩电子游戏。
根据以上陈述，以下哪项有可能是对的？(B)
A．30 名男队员业余喜欢唱卡拉 OK 但不喜欢玩电子游戏
B.30 名男队员业余喜欢玩电子游戏但不喜欢唱卡拉 OK
C.40 名女队员业余喜欢玩电子游戏但不喜欢唱卡拉 OK
D.40 名女队员业余喜欢唱卡拉 OK 但不喜欢玩电子游戏
106.无因管理，是指在没有法定或约定义务的前提下，为他人管理事务的行为。
下面属于无因管理的是（ C ）。
A．某售货员将别人遗忘在柜台上的雨伞保管起来，后来发现是丈夫买的伞
B．某人抢救落水儿童
C．甲的邻居久出未归，其房屋因暴雨而成危房，甲雇人为其修缮
D．甲基于合同代乙保管货物
107．博弈思维，是指由于我们的目标取决于自己和他人的策略选择，因此要理性分析各种可能的备选策略及其组合下的各种可能后果，以及实现这些后果的可能性，从而使我们收益最大化的一种思维方式。
根据以上定义，下列反映博弈思维的一项是（ A ）。

A.知己知彼，百战不殆 B.塞翁失马，焉知非福
C.种瓜得瓜，种豆得豆 D.人有多大胆，地有多大产
108.专项整治，是指政府出于整治某种突出市场行为，某个行业或者社会问题的需要，由主管部门或多个部门，集中人力、设备、资源，在较短的时间内从重、从快地进行声势浩大的行政检查，执法处罚行动。
根据以上定义，下列不属于专项整治的是（ A）。
A.北京交管局在奥运测试赛期间对特定路段进行交通管制
B.公安部门联合相关单位进行为期三个月的扫黄打非行动
C.煤矿安全管理部门对生产能力 10 万吨以下的煤矿进行为期一个月的安全排查
D.国家工商总局在 3·15 期间开展打假专项行动
109.次级群体，是指其成员为了某种特定的目标集合在一起，通过明确的规章制度结成正规关系的社会群体。
下列属于次级群体的是（ C ）。
A.军队中的老乡群 B.同一班飞机上的旅客
C.九三学社 D.某家庭

上面的答案和我的有不少是不一样的，我不知道上面的是否正确答案，具体的大家还是自己去百度一下吧！100 题 120 分钟，按理说时间是足够的，但是我自己由于前面花太多时间，搞到后面 10 题都是啥选的，好在还是过来笔试，不然就悲剧了。

下面说下面试吧，报清远农商 的应该 600 人多一点，然后考试去了的就 300 左右，最后选出差不多 100 人去总行面试。不过呢，这个面试有点坑爹啊，很多一起去面试的都有这样的想法，说了早上 8:30 到，但是真正开始面的要到 9:30 打后，还是一组一组来，我们有 A 到 J 外加大堂经理和文员，差不多 10 组，好在我还是 E 组的，但是面试完都差不多 12 点了，真悲催，还有些是没吃早餐就去了的，真的有点让人难受啊，不知道最后一组面完是什么时候，农商有没有管饭，估计应该没有。说会正题吧，一组的面试时间应该 20-25 分钟左右，主体是 3 分钟阅读题目，然后每个人 1-2 分钟陈述观点，10 分钟讨论然后总结。不过我们讨论完就直接可以走了，好像都不用总结，不够专业啊！！对了，我说一下题目吧

一个人要想拥有良好的人际关系，可能取决于许多重要的因素，例如：

1 表现主动，待人热情

2 健谈，幽默

3 兴趣爱好广泛

4 言谈举止有风度，情绪稳定性好

5 对他人的内心世界有很好的洞察力

6 豁达、不在小事上斤斤计较

请你分别从上面所列出的这些因素中选择 2 个你认为是最重要的因素并解释原因。

就是这个题目，可能细节有点不一样，不过不影响。我们小组很多人都选了第 6 点，然后 1-5 都有人选，不过最后的结论是 1、6 这两点。可惜没做总结。然后我本人在这个面试中表现的一般，没多大把握过面试，不过还是希望有奇迹发生！ 农商你就收了我吧，可怜的我现在手里还没有 offer.....

最后还希望去面试了的都取得好成绩，特别是 E 组，还有就是谁谁收到通知在 bbs 上吱一声啊，谢谢！

2.22 揭阳农信部分真题与答案解析

本文原发于应届生 BBS，发布时间：2013 年 1 月 20 日

地址： http://bbs.yingjiesheng.com/thread-1662395-1-1.html

41.历史曾为民族复兴之路留下许多珍贵的影像，但不论哪一帧历史的截影，似乎都不能直接放大成为一件历史主题的完美杰作。历史题材的美术作品作为一种历史的图像，当然对缺失的历史即时影像的弥补，但更重要的是一种符合历史逻辑与影像的艺术创造。一幅历史主题的美术作品，至少记载并浓缩了一个历史事件，也通过这个历史事件塑造了历史人物。 这段文字意在说明，历史题材的美术作品应：

A. 充分尊重并充分再现历史事实

B. 在理解历史的基础上进行历史创作

C. 对历史人物及事件进行细致刻画

D. 在还原历史的同时突出艺术感召力

解析：选 B，根据转折词"但更重要的是"可知历史题材的艺术创造要符合历史逻辑与影像。状语修饰词是重点，而且依据最后一段解释的话：一幅历史主题的美术作品，至少记载并浓缩了一个历史事件，也通过这个历史事件塑造了历史人物。强调的也是历史，所以可得出结论 B。

42.茶饮料今年受到历史的追捧，根源正是消费者对健康饮食的追求。中国人对茶情有独钟，认为茶有很多保健功效，茶饮料也因沾了"茶"的光，而被消费者认为是更加健康的饮料。研究表明，茶的保健功能主要归于茶多酚，也就是说，消费者选择茶饮料，其实是选择这种含有茶多酚元素的饮品。但这一个最为重要的指标，却并未被要求向公众公开，一瓶茶饮料中到底有多少茶多酚，消费者无法知道。

这段文字一再强调：

A. 茶饮料需标明具体保健功能的成分含量

B. 公众对茶饮料营养价值的认识存在误区

C. 消费者在消费过程中应强化知情意识

D. 国家应加强对茶饮料的质量监控

E. 解析：选 A，BC 是对原文的误读，D 选项在原文中没有体现，根据最后一句话可知作者要求茶饮料需标明具体保健功能的成分含量。

43.从《论语》看，孔子对音乐的重视，可以说远远超出了后世那些尊敬他的人的想象，这一方面来自他对于乐的精神艺术的新发现，艺术，只在人们精神的发现中才存在，可以说，就现在见到的材料看，孔子可能是中国历史上最伟大的艺术精神的发现者。

这段文字重点强调：

A. 孔子在音乐方面的成就与贡献

B. 后人评价孔子时所存在的偏颇

C. 艺术精神在乐教传承中的作用

D. 《论语》作为文献的重要意义

解析：选 A，材料首先从《论语》中说明孔子对音乐的重视，结尾肯定了孔子乐的艺术精神发现者的地位。原文中并未体现乐的艺术精神的具体作用，所以 C 选项不正确。

44.在中国，大家非常明显的感觉网络民意代表了民意。所谓网络民意其实非常复杂，通过研究，可以证实网民的统计学构成跟整个中国人群统计学构成是不同的，如果把网络民意直接等同于当今社会民意的话，其实有点像把一个城市里的富人区视为整个城市的代表。常上网的人都知道，这里大多数人是沉默的，只有少部分人是积极的参与者，大家喧哗的其实永远是少数人，然而就是这些少数人决定了网络议题的走向，给人造成一种感觉，似乎这些人代表了网络民意，再推广一下的话，似乎代表了整个中国社会的民意。

这段文字意在强调：

A. 调查网络民意需要科学分析网民的统计学构成

B. 通过网络进行社会民意调查的方式不够科学

C. 对网络民意应理性分析和全面认识

D. 网络议题的走向不应由少数人决定

解析：选 C，材料中无法体现 ABD 选项，作者认为少部分网络积极参与者不应代表民意，因而对网络民意应理性分析和全面认识。

45.月球是距离地球最近的天体，但是如何从地球飞到月球并不是一个简单的问题，虽然早在 30 多年前阿波罗航天员就已经登上月球，但是今天人类重返月球不能简单的重复阿波罗登月的方式。因为今天人类重返月球比当年阿波罗登月要复杂和困难，不仅飞往月球的人数比阿波罗飞行要多得多，而且人们到达月球后不是简单的进行探险和考察，而是要在月球上建造基地，要对月球进行全面的开发和利用，还要在月球上长期的工作和生活。

这段文字旨在说明：

A. 人类重返月球所肩负的使命更艰巨

B. 人类重返月球所面临的环境更加复杂

C. 人类登月的目的是开辟新的生存空间

D. 人类对月球的开发和利用尚待时日

解析：选 A，材料后半段列数了人类重返月球需要做的种种任务，说明人类重返月球所肩负的使命更艰巨了。

76.知识技能型人才是既具备较高的专业理论知识水平，又具备较高的操作技能水平的人员，他们能够将所掌握的理论知识用于指导生产实践，创造性地开展工作，分布在高新技术产业和新兴职业领域。

根据上述定义，下列属于知识技能型人才的是：

A.西式面点师 B.快递业务员

C.动车组司机 D.色彩搭配师

解析：选 D，分析一下有争议的 C 选项，从分布上面看，动车组司机所在行业属于交通运输行业而并非高新技术产业，自 1964 年日本的新干线系统开通以来，这个职业领域业已经存在了接近半个世纪之久。所以 C 不符合定义。

77.社区作为社会生活的基本单位，是指一定数量居民组成的，具有内在互动关系与文化维系力的地域性的生活共同体，地域，人口，组织结构和文化是社区构成的基本要素。

根据上述定义，下列属于社区的是：

A. 某医院住院部的所有病人

B. 具有多个地方办事处的某行业歇会

C. 居住在某个自然村的所有农村居民

D. 负责处理居民事务的某街道办事处

解析：选 C，C 符合定义的全部要件，其他选项都不符合。

59.现有甲、乙两个水平相当的技术工人需进行三次技术比赛，规定三局两胜者为胜方，如果在第一次比赛中甲获胜，这时乙最终取胜的可能性有多少?

A 1/2 B 1/3 C1/4 D 1/6

解析：选 C，乙最终想要获胜的话，剩下两局乙必须全赢，而他全赢的概率只有 1/2* 1/2= 1/4

60.公园里准备对 300 棵珍惜树木依次从 1~300 进行编号，问所有的编号中数字"1"一共会出现几次?

A 148 B152 C156 D 160

解析：先讨论 0-99，个位上 1 出现了 10 次，十位上 1 出现了 10 次，一共 20 次，所以 300 个数字的个位加十位一共出现了 20*3=60 次，此外 100-199 的百位上 1 出现了 100 次，所以一共出现了 100+60=160 次。

61.若干学生住若干房间，如果每间住 4 人，则有 20 人没地方住，如果每间房住 8 人，则有一间房只有 4 人住，问共有多少学生?

A.30 B.34 C.40 D.44

解析：选 D，住 4 人 20 人没地方住可知人数是 4 的倍数，住 8 人余 4 人可知人数不是 8 的倍数，既是 44

62.将矩形的宽增加 4 米，长减少 5 米，得到的正方形面积比原来的矩形面积增加了 6 平方米，问原矩形的面积为多少平方米?

A.190 B.196 C.250 D.256

解析：选 A，由选项 BD 可知矩形边长不是 14 就是 16，所以用代入法求解比较快。

63.有一 1500 米的环形跑道，甲，乙二人同时同地出发，若同方向跑，50 分钟后甲比乙多跑一圈，若以反方向跑，2 分钟后二人相遇，则乙的速度为：

A.330 米/分钟 B.360 米/分钟

C.375 米/分钟 D.390 米/ 分钟

解析：选 B，两人两分钟跑 1500 米，所以两人平均速度 375 米/分钟，乙跑得慢，所以必然少于 375 米/分钟，剩下两个选项用代入法(甲—乙)* 50=1500 能够得出的既是正确选项。

64.甲乙丙三人爬山，空手从山脚到山顶，甲用 10 分钟，乙用 20 分钟，丙用 30 分钟，有 20 个同等重量的包，甲每多带一个包，山上时间多 5 分钟;乙每多带一个包，上山时间多 2 分钟;丙每多带一个包，上山时间多 1 分钟。三人同时出发，讲这 20 个包都带到山顶，最少需用多少分钟?

A.35 B.36 C.37 D.38

解析：选 C，这道题用代入法，从 B 选项开始尝试。

65.某水库共有 10 个泄洪闸，当 10 个泄洪闸全部打开时，8 小时可将水位由警戒水位降至安全水位;只打开 6 个泄洪闸时，这个过程为 24 个小时，如水库每小时的入库量稳定，问如果打开 8 个泄洪闸时，需要多少小时可将水位降至安全水位?

A.10 B.12 C.14 D.16

解析：选 B，牛吃草问题。设每小时进入水库的水流量为 X，则(10-X)8=(6-X)24，得 X=4，水库容量为 48，通过计算可得需要 12 小时。

2.拱桥 对于 ( ) 相当于 樟树 对于 ( )

A.建筑 绿化 B.高超 高大

C.技艺 生长 D.桥梁 树林

【答案】D。解析：包含关系，拱桥是桥梁的一种，而樟树可以组成树林。A 项拱桥是一种建筑，而樟树可用于绿化，两组词

关系不同;B 项高超应该是形容造桥技术，而不能形容拱桥，故排除;C 项明显错误;D 项两组词的关系虽然也不大一致，但都是包含关系，故答案选 D。

3.寒　对于　(　　)　相当于　叫　对于　(　　)
A.冷　喊 B.冬　唱
C.春　吟 D.冰　说
【答案】A。解析：寒与冷是近义词，叫与喊是近义词。

4.糖　对于　(　　)　相当于　汞　对于　(　　)
A.苦　毒 B.核糖　非金属
C.咖啡　温度计 D.碳水化合物　水银
【答案】D。解析：糖一般指碳水化合物，汞就是水银。糖可以加到咖啡里，但并不是制作咖啡的原材料，而汞是制作温度计的一种原材料，C 项错误。

哎 悲剧了~

2.23 揭阳农商银行考试

本文原发于应届生 BBS，发布时间：2013 年 1 月 20 日
地址： http://bbs.yingjiesheng.com/thread-1662398-1-1.html

11.一帆风顺的旅途只能酿就_____的思维，而人生中_____的从来都是经历了颠簸与坎坷之后才赫然出现。
依次填入划横线部分最恰当的一项是：
A. 墨守成规 捷径 B.一成不变 捷径
C. 画地为牢 道路 D.中规中矩 道路
12.春天翻动思绪，春景使人联想，行到水穷处，坐看云起时，都是哲人对春天的一种见解沐浴春天的一种方式，对春天_____的理解，春天呈现的种类自然也就_____。
依次填入划横线部分最恰当的一项是:
A. 莫衷一是 千变万化 B.因人而异 千姿百态
C. 浮想联翩 姹紫嫣红 D.众说纷纭 千娇百媚
13.依次填入下列各句划横线部分最恰当的一项是：
①这几年新建的楼房_____，使这座城市更加繁荣。
②文艺晚会上他们把自己的表演才能发挥得_____。
③现在到人才市场应聘的人多_____。但，用人要找到真正能胜任工作的人也不容易。
A. 星罗棋布 良莠不齐 目不暇接
B.目不暇接 淋漓尽致 鱼龙混杂
C. 鳞次栉比 淋漓尽致 良莠不齐
D. 层出不穷 目不暇接 鳞次栉比
14.我们中华民族有悠久的历史和优秀的文化传统，有丰富的文化遗产，中国文化是世界上最古老的文化之一，_____，我们的文化不同于其他古代文化的一个特点是，几千年来它一直没有中断，我们丰硕的文化遗产_____可以丰富我国人民

_____可以丰富世界人民的精神文明的宝库。

依次填入划横线部分最恰当的一项是：

A. 同时 不仅 而且 B.但是 不仅 而且

C. 于是 既 也 D.同时 既 也

15.精神是一种无无形的力量，精神上高尚富有_____，就会焕发_____，增强_____。

依次填入划横线最恰当的一项是：

A. 凝聚力 创造力 战斗力 B.创造力 战斗力 凝聚力

C. 创造力 凝聚力 战斗力 D.战斗力 创造力 凝聚力

B

C

B

D

D

76.纠纷：诉讼：裁判

A.损害：车祸：赔偿 B.文学作品：作家：写作

C.学习：借鉴：创新 D.书籍：撰写：纸张

77.赣：江西：辽宁

A.辽：辽河：辽宁 B.桂：广西：漓江

C.粤：广东：珠江 D.湘：湖南：湘江

78.拱桥对于（）相当于樟树对于（）

A.建筑绿化 B.高超高大

C.技艺生长 D.桥梁树林

79.寒对于（）相当于叫对于（）

A.冷喊 B.冬唱 C.春吟 D.冰说

80.糖对于（）相当于汞对于（）

A.苦毒 B.核糖非金属

C.咖啡温度计 D.碳水化合物水银

根据下图回答 131～135 题。

某电视厂月生产盈亏图

96.假若该电视厂计划盈利 100 万元，则每月的销售量大约为多少万台？（ ）

A.9 B.9.6 C.10.1 D.11

97.该电视厂的盈亏平衡点为（ ）万台。

A.8 B.9 C.10 D.11

98.如果该厂在某月的销售量为 8.5 万台，则该月的盈亏情况如何？（ ）
A.亏损 B.盈利 C.不盈不亏 D.无法判断
99.该厂每月的基本维护费是多少百万元？（ ）
A.23 B.25 C.27 D.30
100.由以上数据统计图，试估计每台电视的销售价是多少元？（ ）
A.450 B.500 C.530 D.600

参考答案： 96.B【解析】该厂的盈亏平衡点为每月生产 9 万台，由图上可知要想月盈利 100 万元，每月的销售量在 9.5 万台到 10 万台之间，对比四个选项，发现只有 B 项符合，故应选 B。
97.B【解析】由图易知该电视厂的盈亏平衡点为每月销售量 9 万台，故应选 B。
98.A【解析】由图易知当每月销售量为 9 万台时，盈亏平衡，由当月生产 8.5 万台时，该月属于亏损状态。选 A 项。
99.C【解析】基本维护费是图中的直线，观察图中直线的位置知它处于 25 百万元～30 百万元之间，对比四个选项，只有 C 项的 27 百万元符合，故选 C 项。
100.B【解析】该的盈余平衡点是：成本 4500 万元，销售量 9 万台，故每台电视的销售价为 4500÷9=500（元），选 B 项。
截至 2010 年 5 月底，北京市朝阳区规模以上文化创意产业单位共有 1777 家，总资产达到 1534.6 亿元，同比增长 19.6%;1-5 月累计实现收入 521.6 亿元，同比增长 20.4%；从业人员平均人数为 16.4 万人，同比增长 0.8%；单位数量，资产总计，收入合计，从业人员平均数在全市规模以上文化创意产业中的比重分别达到 23.6%，19.9%，23.9%和 20.3%。2010 年 1-5 月朝阳区规模以上文化创意产业主要指标分行业分组数据 121．2010 年 1-5 月北京市规模以上文化创意产业累计实现收入约为多少亿元？(B)A．521.6 B．2182.4C．2569.5 D．7711.6122．2009 年 1-5 月朝阳区规模以上文化创意产业中，收入位居第二的产业是（ D ）。A．其他辅助服务业 B．广播、电视、电影业 C．广告会展业 D．软件、网络及计算机服务 123．2010 年 1-5 月朝阳区广告会展从业人员平均人数在全市文化创意产业从业人员平均人数所占的比重约为（ D ）。A．13.2% B．7.5%C．5.2% D．2.7%124．表中 2010 年 1-5 月，朝阳区从业人员人均创收水平最高的行业是（ B ）。A．广播、电视、电影业 B．广告会展 C．艺术品交易 D．旅游、休闲娱乐 125．下列说法中，正确的一项是（ C ）。A．2010 年 1-5 月朝阳区旅游、休闲娱乐业单位数仅次于广告会展业 B．2010 年 1-5 月朝阳区有 5 个产业的从业人员平均人数比上年同期有所下降 C．与上年同期相比，2010 年 1-5 月朝阳区广播、电视、电影业的资产增长速度最快 D．与上年同期相比，2010 年 1-5 月朝阳区艺术品交易业从业人员平均人数增长量最大 71．9， 20， 42， 86， （ B ）， 350
A．172 B．174 C．180 D．182
74.-1， -1， -4， -6， -15， （ D ）
A．-18 B．-20 C．-25 D．-27
75．1， 26， 9， 124， （B ）， 342
A．57 B．65 C．79 D．123
92．太平洋某个岛上只有两个民族：高山族和苗族。他们每年都过同一个节日——端午节。但是，这一天，岛上所有高山族的人都只吃鸡蛋，岛上所有苗族的人都只吃粽子。还知道喀那尔什这一天吃了粽子。(D)
根据上述信息，下面哪一个选项是正确的？
A．喀那尔什是该岛上的苗族人
B．喀那尔什是该岛上的高山族人
C．喀那尔什不是该岛上的苗族人
D．喀那尔什不是该岛上的高山族人
100．某国家乒乓球队有队员 80 名。男女队员各占一半，其中有 50 名队员业余喜欢唱卡拉 OK，有 60 名队员业余喜欢玩电子游戏。
根据以上陈述，以下哪项有可能是对的？(B)
A．30 名男队员业余喜欢唱卡拉 OK 但不喜欢玩电子游戏
B.30 名男队员业余喜欢玩电子游戏但不喜欢唱卡拉 OK
C.40 名女队员业余喜欢玩电子游戏但不喜欢唱卡拉 OK

D.40 名女队员业余喜欢唱卡拉 OK 但不喜欢玩电子游戏

106.无因管理，是指在没有法定或约定义务的前提下，为他人管理事务的行为。

下面属于无因管理的是（ C ）。

A. 某售货员将别人遗忘在柜台上的雨伞保管起来，后来发现是丈夫买的伞

B. 某人抢救落水儿童

C. 甲的邻居久出未归，其房屋因暴雨而成危房，甲雇人为其修缮

D. 甲基于合同代乙保管货物

107. 博弈思维，是指由于我们的目标取决于自己和他人的策略选择，因此要理性分析各种可能的备选策略及其组合下的各种可能后果，以及实现这些后果的可能性，从而使我们收益最大化的一种思维方式。

根据以上定义，下列反映博弈思维的一项是（ A ）。

A.知己知彼，百战不殆 B.塞翁失马，焉知非福

C.种瓜得瓜，种豆得豆 D.人有多大胆，地有多大产

108.专项整治，是指政府出于整治某种突出市场行为，某个行业或者社会问题的需要，由主管部门或多个部门，集中人力、设备、资源，在较短的时间内从重、从快地进行声势浩大的行政检查，执法处罚行动。

根据以上定义，下列不属于专项整治的是（ A）。

A.北京交管局在奥运测试赛期间对特定路段进行交通管制

B.公安部门联合相关单位进行为期三个月的扫黄打非行动

C.煤矿安全管理部门对生产能力 10 万吨以下的煤矿进行为期一个月的安全排查

D.国家工商总局在 3·15 期间开展打假专项行动

109.次级群体，是指其成员为了某种特定的目标集合在一起，通过明确的规章制度结成正规关系的社会群体。

下列属于次级群体的是（ C ）。

A.军队中的老乡群 B.同一班飞机上的旅客

C.九三学社 D.某家庭

2.24 肇庆笔试

本文原发于应届生 BBS，发布时间：2013 年 1 月 19 日

地址：http://bbs.yingjiesheng.com/thread-1662240-1-1.html

也不多说什么了，首先，数学推理比一般行测难度要大（个人觉得），然后，今年的金融常识题有 15 道，一道折盒子的题也没有，定义判断题和找病句那类还是那样子，最后，不得不吐槽下，农信那边发给我叫我去拿准考证的短信地址是龙山路，百度地图找了一个小时，终于发现是龙三路.

2.25 揭阳潮州农信考试题目

本文原发于应届生 BBS，发布时间：2013 年 1 月 19 日

地址： http://bbs.yingjiesheng.com/thread-1662336-1-1.html

今天揭阳潮州农信考试题目。大家齐力来挖。

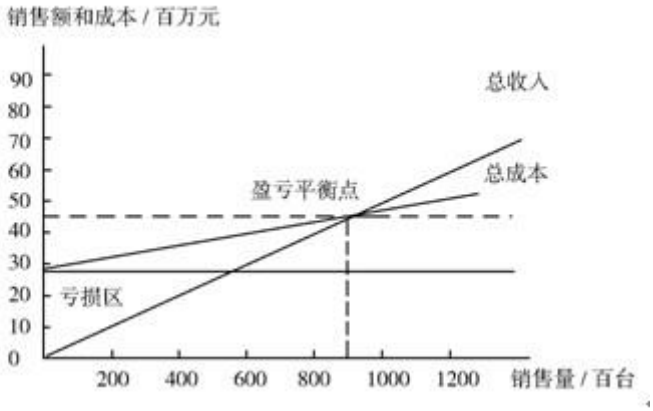

根据下图回答 131～135 题。

某电视厂月生产盈亏图

96. 假若该电视厂计划盈利 100 万元，则每月的销售量大约为多少万台？（　　）

A. 9　　B. 9.6　　C. 10.1　　D. 11

97. 该电视厂的盈亏平衡点为（　　）万台。

A. 8　　B. 9　　C. 10　　D. 11

98. 如果该厂在某月的销售量为 8.5 万台，则该月的盈亏情况如何？（　　）

A. 亏损　　B. 盈利　　C. 不盈不亏　　D. 无法判断

99. 该厂每月的基本维护费是多少百万元？（　　）

A. 23　　B. 25　　C. 27　　D. 30

100. 由以上数据统计图，试估计每台电视的销售价是多少元？（　　）

A. 450　　B. 500　　C. 530　　D. 600

参考答案：

96. B【解析】该厂的盈亏平衡点为每月生产 9 万台，由图上可知要想月盈利 100 万元，每月的销售量在 9.5 万台到 10 万台之间，对比四个选项，发现只有 B 项符合，故应选 B。

97. B【解析】由图易知该电视厂的盈亏平衡点为每月销售量 9 万台，故应选 B。

98. A【解析】由图易知当每月销售量为 9 万台时，盈亏平衡，由当月生产 8.5 万台时，该月属于亏损状态。选 A 项。

99. C【解析】基本维护费是图中的直线，观察图中直线的位置知它处于 25 百万元～30 百万元之间，对比四个选项，只有 C 项的 27 百万元符合，故选 C 项。

100. B【解析】该的盈余平衡点是：成本 4500 万元，销售量 9 万台，故每台电视的销售价为 4500÷9=500（元），选 B 项。

已经将题目打包，需要的自行下载。

20130119 揭阳潮州肇庆农信试题 72 道.doc

2.26 揭阳笔试

本文原发于应届生 BBS，发布时间：2013 年 1 月 19 日
地址： http://bbs.yingjiesheng.com/thread-1662132-1-1.html

一帆风顺的旅途只能酿就_____的思维，而人生中的_____从来都是经历了颠簸与坎坷之后才赫然出现。
依次填入划横线部分最恰当的一项是：
A．墨守成规　捷径　　B.一成不变　捷径
C．画地为牢　道路　　D.中规中矩　道路
12.春天翻动思绪，春景使人联想，行到水穷处，坐看云起时，都是哲人对春天的一种见解沐浴春天的一种方式，对春天的理解____，春天呈现的种类自然也就____。
依次填入划横线部分最恰当的一项是:
A．莫衷一是　千变万化　　B.因人而异　千姿百态
C．浮想联翩　姹紫嫣红　　D.众说纷纭　千娇百媚
13.依次填入下列各句划横线部分最恰当的一项是：
①这几年新建的楼房____，使这座城市更加繁荣。
②文艺晚会上他们把自己的表演才能发挥得_____。
③现在到人才市场应聘的人多。但____，用人要找到真正能胜任工作的人也不容易。
A．星罗棋布　良莠不齐　目不暇接
B.目不暇接　淋漓尽致　鱼龙混杂
C．鳞次栉比　淋漓尽致　良莠不齐
D. 层出不穷　目不暇接　鳞次栉比
14.我们中华民族有悠久的历史和优秀的文化传统，有丰富的文化遗产，中国文化是世界上最古老的文化之一，_____，我们的文化不同于其他古代文化的一个特点是，几千年来它一直没有中断，我们丰硕的文化遗产_____可以丰富我国人民____可以丰富世界人民的精神文明的宝库。
依次填入划横线部分最恰当的一项是：
A．同时　不仅　　B.但是　不仅　而且
C．于是　既　也　　D.同时　既　也
15.精神是一种无无形的力量，精神上高尚富有，就会焕发_____，增强____。
依次填入划横线最恰当的一项是：
A．凝聚力　创造力　战斗力　　B.创造力　战斗力　凝聚力
C．创造力　凝聚力　战斗力　　D.战斗力　创造力　凝聚力
纠纷：诉讼：裁判
A.损害：车祸：赔偿　　B.文学作品：作家：写作
C.学习：借鉴：创新　　D.书籍：撰写：纸张
77.赣：江西：辽宁 C
A.辽：辽河：辽宁　　B.桂：广西：漓江
C.粤：广东：珠江　　D.湘：湖南：湘江
78.拱桥对于（ D ）相当于樟树对于（ ）
A.建筑　绿化　　B.高超　高大
C.技艺　生长　　D.桥梁　树林
79.寒对于（ A）相当于叫对于（ ）
A.冷　喊　　B.冬　唱　　C.春　吟　　D.冰　说

80.糖对于（ B ）相当于汞对于（ ）

A.苦 毒　　B.核糖 非金属

C.咖啡 温度计　　D.碳水化合物 水银

2.27 茂名农信社点点

本文原发于应届生 BBS，发布时间：2012 年 4 月 7 日

今天去考了农信社回来，感觉很杯具！

留下点文字让准备考 2013 的小朋友们有点谱，之前自己就是在网上找来找去找不到啊。

1.关于考试时间地点：报了名之后一周左右电话或短信通知是否进入笔试，今年是 1：6 去考的。面试的话，哈哈，等我有机会经历了再来补哈。考试地点，今天有两个考点，一个在高州中学（高州和信宜的考生），另一个在茂名。每年考试地点有少少变动吧。

2.关于考试内容：和广东公务员考试差不多，这个这个，呃……小朋友们注意了，还是有差别的。题一共 100 道，考两个小时

第一部分 20 道数量关系，包括 10 道数字推理和 10 数学运算

第二部分 道语言理解与表达 有病句的说。

第三部分 判断推理。5 道图形推理+演绎推理+定义判断

第四部分 20 道常识判断。注意了是 20 道金融常识，小朋友们要好好复习了。

第五部分 10 道资料分析

2.28 完整的题目

本文原发于应届生 BBS，发布时间：2012 年 4 月 7 日

一年一度的茂名考试又完了。实在觉得这次的题目太什么了。。

先来说一说题型 。广东信社的题型 转往 年有了较大的变化，

以前的题型 大多数是 20 道数学，35 道言语，35 道判断推理（包括常识判断）和 10 道资料分析。

但从今年开始基本每个市的题型 都发生了改变。。就大的改变就是不再考原来的那 10 道常识题（如生活常识，科技常识等的常识）

现在的题型是 （虽然现在 2012 届的信社招聘都差不多已经进行得七七八八了。就当是为 2013 届的童鞋作一作参考吧）

现在的具体题型是，

数学运算：1 至 10 数字推理，11 至 20 数学运算

言语理解：20 至 25 选词填空，26 至 30 语句表达题（如病句歧义句语句排序等），31 至 35 片段阅读，36 至 40 篇章阅读

判断推理：演绎推理 41 至 50，定义判断 51 至 60，图形推理 61 至 65，类比推理 66 至 70.

经济金融基础知识：71 至 90

资料分析：91 至 100

至于复习，还是以公务员为主吧！这只是建议。。

……

今天的考试。。特别是 数推 数算。。 简值
。。你懂的

数学：（坑爹，坑我，不想回忆了。伤心 。。每回忆一道就错一道 ）

男、女两名田径运动员在长 110 米的斜坡上练习跑步（坡顶为 A，坡底为 B）。两人同时从 A 点出发，在 A、B 之间不停地往返奔跑。如果男运动员上坡速度是每秒 3 米，下坡速度是每秒 5 米，女运动员上坡速度是每秒 2 米，下坡速度是每秒 3 米，那么两人第二次迎面相遇的地点离 A 点多少米？

答案 330/7

（篇章）。。

阅读下面的文章，回答 1～4 题。

（一）展露微笑会让人留下美好印象。但是你知道吗，惊恐的表情才最引人注目。美国科学家近日通过比较大脑处理各种面部表情的速度，得出结论认为，惊恐的表情能够最快地被人类意识到。相关论文发表在《情绪》（Ｅｍｏｔｉｏｎ）上。

（二）此次研究由美国范德比尔特大学的心理学家Ｄａｖｉｄ Ｚａｌｄ领导。他和研究小组利用视觉闪光抑制（ｖｉｓｕａｌ ｆｌａｓｈ ｓｕｐｐｒｅｓｓｉｏｎ）技术（该技术能够减慢大脑对面部表情的反应速度），和一个能让双眼同时观看不同图像的阅读器，向参与实验者的一只眼睛展示静态的面部表情图像，向另一只眼睛展示一串快速翻动的随机图像，并让参与者报告他们第一眼意识到静态面部表情的时间。

（三）结果发现，相比较中性或快乐的表情，参与者意识到惊恐表情的速度要快得多。而且，Ｚａｌｄ表示，这种现象在实验中具有很大的普遍性。

（四）研究人员认为，惊恐是对人类很重要的信息，它会提醒人们注意潜在的危险。所以惊恐图像在视觉处理过程中走了“捷径”，更快地被人类所意识到。

（五）同时，此次研究也显示了大脑对微笑的“漠不关心”。Ｚａｌｄ说：“快乐的表情被察觉速度甚至比中性表情还要慢。”这表明，对于没有什么危险的信号，大脑相应的关注也较少。

（六）Ｚａｌｄ表示，面部表情对于人们传递社会交往信息至关重要。有些人，比如孤独症儿童，无法正确地判断别人的情感表情，结果就会导致严重的社交困难。

1.从文章中我们能作出推断的是，大脑对惊恐表情反应更快的原因是____。

A.展露微笑会让人留下美好印象

B.惊恐是对人类很重要的信息，它会提醒人们注意潜在的危险

C.对于没有什么危险的信号，大脑相应的关注也较少

D.文中未给出确切答案

2.对于第三段划线部分理解正确的一项是____。

A.我们在现实生活中，对于惊恐表情反应比中性或快乐的表情速度更快

B.研究表明大多数人大脑都对于惊恐表情的加工处理更快速，跟我们的预测不符

C.研究结论表明了我们对于惊恐表情较中性或快乐的表情更为敏感

D.大脑对微笑“漠不关心”

3.对于第五段划线部分研究的结论理解错误的一项是____。

A.惊恐信号比微笑信号对于我们更重要

B.对于危险的信号我们的大脑给予相应的关注更多些

C.大脑对于微笑并不是真的“视而不见”

D.整体上说，大脑对于表情反应顺序分别是惊恐表情、中性表情和快乐表情

4.从文章中我们可以做出的推论，错误的一项是____。

A.视觉闪光抑制技术之所以能够减慢大脑对面部表情的反应速度，是因为其可以干扰面部表情信息传导至大脑
B.虽然文章没有言明，但我们可以推断出大脑对于表情的识别速度的差异可能有社会方面的原因
C.人们可能对于危险信号更为敏感
D.我们用仪器测出了眼睛对于表情反应的时间，对惊恐的意识更快一些
1．【答案】B
2．【答案】C
3．【答案】D
4．【答案】A
推理
71．在一项实验中，实验对象的一半作为实验组，食用了大量的某种辣椒。而作为对照组的另一半没有吃这种辣椒。结果，实验组的认知能力比对照组差得多。这一结果是由于这种辣椒的一种主要成分——维生素 E 造成的。
以下哪项如果为真，则最有助于证明这种辣椒中成分造成这一实验结论?(　　)
A．上述结论中所提到的维生素 E 在所有蔬菜中都有，为了保证营养必须摄入一定量这种维生素 E
B．实验组中人们所食用的辣椒数量是在政府食品条例规定的安全用量之内的
C．第二次实验时，只给一组食用大量辣椒作为实验组，而不高于不食用辣椒的对照组
D．实验前两组实验对象是按认知能力均等划分的
（答案是 D）
一种观点认为：一个国家如果能够有效地运作经济，就一定能够创造财富而变得富有；
而这样的一个国家要想保持政治稳定．它所创造的财富必须得到公正的分配；而财富的公正分配将减少经济风险；但是，经济风险的存在正是经济有效运行不可或缺的先决条件。
下列选项中，对这段文字理解正确的是(　　)。
A．一个国家政治上的稳定和经济上的富有不可能并存
B．一个国家政治上的稳定和经济上的有效运作不可能并存
C．一个富有国家的经济运作一定是有效率的
D．在一个经济运作无效率的国家中，财富一定会得到公正的分配
（答案应该是 B 吧，不过好像信社的表达与这个的表达有点不一样）
还有两道一道是一个图 拆成五个部分
还有一道是从上看和从前面看 的三维图。。找出来

、以下选项中，符合所给图形的变化规律的是_____。

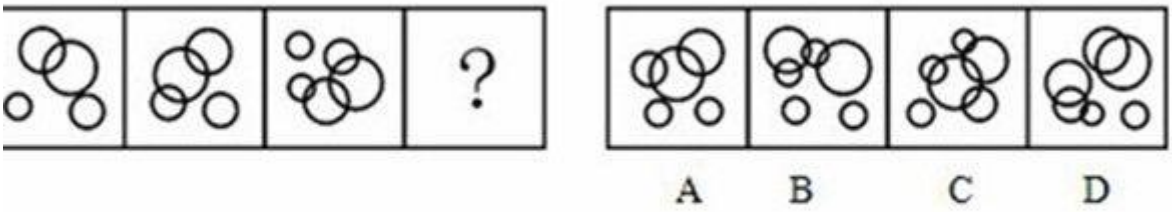

、以下选项中，符合所给图形的变化规律的是_____。

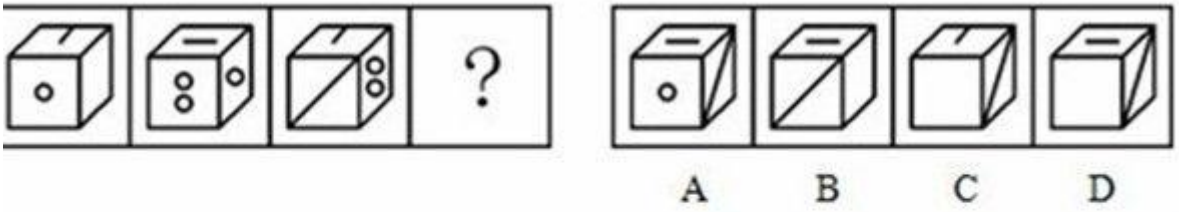

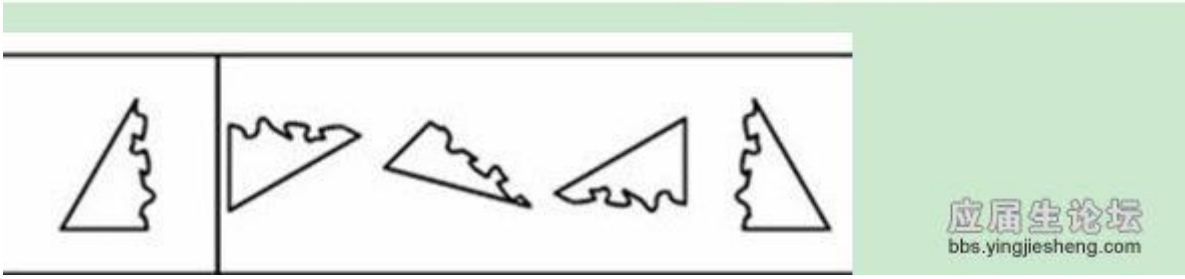

答案 C D B

类比

喜儿：《白毛女》：戏剧　**祥林嫂：（祝福）：小说**

医生：医院：医疗　　士兵：军营：军事

常识：

世界银行和货币基金的成立时间，1945

保险分为哪两类 人身和财产

银行的流动性很强的 短期借款是银行的什么第几道防线的，答案是（第一道是银行流动现金，第二是存在央行的存款准备金，第三道就是这种短期。。）

有道什么转贴现的 XX 忘记了，

上调准备金，银行的信用下降。。

（20 道能想得起来，的，哎）

资料分析

三、根据下列两个表格，回答 126～130 题。

国内生产总值变动表（单位：万亿元）

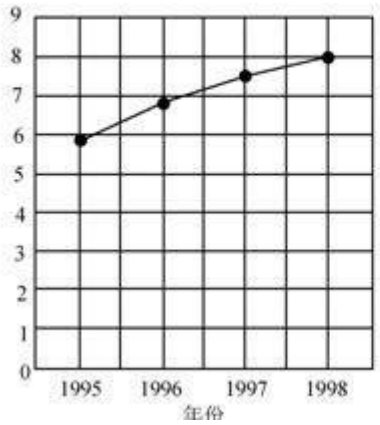

国家财政支出变动表（单位：千亿元）

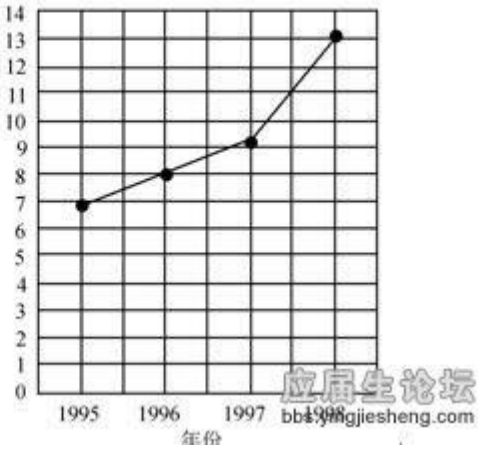

126.1998 年我国国内生产总值比 1995 年大约增加了（　）。

A.25％　　B.30％　　C.35％　　D.40％

127.1998 年，我国财政支出规模(财政支出/国内生产总值)大约为（　）。

A.1.6％　　B.16％　　C.19％　　D.190％

128.已知 1999 年国内生产总值为 8.5 万亿元，在这几年中国内生产总值增长最快的年度是（　）。

A.1995～1996　　B.1996～1997

C.1997～1998　　D.1998～1999

129.如果 1999 年财政支出规模为 14％，则几年中国家财政支出增长最快的年度是（　）。

A.1995～1996　　B.1996～1997

C.1997～1998　　D.1998～1999

130.财政支出规模(财政支出/国内生产总值)的变动表应该是（　）。

A.

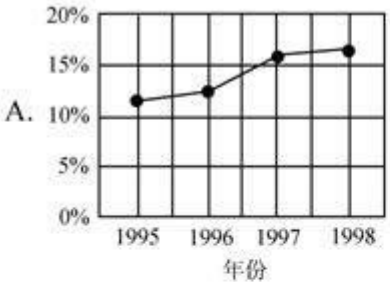

B.

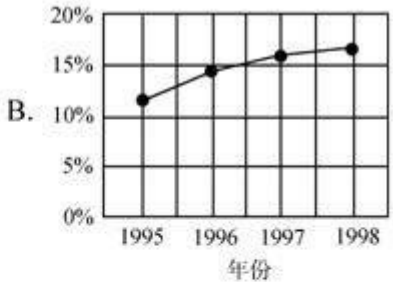

C.

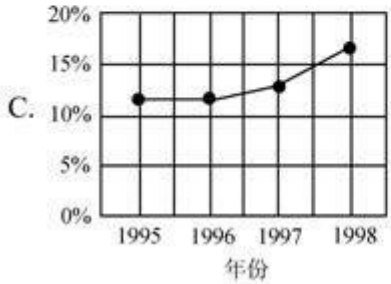

D.

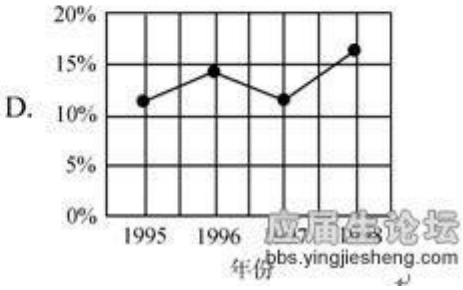

126.C 【解析】从左表格可以看到，1998 年我国国内生产总值为 8 万亿元，1995 年不到 6 万亿元，增长率应略大于（8-6）/6＝0.33，即 33％，故正确答案应为 C。

127.B 【解析】这道题比较简单，从右表得出 1998 年我国财政支出为 13 000 亿元，从左表得出同年国内生产总值为 8 万亿元，

代入题干中所给公式可得当年我国财政支出规模为 13/80＝0.16，即 16%。故正确答案为 B。

128.A 【解析】国内生产总值增长的快慢即生产总值增长率，在左图中表现为直线的斜率。加上 1999 年的数据观察可知，坡度最陡斜率最大的年度是 1995～1996 年度，即这几年中国国内生产总值增长最快的年度。故正确答案为 A。

129.C 【解析】首先根据第 127 题给出的公式算出 1999 年的财政支出为 11 900 千亿元。财政支出增长率在右表中也表现为直线的斜率，加上算出的数据观察右表可知，斜率最大的年度为 1997～1998 年度，即这几年财政支出增长最快的年度。故答案为 C。

130.C 【解析】这道题可以采用排除法。1997～1998 年度国内生产总值没有大幅增长，而国家财政支出却大幅增长，可知这一年度财政支出规模的增长应该最大，表现在表格中以 1997 和 1998 年为起点和终点的直线斜率就应该最大。可排除 A、B。C、D 的最大不同在于 1996 年的财政规模，可以根据第 127 题所给公式和原题中左右两个表格算出 1996 年的财政规模约为 11%，故正确答案为 C。

【例题】根据以下所给文字资料回答（1～5 题）

根据土地利用变更调查结果，2005 年全国耕地 12208.27 万公顷（18.31 亿亩）；园地 1154.90 公顷（1.73 亿亩）；林地 23574.11 万公顷（35.36 亿亩）；牧草地 26214.38 万公顷（39.32 亿亩）；其他农用地 2553.09 万公顷（3.83 亿亩）；居民点及独立工矿用地 2601.51 万公顷（3.90 亿亩）；交通运输用地 230.85 万公顷（0.35 亿亩）；水利设施用地 359.87 万公顷（0.54 亿亩）；其余为未利用地。与 2004 年相比，耕地面积减少 0.30%，园地面积增加 2.31%，林地面积增加 0.30%，牧草地面积减少 0.21%，居民点及独立工矿用地面积增加 1.11%，交通运输用地面积增加 3.37%，水利设施用地面积增加 0.26%。

2005 年全国耕地净减少 36.16 万公顷（542.4 万亩）。其中，建设占用耕地 13.87 万公顷（208.1 万亩）；另外，查出往年已经建设但未变更上报的建设占用耕地面积 7.34 万公顷（110.1 万亩）；灾毁耕地 5.35 万公顷（80.2 万亩）；生态退耕 39.04 万公顷（585.5 万亩）；因省农业结构调整减少耕地 1.23 万公顷（18.5 万亩）；土地整理复垦开发补充耕地 30.67 万公顷（460.0 万亩），土地整理复垦开发补充耕地面积为建设占用耕地的 144.56%。

全年新增建设用地 43.2 万公顷。其中，新增独立工矿（包括各类开发区、园区）建设用地 15.11 万公顷；新增城镇建设用地 9.82 万公顷；新增村庄建设用地 6.66 万公顷；新增交通、水利等基础设施建设用地 10.76 万公顷。

查明到 2004 年底，全国城镇规划范围内共有闲置土地 7.20 万公顷（107.93 万亩），空闲土地 5.48 万公顷（82.24 万亩），批而未供土地 13.56 万公顷（203.44 万亩），三类土地总量为 26.24 万公顷（393.61 万亩），占城镇建设用地总量的 7.8%。核减建设用地 4631.9 公顷。

2005 年，全国共出让土地面积 16.32 万公顷，出让价款 5505.15 亿元。其中，招拍挂出让面积和出让价款分别为 5.72 万公顷和 3920.09 亿元，分别占出让总面积和总价款的 35.06%和 71.21%。

1．2004 年全国园地约为（ ）

A．1.69 亿亩　B．1.28 亿亩　C．1.55 亿亩　D．1.75 亿亩

2．到 2004 年底，批而未供土地占城镇建设用地总量的比例为（ ）

A．2.58%　B．4.03%　C．0.53%　D．3.05%

3．2005 年，全国总出让土地平均价款是招拍挂出让土地平均价款的（ ）

A．33.26%　B．28.79%　C．203.16%　D．49.22%

4．2005 年，新增城镇、村庄建设用地分别占全年新增建设用地总量的比例相差（ ）

A．3.81%　B．38.12%　C．11.56%　D．7.31%

5．2005 年土地整理复垦开发补充耕地面积与当年实际减少的耕地面积之比为（ ）

A．84.82%　B．56.35%　C．51.55%　D．102.35%

【解析】

1.A。2004 年全国园地约为 1.73÷（1＋2.31%）≈1.69 亿亩。故选 A。

2.批而未供土地占城镇建设用地总量的比例为 13.56÷26.24×7.8%≈4.03%（注：本题可以估算：由三类土地共占城镇用地的 7.8%，而批而未供土地有 13.56 万公顷，占三类土地总面积一半以上，故其占城镇建设用地的比例应大干 7.8%的一半即 3.9%，故选 B）。故选 B。

3.全国总出让土地平均价款是招拍挂出让土地平均价款的 5505.15÷16.32÷（3920.09÷5.72）≈49.22%。故选 D。

4.相差（9.82－6.66）÷43.2≈7.31%。故选 D。

5.30.67÷36.16≈84.82%。故选 A。

2.29 阳江卷 部分 35 道

本文原发于应届生 BBS，发布时间：2012 年 4 月 21 日

貌似论坛里阳江的同胞比较少，应该有好多一直在潜水但没发表的吧。今天的笔试果然有好多熟人，即使不熟也脸熟。看来竞争有呢激烈。

大家来发表下试题的看法吧，金融常识竟有 20 道，不知这合不合金融专业同学的胃口呢？

而我是彻底地败给这了，虽然之前有看金融经济类的书，但还是觉得农信的金融常识考得挺深入。

回来之后凭记忆在网上找到些真题，共 35 道如下，欢迎有牛人跟进补充啦！

听说去年江城 53 分进面试。

题型分布：

1-10 数列

11-20 数字运算

21-30 病句，选词（2 道）

31-35 片段阅读

36-40 大阅读

41-50 定义判断

51-60 逻辑推理（演绎推理）

61-65 类比推理

66-70 图形推理

71-90 金融常识

91-100 资料分析

以下为真题，答案来自网上：

21-30 病句，选词（2 道）{共 10 道找到 7 道}

21 以下各句中，加下划线的词语使用恰当的一项是：

A.在原则问题上，党员干部应该有自己鲜明的立场，采取似是而非的态度是极不负责的。

B.王刚任公司经理以来，公司的业绩一落千丈，员工的工资福利待遇也越来越差，这次他被免职，实在是人心所向。

C.在世界杯决赛前夕，面对部分足球流氓的过激行为，英国警方以暴易暴，逮捕了五名带头制造事端的不法分子。

D.孙明利用业余时间创作的油画获得了国际大奖，面对记者的采访，他谦虚地说自己只是略通一二，远远谈不上登堂入室。

【解析】D。似是而非：好像是对的，实际上不对，指事物似真而实假，或似正确而实错误。用它来形容态度，是不正确的。人心所向：民众所归向所拥护的。这是一个褒义词，用在这里不恰当。以暴易暴：以残暴的统治代替残暴的统治，这是一个贬义词，甲来形容英国警方的行动，不正确。登堂入室：比喻学识由浅入深，逐步达到很高的成就。由词义看，选项 D 项正确。

22.下列各句中，句意明确，没有语病的一句是：
A.在适当的阶段对所学知识进行及时的总结，是李波同学取得优异成绩的一条成功经验。
B. 《哈利波特》这部科幻大片对我来说有较大的兴趣。
C.一则小品的好坏，不仅在于构思的巧妙，语言的诙谐幽默，还要考虑观众的文化背景和历史传统。
D.在市场取向的社会环境中，借由文化创意产业发展不那么庸俗化和低劣的产品，早已不是一件令人大惊小怪的事。
【解析】D。A 项，句子中"成功经验"与"优异成绩"语义重复，应去掉"成功"。B 项错在颠倒了主客体的关系，应该是我对科幻大片有兴趣。C 项中"小品的好坏"与后文所说的"构思的巧妙，语言的诙谐幽默"不相对应，后者都是"好的标准"，应将"构思的巧妙，语言的诙谐幽默"中的"的"改为"是否"。

23.下列各句中，句意明确，没有语病的一项是：
A.美国哈佛大学一位名叫理查德·哈斯的天体物理学家和一位地质学专家领导的科研小组
正在对一块陨石进行研究。
B.在世界主要文明中，唯有日耳曼民族的起源不详，他们确切的史料起始于纪元前半个世纪罗马人的征讨。
C.刚发行的这期《老年周刊》，以大约一半的篇幅，对老年人关注的饮食问题进行了重点采访和报道。
D.为和平解决朝鲜核问题，目前国际社会正采取了多种措施协力斡旋调解。
【解析】B。选项 A：句子存在歧义，究竟是一位地质学专家领导的科研小组这个团队外加美国哈佛大学一位名叫理查德·哈斯的天体物理学家在进行研究，还是美国哈佛大学一位名叫理查德·哈斯的天体物理学家和一位地质学专家共同领导的小组在进行研究，不明确。C 项：顺序不对，"对老人关注的饮食问题"采访在前，"以大约一半篇幅"报道在后。D 项：前后时态不符，"目前"和"正"表示尚在进行，"了"表示已经结束。选项 B 正确。

24. 下列各句中没有语病的一句是(B)。
A. 一篇议论文观点正确、论据充分、结构完整，是衡量其好坏的重要标准
B. 由于《古文观止》具有特色，自问世以后近三百年来，广为传布，经久不衰，至今仍不失为一部有价值的选本
C. 采取各种办法培养餐饮业服务人员的水平，尤其是青年同志的水平，是当务之急
D. 市领导在检查某市属国营企业工作时，提醒他们要向竞争对手南方企业学习

25. 从以下各句中找出没有语病的一句是(B)。
A. 努力学习文化知识与否，这是衡量一个青年学生愿意为四化贡献的大问题。
B. 在一次战斗中，他负伤了。
C. 研究表明，《红楼梦》作者是高鹗和曹雪芹合作完成的。
D. 代表们在经济工作会议上的讨论发言，很值得我们注意重视。

26. 请找出有歧义的一句是(B)。
A. 在古代，黄河流域的自然环境是很优越的
B. 在座的教师和同学都以热烈的掌声欢迎这位英雄的父亲和他的小儿子
C. 殷代以后，黄河中下游流域成为我国开发最早的地
D. 黄河流域成为中华民族成长的摇篮

29.咬文嚼字有时是一个坏习惯，_____这个成语的涵义通常不很好，但是在文学，无论阅读或写作，我们_____有一字不肯放松的谨严，文学借文字_____思想感情；文字上面有含糊，就显得思想还没有_____，情感还没有凝练，咬文嚼字，在表面上像只是斟酌文字的分量，在实际上就是_____思想和情感，从来没有一句话换一个说法而意味仍完全不变。
依次填入划横线部分最恰当的一项是 (D)

A. 虽然必需 表示 精确 调动　　B. 所以 必需 表示 透彻 调整
C. 虽然必须 表现 精确 调动　　D. 所以 必须 表现 透彻 调整

31-35 片段阅读{共 5 道找到 2 道}

31.我不幸偶尔看了一本外国的讲论儿童的书，才知道游戏是儿童最正当的行为，玩具是儿童的天使。于是二十年来毫不忆及的幼小时候对于精神的虐杀的这一幕，忽地在眼前展开，而我的心仿佛也同时变成了铅块，很重很重地堕下去了。但心又不竟堕下去而至于断绝，他只是很重很重地堕着，堕着。我也知道补过的方法的：送他风筝，赞成他放，劝他放，我和他一同。我们嚷着，跑着，笑着。——然而他其实已经和我一样，早已有了胡子了。

下列不能从这段话中得出的一项是：

A."我"曾经阻止过"他"正当的游戏行为

B."我"为自己二十年前的愚蠢行为感到愧疚

C.二十年后"我"的忏悔对于"他"已无实际意义

D."我"在小时候也没放过风筝

【解析】D。从片段中"幼小时候对于精神的虐杀的这一幕"，可知"我"曾经阻止过"他"正当的游戏行为，所以 A 正确；从"心也仿佛同时变了铅块，很重很重的堕下去"可以体会出"我"为自己二十年前的愚蠢行为感到愧疚，所以选项 B 正确；从"我也知道补过的方法的"以及"然而他其时已经和我一样，早已有了胡子了"可知，二十年后"我"的忏悔对于"他"已无实际意义，所以选项 C 正确；D 项属于无中生有。

32、目前人造关节所用的材料不外乎金属和塑料两大类。由于人体内钾、钠、氯等化学物质可能使金属材料腐蚀生锈，塑料老化，所以选用的金属和塑料的化学性质必须高度稳定。

这段话的主要观点是(　　D　　)。

A. 人造关节必须用金属制造

B.　塑料人造关节容易老化

C.　人体丙钾、钠、氯等化学特质很活跃，有腐蚀作用

D. 制造人造关节必须选用化学性质高度稳定的金属和塑料

36-40 大阅读{共 5 道找到 5 道}

金属历来都是通过采矿、冶金制取的，可是 80 年代初期，科学家发现在聚乙炔中加入强氧化剂或还原剂后，它的导电性能大大提高。因为这种塑料具有金属的一般特性，所以人们称它为"人造金属"。近年来，它的发展极为神速，人们又先后研制成功了聚苯乙炔、聚苯硫醚和聚双炔类等。这种人造金属不仅具有金属光泽，还能导电传热，其用途十分引人瞩目。

"人造金属"最奇特的功能是它的导电性。与普通塑料不同的是，"人造金属"塑料具有一种独特的线型结构，许多同样的分子能奇妙地结合起来，并带有较多的"自由"电子，这就使原来的塑料改变了物理性能，能够导电。它的导电率比铜、银还要高。普通金属的导电性，随着温度的降低而增大，在接近绝对零度时成为超导，但这种低温度很难得到。而人造金属却相反，随着温度升高，外围"自由"电子释放越来越多，因此导电性增大，在常温下呈现出超导电性能。实现超导，由低温变成常温，这是人造金属创造的一大奇迹，是科学家梦寐以求的目标，用超导体制造的发电机，它的效率可以从 30%提高到 98%，超导电线将使远距离无损耗输电的设想成为可能，使火车悬浮在轨道上高速运行，也将使有控热核聚变反应成为现实，最终解决能源问题。人造金属的另一突出贡献是，用它制成的新型电池代替笨重、硕大的铅蓄电池，可以使人们长期用蓄电池作为汽

车动力有了()①的可能。人造金属电池可提供相当于常规电池 10 倍的电力，不需要维修，充电次数可达 1000 次以上，使用寿命比铅蓄电池长 4～5 倍，而且不会污染环境。
人造金属在外压和光的作用下，能产生电磁效应，把它装在扩音器上，能将声音放大；把它放在红外摄像机上，在红外热能作用下，也能产生工作电流进行录像。此外，人造金属弹性大、易加工、重量轻、耐磨蚀性能好、强度高、成本低。

27.在文中的①里填一个最适当的词语(B)。
A.希望　B.实现　C.成功　D.盼望

28.下列判断正确的一项是(C)。
A."人造金属"和普通金属的制作方法不同，但原料相同
B.强氧化剂是制取"人造金属"的重要材料之一
C."人造金属"能够导电传热，因此具有金属光泽
D."人造金属"具有金属的一切性质

29.下列对"人造金属"的用途判断正确的是(A)。
A.用"人造金属"制成的发电机，效率可以从 30%提高到 98%
B."人造金属"的超导功能实现了有控热核聚变反应
C."人造金属"电池充电一次，就可提供相当于常规电池的 10 倍的电力
D."人造金属"可以直接成为红外摄像机的工作电源

30.下列对"人造金属"导电性判断正确的一项是(C)。
A."自由电子"改变了塑料的物理性能，因而能够导电
B.在接近绝对零度的相同条件下，"人造金属"仍比普通金属导电率高
C.温度越高，导电性越强
D."人造金属"实现超导的尝试要求是常温以下

31.下列判断正确的一项是(C)。
A."人造金属"完全可以取代普通金属
B."人造金属"的制取带来了金属制造业的革命
C."人造金属"的主要经济效益是导电性强
D."人造金属"可以创造新能源

41-50 定义判断{共 10 道找到 7 道}
41.两个以上的物品环绕一个中心组合在一起。两边平衡，重量或吸引力(包括形状、色彩等方面的吸引力)都有同等的分量，使人产生一种宁静的感觉，这就叫做均衡。
根据定义，下列不属于均衡的是(C)。
A.在儿童公园中，有一种跷跷板，跷跷板两头坐着两个一样重的小孩，两人坐的位置与中心距离相等
B.人体中线两边各有一只眼睛，一只耳朵，一个鼻孔，一边脸，一手一脚
C.某模特身上穿着银灰色的套装，脚上穿着一双米黄色的皮鞋，肩上背着绿色的休闲包

D.达·芬奇的名画《最后的晚餐》，画面是一个长方形，以耶稣为中心，门徒在他两边，人数相等，两边的人与耶稣的距离也相等，两边墙上的背景也相同

42.辩论是指双方都用一定的理由或证据指出对方见解的矛盾或错误，并论证自己对事物或问题的看法的正确。
根据上述定义，下列选项中，符合辩论构成要件的是(C)。
A.辩论双方的目的是指出对方见解的错误
B.辩论的结果是双方的观点都正确
c.双方都必须发表自己的见解
D.双方的见解必须存在错误

43.诋毁商誉行为是指经营者通过捏造、散布虚假事实等不正当手段，损害竞争对手的商业信誉和商品声誉，削弱对手竞争能力的行为。
根据上述定义，下列选项中不属于诋毁商誉行为构成要件的是(A)。
A.散布具有故意诋毁性质的言论
B.竞争对手受到了削弱
C.客体是同业竞争者的商业信誉和商品声誉
D.经营者采用了捏造、散布虚假事实的手段

44.政治表达是指公民在行使政治权利的过程中，通过宪法手段和适当的机会来表示自己的政治态度，从而影响政府决策。 （B）
根据上述定义，下列不属于政治表达的是( )。
A.政治言论
B.在家里看新闻联播，然后高谈阔论
C.示威游行
D.民众代表为了维护民众的选举权利而上访

45、意识形态：在一定的社会经济基础上形成的代表了某一阶级或社会集团的利益的系统的思想观念。
下列属于意识形态的是：
A.虽然本周股市低迷，但大部分股民都相信下周股票一定会上涨
B.某省文学艺术界联合会号召大家在新时期要抵制低俗文化，净化文化环境
C.摄影师小韩在某知名论坛上发布了一组某藏族贫困小学生艰辛求学的照片，号召大家为其捐助，许多人纷纷回应，在网上引起了轩然大波
D."嫦娥一号"成功发射那一刻，举国上下欢呼庆祝
【解析】B。本题定义中的关键词是"系统的"，而 A 项、C 项和 D 项都不是系统的思想观念。A 项：股民对下周股市的看法，即这种想法是暂时性的。C 和 D 的主体也不符合定义，不是在一定社会经济基础上形成的某一阶级或集团。只有 B 符合定义。

46、自我实现预期：当人们对后果有期望或期待时，就会引发某种行为，预期可以通过自我暗示或他人暗示形成自我鼓励或他人鼓励，对激发与调动潜在的能力起到一定的作用。积极的预期会产生积极的结果，消极的预期则产生消极的结果。
下列现象不属于"自我实现预期"的是：
A.她的同学都说她很漂亮，我也越看越觉得漂亮了
B.他一直担心自己性格内向而通不过面试，结果在面试时他特别紧张而被淘汰
C.星座书上说她今年学业不顺利，于是她就颓废消极，结果期末考试真的没通过
D.亲戚朋友都赞许他很聪明，将来一定能考上名牌大学，他受到鼓励后学习更加努力，结果考上了北京大学

【解析】A。本题定义中的关键部分是"由于人们对后果有期待而引发某种行为，从而对结果的实现产生作用"。A 项并没有说因为期待她漂亮而使其变漂亮。

47、争议最大的问题是：植物如何做出这样的反应呢？人类和其它高级动物通过神经系统和大脑整合来自其所处环境的信号，并做出反应。但植物没有神经系统，没有大脑，因此肯定是通过其他途径做到的。最有可能的解释是，它们的反应依靠某种激素和电子信号的接收、转换和反馈系统来协调。

从上文中可以推出，接下来，作者最可能表述的问题是：

A.动物如何对外界刺激做出反应的具体描述

B.动物和植物对外界刺激的敏感度不同

C.对外界刺激，植物依靠某种激素和电子信号协调做出反应的相关研究

D.相关科学家在植物对外界刺激的反应问题上存在巨大分歧

【解析】C。题干中最后一句话说，植物是依靠某种激素和电子信号的接收、转换和反馈系统来协调而对外界环境作出反应。因此，接下来应是植物对某种激素和电子信号协调作出反应的相关研究。

51-60 逻辑推理{共 10 道找到 4 道}

51、.有 9 张纸牌，分别为 1 至 9。甲、乙、丙、丁四人取牌，每人取 2 张。现已知甲取的两张牌之和是 10；乙取的两张牌之差是 1；丙取的两张牌之积是 24；丁取的两张牌之商是 3。请说出剩下的一张是什么牌？(C)

A.6 B.3 C.7 D.4

52、某研究所对该年上年度研究成果的统计显示：在该所所有的研究人员中，没有两个人发表的论文的数量完全相同；没有人恰好发表了 10 篇论文；没有人发表的论文的数量等于或超过全所研究人员的数量。

如果上述统计是真实的，则以下哪项断定也一定是真实的?(B)。

Ⅰ．该所研究人员中，有人上年度没有发表 1 篇论文。

Ⅱ．该所研究人员的数量，不少于 3 人。

Ⅲ．该所研究人员的数量，不多于 10 人。

A．只有Ⅰ和Ⅱ B．只有Ⅰ和Ⅲ C．Ⅰ、Ⅱ、Ⅲ D．只有Ⅰ

53、现代的这个主导信仰有一项不可抗拒的吸引力：当你越快取得某样想要的东西，就越保证能得到另一样想要的东西。说它具有吸引力还真的有点疑问，因为这些说辞完全越过伦理的考量；无须任何牺牲或克己；相反的，我们有科技的协助不断向和平与富裕之路迈进，而这所需的一切就是我们不应表现愚蠢、非理性而伤害自身。

根据以上文字，下列推断不正确的一项是：

A.现代的主导信仰超越了伦理的范畴

B.现代主导信仰崇尚自我、理性、科学

C.作者对于现代主导信仰的潜在态度是质疑的

D.科技之路最终将通向和平与富裕

【解析】B。根据"因为这些说辞完全越过伦理的考量"可以推知 A 正确；根据"说它具有吸引力还真的有点疑问"可以判断 C 正确：根据"相反的，我们有科技的协助不断向和平与富裕之路迈进，而这所需的一切就是我们不应表现愚蠢、非理性而伤害自身"判断 D 正确，B 不符合题意。

60、.一家人共有兄弟姐妹七人，但只知道甲、乙、丙、丁、戊、己、庚七个人中如下情况：(1)甲有三个妹妹；(2)乙有一个哥哥；(3)丙是女的，她有两个妹妹；(4)丁有两个弟弟；(5)戊有两个姐姐；(6)己也是女的，但她和庚没有妹妹。
请问，这七个人中谁是男性谁是女性？(D)
A.乙、丁、戊、庚为男性，甲、丙、己为女性
B.甲、乙、丙、庚为男性，丁、戊、己为女性
C.甲、乙、戊、丙为男性，丁、庚、己为女性
D.甲、乙、戊、庚为男性，丁、丙、己为女性

61-65 类比推理{共 5 道找到 5 道}

1、林冲：水浒(B)
A. 范进：官场现形记　　B. 贾宝玉：红楼梦
C. 闰土；祝福　　D. 吴承恩：西游记

2 守株待兔：望梅止渴(C)
A. 唇亡齿寒：鸡鸣狗盗　　B. 闻鸡起舞：指鹿为马
C. 掩耳盗铃：拔苗助长　　D. 不寒而栗：不学无术

3、世界环境日：6 月 5 日（ A ）。
A. 地球日：4 月 22 日　　B. 中国植树节：3 月 1 日
C. 世界无烟日：5 月 30 日　　D. 世界艾滋病日：2 月 1 日

4、大海：鱼 （ A）。
A 杆天空：小鸟 B 杆大地：高山
C 杆猪：森林 D 杆果子：核

5、成功：失败（ C ）。
A 杆开始：中断 B 杆幸福：悲哀
C 杆希望：失望 D 杆喜欢：仇恨

91-100 资料分析{共 10 道找到 5 道}
(二)根据下表提供的信息回答 116～120 题。

2008 年某市的一家沃尔玛电器店一周市场行情表单位：元

品类	品牌型号	原价	现价	涨跌
彩电	长虹 PT4209	16990	10990	6000

	长虹 LT4018	19990	12990	7000
	长虹 LT4219B	22990	14990	8000
	HPC LWD40－SI	13800	11988	1812
	HPC PP－42SC	11800	9966	1834
小家电	格兰仕微波炉 G8023ETL－X8	1198	958	240
	格兰仕微波炉 C18A－DP	498	188	310
	美的微波炉 KJl7C－M	596	299	297
	冰箱 伊莱克斯 BCD－206E	2200	1499	701
	康拜恩 BC－50D	510	288	222
	荣事达 BCD－110	688	410	270
洗衣机	小天鹅 XPB20－15B	299	88	211
	美菱 XPB65－768SM	633	288	345
	三洋 XQB50－149	980	788	192

厨卫	老板 907XT	1217	700	517
电器	伊莱克斯 198－EA31	2190	998	1192
	万和 JSQl6－8A	888	488	400
数码	索尼数码摄像机 DVD803	8258	7886	372
	索尼数码摄像机 HC21E	3329	3143	186
	柯达数码相机 C360	2299	3088	789
电脑	惠普笔记本 2226	7999	7299	700
	海尔笔记本 H40	5999	5499	500
空调	长虹 KFR－23GW/A(05)	1680	1297	383
	科龙 KFR－26GW/S2F	2860	2393	467

116.该周沃尔玛商店中涨跌变化率最低的电器为(B)。
A.长虹 LT4219B B.HPC PP－42SC
C.伊莱克斯 198－EA31 D.美的微波炉 KJ17C－M

117.该店中原价超过 5000 元的电器有多少种？(D)
A.5 B.6 C.7 D.8
118.平均价最低的电器为(A)

A.洗衣机类　B.冰箱类
C.小家电类　D.厨卫电器类

119.现价排名前 3 名电器的原价之和高出现价排名后 6 名电器原价之和的(D)倍。
A.6.01 B.16.72 C.9.41 D.18.91

120.根据上表，下列说法正确的是(C)
A.彩电价格的涨跌率高于其他品类电器
B.洗衣机的涨跌率均低于小家电的涨跌率
C.数码的现价高于空调的原价
D.涨跌额越高的电器，销售量越高

金融常识
1、银行汇票 1000 以上
2、存款原则。。。。 等记不清

题目来自各省市真题，有贵州，浙江，云南，江西等。。

2.30 顺德农商银行笔试经验

本文原发于应届生 BBS，发布时间：2012 年 12 月 29 日

2012 年 12 月 29 日，在冷空气来临前夕，顺德农商银行赶在了大面积降温前组织了 2013 年招聘笔试。来自全国各地的应届毕业生（含暂缓就业的往届毕业生）1493 人（其中 998 人为顺德生源，其他地方总数最多 10 人地方性农村金融机构嘛）集中在顺德职工中专学校（很近，顺德汽车客运总站下车，过天桥右转就可以进入桃园路，直走 300M 左右就到了 ）。那么下面，就是大家关心的啦。

首先，是准考证问题。现场发现一些人忘记网申了，以为农信社专场或支行面试过了就可以领准考证，事实上，所有人都要网申，否则系统没有记录，就无法考试啦。考试时间两个小时，9:30-11:30，务必要注意时间，监考挺严的，时间到了就不能动笔了，有人因为没有涂完答题卡哭了

其次，是题型。印象中是这样的：
一、数列题，解法主要涉及到两两做差、倍数+等差、分数通分成等差。。。。
二、数学运算，有追及问题（相遇了多少次，分别距 AB 地多少米，求两地距离）、浓度问题（一杯盐水，倒了一

定容量后加水，如此几次，求最终浓度）、几何（直角三角形面积和周长相等，两条边的和已知，求面积）、数字、扑克牌等等。。。
三、选词填空。。。
四、类比推理。。。
五、图形（擦，五个全是折盒子的题！！！ 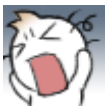 ）。。。
六、判断推理。。。
七、阅读理解。。。
八、常识（包括金融、法律、银行等等）。。。
九、材料分析（第一个材料全部得经过计算对比，第二个材料说消费结构的）。。。
好像差不多是这样了。。。
最后，笔试结果据说 10 天后公布，希望有机会面试~\(≧▽≦)/~啦啦啦

2.31 清远农信社 笔试真题和答案详解

本文原发于应届生 BBS，发布时间：2012 年 1 月 16 日

全部都是凭记忆在百度搜题对答案时，牵扯出来的，可能会记错一些题目...
答案和真题都来自五湖四海的网站，也可能有错漏...

特地标出原题的来源，好让师弟师妹往后参考复习时有点复习方向和思路，祝大家好运！！

欢迎各路英雄补充和纠错更正....

67.政治社团：指的是在社会政治生活中，按照特定的利益集合在一起，有组织地参与、影响政府政策制定、变动和执行过程的社会团体。

下列不属于政治团体的一项是（ ）。

A.为了反映和维护工人群众利益，协调工人与国家、集体之间关系而建立的同业工会

B.维护和反映高校学生的利益与要求，并沟通政府与高校学生的联系的全国学联

C.每星期到教堂去的人们自发组成唱诗班

D.中国共产主义青年团

C【解析】按照题意，政治社团应该是相对于社会政治生活而言的，必须要参与影响政府政策的制定、变动和执行过程。显然，唱诗班不是政治生活中的组织，也不够参与、影响政策的制定、变动和执行过程。故选 C。

70.漏税：指纳税人并非故意未缴或者少缴税款的行为。对漏税者税务机关应当令其限期照章补缴所漏税款；逾期未缴的，从漏税之日起，按日加收税款滞纳金。

根据上述定义，下列情况中属于漏税行为的是（ ）。

A.杜×开了一家书店，税务部门规定对他的税款实行查账征收。当顾客不要求开发票时，他就不开发票；而当有大笔交易并且客户要求开发票时，他就将发票客户联撕下来，客户联与存根联分别填写，客户联上按实际数字填写，而存根联上则填写较小的数字

B.某著名歌星在某城市举行了一场个人演唱会，票房收入高达 40 万元，根据演出协议，这位歌星拿到了票房收入 25%约 10 万元。第二天，该歌星又开赴另一城市演出去了

C.张大伯是一家小商店的店主，主要经营日用百货，税务管理部门核定他每月缴税款 500 元，他每个月都准时到税务局主动缴纳税款，但上个月由于家中出了事情，几乎没有营业，当然也就没有什么赢利，因此他就没有到税务局去交纳税款

D.黄某是一个屠夫，他干这一行已经好多年了，最近猪肉紧缺，价格上涨很快，县物价局对猪肉作了最高限价。由于购买生猪的价格又很高，他们的利润很低。为此，黄某对税务征管员说，如果政府不取消限价，他们就不缴纳税款

70.B【解 析】漏税这一定义十分简单，要做这道题，其实只要注意一点——“并非故意”——就足够了。在题中列举的四个事项中，都涉及到没有缴纳或拒绝缴纳税款的问 题。但是第一个事例中，杜×显然是故意的，他的行为不再是漏税的范畴，而属于逃税的范围。第三个事例，张大伯因为没有营业而不缴纳税款，它并不是不知道该 缴纳税款，所以也是故意的；第四个事例中的黄某与第三个事例中的事情有点类似，但它不仅不是漏税，而像是抗税了。只有第二个事例，该著名歌星也许是不知道 自己应当缴纳个人所得税，也许认为这笔税款应当由举办方支付，他没缴纳税款并非是故意的，根据定义，他这种行为显然属于漏税行为。因此，正确答案应当为 B。

2008 年广东公务员行测

21 当浮力大于物体所受的重力时，物体上浮，（ ）物体下沉。

A 反之 B 相反 C 否则 D 反而

21. A 反之，与上述情况想法；如用“相反”、“否则”、“反而”，则造成指代不明。

22 到底转产什么得赶紧定下来，作为厂长，办事更要（ ）。否则就会失去大好时机。

A 果敢 B 果断 C 干脆 D 稳妥

22. B 果敢，当机立断，敢作敢为。果断：有决断，不犹豫。干脆，直截了当，爽快。稳妥，稳当。根据题意，B 符合。

23 这些（ ）党纪国法的人已经堕落为社会的蛀虫，人民的罪人，面临的将是严肃的法律（ ），怎么还会异想天开地要求保留党籍呢？

A 违反 制裁 B 违犯 惩罚 C 违犯 制裁 D 惩罚

23. B 违犯和制裁分别包括了违反和惩罚的意思，语气更强。

24 改革开放以来，中国农学会（ ）“献神、创新、求实、协作”的宗旨，始终不渝地坚持以推动农业科技进步、促进农村发展为己任，大力开展学术交流和科技普及，积极（ ）和举荐人才，为提高广大农民科技素质、加快农业进步作出了重要的贡献。

A 继承 出谋划策 B 继承 建言献策 C 秉承 建言献策 D 秉承 出谋划策

24. C 秉承：接受；承接。继承：继续做前人的事业。出谋划策：制定计谋策略。建言献策：提出建议，进献计策。选 C 项更符合题意。

25 将选项中的词语依次填入下列各（ ）最恰当的一组是：

人人都有心中最值得（ ）和喜欢的地方，或许是城市小巷，或许是山林大川，总会有个地方值得你去向往。

他不顾刺骨的寒冷跳进河中，救上三名落水儿童，全体师生都在（ ）他英勇救人的事迹。

A 留念 传诵 B 留念 传颂 C 留恋 传诵 D 留恋 传颂

25. D 留恋：非常舍不得，非常眷恋。留念：留作纪念。传诵，流传诵读。传诵，传播颂扬。则留恋和传诵更符合题意，所以选 D

48、军官：上校

A. 教师：教授 B. 警察：狱警 C. 工人：经理 D. 白酒：红酒

48 A 上校和教授分别是军官和教师的一种，排除 C 和 D，狱警只是警察不同性质的分类，而教授和上校则都是特别的称谓，选 A

49、鼓掌：握手

A 胆怯：心细 B 登高：看清 C 写字：洗脸 D 奔腾：奔驰
49 C 鼓掌和握手都是用手完成，写字和洗脸也是用手完成

50、生命：童年
A、蛾：蛹

B、足球赛：决赛
C、太阳：日出
D、故事：情节

50 A 童年是生命的最初部分，蛹也是蛾生命的最初部分

51 中医：号脉
A. 西医：手术
B. 电脑：打字
C. 画家：染料
D. 调查：取样

D【解析】题干中号脉是中医一种诊断方法，选项 D 中取样是调查的一种方法。

52 压强：面积

A 距离：速度 B 产量：质量 C 电流：电压 D 效率：时间

52 D 面积越大，压强越小，二者成反比，符合的只有 D

“十五”以来，广东省的产业集群发展迅速，特色产业已成为广东省经济持续高速增长的新亮点。据统计，2006 年广东省特色产业基地工业产值达 4930 亿元，约占全省工业总产值的 10%；基地的高新技术产品产值 1650 亿元，占全省高新技术产品产值的 11%。全省特色产业基地的经济增长幅度，明显高于当地经济增长的平均幅度。2006 年，广东省特色产业基地的工业总产值，比 2005 年增长 20.3%。与此同时，各特色产业基地占地经济总量的比重逐步加大，有些基地已占到当地工业总产值的 30%以上。如湛江海洋特色产业基地的工业总产值，2006 年已占湛江市工业总产值的 33%；阳江五金刀具特色产业基地 2006 年工业总产值占了全市工业总产值的 31%；云浮禽畜生物制品特色产业基地 2006 年工业总产值占当地工业总产值的 38.5%；国家级肇庆金属新材料产业基地，有高新技术企业 19 家，占全市高新企业的总数 17.7%，基地工业产业总值占全市工业总产值近 20%。

86．2005 年广东省特色产业基地的工业总产值是多少？

A4930 亿元 B4098 亿元 C3929 亿元 D2145 亿元

86 B，4390÷(1+20.3%)≈4098 亿元

87．2006 年广东省特色产业基地的高新技术产品产值约占特色产业基地工业总产值的比重是多少？

A38.5% B33.5% C30% D20.3%

87 B，1650÷4930≈33.5%

88．根据上述材料，2006 年特色产业基地占当地工业总产值比重最高的是

A 湛江海洋特色产业基地　B 阳江五金刀具特色基地

C 云浮禽畜生物制品特色产业基地　D 肇庆金属新材料产业基地

88 C，A 项为 33%，B 项为 31%，C 项为 38.5%，D 项为 20%，最高的为 C

89．2006 年，广东省高新技术产品产值占全省工业总产值的比重约是多少？

A38.5%　B32.9%　C30.4%　D20.3%

89 C，广东省高新技术产品产值为 1650÷11%=15000 亿元。全省工业总产值 4930÷10%=49300 亿元。比重为 15000÷49300≈30.4%。

90．根据所给材料，下列说法正确的是

A2006 年，肇庆市高新技术企业总数 19 家

B2006 年，阳江五金刀具厂产值占阳江市工业总产值的 31%

C2006 年，云浮禽畜生物制品特色产业基地总产值占该市总产值的 38.5%

D2006 年，湛江海洋特色产业基地的工业总产值，占该市生产总值的比重小于 33%

2008 年 山东行测

11、悲观的人抱怨风,乐观的人期盼风的转向,现实的人调整帆。爱就是要冒没有回报的风险，希望就要冒失望的风险，但之所以要冒险就是因为生命中最大的危险就是一点风险不冒。乐观主义者和悲观主义者的区别非常好笑，前者看到的是面包圈，后者看到的是那个窟窿。

对这段文字概括最恰当的是（ ）

A、乐观与悲观

B、乐观主义者与悲观主义者

C、面包圈与那个窟窿

D、生活中的哲理

12、一位长者对一个青年说："批评和侮 辱，就跟泥巴没什么两样。你看，我大衣上的泥点，是刚过马路溅上的。当时擦一定会很糟，所以就等到泥巴干了再去处理。"但是，任何比喻都是蹩脚的，假如泥 点变成了油漆，大衣变成了玻璃，再依据上面比喻中的逻辑，就适得其反。生活给我们准备了各种各样的逻辑，他们互不相同，也许还会打架。而我们奉行什么样的 逻辑，全取决于自己。

最适合本段文字标题的是：（ ）

A、异杂逻辑

B、批评与侮辱

C、事物具有辩证性

D、生活中的逻辑不是单一的

13、由于"鸟巢"和别的建筑不同，"东倒 西歪"的柱子结构，交线非常复杂，对焊接技术的要求和难度都非常高。那些经过培训、优中选优的焊工们，不但优质高效地如期完成了任务，而且在"鸟巢"每条 焊缝边上，都镌刻了自己的名字。用管理人员的话说，让无数普通焊工在这项世人瞩目的奥运工程中留下自己的微小痕迹———也许公众没有机会看到，却永不会磨 灭。

对这段话理解最恰当的是（ ）

A、让建设者留下自己的名字，是一个温暖人心的举动

B、对于建设者来说，就是要抬头挺胸签下自己的名字

C、建设者签名，是对历史的负责，也是对自己人生的负责

D、普通焊工在奥运工程中留下自己的痕迹

14、从清朝初期至新中国成立之前，由于自然灾害、战乱等原因，迫于生计 2000 万山东人相继踏上了地域辽阔、资源丰富的关东大地。电视连续剧《闯 an 关东》是一部表现了山东百姓迫于生存闯荡东北的历史传奇故事。通过朱开山一家闯关东的经历,浓缩了从 1904 年至 1931 年"九·一八"爆发的历史,通过对一个普通人家闯荡历程的追踪,完成一个小业到大业、小人物到大英雄的塑造,讴歌自强不息、艰苦奋斗、勤劳勇敢、百折不挠的民族精神。这部剧深深写透了民族的魂魄，抓住了民族的品格。

这段文字主要说明（ ）

A、朱开山一家跌宕起伏的命运抓住了观众

B、作品把"家族史"和"社会史"很好的融合在一起

C、以百年传奇故事映照中华民族精神

D、闯关东人身上所体现出来的山东精神

17、1924 年第 8 届奥运会在巴黎举行，主办者第一次将参加者集中安置在特意建造的木制房屋中，这就是最早的奥运村。从 1932 年洛杉矶奥运会开始，为各国参赛人员提供奥运村成了一个传统。从首届现代奥运会到 20 世纪末，美国是举办现代奥运会次数最多的国家，其中包括 4 届夏季奥运会和 3 届冬季奥运会。20 世纪的两次世界大战，使原拟在 1916 年、1940 年、1944 年举行的第 6 届、第 12 届和第 13 届奥运会被迫取消。按照古代奥运会旧制，凡因故未能举行的奥运会也要在运动史上排下序列。

对这段话的准确概括是（ ）

A、奥运村

B、奥运点滴

C、被迫取消奥运会

D、举办现代奥运会次数最多的国家

11.【答案】A。文段第一句指出对事物抱有不同态度的人对待同一件事情处理方式也不同。第二句则主要讲乐观与悲观相互依存的关系,如“希望就要冒失望的危险”。第三句则是通过“前者看到的是面包圈,后者看到的是那个窟窿”的比较,得出悲观与乐观两种态度的不同。综合看,三句都是围绕乐观与悲观来展开叙述的,B 选项说的是悲观和乐观的人,不是本段强调的重点。所以正确答案为 A。

12.【答案】A。先从泥巴的比喻出发来指出一种逻辑方式,即“当时擦一定会很糟,所以就等到泥巴干了再去处理”,接着又用类似的比喻“泥点变成了油漆,大衣变成了玻璃”来否定这种逻辑,说明生活中逻辑是纷繁多样的,即使看似相似,但实屑两种逻辑是不同的。因此得出文段中的“生活给我们准备了各种各样的逻辑,它们互不相同,也许还会打架”。综观全文是在讲逻辑。所以排除 B、C 项,又由于该题要求的是文字标题,需要语言简洁，,概括全面,因此 A 项是最佳答案。

13.【答案】C。对于“鸟巢”这样伟大的建筑,离不开劳劝者的智慧和血汗,因此他们镌刻下的名字,既能留下永久的纪念,又是对普通劳劝者的尊重。C 项当中的“对历史负责”就是“优质高效地如期完成了任务”,“对自己的人生负责”也能从镌刻自己的名字当中得出。所以正确答案为 C。

14.【答案】C。本题的主题句是最后一句,即“这部剧写深写透了民族的魂魄,抓住了民族的品格”,所以正确答案为 C。

17.【答案】B。本题的内容较为松散,并无逻辑可循,也没有突出去叙述某一方面的事情,只是对奥运会的一些陈述,如说奥运村、举办奥运会最多的国家和哪几届奥运会被取消等。所以本题选“奥运点滴”比较合适。

81、 数字控制具有准确性，也具有高效性；不仅适用余简单的批量工作，而且适用于复杂的单间工作；不仅讲标准、讲程序，而且讲规范、讲信用，一旦操作违反了设计 的路线，数控就会自动做出反应，“命令”正处于工作状态的各个环节嘎然而止。制度则是规范行为、统一方向、提高效率的。管理靠制度，制度如数控。

由此得出（ ）

A、管者，拘束之意也，具有刚性，是一种硬约束

B、制度是管的要义所在

C、没有制度，就导致各行其是，远离甚至背离预先设定的目标

D、没有制度就失去了成员需要共同遵守的办事规程或行动准则

82、2007 年 6 月宣布，他们用小鼠皮肤细胞培养出诱导性多功能干细胞，这些诱导性多功能干细胞能产生身体内包括卵子和精子在内的所有细胞，具有与胚胎干细胞相同的功效。同年 11 月，两个小组再次报告说，他们成功地用人类皮肤细胞培养出了诱导性多功能干细胞，

由于这项研究解决了胚胎干细胞研究所面临的伦理问题。

由此不能得出的是（ ）

A、用人类皮肤细胞仿制出胚胎干细胞

B、今后将彻底改变干细胞研究的科学与政策

C、今后将为生物医学研究开辟新的方向

D、伦理问题余生物医学研究方向关系不大

83、9 个人组成投票体，民主地决定各种议案，议案获得通过需要 5 票或 5 票以上。此时每个人的权利均等。一旦其中出现 5 个或 5 个以上的人结盟，那么其余的人实际上已被出局。若 9 个人形成 4 个联盟，人数分别为 3、3、2、1，每个联盟的权利不再相等。

由此推出结论（ ）

A、人数分别为 3、3、2 的权利相等，人数为 1 的联盟权利为 0

B、若 9 人形成 3 个联盟，这 3 个联盟的人数分别为 4、3、2

C、若 9 人形成 3 个联盟，各联盟拥有的权利相等

D、人数分别为 3、3、2 的权利相等，人数为 1 的联盟权利为 1

84、已知：（1）、如果甲和乙是肇事者，丙就不是肇事者；（2）、如果丁是肇事者，那么乙就是肇事者；（3）、甲和丙都是肇事者 由此推出（ ）

A、乙和丁都是肇事者

B、乙和丁都不是肇事者

C、乙是肇事者，丁不是肇事者

D、乙不是肇事者，丁是肇事者

85、假定一个人群只有两个人 A、B 构成，A、B 均知道一件命题 P，P 是 A、B 的知识，但此时 P 还不是他们的公共知识。当 A、B 双方均知道 P，并且他们各自知道对方知道自己知道 P……这是一个无穷的过程。

由此推出（ ）

A、P 与 A、B 之间是公共知识

B、P 与 A、B 之间是基础知识

C、P 与 A、B 之间是通用知识

D、P 与 A、B 之间是同一知识

81.【答案】C。这段文字阐述的是制度对于管理的重要性,由文段可以推出 C 项。D 项不需推测即可得出,所以不选。

82.【答案】D。从最后一句话“这项研究解决了胚胎干细胞研究所面临的伦理问题”可以推出伦理问题与生物医学研究方向有较大的关系。

83.【答案】A。因为人数为 1 的联盟与其他任何一个联盟组合,对选票的结果都没有实质的影响,所以其权力为零。

84.【答案】B。各条件可简写为(1)甲∧乙→丙;(2)丁→乙;(3)甲∧丙。根据(3)(1),丙是肇事者,且甲是肇事者,那么甲和乙不能都是肇事者,则乙不是肇事者。再根据(2)否定后件,则前件也被否定,即丁不是肇事者。所以答案为 B。

85.【答案】A。由“此时 p 还不是他们的公共知识”可知双方知道对方知道 p 以后 p 就成了他们的公共知识，所以正确答案为 A

98、 最近，一个钱包掉在有不少行人过往的地方，只因害怕是骗子设下的下井，许久没人去捡，后被路过的铁路民警捡起。钱包里的物件中，有一张第二天上午的火车 票。铁路民警经过多方联系找到了失主。当然，这只是一个特例。如果一个特例就能击垮人们助人为乐的传统美德，说明我们的美德还需要加固。社会上这种人情冷 漠的根源在于（ ）

A、麻木不仁之人

B、“做事成本”问题

C、“多一事不如少一事”的人生信条

D、忘恩负义者的直接伤害与间接警示

102、验钞机上发出的光能使钞票上的荧光物质发光，电视机的遥控器发出的光可控制电视机，对于它们发出的光，下列说法正确的是：

A．它们发出的都是红外线

B. 它们发出的都是紫外线

C．验钞机发出的是红外线，电视遥控器发出的紫外线

D．验钞机发出的是紫外线，电视遥控器发出的红外线光

103、 西方流传的《帝国亡于铁钉》一书中有一道民谣写到：铁钉缺，马蹄裂；马蹄裂，战马蹶；战马蹶，骑士跌；骑士跌，军团削；军团削，战士折；战士折，帝国灭。 马蹄铁上一个钉子的脱落和丢失，本是初始条件下的十分微小的事物，是一个细节。我们谁也不会误解为一个马蹄上的铁钉的脱落会使一个帝国灭亡，但我们可以认定，一些看上去微不足道的细节，其长期的、持续的、连锁的、未来的效应却事关一个帝国的存亡。

这段文字说明的是（ ）

A、细节的放大效应

B、细节的预测功能

C、成大事者不是不拘小节

D、质量效应

104、 集体决策是一种科学的工作方法和领导方法,但要想真正发挥这项制度的作用,必须强化对它的监管和建设。目前,集体决策在实行过程中,有两种现象值得注意,因为它可能会导致失误决策的出台。一是有的领导干部凌驾于集体之上,实行一言堂;二是在地方集体决策过程中,一些干部出于不求有功但求无过的思想,往往附和了事或干脆不发一言,敷衍塞责。这两种情况都直接导致了同一个后果,那就是集体研究有名无实。这些情况实质上是（ ）

A、缺少行政过错责任追究方法

B、与集体决策在客观上形成责任分散有关

C、集体决策这一科学工作方法被一些人歪曲了

D、滥用职权的“集体决策”成了某些领导干部的“免责牌”

74.政治情感：是指政治主体在政治生活中对政治体系、政治活动、政治事件和政治人物等方面所产生的内心体验和感受，是伴随人的政治认知过程所形成的对于各种政治客体的好恶之感、爱憎之感、美丑之感等心理反应的统称。

下列不属于政治情感的一项是（　　）。

A.参加竞选的人由于其政治期望和需求得到了满足，热情洋溢地作演说

B.美国选民对表面的民主已经很反感，一半左右的选民以各种方式表达政治冷漠感

C.对领袖和英雄的敬仰之情，对祖国对民族的热爱之情

D.对自己浪费时间的懊恼

74．D　　【解析】政治情感是政治主体在政治生活中的心理活动，显然 D 项并非政治生活中的行为，故答案为 D。

2008 年吉林省公务员行测

16、以下句子中关联词使用不正确的是：

A. 不仅中药疗效好，而且价格低廉，无副作用

B. 即使干部和群众，毫无例外，都必须遵守社会主义法制

C. 由于《古文观止》具有特色，自问世以后三百年来，广为传布，经久不衰，至今仍不失为一部有价值的选本

D. 贪图小利的人往往只看到自己的小圈子，打自己的小算盘，从而忽视了集体和国家的利益。

16. [答案]B 解析：B 选项中使用关联词“即使”使用的不恰当，应该为“无论”。AC 中虽然关联词的位置不正确，A“不仅”应放在“中药”后。C“由于”应放在《古文观止》后。但关联词语使用还是正确的。所以做题时一定要审清题意。

17、中国语言丰富多彩，有时相反的词语表达相同的意思，请选出两个句子表意不同的一组：

A. 中国队大胜美国队；中国队大败美国队

B. 他差点踩到蛇；他差点没踩到蛇

C. 他朝思暮想，好不容易盼来了相见的日子；他朝思暮想，好容易盼来相见的日子

D. 谁不知道你不会计算机；谁知道你不会计算机

17. [答案]D 解析：D 选项中前一句是意思是人人都知道你不会使用计算机，后一句意思是没人知道你不会使用计算机，意思不同

18、下列各句中没有语病的一句是：

A. 一贯以技术领先、功能创新闻名的微软科技电脑公司，在近期计划率先推出具有国际领先水平的新一代家用电脑产品

B. 阅读优秀的外国文学作品可以帮助我们了解外国人民的生活，但它们是译本，所以比起读原著味道要差些

C. 一部优秀的传记，不仅要真实地记叙传主的生平经历，更重要的是要挖掘和展现传主生活经历中存在的一种精神

D. 反病毒专家发现，代号为野玫瑰的电脑病毒发作是由接收邮件和共享资源两条途径侵袭硬盘系统感染的

18. [答案]C 解析：A 句语序不当，应为“计划在近期”。B 句中“但”以后的句子转移了话题，前后构不成转折关系。D 选项结构混乱，句式杂揉。应去掉“发作”，在“系统感染”前添加“造成”一词。

19、下列各句中成语使用不当的一句是：

A. 人们对充满这大千世界的色彩、形象所构成的画面习以为常，对到了手的东西往往漠不关心

B. 一般人对身边的事物只看到特别触目的部分，有的人比别的人看到的多一些，然而能把视觉范围内的事物全部都看到的人却寥寥无几

C. 翻开《红楼梦抄的任何一个篇章，往往都能使人流连忘返，一个重要的原因，恐怕就在于《红楼梦》创造了各种各样引人人胜的艺术境界

D. 中原的战火也造成了南粤大乱，冼夫人只得自己跨上马背，为了民生，为了民族间的和睦，她几十年一直指挥若定，恩威并施，成了南粤地区最有威望的统治者

19. [答案]C 解析：“流连忘返”意思是玩乐时留恋不舍，忘记返回，常用在欣赏风景的时候，此处用在看书不合适

24、下列各句中没有语病的一句是：

A. 松下公司这个新产品 14 毫米的厚度给人的视觉感觉，并不像索尼公司的产品那样，有一种比实际厚度稍薄的错觉

B. 世界抗击艾滋病会议的代表中有中国中央电视台台长和东方电视台台长，香港凤凰卫视总裁也应邀列席了会议

C. 这一桩发生在普通家庭中的杀人悲剧在亲戚当中也有着不解和议论，要说小莉的妈妈不爱她家里人谁也不相信

D. 美国政府表示仍然支持强势美元，但这到底只是嘴上说说还是要采取果断措施，经济学家对此的看法是否定的

24. [答案]B 解析：A 表意不明，“有一种比实际厚度稍薄的错觉”是指“松下公司这个新产品”还是“索尼公司的产品”，指代不明确。C 断句不明引起歧义，第一种意思是：要说小莉的妈妈不爱她，家里人谁也不相信；第二种意思是：要说小莉的妈妈不爱她家里人，谁也不相信。D 中“此”指代不明，是指“到底只是嘴上说说”还是指“采取果断措施”不明确。

3、 绿色消费是指消费者选购产品时，考虑到产品对生态环境的影响，而选择对环境危害较少，甚至是有利的产品。主要包括三层含义：一是倡导消费者在消费时选择未 被污染或有助于公众健康的绿色产品；二是在消费过程中注重对垃圾的处置，不造成环境污染；三是引导消费者转变消费观念，崇尚自然，追求健康，在追求生活舒 适的同时，注重环保，节约资源和能源，实现可持续消费。

根据上述定义，下列各项中属于绿色消费的是：

A. 某餐馆推出以野生动物为主的菜式，因其主要材料来自非人工饲养的纯天然的野生动物，甚至包括某些珍稀动物，吸引了一部分消费者

B. 小高热衷于购买本地生产的商品，他认为本地商品即使价格高、样式陈旧、质地较差，但是由于减少了运输过程的资源消耗和包装浪费，也是对环境保护的一种支持

C. 小五出于对健康的考虑，喜欢食用无农药污染的绿色蔬菜，为了保持蔬菜的新鲜，他用塑料保鲜膜将蔬菜分类贮藏

D. 小张是一个注重生活品质的人，所以在装修新居时，不惜花费大价钱，全部使用价格比较昂贵的绿色环保建材

【考查点】定义判断

【答案】B

【解 析】绿色消费一词的关键点：选购产品时要考虑到产品对生态环境的影响，选项 B 中小高购买本地商品的原因就在于考虑到本地商品可以减少资源消耗和浪费，正合 题意。A 选项中餐馆利用珍惜动物吸引消费者属于违法行为。C 中小王虽然选择了未被污染或有助于公众健康的绿色蔬菜，但是小王购买商品的原因在于对健康的考 虑。D 项同样是在购买商品时没有考虑到生态环境问题，因此，排除 ACD，选择 B 项。

5、次级群体是指其成员为了某种特定的目标集合在一起，通过明确的规章制度结成正规关系的社会群体。下列属于次级群体的是：

A. 军队中的“老乡“群

B. 同一班飞机上的旅客

C. 某中等职业学校学生

D. 某家庭的家庭成员

[答案]C。解析：根据定义，次级群体的构成要有明确的规章制度的制约，在四个备选答案中只有中等职业学校的学生才符合这一定义，因此只能选 C 选项。

59、错觉是指由于主观的和客观的原因，人们有时不能完全正确地感知外界事物，会产生各种歪曲。人在特定条件下对客观享物必然产生的，某种有固定倾向的，受到歪曲的知觉。下列不属于错觉的是：

A. 在黑暗中人长时间注视一个发光点，会发现发光点在动

B. 当月亮在头顶上时，你会发现无论你走到哪里，它总是跟在你的背后

C. 穿白衣服会使瘦小的人略为丰满，而穿黑衣服会使肥胖者显得苗条；横线条的衣服使人显得胖些，竖线条的衣服使人显得瘦

D. 一个人躺在床上，但觉得自己像是在轿子里被抬着走，有一种颠颠的感觉

59. [答案]B 解析：月光照射引起人的这种感觉并非是错觉，是因为相对月亮而言，人类行走的位移相当于零。其他三项符合错觉的定义

60、定型思考又叫团体定型思维。所谓“定型思考“是指讨论决策时，团体成员的思路被纳入某种轨道或框架的现象。定型思考会造成一种特殊的气氛，限制团体成员的思路，使讨论不能充分展开。下列不属于定型思考的是：

A. 某团体在一次决策过程中，为了尽快作出决策，出现了多数人对少数有不同意见的人施加压力的现象

B. 甲公司领导在作出一项决策时，总是首先广泛收集各类信息，并且积极鼓励团体成员提出自己的想法

C. 某些人以为一贯正确，对不同意见总是采取排斥的态度，使得持不同意见的其他同事不愿表达自己的意见

D. 在某公司的一次会议讨论中，由于领导者首先表态，其他成员慑于其权威而保持沉默

60. [答案]B 解析：B 选项中领导广泛收集各类信息，并积极鼓励团体成员提出自己的想法，是一种发散性思维的做法。

73. 在全国人民为即将举行的奥运会而欢欣时，藏独分子和 CNN 不实报道在祖国人民的心口上撒上了一把盐。面对这些，下列做法最合适的是：

A. 小孙用不去“家乐福”等法国超市的实际行动来表示不满和抗议

B. 小李呼吁游行、示威来表示中国人民的不满

C. 小王认为我们应该集中精力做好本职工作

D. 小赵通过 QQ、因特网等现代信息渠道来表明不满和抗议

77. 有关 6 岁儿童的行为措述不正确的一项：

A. 6 岁的儿童可以练长跑

B. 6 岁的儿童用石头把人打伤，应该由父母承担责任

C. 6 岁的儿童认知水平具有相对具体和刻板性特点

D. 风关于开展全民义务植树运动的实施办法》中 6 岁以上的儿童在责任人协助下，每人每年植树 3-5 棵

【考查点】法律常识【答案】A

【解析】孩子经常长跑，可能会影响骨铬生长。因为大运动量的刺激对骨铬两端约骨髓会造成巨大影响，刺激骨髓提前骨化，这使骨向两端的生长过早中止。如果大腿的股骨以及小腿的腔骨和排骨出现提前骨化，就会影响孩子的个头儿。因此 A 项错误。其它选项说法正确。

80. 对盐的作用，下列解说不正确的是：

A. 盐是烹调时必不可少的调味料，它能去掉鱼的腥味

B. 盐有助于健康和美容，牙膏、洗面奶、浴液、按摩剂、枕头等都可以加人盐

C. 盐有抑制氧化酶的作用，可以使绿色的疏菜耐煮，也可以防止削了皮的苹果变成棕色

D. 盐能促进蛋白质的分解，所以烤鱼和烤肉时用盐浸泡时间越长，肉质越鲜美多汁

【考查点】生活常识【答案】D【解析】盐分过多会造成水分的缺失，导致肉质变味

根据下面资料回答 91-95 题：

2005 年底，全国城镇房屋建筑面积 164.51 亿平方米，其中住宅建筑面积 107.69 亿平方米，占房屋建筑面积的比重为 65.46%。东部地区房屋建筑面积 83•8 亿平方米，中部地区 45.22 亿平方米，西部地区 35.48 亿平方米，分别占全国城镇房屋建筑面积的 50.94%、27.49%和 21.57%。 东部地区城镇住宅建筑面积 53.67 亿平方米，中部地区 30.33 亿平方米，西部地区 23.69 亿平方米，分别占全国城镇住宅建筑面积的 49.84%、 28.16%和 22%。

2005 年全国城镇人均住宅建筑面积 26.11 平方米，其中东部地区 28 平方米，中部地区 23.9 平方米，西部地区 25.24 平方米。

全国城镇户均住宅建筑面积 83.2 平方米，户均成套住宅套数饥 85 套。东部地区户均住宅建筑面积 85.32 平方米，中部地区 77.96 平方米，西部地区 85.75 平方米，户均成套住宅套数分别为 0.89 套、0.79 套和 0.83 套。

2005 年各地区城镇人均住宅建筑面积情况：

91. 2005 年底，全国城镇房屋建筑面积中非住宅建筑面积为：

A. 58.62 亿平方米

B. 56.82 亿平方米

C. 52.86 亿平方米

D. 53.86 亿平方米

91. [答案]B 解析：全国城镇房屋建筑面积 164.51 亿平方米减去其中住宅建筑面积 107.69 亿平方米，即为非住宅建筑面积，164.51-107.69=56.82 亿平方米

92. 2005 年底，东部地区房屋建筑面积高于西部地区：

A. 48.32 亿平方米 B. 43.82 亿平方米

C. 42.83 亿平方米 D. 52.83 亿平方米

92. [答案]A 解析：东部地区房屋建筑面积 83.8 亿平方米减去西部地区 35.48 亿平方米。即：83.8-35.48=48.32 亿平方米。

93. 2005 年在全国 31 个省市自治区中，城镇人均住宅建筑面积最大的是：

A. 北京市 B. 上海市 C. 福建省 D. 浙江省

93. [答案]D 解析：北京 32.86，上海 33.07，福建 32.28，浙江 34.80。浙江的城镇人均住宅建筑面积最大

94. 2005 年在全国 31 个省市自治区中，高于全国城镇人均住宅建筑面积的省市自治区有：

A. 8 个 B. 9 个 C. 10 个 D. 11 个

94. [答案]C 解析：2005 年全国城镇人均住宅建筑面积 26.11 平方米，其中北京，上海，江苏，浙江，福建，山东，广东，重庆，四川，云南这 10 个省市自治区高于 26.11

95. 下列说法不正确的是：

A. 2005 年底，全国城镇住宅建筑面积占房屋建筑面积达到五成

B. 东部地区城镇人均住宅建筑面积高于中部和西部地区

C. 全国城镇户均成套住宅套数不足一套

D. 辽宁省城镇人均住宅建筑面积多于贵州省 1.56 平方米

[答 案]A 解析：2005 年底全国城镇住宅建筑面积占房屋建筑面积 65.46%，已经超过六成。东部地区城镇人均住宅建筑面积 28 平方米高于中部地区(23.9 平方 米)和西部地区(25.24 平方米)。全国城镇户均成套住宅套数 0.85 套，不足一套。辽宁省城镇人均住宅建筑面积(21.96 平方米)多于贵州省 (20.40 平方米) 1.56 平方米。

08 年国家公务员行测

1 8 . 几次拿起《 十字路口的顽童》 这本书，几次又放下，因为不时会有画面打断我的思路，那是在我 18 年的教书生涯中遇到的一个个顽童的画面。有意思的是，其他学生凝固在我记忆中的是“图片”—— 形象；而他们却是”视频”——故事，他们所占据的老师“内存”实在是比其他孩子要大得多。这段文字表达的主要意思是：

A . 漫长的教学生涯给“我”留下很多回忆

B ，顽童让“我”想起曾经发生的许多故事

C . 顽皮学生留给“我”的印象更为生动深刻

D ．这本书触动“我”对教学生涯的许多联想

18 ．【 答案】 C ）【 解析】 材料说“顽童”画面不断出现，而且还是生动的“视频”、占用“内存”大，都是在表明顽皮学生留下的印象更生动且深刻，因此正确答案选 c 。

19 ．汽车是对环境影响较大的商品，汽车厂商支持环保事业、进行环保宣传，似乎是理所应当的。环保应当是汽车企业在发展中必须认真考虑的因素，但要求汽车企业 没有利润甚至亏损来做环保，显然是不现实的，而且也不会持久。汽车企业在发展的同时采取新的技术措施，尽量减少对环境的污染，符合社会发展大趋势，才是长 久之策。

这段文字的核心观点是：

A ．环保与实现企业利润存在矛盾

B ．发展环保事业应该注重从实际出发

C ．技术革新是解决汽车影响环境问题的关键

D ．汽车企业应在发展的同时充分重视环境保护

19 ．【 答案】 C 。【解析】 材料最后一句“采用新的技术措施… … 才是长久之策”是关键句，因此正确答案选 C

72．生态移民是指为了保护某个地区特殊的生态或让某个地区的生态得到修复而进行的移民，也指因自然环境恶劣，不具备就地扶贫的条件而将当地人民整体迁出的移民。

根据上述定义，下列属于生态移民的是：

A．贵州省某山区因土地出现石质化现象，该地区村民被迁往他乡

B．几百年前，中原一带的居民为躲避战争，整体迁到南方，成为客家人

C．某村落位于山谷中，交通十分不便，为更快致富，村民集体研究决定移居山外

D．张三的父母家住三峡库区，由于修水库，其父母将家产变卖，来到上海与张三一起居住

73．危机公关是指由于企业管理不善、同行竞争甚至遭遇恶意破坏或者是外界特殊事件的影响，而给企业或者品牌带来危机，企业针对危机所采取的一系列自救行动，包括消除影响、恢复形象等。

根据上述定义，下列属于危机公关的是：

A．由于台风影响，某企业的户外广告牌被风吹倒，企业派员工前去修复

B．某企业由于重要生产设备被盗，严重影响生产，高层领导召开紧急会议，研究对策

C．某企业在行业竞争中失去领先地位，利润大幅下滑，企业高层领导决定转向新的领域

D．某大型餐饮集团的一个连锁店由于卫生状况差被曝光后，该集团领导通过媒体向公众道歉，并借此机会发布新的企业卫生管理标准

75.流通加工是指物品在从生产地到使用的过程中，根据需要施加包装、分割、计量、分拣、刷标志、帖标准、组装等简单作业的总称。

根据上述定义，下列属于流通加工的是：

A．某工厂采购布匹、钮扣等材料，加工成时装并在市场上销售

B．某运输公司在冷藏车皮中保存水果，使之在运到目的地时更新鲜

C．杂货店将购时的西红柿按质量分成每斤 1 元和每斤 2 元两个档次销售

D．某批发商在运输玻璃杯的过程中，为杯子加上防震外包装，以避免某碎裂

111．王某与他人合作投资成立了一家有限责任公司，王某任法定代表人。后来公司倒闭，公司资产不足以偿还债务。公司的债权人要求王某偿还不足部分。下列说法正确的是：

A．王某投资成立有限责任公司，王某无需承担公司债务

B．王某是公司的投资人，公司的债权人可以要求王某偿还

C．王某是公司的法定代表人，公司的债权人可以要求王某偿还

D．王某与他人合作投资，王某应当按照出资比例对公司的债务承担偿还责任

113．张某 11 周岁，小学五年级学生，经常在其学校门口的一家小卖部买零食和一些学习用品，部分赊账，年终时共欠小卖部 340 元。小卖部老板拿着账单要求张某父亲付款，遭到张某父亲拒绝。下列说法正确的是：

A．张某购买零食和学习用品的行为是无效的民事行为，其父亲作为监护人，无需赔偿

B．张某购买零食和学习用品的行为是合法有效的民事行为，其父亲作为监护人，应当付款

C．张某购买零食和学习用品的行为是无效的民事行为，其父亲作为监护人，应当赔偿

D．张某购买零食和学习用品的行为是合法有效的民事行为，应当由其自己付款，不应当由其父亲付款。

114．方某在晚上牵狗散步，狗突然挣脱绳索，奔向童某(3 岁)，并咬伤童某。当时童某父亲正在用手机给朋友打电话。关于本案，下列说法正确的是：

A．方某应当负全部责任

B．方某和童某父亲都要承担责任

C．意外事件，方某不需要承担责任

D．童某父亲没有看管好自己的孩子，应当负全部责任

2010 江苏公务员行测

1．五十年代，人们对幸福的憧憬是“楼上楼下，电灯电话”；六七十年代，是“三转一响”（自行车、缝纫机、电风扇、收音机），是进国营厂或穿上军装；八十年代是“万元户”；九十年代是有房有车；新世纪的幸福感呢，则和总理最近提出的“尊严”息息相关。

这段文字的关键词是（ ）。

A．新世纪　　B．幸福　　C．尊严　　D．幸福感

【解析】D。从文段中的 4 个分号看出，文意是并列的，从最后一句“新世纪的幸福感呢”得到前面每一句说的都是幸福感，所以得到关键词是 D 选项幸福感。

2．一个体系中的各种制度具有战略互补性，某一项或几项制度发生变革，其他的制度要么进行相应的变化，要么就会与新制度难以配合，对新制度的实施产生阻碍。因此，制度变革本质上就应该是整体推进的，虽然在事实上可以分步进行，否则，就会存在巨大的制度运行成本。

下列对文意的概括最恰当的一项是（ ）。

A．各种制度之间具有战略互补性

B．实施新制度往往有阻碍

C．制度变革应整体上推进可分步实施

D．实施新制度运行成本巨大

【解析】C。这是一道主旨概括题，第二句的“因此”是因果复句，引出文段结论“制度变革本质上就应该是整体推进的，虽然在实施上可以分步进行”，也就是文段的主题句所在，后面的“否则”引出反面论证进一步证明前一句为主题句。所以选项 C 就是主题句的同义替换的选项。

3． 上海市新闻出版局对特许出版物经营活动统一管理，按产品向世博会特许办申领防伪标识。特许办负责特许出版物的世博标识授权审批，新闻出版局负责出版物内容 审批。特许办为经新闻出版局审批的产品提供授权审批的绿色通道。双方分别通过各自的零售渠道（含外省市零售通道），推进特许出版物的销售工作，并给予对方 零售网点集中报批、免许可费等支持。

这段文字的议题是（ ）。

A．特许出版物　　B．世博会特许办

C．新闻出版局　　D．绿色通道

【解析】A。文段脉络为总分式，第一句话为总括句，说了上海市新闻出版局对特许出版物的管理，分述中详细说了特许出版物的工作。所以议题为特许出版物，A 选项。

4．禾苗干了，需要浇水，但不能太多，水多了就会淹死。车胎瘪了，需要充气，但不能太足，充得太足就会爆炸。生命短暂，需要关爱，爱不能太多，爱得多了，就成了伤害。教育固然需要慈母般的温存，也应当来点严父般的“狠心”；温室中的幼苗鲜嫩可爱，烈日下的万物更加茁壮。

这段话的中心议题是（ ）。

A．幼苗和万物　　B．生命

C．哲理　　D．教育

【解析】D。文段主题句在最后一句话，句中“固然”等于虽然，为转折复句，所以重点在转折后——“也应当来点严父般的狠心”，由此可轻易排除 A、B、C 三个选项，可知这段话的中心议题是教育。

5．德国莱比锡“世界最美的书”评选工作圆满结束，获得 2009 年度“中国最美的书”称号的《诗经》一书，荣获今年“世界最美的书”称号。参加评选活动的共有 32 个国家和地区，参评图书达到 634 种，总品种数较去年增长 1.28%。中国获奖图书《诗经》由刘晓翔设计，因其典雅、质朴而不失创意获得专家们的青睐。

下列说法与文意相符的是（ ）。

A．“世界最美的书”评选依据的是图书的装帧设计

B．中国最美的书注重图书的形式之美同时兼顾图书内容

C．中国最美图书的总品种数比去年增长 1.28%

D．“世界最美的书”总品种数比去年增长 1.28%

【解析】D。这是一道细节判断题，A、B 选项的内容文段未提及，C 选项将世界最美的书偷换成中国最美的书，偷换概念，得到选项为 D。

27．2010-2-15 后第 80 天的日期是（ ）

A．5.5　　B．5.6　　C．5.3　　D．5.4

【解析】B。2 月份有 13 天，3 月份有 31 天，4 月份有 30 天，一共有 74 天，那么 5 月还有 6 天，正好是 5．6

29．桌面上有两个半径分别为 2 厘米和 40 厘米的圆环，如图定义为圆环，让小圆环沿着大圆环外边缘滚动一圈，则小圆环滚动的圈数是（）

A．10　　B．80　　C．40　　D．20

30．有 8 个盒子分别装有 17 个，24 个，29 个，33 个，35 个，36 个，38 个和 44 个乒乓球，小赵取走一盒，其余各盒被小钱，小孙，小李取走，已知小钱和小孙取走的乒乓球个数相同，并且是小李取走的两倍，则小钱取走的各个盒子中的乒乓球最可能是

A．17 个，44 个

B．24 个，38 个

C．24 个，29 个，36 个

D．24 个，29 个，35 个

【解析】D 小钱的数量是小李的两倍，那么小钱的量必然为偶数，排除 A，C。小钱，小李，小孙这三个人的总数应该是小钱数量的 2．5 倍，如果是 B，则这三个人的数量和为 155，太少，只能选择 D

32．某学校组织一批学生乘坐汽车出去参观，要求每辆车上乘坐的学生人数相同，如果每辆车乘 20 人，结果多 3 人；如果少派一辆车，则所有学生正好能平均分乘到其它各车上，已知每辆汽车最多能乘坐 25 人，则该批学生人数是（）

A．583　　B．256　　C．324　　D．483

【解析】D。多 3 个人，可以除尽 20，则排除 B，C；平均以后，每车人数应该是 20-25 之间，那么人数为 483

36．校长去机票代理处为单位团购机票 10 张，商务舱定价 1200 元/张，经济舱定价 700 元。由于买的数量较多，代理商就给予优惠，商务舱按定价的 9 折付钱，经济舱按定价 6 折付钱，如果他付的钱比按定价少 31%，那么校长一共买了经济舱几张（）

A．6　　B．7　　C．8　　D．9

【解析】C

假设经济票为 X，商务票为 Y，，根据题意为 700X*0．6+1200Y*0．9=（700X+1200Y）*0．69，解得 X/Y=4/1，经济票为 8 张

65．滨海市政府决定上马一项园林绿化工程，政府有关部门在调研论证的基础上，就特色树种的选择问题形成如下几项决定：

（1）樟树、柳树至少选择一样；

（2）如果不种桂树，那么就要种雪松；

（3）如果种柳树，那么就要种桃树；

（4）桃树、雪松至少要舍弃一样。

据此，可以推出该市应选择的特色树种是

A．柳树或者桃树　　B．樟树或者桂树

C．雪松或者柳树　　D．雪松或者樟树

【解析】A 运用假设代入法，通过条件（1）、（3）得出特色树种为柳树或桃树。

67．在一列国际列车上，来自英、意、日、德四国的甲、乙、丙、丁四位旅客恰好相聚在某个车厢中。他们每人除了会说本国语言外，还会说其他三国语言中的一种，有一种语言三个人都会说。这四位旅客交谈的有关情况如下：

（1）乙不会说英语，当甲与丙交谈时，他却能替他们作翻译；

（2）甲是日本人，丁不会说日语，但他俩却能毫无困难地交谈；

（3）乙、丙、丁三人找不到一种共同的语言进行交谈；

（4）在四人中，没有一人既能用日语交谈，又能用意大利语交谈。

据此，可以推出三个人都会说的那种语言是

A．日语　　B．德语　　C．英语　　D．意大利语

70．N 中学在进行高考免试学生的推荐时，共有甲、乙、丙、丁、戊、己、庚等 7 位同学入围。在 7 人中，有 3 位同学是女生，有 4 位同学年龄为 18 岁，而另 3 位同学年龄则为 17 岁。已知，甲、丙和戊年龄相同，而乙、庚的年龄则不相同；乙、丁与己的性别相同，而甲与庚的性别则不相同。最后，只有一位 17 岁的女生得到推荐资格。

据此，可以推出获得推荐资格的是

A．庚　　B．戊　　C．乙　　D．甲

【解析】A

甲丙戊年龄相等，而乙、庚年龄不同，而有 4 位同学年龄为 18，因此得出甲丙戊为 18 岁；同理，乙丁己性别相同，甲和庚性别不同，而有 4 位同学为男生，因此得出乙丁己为男生。综上排除 B、C、D。

09 年北京公务员行测

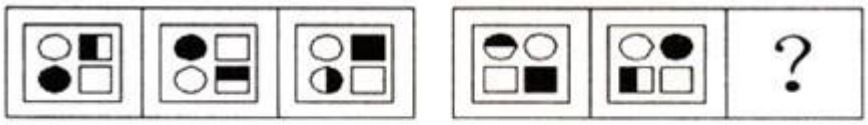

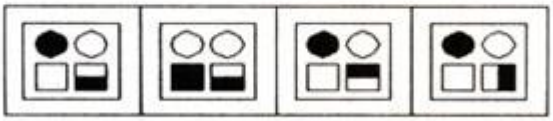

A B C D

27.【答案】A。解析：各个图形的位置保持不变。第一组图中，全块的阴影在图形上顺时针移动，半块的阴影顺时针移动并且自身旋转。第二组图中，全块的阴影在图形上逆时针移动，半块的阴影逆时针移动并且自身旋转。

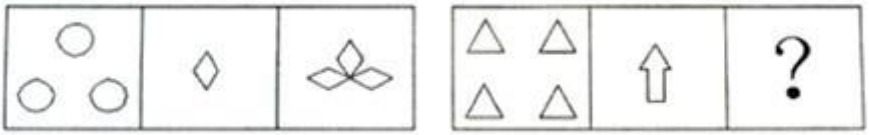

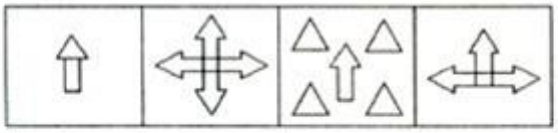

A B C D

28

28.【答案】B。解析：第一组图中，第二个图是菱形，第三个图是 3 个菱形，3 正好是第一个图形小图形的个数。按照这个规律，第二组第三个图应是 4 个相同的箭头，答案为 B。

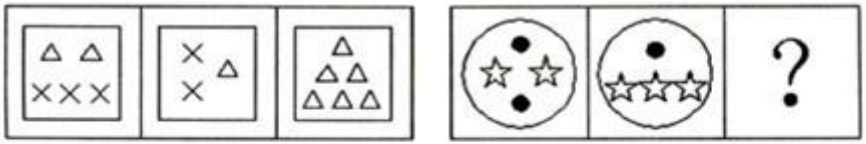

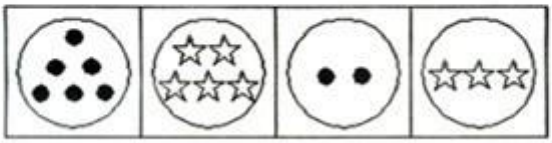

A B C D

29

29.【答案】A。解析：从整体来看，第一组共有 5 个叉和 9 个三角形，填入 A 后，第二组图共有 5 个五角星和 9 个黑点。

阅读以下文字，完成 113—115 题

马 克思、恩格斯、列宁、斯大林教导我们说：应当从客观存在着的实际事物出发，从其中引出规律，作为我们行动的向导。为此目的，就要像马克思所说的详细地占有 材料，加以科学的分析和综合的研究。我们的许多人却是相反，不去这样做。其中许多人是做研究工作的，但是他们对于研究今天的中国和昨天的中国一概无兴趣， 只把兴趣放在脱离实际的空洞的“理论”研究上。许多人是做实际工作的，他们也不注意客观情况的研究，往往单凭热情，把感想当政策。这两种人都凭主观，忽视 客观实际事物的存在。或作讲演，则甲乙丙丁、一二三四的一大串；或作文章，则夸夸其谈的一大篇。无实事求是之意，有哗众取宠之心。华而不实，脆而不坚。自 以为是，老子天下第一，“钦差大臣”满天飞。这就是我们队伍中若干同志的作风。这种作风，拿了律己，则害了自己；拿了教人，则害了别人；拿了指导革命，则 害了革命。总之，这种反科学的反马克思列宁主义的主观主义的方法，是共产党的大敌，是工人阶级的大敌，是人民的大敌，是民族的大敌，是党性不纯的一种表 现。

113、“为此目的”中的“此目的”指的是
A．研究客观存在的实际事物，从中引出科学规律
B．详细地占有材料，加以科学的分析和综合的研究
C．提倡理论联系实际，反对主观主义

D．从实际出发，掌握客观规律，作为我们行动的向导

113.D.

114、“我们的许多人却是相反”，相反的表现的共同思想根源是
A．单凭热情，脱离实际
B．研究空洞的理论
C．把感想当政策

D．都凭主观，忽视客观实际事物的存在

114.D.

115、“或作讲演，则甲乙丙丁、一二三四的一大串”的意思是

A 讲演只罗列现象，脱离实际，缺乏分析

B 讲演条理性较强，但内容繁冗拖沓
C 讲演内容全面，但缺乏条理性
D 讲演内容繁冗拖沓，条理性也欠妥当
115.A.

2.32 惠州农信社真题真情大奉送【100 道】

本文原发于应届生 BBS，发布时间：2011 年 4 月 26 日

2011 惠州农信考试题目

数字推理

1．0，3，8，15，（ ），35

A. 12　B. 24　C. 26　D. 30

2. 121，729，2401，3125，729，（ ）

A. 100　B. 1　C. 0.5　D. 125

3. 22，44，86，（ ），3210，6412

A. 108　B. 168　C. 78　D. 1118

4. 2/5, 3/7, 4/10, 6/14, 8/20, 12/28,( )（09 江西）

A.224/56　B.14/32 C.20/48　D.16/40

5. 168　183　195　210　（）
A. 213　B. 222　C. 223　D. 225

6. 0，1，1，3，5 (11)

7. 3，9，6，9，9，27，（　），27

A. 15B.18 C.24 D.30

8. 2，12，6，30，25，100，（　）

A. 96　B.86　C.75　D.50

9. 4，23，68，101，（　）

A.128　B.119　C.74.75　D.70.25

10. 323，107，35，11，3，（　）

A.-5 B. 1/3 C.1D.2

数学运算

11. 一道多项选择题有 A、B、C、D、E 五个备选项，要求从中选出 2 个或 2 个以上的选项作为唯一正确的选项。如果全凭猜测，猜对这道题的概率是（
）。
A. 1 / 15　B. 1/21　C. 1/26　D. 1/31

12. 地上放着一个每一面上都有一个数的六面体箱子，对面两个数的和均为 27. 甲能看到顶面和两个侧面，这三个面上的数字之和是 35；乙能看到顶面和另外两个侧面，且这三个面上的数字和为 47. 箱子贴地一面的数字是（
）。
A. 14　B. 13　C. 12　D. 11

13. 市场上买 2 斤榴莲的价钱可以买 6 斤苹果，买 6 斤橙子的价钱可以买 3 斤榴莲。买苹果、橙子、菠萝各 1 斤的价钱可以买 1 斤榴莲。买 1 斤榴莲的价钱可以买菠萝（

）。
A．2 斤　　B．3 斤　　C．5 斤　　D．6 斤

14．地铁检修车 沿地铁线路匀速前进，每 6 分钟有一列地铁从后面追上，每 2 分钟有一列地铁迎面开来。假设两个方向的发车间隔和列车速度相同，则发车间隔是（
）。
A．2 分钟　　B．3 分钟
C．4 分钟　　D．5 分钟

15、一个长方体模型，所有棱长之和为 72，长宽高的比是 4：3：2，则体积是多少？（
）

A.72　　B.192　　C.128　　D.96

16.一个四边形广场，它的四边长分别是 60 米、72 米、84 米和 96 米，现在要在四边上植树，四角需种树，而且每两棵树的间隔相等，那么至少要种多少棵树？
A．22　　B．25　　C．26　　D．30

17.有 5 个数的算术平均数为 25，去掉其中一个数后，算术平均数为 31，试问去掉的那个数是多少?( )
（07 黑龙江）

A.4　　B.3　　C.1　　D.2

18 有银铜合金 10 公斤，加入铜后，其中含银 2 份，含铜 3 份。如加入的铜增加 1 倍，那么银占 3 份，铜占 7 份。试问初次加入的铜是多少公斤?( )
（07 黑龙江）

A.3　　B.4　　C.5　　D.6

19.甲单位义务植树一公里,乙单位紧靠甲单位又植树一公里,如果按 10 米植一棵树的话,两单位共植树多少棵?( )
（07 黑龙江）

A.199　　B.200　　C.201　　D.202

20．甲、乙二人同时同地饶 400 米的循环环行跑道同向而行，甲每秒跑 8 米，乙每秒跑 9 米，多少秒后甲，乙第 3 次相遇？C 个人觉得好象是选 B，因为刚出发的时候不是见过一次了吗
A．400　　B．800　　C．1200　　D．1600

言语理解与表达

21、如果说，听清话语是听话能力的()，那么，理解话语就是听话能力的()。

A.根本
中心
B.基础
核心
C.根本
核心
D.基础
中心

22、书籍是我们的良师益友，困惑时它给你（），悲哀时它给你慰藉，得意时它给你( )，低落时它给你力量。

A.启发
指引
B.鼓舞
清醒
C.启发
清醒
D.鼓舞
指引

23、古人云：“凡事预则立，不预则废。”有了计划，才能够胸中有（），行动有目标，工作有程序；才能够增强自觉性，减少( )性，调动积极性。

A.大局
盲目
B.全局
消极
C.大局
消极
D.全局
盲目

24、学生的求知欲（问题意识）和表现欲（参与意识）、求知的欢乐和实现愿望是推进课堂教学发展的永恒的内动力。没有认识的（），实质上就没有（）。

A.需要
教学
B.欲望
教育
C.需要
教育
D.欲望
教学

25、劝说朋友，话不必说尽，只要其心领神会，便当止住，否则就是（）；做文章，句子必要太显，诡文而橘谏，寓言以讽为喻，点景以生情，意味更见（）。

A.啰嗦
深刻
B.啰嗦
深长
C.肤浅
深长
D.肤浅
深刻

26.软 件在长期运行和使用中没有磨损、老化、用旧等问题。任何机械、电子设备在运行和使用中，其失效率大都遵循 U 型曲线(即所谓“浴缸曲线”)。那是因为刚一投 入使用时各部件尚未灵活运转，常常容易出问题。经一

段运行，便可以稳定下来。而当设备已经历相当时期的运转，便会出现磨损、老化等问题，会使失效率突然提 高。这意味着已经到达寿命的终点，即将报废了。

下列陈述，不符合文意的是( )。

A.软件在运行和使用中不遵循 U 型曲线(即所谓“浴缸曲线”)

B.任何机械、电子设备刚一投入使用时各部件尚未灵活运转，但是越用越好用

C.软件和机械、电子设备在运行和使用中的表现有很大的不同

D.软件不像机械、电子设备那样运行一段时间便可以稳定下来

27.细 菌虽然小得肉眼看不见，但它们在分解枯枝败叶的过程中确实起了关键性的作用。它们能将吸收二氧化碳和其他养分而长成的树干与枝叶，再分解成二氧化碳释放到 大气中。若没有细菌的存在，那么地球上的二氧化碳只能维持植物利用 40 年，因为碳素将被锁定在植物体内而不能参与到物质循环中去。由于细菌的这种作用，维 持了整片森林甚至整个地球的盎然的绿意。

下面对文段中“关键性的作用”解说不正确的一项是( )。

A.细菌在分解树干与枝叶的过程中将它吸收的二氧化碳又释放到大气中去

B.细菌在分解枯枝败叶的过程中释放了二氧化碳，维持了地球上的物质循环

C.细菌把有可能被锁定在植物体内的碳素分解出来并释放到大气中去

D.如果没有细菌作分解枯枝败叶的工作，地球将无法维持盎然的绿意

28.社会上的各种传言和议论，有的是无中生有，有的是空穴来风。我们要善于思索和分辨。

“空穴来风”的意思是( )。

A.有洞穴没有风进来，比喻无原由的事

B.有洞穴就有风进来，比喻事情不是完全没有原由的

C.好像洞穴中的风一样飘忽不定，一会儿这样一会儿那样

D.好像洞穴中的一股风，它是朝着某个方向吹去的

29.与 政府部门相对应的是非政府部门。从理论上讲，政府部门与非政府部门的法律地位、各自所担负的职能性质以及主要负责人的任免程序都是不同的。但是在实际生活 中，人们往往忽视或淡化二者的区别。特别是有的地方政府机构设置不完全是从政府职能管理的客观需要出发，科学、合理地确定、设置政府部门;有的在机构与职 能没有任何变化的情况下，昨天列为政府部门，今天却变成了非政府部门，以致政府部门的确定带有较大的随意性。（07 黑龙江）

上面一段话主要支持的观点是( )。

A.应当严格区分政府部门与非政府部门职能和作用

B.应科学地界定与设置地方政府部门

C.政府部门的设定要有相对稳定性

D.政府部门的设置要从政府职能管理的客观需要出发

30.同 样的一些话，出自不同人的口，有时会产生截然不同的效果。在大学课堂上，同一句话，有的教师讲出会赢得一片掌声，有的教师讲出则会招致一片嘘声。原因主要 在于，前者已经用自己的行为为自己赢得了讲话的资格，而后者却没有。可见，重要的往往不是有人讲了什么话，而是这些话是由什么人讲的。（07 黑龙江）

这段话的主旨在于( )。（有争议 A/C/D）

A.否定过度的名人效应

B.批评群众的盲从心理

C.抨击言行不一的虚伪作风

D.抨击为名利而钻营的现象

（08 辽宁）

31．乡村规划和建设，要突出乡村特色、地域特色和民族特色，尊重各地的传统习俗和风土人情，不能把典型的地域特征搞没了，把鲜明的民族特色改掉了，把优秀的文化传统弄丢了。对本句话最恰当的概括是：

A．乡村规划和建设要突出特色

B．乡村规划和建设要典型

C．乡村规划和建设要保留优秀传统

D．乡村规划和建设要符合国情

32．在目前义务教育投入体制下，县级财政勉强能负担起教师工资，中央和省财政能补贴部分教师工资和学校建设资金，但留下的缺口全部都交给学校自己解决。一些农村中小学校长反映：义务教育现在已经成了“学校的义务”。义务教育现在已经成了“学校的义务”的含义是：（有争议 A /D）

A．学校承担义务教育

B．义务教育是学校的责任

C．学校的义务是负责义务教育

D．学校只尽义务而缺少外部投资

33.他们认为不应该纠缠于中日间的陈年旧账，要眼望中日友好的巨大利益，他们中一些“杰出的”代表还根据欧洲经济共同体的模式提出了一个中日关系新思维理论，认为如果早在 2 0 世纪就建立日本人设计的“大东亚共荣圈”将会给亚洲人民带来巨大福祇。 作者对“他们”的态度是：

A．否定 B．肯定 C．未置可否 D．有肯定有否定

34．在他们过度理性的影响下，一些被他们的过度理性蒙蔽的中国人开始无视中国的抗日战争史而向“中国愤青派”爱国青年质问诸如，“你们为什么要反日？”这样完全丧失民族情感的弱智问题。

“中国愤青派”的爱国青年在作者心目中是：有争议（C/d）

A．愤青中的爱国青年

B．藐视愤青的爱国青年

C．普通的爱国青年

D．情绪激动的爱国青年

35．１９７２年《中美上海公报》有关台湾的内容初稿中，美国方面表明：“认识到中华人民共和国和台湾政府都认为只有一个中国，台湾是中国的一部分，美国政府对这一立场不提出异议。”我方对此提出了异议。

我方为什么对初稿中美声明提出异议？正确的一项是：

A．“中华人民共和国和台湾政府都认为”一语中两者并列，实际上是“一中一台”的意思

B．“台湾是中国的一部分”与“只有一个中国”矛盾

C．“这一立场”指代“台湾是中国的一部分”，不正确

D．应该把“台湾政府”四个字删去

（08 安徽）

36．下面缺少宾语的一句是：（）

A 杆该机飞行速度为 800 公里，航程可达 3000 公里

B 杆后卫助攻到前场，在前锋的策应下射门

C 杆我们必须正视竞争对手大幅降价

D 杆不久，爱因斯坦的相对论在天文学领域里得到了应用

37.下面有多余成分的一句是：（）

A 杆如何才能先富起来呢?关键在于知识起决定性作用

B 杆在追求共同富裕的过程中，允许一部分人先富起来，这是切合实际的

C 杆贫穷不是社会主义，共同富裕才是社会三义

D 杆在知识经济时代，没有知识，光靠勤劳就一定能致富吗?

38.下列有歧义的句子是：（）

A 杆群众有意见是正常，没意见倒是不正常的了

B 杆那时他已经戒烟，如果再没了酒，生活就没味道了

C 杆整容有一定的风险，比如感染、瘀血、不完全对称等

D. 小王和小李这两个人，我对小王比较了解，小李就不大了解

39. 下列有语病的一句是：（）

A 杆创业是一个同竞争对手较量的过程，更是一个同自己较量的过程

B. 创业既是一个同竞争对手较量的过程，也是一个同自己较量的过程

C. 创业是一个同竞争对手较量的过程，也即是一个同自己较量的过程

D. 创业不仅是一个同竞争对手较量的过程，同时也是一个同自己较量的过程

40. 下列有语病的一句是：（）

A 杆歙砚是安徽知名的文房四宝，珍藏馈赠都很有价值

B 杆校庆期间，学校将举行多种形式的纪念活动

C 杆小张的作品在展会上受到专家的关注和好评

D 杆以友情助功业则功业成，为功业找友情则友情亡

（09 四川下半年）

41. 国 家新闻出版总署署长柳斌杰一次在谈到版权保护问题时说：“中国政府大力推进软件正版化工程。国家领导人亲自到微软去采购正版软件，政府采购一次就是几十亿 美元...正版化过程都是政府埋单。所以，我觉得在这种情况下，微软公司应该和中国很好地合作，来解决技术进步中出现的问题，而不应该用这种损害用户利益 的措施来保护知识产权。否则，技术垄断只能适得其反。”

通过柳斌杰的这段话可以看出其真实态度是：

A. 打击盗版，提倡正版软件，保护知识产权

B. 注重政府形象，重视并看好与微软公司的合作

C. 对微软公司的技术垄断行为提出委婉批评

D. 保护用户利益比保护知识产权更重要

42. 美 国科学家本周宣称，到 2100 年，“温室效应”引发的地球升温造成气候发生巨大的改变。根据美国政府环保署发布的一份报告，地球大气层的温度正在不断上 升，到本世纪中叶，全球温度会上升 2℃，而到 2100 年时会上升 5℃。环保署声称，“全球发生温度激增的时间可能比我们大多数人认为的要早”。

从这段话可以推知：

A.美国科学家已经发现地球的“温室效应”

B.人们已经普遍接受了地球“温室”理论

C.地球上的温度肯定会发生巨大的改变

D.我们大多数人低谷了地球升温的速度

43.现 代经济以金融为核心，信贷一定程度上就是“信心”的代名词。货币信贷快速增长，有利于打掉通缩预期，提振市场信心，防止陷入通货紧缩与经济下行相互加强的 恶性循环。目前，一些项目虽有政府信用为依托，但银行对地方政府未来的可支配财力、隐性负债等往往难以获得及时、全面、准确地信息，一旦地方财政出现困 难，无疑将影响银行的信贷资产质量。

从这段话我们可以了解，货币信贷要注重：

A.适度增长 B.优化结构 C.防范风险 D.防止通胀

44.2009 年 6 月 7 日，上海普通高校统一招生考试第一天，上午 10 时 59 分，有网友在某论坛上发帖，题为《高考作文题出来了：金融风暴中的我》。新浪、网易、搜狐等网站均被误导，发布消息“2009 年上海高考作文题目：金 融风暴中的我”。当天下午，上海电视媒体也在新闻节目中作了误报。后经证实，今年高考上海卷语文考试的作文是一道关于“郑板桥的书法”的材料题。

从这段话我们可以了解，造成上海高考报道失实的首要原因是：

A.网络监管不到位 B.权威信息不透明

C.新闻媒体的竞争 D.记者素养的缺失

45.成 都草堂小学和水立方、国家大剧院等同获中国建筑学会建筑创作奖。从报道中的图片看，该小学的确外表美观，造型新颖。设计者称，校舍以“阳光下的水滴”为设 计构思，充分表达了在我国素质教育的原则下，尊重个性发展，尊重少年儿童人格特征的理念。至于评委会是否这么认为，公众不得而知，但很显然的是，该校舍之 所以能获得建筑最高奖，最主要的原因，恐怕还在于第二个理由：该校舍在“5•12”地震中未有丝毫损伤。

对这段话的理解，错误的一项是：

A.缺乏人性的建筑是丑陋甚至邪恶的

B.生命关怀是一种令人尊敬的建筑创意

C.只有传达生命、灵魂和美的才是建筑

D.只有在保证安全的基础上建筑才有意义

（09 吉林）

46.近 年来，由于就业压力的不断增大和公务员优厚的待遇，报考公务员已经成为多数大学生就业的第一选择，而公务员招考门槛也水涨船高，报考条件中的高学历要求并 不鲜见。在高学历日渐成为公务员考试“敲门砖”的今天，广东省却反其道行之，决定 2009 年广东省公务员考试在一些经济发展水平较低的地区，符合条件的高 中生也可报考。广东省此举可谓突破“常理”。公务员招考是否应该追求高学历，下列理解正确的是（）。
A.公务员待遇好，工作稳定，用人的要求应该高

B.提高门槛可以为“国考”降温，广州的做法不科学
C.建设高素质公务员队伍不是不应当使用高学历人才，而是要人尽其才
D.高学历高能力是用人单位提高要求的原因

阅读下文，完成 47—50 题：
过去一年，政府自身改革和建设取得了新的成绩，但与人民的期待仍有不小差 距。政府职能转变还不到位，行政效率有待提高，形式主义、官僚主义比较突出，腐败现象在一些地方、部门和领域比较严重。这些问题必须下大力气解决。要紧紧 围绕保增长、保民生、保稳定这个大局，加强政府自身建设。
坚持依法行政。规范行政行为，做到合法行政、合理行政、程序正当、高效便 民、诚实守信、权责统一。深入贯彻《行政许可法》，继续推进行政审批制度改革，减少行政许可和审批事项，特别要减少投资审批、项目核准，落实企业的投资主 体地位。甲，组织调动各种社会资源，促进经济增长，通过全面正确履行政府职能，创造良好发展环境，增强企业投资的信心，增强社会消费的信心，增强人民群众 对国家发展的信心。
实行科学民主决策，各项决策都要做到程序（）、过程（）、结果（）。政府 重大决策的形成和执行都要加强调查研究，做到乙，尊重客观规律，提高决策的预见性、科学性和有效性。要推进政务公开，增加透明度，保障人民群众的知情权、 参与权、表达权、监督权，让人民群众知道政府在想什么、做什么，赢得人民群众的充分理解、广泛支持和积极参与。今年政府投资力度大、新上项目多，要确保监 管到位，绝不能搞劳民伤财的“形象工程”和脱离实际的“政绩工程”，绝不允许利用扩大公共投资为单位和个人谋取私利。各级政府都要自觉接受人大监督和政协 民主监督，强化监察、审计等专门监督，高度重视人民群众监督和新闻舆论监督，做到行政权力运行到哪里，监督就落实到哪里，财政资金运用到哪里，审计就跟进 到哪里。
切实转变工作作风。各级政府要坚定地贯彻中央的决策部署，紧密结合实际， 创造性地开展工作，使中央的各项政策落到实处，收到实效。领导干部要深入调查研究，及时发现问题，解决问题；丙。政府工作人员要始终保持昂扬向上、奋发有 为的精神状态，和广大人民群众一道知难而进，开拓进取，艰苦奋斗，共克时艰。
加强廉政建设和反腐败工作。以规范制度和制约权力为核心，针对腐败现象易发多发的领域和环节，从源头上防治腐败。坚决查处腐败案件，依法惩处腐败分子。我们一定要勤勉尽责，以实际行动和工作业绩、建设丁的政府，让人民放心，让人民满意。
47.依次填入第三段括号中的词语，符合语境、搭配合理的一项是（）。
A.民主公开科学公正依法规范
B.依法规范民主公开科学公正
C.依法规范科学公正民主公开
D.科学公正依法规范民主公开
48.将下面 A、B、C、D 选项依次还原至原文甲、乙、丙、丁处，语句顺序合理的一项是（）。
A.促进公平竞争，消除地区封锁，打破行业垄断
B.察民情、聚民智、听民意
C.密切联系群众，倾听群众呼声，关心群众疾苦，为群众排忧解难
D.务实、廉洁、为民、高效
49.下面的理解不符合原文的一项是（）。
A.与人民的期待相比，过去的一年，政府形式主义、官僚主义和腐败现象等问题还在一定程度上、一定范围内存在
B.政府自身建设要围绕经济又好又快增长、人民安居乐业、社会和谐稳定这个大局
C.推进行政审批制度改革，就是要减少投资审批、项目核准，落实企业的投资主体地位
D.在对待“形象工程”、“政绩工程”和公共投资的问题上，中央是持坚决反对和严厉打击的态度的
50.依据原文，推断或评析不恰当的一项是（）。
A.“行政权力运行到哪里，监督就落实到哪里，财政资金运用到哪里，审计就跟进到哪里”强调了外部监督的重要性，结合自觉接受监督和个人反省，就能实现民主决策
B.“切实转变工作作风”必须要以民为本，使中央的各项政策落到实处，收到实效
C.作为政府工作报告，本文具有言简意赅、提纲挈领的特点，突出了纲领性文件的方向性和指导性
D.防治腐败的源头在于规范制度和制约权力

逻辑判断

51．某领导在一次工作会议上说：“我们首先要有‘亲民’意识。有了‘亲民’意识，我们就能站在老百姓的角度来考虑问题，就能负责地为老百姓解决实际问题。如果我们及时帮助群众解决困难，那么干群关系就拉近了。”从领导的这句话，我们可以推出：
A．如果有“亲民”意识，那么干群关系就拉近了。其结果必然是，我们能及时帮助群众解决困难
B．如果有“亲民”意识，那么干群关系就拉近了。但是，其前提是，我们能及时帮助群众解决困难
C．只有具备“亲民”意识，我们才能站在老百姓的角度来考虑问题，才能负责地为百姓解决实际问题。其结果必然是，我们密切了干群关系
D．如果我们能负责地为老百姓解决实际问题，我们就具备“亲民”意识。但是，其前提是，我们必须重视干群关系
52．如果阿根廷参加联盟，则巴西和智利将抵制联盟。如果巴西和智利有一国抵制联盟，那么联盟就会名存实亡。而联盟没有名存实亡。由此可见：
A．巴西没有参加联盟
B．巴西参加联盟
C．智利或巴西至少有一国没有参加联盟
D．阿根廷没有参加联盟

53.第一个事实：电视广告的效果越来越差，一项跟踪调查显示，在电视广告所推出的各种商品中，观众能够记住其品牌名称的商品的百分比逐年降低。
第二个事实：在一段连续插播的电视广告中，观众印象较深的是第一个和最后一个，而中间播出的广告留给观众的印象，一般地说要浅得多。
以下哪项如果为真，可以使第二个事实成为对第一个事实的一个合理解释？
A.近年来，被允许在电视节目中连续插播广告的平均时间逐渐缩短
B.近年来，人们花在看电视上的平均时间逐渐缩短
C.近年来，一段连续播出的电视广告所占用的平均时间逐渐增加
D.近年来，一段连续播出的电视广告中所出现的广告的平均数量逐渐增加

（09 江西）

54． 在一次机关作风检查中，当场发现有四人上班期间在办公室打牌。单独进行身份询问时，戴眼镜的说：“我们都不是该单位的。”年轻的说：“至少有一人是该单位 的。”黑脸的说：“我什么都不知道。”穿皮夹克的说：“至少有一人不是该单位的。”经核实，四人中只有一人讲了真话。由此可见：
A．戴眼镜和穿皮夹克的不是该单位的
B．黑脸的是该单位的，但年轻的不是该单位的
C．年轻的不是该单位的，而戴眼镜的是该单位的
D．年轻的和穿皮夹克的都是该单位的
55．一则公益广告劝告人们，酒后不要开车，直到你感到能安全驾驶的时候才开。然而，在医院进行的一项研究中，酒后立即被询问的对象往往低估他们恢复驾驶能力所需要的时间。这个结果表明，在驾驶前饮酒的人很难遵循这个广告的劝告。下面哪项如果为真，能最有力地支持以上结论：
A．医院中被研究的对象估计他们恢复驾驶的能力通常比其他人更保守
B．医院中被研究的对象也被询问恢复对安全驾驶不起重要作用的能力所需要的时间
C．一些不得不开车回家的人就不饮酒
D．一般的人，对公益广告的警觉比医院研究对象的警觉高

56、如果丽丽参加同学聚会，那么小强、大壮和李铁也将一起参加同学聚会，如果上述断定是真的，则以下哪项也一定是真的？

A．如果丽丽不参加同学聚会，那么小强也不参加

B．如果小张、大壮和李铁在一起参加同学聚会，那么丽丽也参加

C．如果丽丽和小强参加同学聚会，那么大壮和李铁不会参加

D．如果李铁不参加同学聚会，那么丽丽也不参加

57．有些想从事行政管理工作的大学生报考了公务员，所有艺术专业的大学生都不想从事行政管理工作。

据此，可以推出（）

A．有些艺术专业的大学生没有报考公务员

B．有些艺术专业的大学生报考了公务员

C．所有艺术专业的大学生都没有报考公务员

D．有些报考了公务员的不是艺术专业的大学生

58．如果张生喜欢摄影，则他会喜欢旅游；如果他不喜欢摄影，则他会喜欢驾车；但是，如果张生不喜欢旅游，则他对驾车也就不感兴趣了。

据此，可以推出张生（）

A．喜欢旅游
B．喜欢驾车

C．不喜欢驾车
D．喜欢摄影

59．某省举行“文明城市”评比。4 位评委对大家普遍看好的 A、B、C 等 3 城市获得“文明城市”称号的可能性进行了分析预测。

评委甲说：“要么 A 市能获得，要么 C 市能获得。”

评委乙说：“如果 A 市与 C 市能获得，则 B 市也能获得。”

评委丙说：“只有当 B 市不能获得或者 C 市能获得时，A 市才不能获得。”

评委丁说：“我看 B 市能获得的可能性为零，而 A 市与 C 市一定能获得。”

评比结束后发现，4 位评委中只有一人预测成立。

据此，可以推出获得“文明城市”称号的城市是（）

A．A 市
B．B 市

C．C 市

D．A、B、C 等 3 市

60．某体育代表队在一次比赛中共获 A、B、C、D 等 4 个项目的奖牌若干枚。其中，A 项目奖牌数大于 C、D 两项目奖牌数之和，C 项目奖牌数大于 D 项目奖牌数，并且，在 D 项目上至少获得两枚奖牌，在 B 项目上至少获得一枚奖牌。

据此，可以推出该队在此次比赛中共获奖牌数至少是（）

A．10
B．11
C．12
D．13

定义判断

(08 辽宁)

61.考试信度是指考试的客观性：指一个考试反映考生真实水平的程度。

根据上述定义，对考试信度影响不大的一项是（）

A.同一篇作文，张老师给了 50 分，赵老师却只给了 30 分

B.许多女生都没有答对这道有关足球比赛的题目

C.考试这天天气特别闷热，许多同学的发挥受到影响

D.高考前数学老师押中了两道大题，考后同学们都很高兴

62.竞争是两种或两种以上生物互相争夺资源和空间。竞争的结果常表现为相互抑制，有时表现为一方占优势，另一方处于劣势或灭亡。

下面两种生物表现不是竞争的是（
）

A.猴群为争夺王位而进行的斗争
B.水稻田中的水稻和杂草

C.同一块草地上的牛和羊
D.同一个池塘中的草鱼和鲫鱼

63.民事法律关系，是由民法规范调整的发生于民事主体之间的具有民事权利义务内容的社会关系。下列哪种情形形成民事法律关系？（）

A.男青年甲与女青年乙约定一起外出游玩

B.男青年甲与女青年乙相互鼓励共同进步

C.男青年甲与女青年乙确定恋爱关系

D.男青年甲赠与女青年乙定情信物

64.强度相对数是两个不同性质但又有联系的总量指标之间的比值，用以说明现象的强度、密度、和普遍程度的综合指标。

根据以上定义，以下描述属于强度相对数的有（）(有争议)

A.2006 年，我国人均 GDP 超过 2000 美元

B.2007 年，某地区城镇在职职工的人均月工资为 1800 元

C.美国与中国的人均 GDP 之比约为 20：1

D.2008 年 1 月某地区劳动生产率为 3000 元/人

65.季节变动是指某些客观现象在一年之内随季节的更替而出现某种有规律性的明显波动

根据以上定义，下列属于季节变动的是（）

A.2008 年春天长沙出现 50 年一遇的冰冻天气

B.2006 年 6-8 月长沙西瓜销售量全年最高

C.2007 年报考研究生人数比 2006 年减少 7.2 万

D.2007 年冬季我国居民消费价格指数上升迅速

66.化是一种与科学方法完全相反的思维方式。科学方法要求人们通过考察所有可收集到的信息，然后在此基础上形成一个可以用来解释所有信息的规律，然后再检验这个规律的合理性。而泛化则是只根据某一个事实或者某一个事件来形成一般的规律，并且从不检验这个规律的合理性。
根据上述定义，下列各项中属于泛化的是（）。（有争议 B/D）
A.王同学一直是学校的长跑冠军，但却在最近的一次比赛中落败，王同学认为这是由于雨后跑道湿滑，影响了他的发挥所致
B.爱因斯坦在念小学和中学时，功课平常，举止缓慢，不爱同人交往，老师和同学都不喜欢他，有一位老师曾经说：“爱因斯坦，你长大后肯定不会成器。”
C.小章在与女友约会时迟到了，他看到女友坐在那里一言不发，心里想：“她一定是因为我迟到而生气了。”
D.小柳最近事事不顺，经常被上司训斥，在公交车上丢了钱包，搬东西又扭了腰，他觉得这是最近时运不济
67.“登门槛”效应是指在提出一个较大要求之前，先提出一个小的要求，从而使别人接受较大要求的可能性增大的现象。
根据上述定义，下列各项中符合“登门槛”效应的是（）。
A.一项调查显示，某城市居民愿意为挽救濒危物种捐款的比例为 48%，而如果先请人们在挽救濒危物种请愿书上签名（几乎每个人都会同意签名），再请他们捐款，愿意捐款的人数增加了 20%
B.精明的商家在销售商品时往往把价格定得远远超过实际应有的价格，然后让顾客在讨价还价时接受一个相对的低价，实际上这个低价仍然高于商品应有的价格，但顾客往往乐此不疲
C.某品牌的一款笔记本电脑因性价比不高而市场占有率较低，厂家为此制定了一个促销方案，购买该款笔记本电脑即赠送鼠标、MP3 和 U 盘，结果该款笔记本电脑的销售量大幅度提高
D.某企业成功研制了一种祛除烟渍的洁白牙膏，由于其祛除烟渍效果较好而获得了市场的好评。该企业趁热打铁，又推出几款不同口感的洁白牙膏，尽管只是将前一种产品稍加改良而成，但仍然成为畅销产品
68.“过渡理由”效应是指附加的外在理由取代人们行为原有的内在理由而成为行为的支持力量，从而行为由内部控制转向外部控制的现象。
根据上述定义，下列各项中不符合“过渡理由”效应的是（）。
A.由于受到舆论的压力才迫使自己的行为符合道德规范的人，舆论压力一旦失去，他的行为也会自然地超出道德

的范围
B.某研究所研究员小张干一行爱一行，刻苦钻研业务，将研究工作变成自己的兴趣所在，在科研工作中取得了令人瞩目的成就
C.处于管理岗位的人会发现奖励的刺激会在某种程度上促使员工保持高涨的热情，但是如果在很长一段时间里保持不变，一旦失去外在奖励或者奖励无法满足员工的需要时，结果就会反而不如从前
D.一位老人把附近吵闹的孩子叫到一起，告诉他们谁叫的声音越大，谁得到的报酬就越多，到孩子们已经习惯于获取奖励的时候，即不再给予报酬，结果，孩子们对大声吵闹失去了兴趣，再也不到老人所住的房子附近大声吵闹
69.受 欢迎的公众指的是组织盼望与其建立和发展关系，对方也有相应的需求，主动与组织建立关系的公众。被追求的公众是指组织单方面希望建立和发展关系，而对方则 缺乏相应的热情，需要组织去努力争取的公众。不受欢迎的公众是指组织方面不愿接触，力图躲避，但对方想建立和发展关系并穷追不舍的公众。
如果我们把企业看作是组织的话，对于企业来说，不受欢迎的公众是（）。
A.政府主管部门
B.慕名而来的应聘者
C.企业的竞争者
D.揭发企业不法行为的记者
70.威客是指通过互联网把自己的智慧、知识、能力、经验转换成实际收益的人，他们在互联网上通过解决科学、技术、工作、生活、学习中的问题从而让知识、智慧、经验、技能体现经济价值。
根据上述定义，下列各项中属于威客或威客模式的网站是（）。
A.某网站提供近三十年的学术论文的检索，但如果要全文下载要收取一定的费用
B.赵教授是医治心脑血管疾病的知名专家，为更好地为广大患者服务，他在互联网上创建了个人网页，为心脑血管患者提供免费专业咨询，另一方面也使赵教授所在的医院提高了知名度，吸引更多的患者前来求医
C.某大型家电生产企业开办了自己的网站，消费者在使用该企业所生产的家电的过程中遇到任何问题均可在网上留下地址和联系方式，该企业提供上门服务
D.近年来，有这样一种网站在互联网上悄然兴起，任务发布者可以在网站上发布任务，并将任务奖金全额预付给该网站，从而吸引众多的网友参与任务，而网站将部分奖金支付给任务完成得最好的一位参与者

类比推理

71．地衣：苔藓
（有争议）
A．腊月：十二月　B．小姨子：妻弟
C．竖子：叛徒　D．蝉联：阔别

72．燕子：春天
A．知了：夏天　B．山鸡：高原
C．蟋蟀：冬天　D．白药：云南

73．柳絮：杨花
（有争议）
A．松子：榆钱　B．月华：幽兰
C．芙蓉：荷花　D．菊花：银甲

74．灭火器：干粉
（有争议）
A．课桌：书本
B．学习：经费
C．打印机：打印纸

D．电灯：电线

75．中国：台湾
A．北京：城市　　B．马：千里马
C．中国：香港　　D．知识分子：学者

图形推理

76. A

77．(D) （07 黑龙江）

78.
（D）（09 四川下半年）

79.（D）

80. （C）

常识判断

08（安徽）

81．以下说法完全正确的是：（）

A 按表达方式分，诗歌可以分为抒情诗、叙事诗，《木兰诗》、《周总理，你在哪里》都是叙事诗

B《背影》和《春》都是朱自清的散文，《藤野先生》、《社戏》都选自鲁迅的小说集《呐喊》

C 杆《最后一课》和《竞选州长》都是短篇小说，前一篇的作者是都德，后一篇的作者是马克·吐温，他们都是法国人

D 杆《捕蛇者说》的作者柳宗元，《陋室铭》的作者刘禹锡和《石壕吏》的作者杜甫，都是唐朝人

82.以下是对中国文化艺术的文言别称，属于美术的是：（）

A 杆丝竹 B 杆墨宝 C 杆丹青 D 杆金石

83．大雁在飞翔时的队形，有时是“一”字形，有时是“人”字形。影响它们飞翔时队形变化的主要因素是（）。
A．大雁数量　　B．飞行方现　　C．地磁线角度
D．风向的变化

84．高气压中心附近的高空气流会向低空流动，空气在下降过程中温度会上升。所以，高气压中心附近的天气一般是（）。
A．晴天
B．阴天　　C．强风　　D．雷雨
85．我们把海螺壳扣在耳朵上，可以听到像海潮一样的声音，其实这是（）。 有争议 B/D
A．风吹进海螺壳的声音
B．颅内血液流动的声音
C．海螺运动发出的声音　　D．外界的杂音
86．刷牙可以保持牙齿健康和口气清晰，牙膏的主要原料是（）。
A．摩擦剂

B．保湿剂　　C．泡沫剂　　D．香味剂
87．去年下半年以来，一场始发于西方国家的金融危机席卷全球，这场危机对我国经济也产生了影响，下列情形最有可能是直接受国际金融危机影响的是(　　)。
A．某大型外贸型玩具加工厂由于用工短缺，不得已减少国外订单数量
B．吴老板经营的小型豆制品加工石由资金短缺，无法得到银行贷款而倒闭
C．由于市场对钢材需求的增加，某钢厂预计今年上半年的销售额将出现上涨
D．因为出口订单缩水，某服装生产企业裁员 35%，并拟降低管理层年薪

88.根据宪法和组织法的规定，下列有权制定地方性法规的机关是：（）

A 杆合肥市蜀山区人民代表大会
B 杆安徽省人民政府

C 杆中共合肥市委
D 杆合肥市人民代表大会

89 下列机构(简称)不属于我国民主党派的是：（）
A 杆侨联 B 杆民革 C 杆台盟 D 杆民盟

90.两千多年来，儒家思想之所以能够长盛不衰，主要是因为：（）

A 杆中国崇尚以德治国，儒家思想受统治阶级重视

B 杆中国是礼仪之邦，儒教思想集礼教之大成

C 杆儒家思想本身具有兼容和发展的特性

D 杆其他思想对儒家思想不构成威胁

资料分析

资料一：

据海关统计数据显示：2004 年 1-10 月，医药产品进出口贸易总额为 87.39 亿美元，同比增长 19.04%。其中出口 45.61 亿美元，增长 13.11%；进口 41. 8 亿元，增长 25.3%。

从 贸易结构看，2004 年前 10 个月医疗器械占医药产品贸易总额的 41.5%。化学原料药品所占比例为 31.68%，中成药和卫生材料所占比重在 8%左右。 从进口结构看，进口最大的仍然是医疗器械，占医药产品进口金额的比例达到 53.32%，其次是化学原料药品为 16.44%，再次是中成药的 14.32%和 西药的 12.73%。在出口的产品结构方面，46.65%为化学原料药品，30.67%为医疗器械，卫生材料所占比例也达到了 12，77%。

另据海关统计数据显示，2005 年 1-9 月中药出口总额突破 5 亿美元，同比增长 18.23%。对亚洲、北美洲和欧洲的中药出口分别占我国中药出口总额的 66.08%、14.56%、14.46%；对南美洲、非洲和大洋洲的出口占我国中药出口总额的 4.9%。

91.2003 年 1--10 月，我国医药产品实现贸易顺差约为多少亿元？【】

A.6.98
B.5.94

C.4.26
D.3.83

92.2004 年前 10.个月，我国化学原料药贸易总额约为中成药和卫生材料贸易总额的【】

A.1 倍
B.2 倍
C.3 倍

D.4 倍

93.根据材料.下列说法正确的是【】

A.2004 年 1-10 月，医疗器械进口贸易总额约占同期医药贸易总额的 3/5

B.2004 年化学原料进口年增长率高于医疗器械的进口年增长率

C2004 年 1-10 月，医疗器械进出口的贸易顺差额为 8.29 亿美元

D.卫生材料出口贸易总额约是化学原料进出口总额的 32.6%

94.2004 年 1--10 月，医疗器械占医药产品贸易总额的比例是（）

A.53.32%
B .41.5%
C.31.68%
D.52.2%

95.根据材料，不能推出的为【】

A. 2005 年 1---9 月中药出口总额与 2004 年同期相比增长了

B.2005 年 1---9 月中药出口总额增长率比 2004 年 1--10 月高 2.3 个百分比

C. 目前亚洲成为我国中药出口的主要地区

D.我国对北美洲的中药出口总额比南美洲高

资料二：

2000 一 2005 年中国污染治理资金来源构成(亿元)

96.下列关于 2002-2005 年中国污染治理资金来源的说法正确的是()。

A.“财政预算内资金”逐年增加

B.“其它资金”逐年增加

C.“财政专项资金”逐年增加

D.“财政专项资金”的比重逐年增加

97.2000－2005 年中国污染治理资金来源中,“财政预算内资金”比重最大的年份是()。

A.2000 年
B.2001 年

C.2002 年
D.2003 年

98.2002－2005 年中国污染治理资金来源,“其它资金”的年平均增长量是()。

A.60 亿元
B.65 亿元

C.114.3 亿元
D.75 亿元

99.2000 年到 2005 年的 6 年中,在中国污染治理资金来源中,“财政预算内资金”的 6 年总和相当于 2005 年“其它资金”的()。

A.31.5%
B.40.6%

C.43.2%
D.51.8%

100.2001－2005 年,中国污染治理资金总额增速最小的年份是()。

A.2004 年
B.2003 年

C.2002 年
D.2001 年

2.33 汕头农信题重新整理-更新到 80 题

本文原发于应届生 BBS，发布时间：2011 年 4 月 18 日

数学题

1．16，23，9，30，2，（）
A．37　B．41　C．45　D．49
答案：a

2．2，1，3，10，103，（）
A．8927　B．9109　C．9247　D．10619

答案：d

3．1，2，7，19，138，（）
A．2146 B．2627 C．3092 D．3865
答案：b 原数列具有如下关系：（n≥3，且 n∈Z）。

4． ， ， ，4.8，2.32，()
A．5.9 B．1.83 C．6.5 D．7.8
答案：c 原数列各项整数部分为：1，2，3，4，5，（6）

5. 4，4，9，29，119，()。
A. 596 B. 597 C. 598 D. 599
答案：d

11.一个水池子，甲、乙两管同时开，5 小时灌满，乙、丙两管同时开，4 小时灌满。如果乙管先开 6 小时，还需要甲、乙同时开 2 小时才能灌满（这时乙管关闭），那么乙管单独灌满水池需要（ ）小时。
A．15 B.10 C.20 D.25
答案：c (1-1/5x2-1/4x2)÷2=1/20 1÷1/20=20（天）

12. 某银行设立大学生助学贷款,分 3～4 年期，5～7 年期两种。贷款年利率分别为 6.03％、6.21％，贷款利息的 50％由国家财政贴补。某大学生预计 7 年后能一次性偿还 3 万元，问他现在大约可以贷款多少（精确到 0.1 万元）？（ ）

A. 2.5 万 B. 1.7 万 C. 2.3 万 D. 2.7 万
答案：a

13.小蔡去超市购物，她买了 1.6 千克苹果，4 磅食油和 3.8 市斤芦柑。请问小蔡买的这：二种食品最重的是哪一种?
A.苹果 B.食油 C.芦柑 D. 三者一样重
答案：c

14.同时点燃两根长度相同的蜡烛，一根粗一根细，粗的可以点五个小时，细的可以点四个小时，当把两根蜡烛同时点燃，一定时间吹灭时，粗蜡烛剩余的长度是细蜡烛的 4 倍，问吹灭时蜡烛点了多少时间？
A.1 小时 45 分 B.2 小时 50 分 C.3 小时 45 分 D.4 小时 30 分
答案：c

15.某一地区在拆迁时，拆迁办组织三个部门的人将长木锯成短木，树木的粗细都相同，只有长度不一样，甲部门锯的树木是 2 米长，乙部门锯的树木是 1．5 米长，丙部门锯的树木是 1 米长，都要求按 0．5 米长的规格锯开，时间结束时，三个部门正好把堆放的树木锯完，张三那个部门共锯了 27 段，李四那个部门共锯了 28 段，王五那个部门共锯了 34 段，请问张三属于那个部门?那个部门锯得最慢?
A．属于丙部门，甲部门最慢。 B．属于乙部门，丙部门最慢。
C．属于甲部门，丙部门最慢。 D．属于乙部门，乙部门最慢。
答案：b

16.有一个四位数，能被 72 整除，其千位与个位之和为 10，个位数是为质数的偶数，去掉千位与各位得到一个新

数为质数，这个四位数是多少?
A．8676　B．8712　C．9612　D．8532
答案：b

17.某市一体育场有三条同心圆的跑道，里圈跑道长 1/5 公里，中圈跑道长 1/4 公里，外圈跑道 3/8 公里。甲、乙、丙三人分别在里、中、外圈同一起跑线同时同向跑步。甲每小时跑 3.5 公里，乙每小时跑 4 公里，丙每小时 5 公里，问几小时后三人同时回到出发点？

A.8 小时　B.7 小时　C.6 小时　D.5 小时

答案：c

语言题

21.从目前销售情况来看，全球一个季度可卖出 iPad 约 400 万台，接近同期笔记本电脑全球销量的 1/10。美国分析师估计，iPad 上市以来以为苹果公司赚得数十亿美元进账，而由于 windows 设备市场份额缩减，所以微软市值损失了 500 亿美元。更可怕的是，iPad 孤军奋战的日子就要过去了，谷歌、三星、黑莓和微软等几乎所以 IT 巨鳄们，都排着队伍推出平板电脑。

这段文字要表达的主要意思是：

A.iP 已经成为苹果公司的重要利润源　B.目前全球笔记本电脑销量仍高于 iPad

C.平板电脑就笔记本电脑构成重大威胁　D.销量的背后体现科技之间的激烈竞争

答案：c

22.人类一直就不知道什么是最好的生活，即使万一猜到了，也肯定不知道如何去实现最好的生活，即使碰巧猜到了什么是实现最好生活的条件，也一定做不成，这是一个难以置信的事实，但确实如此，根本上说，这是因为，人类的好事需要普遍合作，而人性的缺陷总是使任何普遍合作成为泡影。

这段文字要表达的主要意思是：

A．实现最好的生活是人类追求的目标

B．只要普遍合作才能实现人类的美好生活

C．人性的缺陷使人类无法达到最好的生活

D．人性具有反合作的缺陷

答案：c

23.在民意职权力的地位不平等时，民意就无法获得权力的尊重，在权力面前自保尚不可得，更何谈让权力听话？

因此，要让民意真正发挥作用，除了给予民意力量外，别无他法，权力尤其需要明白的是，民意就是权力动作的前提和基础，而尊重民意的体现，也并非事事按照民意办——在限于某些条件无法依民意而行事的时候，向公众坦诚原因，求得民众的谅解，这是达成权力和民意双赢的必由之路。

通过这段文字，作者的主要观点是：

A．只有尊重民意的权力才是合法的权力

B．权力应服从民意，不能服从时应保持坦诚和谦卑

C．民意无法获得权力尊重的根本原因是民意的力量弱小

D．权力和民意双赢的关键在于民众的知情和谅解

答案：d

24.2010 年 10 月，国家广电总局电影局副局长毛羽公开表示：“虽然截至目前电影票房已经完成 80 亿元，然而观影人数同比并无增加，票房提高主要依赖于票价提升。”这就解释了为何影院越来越多，看电影却越来越贵的疑问，可以看出的是，中国电影。

填入划横线部分最恰当的一句是：

A.票价高的主要原因还是电影业发展不足

B.高票房的成绩并不能掩盖其发展过程中存在的许多问题

C.在无限风光的背后，暗藏的是一点冲动和一丝乱象

D.与其说创造了“票房奇迹”，不如说创造了“票价奇迹”

答案：d

25.“经济学家以及政治哲学家之思想，其力量之大，往往出乎常人意料。事实上统治世界者，就只是这些思想而已。许多实行者自以为不受任何学理之影响，却往往当了某个已故经济学家之奴隶。狂人执政，自以为得天启示，实则其狂想之来，乃得自若干年以前的某个学人。我很确信，既得利益之势力，未免被人过分夸大，实在远不如思想之逐渐侵蚀力之大。”

通过这段文字，作者想表达的主要观点是：

A.政治家是思想家的奴隶

B.狂人执政受学理的影响较小

C.既得利益的势力易被夸大

D.思想的影响力非常大

答案：d

26．春秋战国时期的成语故事与故事中的主人公对应有误的一项是( )。

A．立木取信——商鞅

B．卧薪尝胆——勾践

C．围魏救赵——孙武

D．图穷匕见——荆轲

答案：c

27．下列说法中，所含光学知识原理达两种以上的是( )。

A．镜中花，水中月

B．凸透镜

C．海市蜃楼

D．潭清疑水浅

答案：c

28．对于古代称谓说法错误的是( )。

A．阁下是对长辈的尊称

B．足下是下级对上级或同辈之间相互尊敬的称呼

C．内子用于丈夫对别人称自己的妻子

D．“舍”用以谦称自己的家或自己的卑幼亲属

答案：a

29．下列关于我国传统节日的描述，与古代的说法或传说不相符的是( )。

A．元宵节挂灯最早跟佛教仪式有关联

B．清明节吃寒食最早是为了纪念一位先皇

C．中秋节吃月饼曾与反抗元朝的统治有关

D．古代的春节叫元旦，意为一年的第一天

答案：b

30．以下不可能成为非物质文化遗产的是( )。

A．针灸

B．济公的传说

C．绍兴黄酒的酿制

D．青岛“啤酒节”

答案：d

31．人生是一个容器，可这个容器的容量实在是非常____。愁苦和畏惧多了，欢乐与就少了。

填入划横线部分最恰当的一项是( )。

A．庞大胆量

B．可观轻松

C．有限勇气

D．莫测勇敢

答案：c

32．座右铭：本来指写出来放在座位边上用来激励、警戒、约束自己行为的格言警句，后来把一个人铭记在心或经常自我提醒的一句或少数几句格言警句也叫做座右铭。

根据以上定义，下列语句中不适合用作座右铭的是( )。

A．天若有情天亦老，人间正道是沧桑

B．先天下之忧而忧，后天下之乐而乐

C．良言一句三冬暖，恶语伤人六月寒

D．横眉冷对千夫指，俯首甘为孺子牛

答案：a

33．柔性管理：组织以人为中心，灵活运各种管理方法，通过影响人的心理，产生良好的管理效果。

以下属于柔性管理的是( )。

A．张莉 7 岁的孩子感冒发烧，家中无人照看，只好带着上班，领导让她调休，送孩子去医院。

B．某机关组团出国学习考察，顺道去迪尼乐园游玩了一天，有关领导特批报销费用

C．办公室主任负责考勤，无论谁推迟，勤记录均为合格，同事关系相处很好。

D．新员工小王试用期培训考试不合格，车间主任考虑她是副总的亲戚，破例让她转上岗。

答案：a

34．“笼屉”作为寻常百姓家必备的炊具．从来没有登上过大雅之堂。据说最的待遇是在旧社会曾用笼屉作为饭店门口的幌子，食客们只要一看到门口悬挂的笼屉层数，就知道饭店的档次。

填入划横线部分最恰当的一项是( )。

A. 优厚
B.体面
C.优惠
D. 特殊

答案：b

35．《权谋书》成书于汉成帝鸿嘉四年，是刘向在校书的过程中__而成的。他编辑此书的目的也是有感于当时社会风俗的奢靡荒淫，礼教零落，用历史上古圣先贤的事迹和流传下来的格言警句来引起皇帝的____。

填入划横线部分最恰当的一项是( )。

A．整理兴趣

B．总结反思

C．编写警戒

D．分析警惕

答案：c

36.地球之外究竟有无生命，过去的科学知识告诉我们，地球上的高文明生命形态，在太阳系内是惟一的。1984年，英国科学家在南极拾到一块陨石，经过美国科学的研究证明，这块来自外太空的陨石内含有高浓度的有机体（或说原始的微生物），说明地球不是惟一有生命的地方。当外星人近20年前首次出现在银幕上的时候，科学家们仍然没有发现任何此类活生生的生命，但是他们认为，　　。

填入横线部分最恰当的是（　　）。

A. 其他星球也具备养育生命的条件
B. 其他星球不具备养育生命的条件

C. 其他星球也存在生命
D. 其他星球不存在生命

答案：a

37.究竟国家与个人对个人的医疗健康应分别承担多大比例，是一个_____选择问题，而不是政府可以任意决定的事项。要让民众有机会参与这一重大财政决策，透过人大的审议机制，将自己的意愿_____到长期的财政安排中。
A 公共 体现　B 公众 融合

C 大众 反映　D 集体 表达

答案：a

38.要表达“我们能赶上前人，创造出比前人更辉煌的业绩”
这个意思，下列四句中语气最强烈的一句是：
A．难道我们还不如前人，创造不出比前人更辉煌的业绩?

B．不管怎样，我们会超过前人，创造出比前人更辉煌的业绩!
C．我们创造的业绩将是前人无法比拟的，谁不认为我们比前人强?

D．我们无论如何不会比前人逊色，要创造比前人更辉煌的业绩！

答案：a

39.分子生物学的研究表明：(　)。
A.细胞是遗传信息的载体
B.细胞核是遗传信息的载体
C.DNA 是遗传信息的载体
D.染色体是遗传信息的载体

答案：c

40.某市公开选拔了一批党政领导干部。从年龄结构上看，____的这批干部普遍年轻；从____上看，他们的教育背景普遍较好；至于他们是否具有____的能力和水平，还需要在实践中进一步检验。

A．履职　履新　履历

B．履职　履历　履新

C．履新　履职　履历

D．履新　履历　履职

答案：d

41.将下列无序的语句，按合理的逻辑关系，还原为一则完整的简讯，正确的一组是( )。

①职业中介聚集地和自发形成的人力资源交易场所为重点

②清理整顿人力资源市场秩序的专项行动

③检查中介机构、用人单位遵守就业管理有关法律法规情况

④本市将开展

⑤2009 年 2 月 9 日至 3 月 9 日

⑥以工商企业密集区、流动人口聚居地

A．④②⑤③⑥①

B．⑤④②⑥①③

C．⑥①④②③⑤

D．⑤④⑥①②③

答案：b

42．下列划线的成语。使用不恰当的一句是( )。

A．公安人员昼伏夜出，经过二十多天的侦查，终于抓获了这个黑社会头目。

B．个别民警认为工作时间饮点酒是小事一桩，就不以为意，结果因违犯公安部颁布的“五条禁令”而受到处分。

C．解决返乡农民的再就业问题，是当前头等大事，各乡镇领导切不可对此置之度外。

D．不管大家跟他怎么解释，他仍是振振有词地说：“不管怎样，我还是保留自己的观点。”

答案：a

43.与下面句子语法结构相同的一句是（ ）。

人们才发现自己马群里的马在一夜之间忽然变多了。

A．有人看见你在大街上拿着书走来走去。

B．他曾经看见两位虎头虎脑的青年从桃园茶社里慢慢地走出来。

C．交通局派来的一辆由最好司机驾驶的最好的汽车，早已等在养老院门口。

D．他一直密切关注 IT 产业的发展情况。

答案：b

图形图题

不会上图。。。

推理题

49.甲、乙、丙、丁、戊分别住在同一个小区的 1、2、3、4、5 号房子内。现已知：①甲与乙不是邻居。②乙的房号比丁小。③丙住的房号数是双数。④甲的房号比戊大 3 号。
根据上述条件，丁所住的房号是( )。

A．2 号　B．3 号　C．4 号　D．5 号

答案：b

50.中兴集团要招聘 20 名中层管理人员，最不可能被招上的学历是大专以下，或是完全没有管理工作经验的人，而懂英语或懂日语的人被录用的可能性更高。
　　如果上述断定为真，以下哪位求职者最有可能被选上?(　　)
A．张先生现年 40 岁，中专学历，毕业后曾到京华大学经济管理学院进修半年，最近刚辞去已任职 5 年的华庭宾馆大堂经理的职务
B．王女士是经济管理学院的副教授，硕士学历，出版有管理学专著，曾任某商场公关见习经理
C．刘小姐是外语学院 2000 年本科毕生．毕业后当过半年涉外导游，近两年做专职翻译，精通英语和日语
D．老孙曾是闻名遐迩的南行集团总裁，曾被誉为无学历、无背景、白手起家的传奇式企业家。因为南行集团的倒闭使他不得不头做起来
答案：b

51.春秋、战国的确是中国历史上举足轻重的“盛世”，虽然政治上混乱不堪、军事上征战连绵，痛苦、泪水、鲜血始终纠缠着这一时期的人们，但对于思想、对于文化、对于科技等等却是前所未有，甚至空前绝后的“黄金时期”，甚至乎从无序的政治混沌角度着眼，旧有政治体系在激烈的社会变革中土崩瓦解，代之以更为先进、更加充满活力的新兴政治架构，亦不失为一种良性事实。即使攻战杀伐不休的军事活动也催生出《孙子兵法》这样的“珍珠”，也用大国吞并小国的方式为中国大地注入了新鲜的血液。如果乱世拥有的只是痛苦，那么璀璨的文明就无以诞生，也无以继复。
根据这段文字，可以推断出下列哪一选项为正确的？（　　）
A. 春秋、战国这样的“盛世”与唐朝盛世是完全不一致的，前者主要表现在文化上、思想上、科技上，后者则主要体现在平稳的政治上
B. 如果旧有政治体系在激烈的社会变革中土崩瓦解，国家将会变得更有活力、更加先进，所以动乱也有其合理的一面
C. 弱肉强食的社会环境对中国的历史发展来说是正当的，因为它可以为中国不断注入新鲜的血液
D. 乱世有痛苦，但也可以产生灿烂的文明，东晋十六国及南北朝时期虽然战祸连绵，但是文化、科技繁盛，所以不能完全否认其历史意义
答案：d

52．气候变暖后，一般中高纬度地区粮食产量增加，而热带和亚热带只能以一些耐高温作物为主，产量下降，尤其是非洲和拉丁美洲。全球最贫穷的地区饥荒危机将增加，饥饿和营养不良引起机体免疫力下降，增加人们对疾病的易感性。

由此能推出( )。

A．中高纬度并非是全球最贫困的地区
B．非洲和拉丁美洲存在全球最贫困地区
C．全球变暖对中高纬度气候的影响小于对热带和亚热带气候的影响
D．全球变暖对非洲和拉丁美洲粮食产量的影响高于世界平均水平
答案：d

53．某联邦议院规定，只有在联邦议院中占有至少 5％议席的政党才能组成议会党团。只有议员人数不足 5％的政党．在征得绝大多数议员同意后，可以组成议会集团。议会集团只享有部分议会党团被赋予的权利。
根据这段文字，可推知，在该联邦议院：
A．能组成议会党团的政党不能组成议会集团
B．能否组成党团或集团最终需由联邦议会进行裁决
C．少于联邦议院议席 5％的政党不可能组成议会集团
D．该制度避免了议员们过于集中于某一议会党团或集团
答案：a

54．莱姆病，像许多其它的人兽共患病一样．是由通过吸食脊椎动物类宿主血液从而携带病原体的昆虫进行传播的。长久以来，科学家们认为白脚鹿的种群密度是莱姆病发病率最好的预报因素。然而，在纽约东南部一个莱姆病高发区，一项历时 13 年的对莱姆病生态学中的决定因素进行的研究中，推翻了这一观点，因为在莱姆病发病率高的年份中，白脚鹿的种群数量一般比莱姆病发病率低的年份低。
上述论述基于以下哪一种假设?( )
A．从未爆发过莱姆病的地区通常白脚鹿的种群数量比较低

B．莱姆病爆发之前白脚鹿的种群数量不会显著降低
C．其他物种的种群数量也可作为莱姆病发病的预报因素
D．白脚病的种群数量提高是其他疾病爆发的先兆
答案：b

55．阿尔迪、里德尔等德国超市折扣连锁店在全球食品涨价潮中逆市走俏。德国模式的折扣连锁店经营方式不同于普通超市、家庭店铺或法国特色的农民市场。它的店面一般仅有两三百平方米，过道狭窄，商品包装简单，80％以上的商品都是食品和饮料，其价格一般要比普通超市低 30％到．50％。分析人士认为，德国折扣连锁模式在食品涨价潮中逆市走俏的原因是多方面的。除了其“低价”优势外。折扣店品种少、规模大的采购模式使新开店成本很低。
以下哪项对上述分析人士的解释有所削弱?( )
A．德国折扣连锁商店在法国零售业的市场份额已经从一年前的 10．5％上升到 11．2％，与此同时家乐福等大型超市的市场份额却在下降
B．低成本战略和低价战略是所有超市都在尽可能使用的经营战略，即力求在“价格优势”上压倒竞争对手
C．里德尔折扣连锁店在挪威被当地一家超市连锁店收购，挪威本土的这家连锁店，恰恰是德国折扣连锁模式的翻版
D．家乐福等大型超市多年来有自己的经营模式、经营理念并且形成了其特有的企业文化
答案：b

56. 炎热的夏季使人难以忍受，年轻的王龙躲进有空调的小汽车里过夜，第二天人们发现他时，他已死在车里多时，经法医解剖，排除了王龙因疾病死亡的可能和被人谋杀的可能。那么王龙是怎么死的()
A. 汽车里缺氧而死
B. 温度调得太低冻死
C. 一氧化碳中毒死亡
D. 不能确定
答案：c

57．必要条件：当一事物情况 M 不存在时，另一事物情况 N 也一定不会存在，那么前者(M)就是后者(N)的必要条件。
根据这一定义，下列各项中，M 与 N 构成必要条件关系的是( )。
A．一个数能被 2 整除(M)，该数为偶数(N)
B．发生重大安全责任事故(M)，人员伤亡(N)
C．良好的家庭教育(M)，孩子成才(N)
D．一个国家自然资源丰富(M)，该国经济发达(N)
答案：a

58.百合：鲜花：花店
A. 鲫鱼：动物：菜场
B. 木材：树木：森林
C. 沙发：家具：客厅
D. 衬衣：衣服：商场
答案：d

59 地震：核试验

A. 天灾：人祸
B. 辛迪加：垄断
C. 感冒：洗澡
D. 疾病：医生
答案：a

60. 木偶：傀儡
A. 二氧化碳：一氧化碳
B. 冒失鬼：马大哈
C. 炒鱿鱼：辞职
D. 兰花：桂花
答案：c

61.励精图治对于()相当于()对于错失良机

A. 治国安民 时不再来
B. 横征暴敛 千钧一发
C. 国富民强 瞻前顾后
D. 兢兢业业 争分夺秒
答案：c

62.重力对于滤水相当于()对于()
A. 镜子 反射
B. 书本 知识
C. 运动 惯性
D. 质量 重力
答案：d
材料分析题
一、答案：addcd

二、
2009 年 H 省年末常住人口达到 7034.4 万人，出生人口 90.7 万人，出生率为 12.93‰；死亡人口 45.1 万人，死亡率为 6.43‰；净增人口 45.6 万人。
2003~2009 年 H 省城乡居民收入（元）
2009 年城镇居民人均可支配收入达 14718.3 元。其中，工资性收入 9830.6 元，增长 10.66%；转移性收入 4674.2 元，增长 18.4%。农民人均纯收入达 5450 元，增长 7.4%。其中，工资性收入 2251 元，增长 13.7%。城镇居民人均消费支出 9678.8 元，增长 6.5%；农民人均生活消费支出 3350 元，增长 7.2%。城镇居民家庭恩格尔系数（即居民家庭食品消费支出占家庭消费支出的比重）为 33.6%，农村居民家庭恩格尔系数为 35.7%，分别比上年下降 1.1 和 2.5 个百分点。城镇居民人均建筑面积 29.95 平方米，农民人均居住面积 31.9 平方米，分别增长 1.5%和 4.0%。

96．2009 年 H 省的人口自然增长率为：
A．6.5‰ B．6.9‰ C．7.2‰ D．12.6‰
答案：a

97．2009 年 H 省城镇居民人均可支配收入比上年约增长：
A．8.7%　B．9.2%　C．9.5%　D．9.8%
答案：c

98．2003 年至 2009 年 H 省城镇居民人均可支配收入和农民人均纯收入差距最大的年份是：
A．2005 年　B．2006 年　C．2008 年　D．2009 年
答案：d

99．2008 年 H 省城镇居民人均建筑面积约比农民人均居住面积：
A．少 1.62 平方米　B．少 1.17 平方米　C．多 0.23 平方米　D．多 0.85 平方米
答案：b

100．根据材料，下列表述不正确的是：
A．从 2003 年至 2009 年 H 省农民人均纯收入增加最多的是 2008 年
B．2008 年 H 省农村居民家庭恩格尔系数比城镇居民家庭恩格尔系数高 2.1 个百分点
C．2008 年 H 省城镇居民人均消费支出不足 9000 元
D．除 2009 年外，H 省城镇居民人均可支配收入增加额逐年递增

答案：c

部分图上不了。。。。以上仅供参考。。。继续整理中。。。。

2.34 韶关农信社的一些考试情况

本文原发于应届生 BBS，发布时间：2010 年 4 月 11 日

今天上午到韶关电大参加韶关农信社的笔试，下面，我就把这次考试的一些情况说下吧，希望对大家有些参考吧

考试时间：9：30-11：30（我 9 点多到的，本以为它会严格按照考试时间进行，谁知道去了趟洗手间，再匆匆忙忙去试室时，大家都在埋头做题目了，应该是可以提前五到十分钟就发题，填写相关信息后就可以做了吧）

考试题数，题型：100 道选择题，单项，题型主要跟广东省公务员的差不多，分四部分：

一、数量关系(数字推理跟数学运算两种题型，加起来 20 道）

二、言语理解与表达（有病句，选词填空，等，忘了多少道了）

三、判断推理（大多数是定义判断，也有图形推理，类比推理，常识部分也在这块）

四、资料分析(这次有两大题，10 小题，第一大题是纯文字资料，第二答题是表格的）

题目来源：看到试卷最顶端写着广东农村信用社题库还有就是欢迎报考农村信用社之类的（跟论坛上其它人说的一样，是从题库中抽的题目，但有人说看这 5 年的省考或者国考真题可以应付我觉得用在我这次考试上就不那么

适合了，这次考试最多不超过 5 道是这几年的广东省考或国考的题目。而且这几道都是比较简单的，看不看历年真题大家都应该可以做得出来的。可能是其它省份的，由于自己见识少，我不敢断定）

题目难度：各人感觉不同我不好说，给我感觉的话比今年广东省考题难度低点。

呵呵，大概就是这些了，具体到题目我实在没办法回忆出来，抱歉了！说得不够的地方有知道的朋友就补充下啦！

希望这些对大家有些帮助或者了解吧，也希望我可以顺利进入面试，体检及以后的程序。（呵有点想多了）总之希望能够顺顺利利啦！

第三章 广东农村信用社面试资料

3.1 顺德农商行面试感受

本文原发于应届生 BBS，发布时间：2017 年 10 月 31 日
地址：http://bbs.yingjiesheng.com/thread-2123991-1-1.html

本人在九月底参加了顺德政府举办的研究生交流会，在会上看到顺德农商行在摆摊招聘，于是投上简历并进行初面碰碰运气。初面两天后收到终面通知，当时心情蛮激动，但没想到是一场恶心之旅的开端。
终面场地在顺德农商行总部，本人在顺德生活过一段时间，对顺德这个地方其实是非常喜欢的，当时是非常希望可以顺德农商行工作的，为此也做了很多终面前的准备。终面的第一轮是无领导小组面试，中规中矩。第二轮是单面，两个面试官，一个人力资源经理，上了年纪的男人，另一个就是本文的主角了，title 好像是什么经理助理，一个 30 多的女人。第二轮面试开始，我先简单自我介绍，那个女面试官马上来一句"专业不对口。"我解释了一下我的专业性质以及自身的优势。结果此人笑了笑，没回复，随即两边张望，玩玩手机，并没有继续面试下去的意思了。后来简单和男面试官聊了一两个常规问题，紧接着女面试官就让我叫下一位求职者进行面试。整个面试耗时 3-5 分钟（其他求职者面试至少 10 分钟以上），面试期间自认为对答如流，并没有出现失误。
我认为顺德农商行这种面试行径不太尊重人，主要体现在以下几点：1.面试官态度散漫，完全不尊重求职者；2.既然专业对口是硬性要求，为何还要邀请专业不对口的求职者面试呢？3.面试官思想格局狭隘，理解能力堪忧。对比我在招行的面试经历，顺德农商行的面试官实在差评，衷心希望顺德农商行重视对面试官的培训，不要丢了"顺德"的面了。另外提醒广大学子，若专业不对口，就不要投顺德农商行了；若专业对口，也要慎重考虑。

3.2 17 年校招顺德农商银行的面

本文原发于应届生 BBS，发布时间：2016 年 12 月 26 日
地址：http://bbs.yingjiesheng.com/thread-2087804-1-1.html

本来慢慢吞吞地在学校等毕业，也不知道好的银行都会提前招优秀的毕业生，一次无意中看到顺德农商银行校招，

心想：顺德是一个牛逼的城市，固然顺德的银行的待遇也不会差到哪里二话不说，立刻点进去官网，进行网上投递简历。楼主不是在宣讲会投递简历的，听说在宣讲会投递简历的貌似都能拿到笔试直通车的资格，不需要初面。楼主懵懵懂懂，根本不知道也没人建议，不然我也跑去宣讲会。
等了不长时间，HR 打电话过来叫我去初面，因为我报的是大良支行，所以我初面的地点也是大良支行。初面地点根据你希望工作的地点而定。楼主也算是第一次去大良发现顺德的街道都有一股传统的岭南气息，非常舒服，是一个人杰地灵的地方。进去大良支行大堂，大堂的工作人员会要求你出示身份证，核对了个人信息签名后就会让你上去不知多少楼。一进去发现不少人已经坐在座位上等待，看得出他们都做好了面试的准备。我坐下来，工作人员就会递一份个人信息表格让你填写相关资料，背后会有两个开放的论述题：一、你对顺德农商银行的认识；二、论述一个"不想当将军的士兵不是好士兵"。楼主坐下写了几个字，就被点名了，所以我面试是第一组。进去一个室内，工作人员让你先把简历以及相关复印件交上去，随后会帮你量裸脚身高，银行非常注重身高，楼主180量完身高，工作人员把面试的同学四个分成一组，面对两个面试官，首先先作自我介绍，楼主其实非常紧张，所以是最后一个作自我介绍。omg，我前面三个，一个面霸，成绩一直是班上第一，一个是暨南大学法学研究生，还有一个也非常厉害，我忘记了，只有楼主是渣渣，2B 学校，体育部，也就没什么拿出来了，只能吹嘘一下自己吃苦耐劳，当然也不能吹得太过分，面试官会根据你的自我介绍和简历询问问题，面试官当时就问我：你觉得统筹一次篮球赛事有哪三个关键的要素？。。。。。。。。就这样，我在自卑中完成了初面，心好累，心被虐了番。。。。。。。。

好了就说到这里，打了那么长的面经，希望能攒点rp。。。

3.5 中山农商银行面筋

本文原发于应届生 BBS，发布时间：2016 年 1 月 27 日
地址：http://bbs.yingjiesheng.com/thread-2031219-1-1.html

本人广东 211 小本一枚，参加了 2016 年 1 月 24 号中山农商银行的面试，今天受到体检通知，给 2017 届的师弟师妹留下一点经验。面试那天有幸赶上霸王级寒潮，老爸在我去面试途中一路雨夹雪啊。中山农商银行今年的面试在 24 号在早上 8：30-12：00 和下午 1：00-5：30，地点是中山市东区中山三路 26 号农商行大厦。面试分两批，每一批提前十五分钟签到，按序号顺序，每三个一组进去面试。面试形式是 5 对 3，首先是一分钟自我介绍，然后问一个问题，三人轮流回答。我是 16 号，因为当天很冷，挺多人没来的，结果我是第三组进去面的。跟我同一组的两个小伙伴都是汕头的，只有我是中山人。两个小伙伴都好能说，自我介绍都肯定不止一分钟。我把自己以前背的自我介绍精简了一下，流利地背了起来。结果中间的面试官让我大声点。 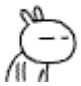 我们这一组的问题是你认为金融业的首要原则是什么？大概是看我们的专业和金融关系比较大。我是第三个，前面两个同学都说差不多了。我言简意赅地提出自己新的观点，同表示赞同他们的看法。然后中间的面试官告诉我们面试结束了。太快了。我准备了那么多问题的答案都没派上用场啊。 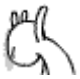 其他组有问如果你被分配到偏远地区工作，你会怎么办？你为什么选择中山农商银行？总之，参考一下其他农商行面试的题目准备一下。

3.6 佛山高明农商银行面试

本文原发于应届生 BBS，发布时间：2016 年 1 月 18 日
地址：http://bbs.yingjiesheng.com/thread-2029862-1-1.html

距上次发布笔试经验帖之后，lz 等了 2 个多星期终于收到面试通知，那真叫激动。8 号收到通知以后，lz 就开始在 bbs 搜经验，可惜还是没有找到高明相关帖子。（希望这张帖子对以后师弟师妹有用）在不知道面试形式情况下，lz 就只能准备其他地区前辈们经验贴提到内容，再次感谢。去到现场大概有 30 个人，听说早上已经面了一批。先是大家排队量身高，然后抽取面试顺序。lz 排在第一位，抽了第三，真是紧张要死。后来因为有人没来，lz 面试顺序改成第二位。（好像我们这批人多数为外地人，不知道是不是有意安排的）在候等区一位帅哥跟我们宣读面试流程：1 分钟自我介绍——考生抽一道必答题（2 分钟内作答完毕）--面试官提问（3 分钟之内）。本来就很紧张，在第一位面试者出来后，一位帅哥领 lz 进了一间类似会议厅地方。推开门一看，真是惊呆啦，呼啦啦坐着至少 10 位身穿西装面试面无表情大佬们（紧张到不敢看到底有多少个面试官），在一张会议桌另一边有一张椅子跟麦克风，lz 哆嗦地坐下。对面一位开口：请自我介绍。lz 就巴拉巴拉背了之前准备的自我介绍。然后有位美女拿出抽取箱，lz 抽了 4 号。前面投影屏幕上立即出现一道题目，主持人念了一遍题目，就叫 lz 回答。随后另一位面试官翻了我的简历，问了 lz 一个关于如何组织客户答谢会问题。整个过程赶脚好快 lz 出来半天都没缓过神来。出来后跟其他交流，抽取题目大概有：国企私企利弊分析;情景模拟（假如你朋友在聚会对农商银行经营管理横加指责，你怎么办）；1 块钱米分成 2 半，一半可以煮粥卖 2 块，一半可以酿成酒卖 5 块。你怎么看。。。。为此努力了，发个帖，希望面试通过哈哈。

3.7 2016 高明农商行面试

本文原发于应届生 BBS，发布时间：2016 年 1 月 17 日
地址：http://bbs.yingjiesheng.com/thread-2029836-1-1.html

12.12 广金招聘会投了简历面试
12.26 笔试 1.16 面试 我是被分到下午那场面的 听说 16 和 17 两天总共有四场，每场大概 30 人，所以一共面试的人 120 吧。
1 点 20 分到达签到，首先是拖鞋量身高（其实看到不少同学踮脚了），听同场一位同学说，农商行挺注重身高的呢。。。量完身高就签到啦 还会抽签，抽到的号码就是你的出场顺序了~楼主人品太好，抽了第一。。。当时还在想 只要不是第一个就得了 谁知道一抽就抽了个 1...墨菲定律啊墨菲定律啊
然后面试是 2 点开始的，还好有半个小时的时间缓一缓。到了 2 点，HR 哥哥就叫头 5 个人到面试室门口等候。这次面试为半结构化面试，没有无领导小组。。。
1 自我介绍（一分钟以内，会计时的）
2 抽题目 3 分钟作答
3 评委提问
4 没有继续问问题的话 就可以离开了
我得说说，一进去面试室，华丽丽的 10 多个人坐在那里。对面大概 6,7 个面试官，两旁还有些评分员之类的吧 ，还有些工作人员。坐下来之后我告诉自己要冷静 冷静冷静。。。。
我整个过程才 6 分钟，这速度杠杠的。走的时候问了 HR 哥哥，他说年后才出结果。大概就酱啦~希望大家都收到 offer~
在这里想问问大家 高明农商行待遇怎样呢？这次大概会招多少人呀~~~

3.8 博罗总行面试 留个下一届同学参考

本文原发于应届生 BBS，发布时间：2015 年 2 月 11 日
地址：http://bbs.yingjiesheng.com/thread-1952855-1-1.html

博罗农商面试历年好像很少见到有发帖子吧，今天闲下来，发发感想，给下届同学作一下参考吧，攒 RP，求 OFFER.10 号这天来到博罗农商总行面试，来面试的人挺多的吧，差不多一百多号人。面试分 5 人一组，然后逐个面试，每人平均下来 3 分钟的面试时间，5 对一，一堆面试官围着你，问问题就那 5 个。嗯.....那面试的话需要准备些什么呢？基本也就以下几点。1.自我介绍（尽量简洁，突出重点，控制在两百字左右吧，还有什么工作经历获奖证书之类就尽量简洁带过吧，相信很多人的获得奖项都能拿来煮饭了，时间就那三分钟左右，面试官得面对 100 多号人，哪会听得进你那么多的经历，对吧。尽量简洁，突出自身优点，别长篇大论凑字数） 2.你对农商的基本了解. 3.你进农商的原因.4.作一下自我评价（优缺点）5.也许面试官会问到你的日常（你学校什么之类的，或者跟你吹下水这样，问什么就答什么吧） 以上基本差不多了。别问会不会出 这基本是面试哪个企业都是必备的吧 楼猪我就自我介绍之外，然后问了下学校之类的（真想他问多几个问题，本身自己也是特能吹水的人，哈哈） 回答问题尽量自信流利，实在紧张，眼睛望着面试官（屡试不爽）。 还有记得穿正装啊，我印象中好像有人没穿的吧，印象分是很重要，不穿正装，人家的对你的第一印象就是不尊重这次面试吧。
进面的前提是笔试得能通过，今年博罗面试分数大概是 65 左右吧，实际进面分数就不太清楚。以下是留

给下届的同学，提高进面的机会（不要买中公那些什么复习资料，也不要去做广东农商历年的题目。掌握一定的公务员考试知识，把时间尽量放在全国各省的省考和国考（以你们当年的省考跟国考的题目或者是去年的为准），还有你们考试那年的国考模拟题。不要问为什么。考试你就会遇到熟悉的题目把它们秒掉。

该写的写完了，希望面试的同学都能拿到 OFFER,也希望自己能顺利通过啦。嘎嘎

3.9 东莞农商行面试 分享 求 offer~~

本文原发于应届生 BBS，发布时间：2015 年 2 月 7 日
地址：http://bbs.yingjiesheng.com/thread-1952399-1-1.html

笔试过了好久，才收到面试通知，就急急忙忙准备面试了，我是 6 号下午 3 点半那场的（提醒最好早一点到，因为他们的面试可能会提前，我 3 点到刚刚填完家庭资料表，就被叫去面试了.....），面试形式五个面试官对一个面试者，自我介绍，然后就抽信封回答问题（大概有十多道题目），时间自己把握就好，面试官不会限制你时间的，之后就是面试官提问题了，不知道是不是我的专业名称比较.....居然问的全部都是专业问题，听到后我都懵了，我都不知道自己究竟回答什么了，然后就可以了。五个面试官就只有两个面试官在问问题，回答时自信一点，组织好语言应该就可以了。我是直接到总行面试的，问了 hr 说就只有一面，然后我朋友是先到支行面的，所以就要再到总行进行二面，时间好像是 10 号！

这是一个神奇的网站，听说分享可以拿到 offer，攒 rp，求 offer 啊，加油，一起拿东莞农商行的 offer 吧

3.10 东莞农商行面试

本文原发于应届生 BBS，发布时间：2015 年 2 月 6 日
地址：http://bbs.yingjiesheng.com/thread-1952187-1-1.html

LZ 1 月 11 日去农商行笔试，后相隔很久才收到面试通知，一度以为挂了呢。2 月 6 日 10 点的面试，短信通知了准备 5 份简历，果然面试是单面 5 对 1，并且只有唯一的一面。初面=终面了，慌。面试内容是自我介绍 2 分钟，之后抽一个大信封，里面有一个题目需要回答。再是好几个简历问题，比较常规。LZ 最后一个问题答得不好，之前回答时都连连点头的，听完最后一个问题答案就感觉不好了，所以也成了最后一个问题被告诉"可以了"。时间不长，10~15mins。剩下的筒子好好加油了~ 希望大家都能拿到 OFFER！

3.11 2015.01.05 三水信社终面面经~

本文原发于应届生 BBS，发布时间：2015 年 1 月 5 日
地址：http://bbs.yingjiesheng.com/thread-1943707-1-1.html

刚刚参加完三水信社的面试，决定写一下面经，造福一下师弟师妹。从 2014.12.15 开始了第一轮初面，到 12.21 的笔试，再到今天的终面，差不多一个月的时间了，这场面试是我秋招的最后一场面试了，很有感触，所以还是决定写一下关于农信社的整个招聘流程。1.提交资料。Lz 是本地人，所以直接到信社总部大楼提交资料了。于是就没有去参加广金的那场招聘会了。
2.12.15 初面。在笔试前进行的一轮海面，人数应该有 700 左右，听说是投简历总共有 1300，刷了一部分简历再进行的一面。去到面试地点，首先是签到，拍照，量身高，再按顺序进行面试。面试形式是二对一，一个记录，一个考官。首先进行自我介绍，然后考官问了几个问题，都是很简单的问题。有：我们招的是其他镇的柜员，可以接受到其他镇工作吗？我们是服务行业，有时候会比较受气，可以接受吗？五分钟不用结束了一面。
3.12.21 笔试。佛山五区是同一个时间笔试的。入围笔试的大概有 350 左右。题型就是行测题加 25 题金融题。时间 120 分钟，总共 100 道题。时间很紧，lz 数学题都是蒙的，考完出来觉得很不理想，就一直纠结地等待笔试结果出来。
4.1.5 终面。在 3 号晚上终于收到了终面通知。八点半集中后就开始签到。然后九点开始面试，面试顺序按照签到顺序。面试开始之前全部人上交手机，因为面试有一道题目是相同的，防止漏题。lz 还是比较早去面试的。一进面试室，约摸有 10 个面试官。。。。阵容庞大。首先就是自我介绍，然后问了两个问题。第一个就是全部人都一样的题目：耕耘重要，收获不重要。这句话是对还是错？第二个问题更抽象。。。你如何看待你的力量，为什么？！！！简直吓尿了。。。。好抽象的问题。然后楼主就随便编了几句就结束了这场面试了。听说明天还有面试，所以具体面试有多少人还不清楚。

第一次发面经，希望会有好运气。 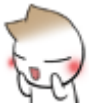

3.12 三水农信社面试归来

本文原发于应届生 BBS，发布时间：2015 年 1 月 5 日
地址：http://bbs.yingjiesheng.com/thread-1943609-1-1.html

3 号回到学校后，突然收到农信社的面试通知，4 号又马上赶回来面试，然后一大早起来坐车去面试。一开始先是签到，然后按照签到表的顺序一个一个进行面试，每人 5 分钟。然后 LZ 排第三，所以早早就面试完了。面试题目是楼主完全没有想到的，以为会考专业知识，结果都没有，面试形式完全和公务员的很像。面试内容和流程，先是 1 分钟的自我介绍（PS：楼主估计只用了 30 秒就完了），然后面试官提问,题目是耕耘不问收获，这个观点对吗？楼主开始没有反应过来，然后问可以再讲一次，结果还是没有听懂，幸好其他面试官人比较好，用粤语帮忙解释了还几遍，还是很感谢上帝让我遇到如此好的面试官。回答完这个问题，面试官就问楼主的实习，在哪里实习，哪次实习印象最深刻，可是楼主都没有好好准备，很快就答完了！楼主个人估计整个面试才用了 2-3 分钟，不知道有没有戏，只希望上帝保佑！进面试的比率大概是 1:2 吧，所以笔试考试要努力，进了面试还是需要努力的，因为进的机会还是挺大，而且妆容真的很重要，楼主发现面试现场美女很多，楼主并非是帅哥美女，只希望 RP 能好一点吧，求过！

3.13 江门融合农商银行笔试一面二面全过程

本文原发于应届生 BBS，发布时间：2014 年 12 月 9 日
地址：http://bbs.yingjiesheng.com/thread-1930331-1-1.html

一直在论坛上看贴，现在我也来发帖啦。**一面**在早上，**无领导小组讨论**。首先每人一分钟的自我介绍，自我介绍后有 3 分钟的阅读材料时间，25 分钟的自由讨论时间，最后由一个同学代表总结，总结完后面试官会问问题（不是每个同学都被问到）。小组讨论完后，大家在外面等通知。大概几分钟，工作人员会出来宣读通过的名单并给了一张网上测评的小纸条，当晚测评。**我们小组当 leader，timer 和总结的同学通过了**，还有两个同学可能是发言比较积极，所以也过啦，所以大家还是要积极点发言。
无领导小组内容：一组大概是 11 人，我们小组的材料是：银行为了发展 VIP 客户，打算从以下几方面改善（完善的服务体系、专业的客户经理、增值服务、个性化服务、产品组合等），然后要求根据这些选项的重要性进行排序。
一面通过的同学第二天继续到原地点进行二面，**二面是半结构化面试，**每个人四十分钟，三个面试官 VS 一个面试者，提问的东西主要跟简历有关，有些同学涉及到实习、专业课等。
第二天下午五点半到七点半**笔试**，笔试内容主要是行测和银行专业课知识，没有英语。
楼主二面时一直被问实习的东西啊，可是楼主一直在打杂，也没什么技术含量的东西说啊，而且说的也不咋地啊。。。。
工作人员说尽快发 offer，我都等 5 天了，不知道是不是被刷了。求 RP 啊，RP，RP，RP 快快来，求收了我啊！

3.14 清远农商面试

本文原发于应届生 BBS，发布时间：2014 年 3 月 6 日
地址：http://bbs.yingjiesheng.com/thread-1838657-1-1.html

面渣屡面屡败只为攒人品 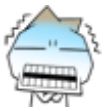

面试短信是 2 号下午发的，郑重写着迟到当弃权处理，现场还是有 两三人迟到，估计也不会受影响吧。

记得带身份证哦，hr 助理需核对是否本人;一开始就把手机统一上交，面试结束后才能拿回来（因为都是同一套试题，以防前人给后人通风报信），交手机时工作人员也要喵一眼身份证。

方式是无领导小组讨论。不用自我介绍，三分钟阅题写提纲，然后每人两分钟陈述（一向沉默寡言的我居然没在规定时间作答完毕 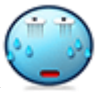 ），然后十分钟讨论（我们组连共识的鬼影都没看到就被喊停 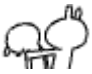 ），最后也不用总结，直接结束。每部分都有人在计时

题目大概是:成功的要素中选出三个最重要和最不重要的。选项有 1 坚持不懈的努力 2 出众的气质和外貌 3 抗压能力 4 自信 5 爱心 6 野心 7 人际关系 8 扎实的专业知识 9 好的家庭 10 领导的重视，还有两项忘了。

感觉题型跟去年的很相似。大家注意把握时间就好。
希望能给清远各县市还没面试的同学参考，（其他城市也可以呀），也希望给来年的应届生有那么一点帮助吧

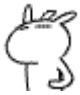

3.15 佛山农商行面经

本文原发于应届生 BBS，发布时间：2014 年 1 月 15 日
地址：http://bbs.yingjiesheng.com/thread-1825014-1-1.html

RT，今天上午面的，LZ 不是佛山人，从外地赶过来面试，十几个小时一路坐车，真是伤不起。今天早上来到面试地点附近，佛山农商行总行大楼有点难找，问了治安亭的一位大叔，他居然给指反了方向，晕死...还好第二次问别人的时候发现了，及时返回在八点四十到了佛山农商行十三层签到，有惊无险~ 会议室里基本坐满，大概四五十人，签到完后一组一组点名上十七楼准备面试。期间，每个人的手机要装进信封并上交，每个人又轮流被叫去量身高了~轮到 LZ 这一组时已经十一点多，面试时大家绕圆桌坐下，前方是五六位面试官正襟危坐，中间的主导整个面试流程，侧方坐了一位计时员一位计分员，左侧还有投影仪把时间打到墙上计时。首先一分钟自我介绍，然后一号组员抽题，计分员当着大家面拆封试题，三分钟思考，每人一分钟表达观点，十五分钟讨论，最后两分钟总结。LZ 这个组九个人，除了我都是广东高校的~~感觉我这一组大家都表现得挺好，没出啥状况。整个面试感觉很正规，流程十分流畅，未来几天面试的童鞋加油吧~LZ 没什么文采，感受也不多，只是详细记录了一下，莫拍..不知道为什么 14 号面试的没人写面经，可能怕竞争？LZ 只求攒个 RP，经历过就好，炮灰也无妨~~年底了祝大家都拿到好 Offer！

3.16 顺德农商行面试

本文原发于应届生 BBS，发布时间：2013 年 12 月 4 日
地址：http://bbs.yingjiesheng.com/thread-1791476-1-1.html

今天 6 点多起床,7 点多开始到顺德农商行总行面试,早上一共 13 个人来面试
第一个环节,玩猜成语游戏,分为两组,就是我们平常玩的一个人比划,一个人猜
我是没有猜中的,也没让人能猜中
所以问答的时候,一位 HR 问,要是你要一定选择不要你组一个人,你会选谁,我在的那一组的人都是选我==
然后面试官问他们,说都选了我,我的身上有什么他们没有的优点 blahblahblah

第二个环节就是 4 对 3,4 位面试官都是女的，没问我多少问题，可能我不是本地的也没在银行做过，和我一组的有个是顺德的，而且在银行实习过被问了很多

今天我发挥的不大好，因为太困了
没有量身高==
最后就是传统的 1 周内发通知
基本上都是顺德本地生源

广金和广商的居多

3.17 肇庆端州农商银行面试

本文原发于应届生 BBS，发布时间：2013 年 2 月 5 日
地址：http://bbs.yingjiesheng.com/thread-1668516-1-1.html

面试时间：2013，2,2 上午 8:30（好二吖~~~O(∩_∩)O）
面试地点：端州农商大厦（大花坛附近）
面试流程：1 自我介绍 2 选答题（我抽到的是分配到的工作岗位跟专业不对口会如何处理？） 3 必答题（珍珠比泥土珍贵，但泥土能铺成道理，对于这个观点你的看法是？？？） 全程一共 5 分钟左右
面试必杀技：1 提早到场比较好，因为要抽签嘛~先机的掌握~大家懂得~
2 面试的一般套路准备，我就不讲了吖~因为时间有限，大家还是言简意赅为佳，面试者挺多的。千万不要怕吖亲~来多少杀多少~~我觉得我就是不够自信~~表达的时候欠流利~~~
3 普通话作答哦~
4 面试官有 6-7 个，结构化面试，但不会现场问你问题，所以淡定就行~
我要吐槽：1 某些面试者的素质有待提高，明明是为了公平起见而抽签，但我亲眼目睹有些万恶的孩子看了号码之后又丢回去，重新再抽，原谅我当时敢怒不敢言，不过后来 HR 姐姐发现了~情况应该有所改善~
2 面试感觉挺 pro 的~（专业的嘛）比较有效率~没收手机神马的也落实了~~但是呢~还是在等待的时候听说要找关系吖~漏题吖~~~神马的·····信奉完全实力主义的我眉头小皱一下~好吧~原谅我不谙世事~
战后总结：我嘛~表现确实不咋滴~主要是人多~~~紧张呗~~~·所以各位亲要吸取我淌血的教训吖~~~管他的~~~~杀杀杀~~~~我木有关系~也不是神马五官端正的美女~所以面试之后还是心里非常没底~~~但是呢~~总有一点点小乐观在茁壮成长，毕竟结果还没出来嘛~希望能如愿啦~~~~希望大家在万恶的求职生涯中遇强愈强，梦想成真啦~~我神马都木有~只剩人品了~~~~人品万岁，谢谢各位！

3.18 肇庆面试归来

本文原发于应届生 BBS，发布时间：2013 年 2 月 2 日
地址：http://bbs.yingjiesheng.com/thread-1667680-1-1.html

去到，抽签。然后按顺序一个一个来。原本以为要 10 几分钟，谁知道去到才知道，5 分钟之内要完成。自我介绍 1 分钟，两道题，一题必答题，进去面试时桌面有写，另一道在等候面试的时候会抽，每道题 2 分钟回答。 今天楼主都是草草了事，必不可少的有些怯场。希望能考好一点啦。至于考题为了公平起见就不透露了，因为下午还有一批人要考，等今晚再更新。中午发的贴，到现在 10 点钟了还没有审核完 固定题的题目是珍珠俾泥土漂亮，但泥土能铺出一条路，你对此有什么看法

3.19 顺德农商第一第二轮面经

本文原发于应届生 BBS，发布时间：2013 年 1 月 29 日
地址：http://bbs.yingjiesheng.com/thread-1666261-1-1.html

昨天看到有童鞋发了昨天的面经觉得挺好的，今天面试完也想发下面经攒一下 rp。
今天面试跟昨天的面试大致相同，一共分了两轮面试。
第一轮面试我们是六个人一组进去面试室面试的，里面有四位面试官，他们让我们逐一作自我介绍，准备好的就先说，不用按顺序来，之后介绍完后按照我们所说的内容问问题，每个人都不一样。
完了之后就在等候室里面等，因为我们是最早的一组进去面的，所以等的时间挺久的就跟周围的同学吹吹水。
等所有人面完之后，有 HR 出来给我们答疑，关于薪酬福利等等常规的问题都有解答，具体的大家可以去另外一张帖看看，因为我没有用纸笔记下来。
等到十点多才宣布进入第二轮的名单，宣读完在第二轮面试开始前有一个服务测评的环节，具体如下：先有两位行员为我示范，其实挺简单的，就是一组人进去，逐一走出来向着面试官用一句话介绍自己，之后再说三句话，就是你好，请问有什么可以帮忙；你的业务已经办好了，请核对；谢谢，请慢走。
测评完又回到等候室等候面试，我被分到很后，五个人一组，也是自我介绍和对着简历问问题，这次是详细一点的，主要有问到实习的，在学校的活动，各种问题都有。
面试完已经十二点二十了，赶紧回家吃饭~
希望能进入下个环节吧~

3.20 面试归来

本文原发于应届生 BBS，发布时间：2013 年 1 月 28 日
地址：http://bbs.yingjiesheng.com/thread-1665919-1-1.html

早上潮州市区面试，通知九点到农信大厦，等到九点半才考试考试。先是抽签决定面试顺序，我排在比较中间的位置。
面试开始后每个人按抽到的顺序依次去面试，面试由三部分组成，首先五分钟自我介绍，然后三分钟固定问题，最后三分钟回答抽签的随机问题。总共十一分钟。面试完就可以走了。五个评委（好像是，脑袋空空的）。还有监督，还有负责计时的。
两个问题，1、总共 24 个人面试，只有两个男的 ，不知道他们会不会比较有优势？（有个男的好淡定。。。）
2、名单上面有排名，不知道那个是不是笔试成绩排名？

3.21 清远连州农信社面经

本文原发于应届生 BBS，发布时间：2013 年 1 月 29 日
地址：http://bbs.yingjiesheng.com/thread-1666130-1-1.html

28 号下午两点半，参加了连州农信社的面试。

按照通知来到了总部大楼的八楼，来到的时候已有不少同学们已经签到了，一看签到名单，有 21 人进入面试，笔试有 150+的人。再看，发觉女多男少，男的仅有 6 人（我是男的）。

大家签到后，又过了大约半个小时后，我们进行抽签，然后按照抽签的顺序进行面试，面试的地点在 5 楼，有工作人员负责带我们下午面试。我抽的签还好，差不多中间，面试大概五六分钟一个人，有的快点，不久就到我了。

跟随工作人员来到 5 楼，进入应该是会议的这个一个大厅，一推门，面试的阵势把我吓了一跳，中间一字排开五人，左右两边分别有三人，我坐在讲台上，像是审问犯人似的。由于有点紧张我都忘了向大家问好，中间最右边的面试官直接抛出问题：你最大的优势和劣势是什么，为什么应聘农信社？（老问题了，想必大家也有自己的答案了）我废话了一堆回答问题后，又抛出另外一个问题：你对于现在的工作上出现"骑驴找马"的现象是怎么看的？我又废话了一堆回答问题，期间中间的那个面试官（应该是理事长了）就这个问题又问几个问题，整个过程持续了 10 分钟左右，然后我道谢离开考场，冷汗都有点出了。

在这过程中，我准备的自我介绍没用上场，还有回答问题时希望发表自己的真实看法，不要遮遮掩掩，不然的话你会发觉自己说话会很矛盾的，就这样啦，希望这次能进入农信社了，也希望对大家有那么丁点的借鉴用处。

3.22 顺德农商银行最终面试经验

本文原发于应届生 BBS，发布时间：2013 年 1 月 28 日

地址：http://bbs.yingjiesheng.com/thread-1666046-1-1.html

起早摸黑，早上 5 点钟起床，6 点 10 分到达天河客运站，乘 6 点 30 分的车（“晚点”了 10 分钟，我觉得是司机睡懒觉！！！），7 点 40 分左右到达顺德客运总站，乘 313 到达凤城酒店（鉴海北路站，全程 15 分钟左右），走大概 300m 左右，8 点到达顺德农商银行培训中心。

面试通知 8 点 15 分到场，其实陆陆续续都有人过来，8 点 30 分开始说规则。下面，讲讲今天的流程吧。

第一环节，分组量身高。 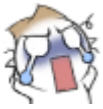 分成 4 组，每组墙上都挂着一个卷尺，160cm 的位置标红了。总体来说，男生还是比较高的，早上第一批的应聘者来说，男生大部分在 175 左右，有的 180+。。。。可惜哥就悲摧了。。。 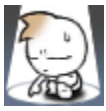 女生总体来说还是不是很高，很多人都没有过线（160cm）。不过，工作人员还是会安慰地说，身高是考核的指标之一，但不是唯一指标，会综合考查的。

第二环节，6V6，6 个面试官对 6 个应聘者。每个组单独进行，每个人都有 3 分钟左右的自我介绍时间，没有严格限时，悲摧的哥那组全是研究生，什么国家奖学金啦、一等奖学金啦、发表了论文啦、优秀学生干部啦、银行实习啦、运动会冠军啦之类 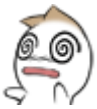 ，好多牛人，然后发现，

整个组爱好的运动都是打篮球（呃。。。难道篮球那么容易打吗？ 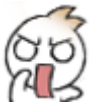 ）。中间那个面试官看上去有一定的职位，不知道是每一组都是那样的开场白，还是真的轮到我们那组的时候他们累了，我们是第二小组的第三分组，一进去面试官就说："刚刚用了很多时间，你们自我介绍充分展现自己就可以了，我们就不问问题了，首先说说自己的学校、专业、学历、哪里人，有什么亮点"。听着这么多大牛的自我介绍，发现自己不怎么行，最后连学校专业学历都忘记说了，悲惨呀！ 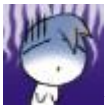 整组人说完后，主面试官挑了其中三个硕士问问题，就问了实习、研究方向、研究生三年的生活和学习是怎么处理的。没有被问到的我只有顺其自然了 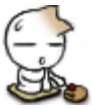 。

第三环节，答疑。一面完了之后，有一个小小的答疑环节。主要说了下面几个问题。首先，住房问题，单位会帮忙解决，原话是：单位宿舍，没有想象中那么好，但也不差，不同地方的标准不同，一般是 3-4 人一间房，而且宿舍管理比较麻烦，无甘自由，建议可以自己解决就自己解决。其次，分配问题，所有人无论报柜员定储备管理人员，都系要分到支行轮岗锻炼，有机会先可以去总部。第三，编制问题，只有国家 211 院校的本科生和研究生才有资格应聘后备管理人员，至于 211 仅是本科生的定语，还是同样为研究生的定语，就没有明确说明了，其他应聘者全部都是劳务派遣的，每年都有一次竞聘转正的机会，通过率没说。最后，就是大家最关心的待遇问题啦，首年薪酬，按学历、前三个月试用期和后 9 个月学习期分配，税后薪酬如下：专科生（1800，2200）；本科生（2200，2800）；双学位（2400，3000）；硕士研究生（2900，3700）；博士研究生（今年木有。。。）薪酬在顺德地区还是很有竞争力的 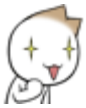

第四环节，服务形象测评+二面。由于榜单上没有自己的名字，具体也不知道是怎么一回事，看到他们的 ppt 上，流程是一分钟自我介绍，然后是情景模拟（三声问候），第二页 ppt 没有看到。 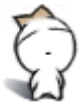

就这样，顺德农商银行之旅结束了，有期待过，也失望过，工作人员说最终结果春节后会出来，希望能够成为里面的一员啦！也祝愿大家能够找到满意的工作，预祝春节快乐！

3.23 高州农信社面试流程

本文原发于应届生 BBS，发布时间：2012 年 4 月 19 日

之前网上搜索关于高州农信社面试，没什么参考价值。现特分享给 2013 届的小盆友，也欢迎 2012 的盆友说说自己的面试感想，该补充什么就补充

7:50 前到会议室排队抽取号码，手机关机放在信封里，五人一组按顺序进行面试，工作人员好 nice，叫我们不用紧张，每人都有一支矿泉水，第一组先去面试，其余人的等候室，等第一组面试时间还有 10 分钟左右，第二组人离开等候室去另一个会议室等待，时间差不多，第二组上楼去一个很大的房间进行面试，面试人员走上讲台，按顺序坐下，由第一个号的面试者开始，首先进行一分钟自我介绍，介绍后抽取题目进行回答。有七个评委，5-6 个工作人员，有人计时，还有 10 秒会示意给你看，10 秒内还不结束，工作人员会说时间到了，5 个人都面试完后从另一个门走出去，不能和未面试者接触。笔者等了好一段时间才到面试，有点紧张。建议深呼吸，自我介绍事前必须充分准备，最好演练过。

以下是一些问题

1、如果你的同事有吞卡的违规现象，你怎么看待/做
2、你怎么看待一个和尚有水喝，两个和尚挑水喝，3 个和尚没睡喝
3、你如何看待三个臭皮匠顶过一个诸葛亮
4、幸福是什么，你觉得怎样才是幸福
5 、雷锋精神是什么
还有一题忘了，有印象的朋友请补充

最后，希望能保佑我进入农信社工作。我一定好好干 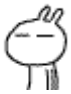

如果大家有什么最新消息也请共享，先行谢过！

3.24 端州农信面试

本文原发于应届生 BBS，发布时间：2012 年 4 月 25 日

面试分自我介绍，必答题和选答题。小弟抽签时比较后，而且迟到了，呵呵。必答题是"爱一行干一行与干一行爱一行"，抽到的题是第六题——关于用人单位采用'末位淘汰制'有什么看法（大概是这个意思）。一冲进去从自我介绍一直到答题都是"一气呵成"，然后就小跑出去了，大概用时 2 分多钟，感觉回答得不太好。呵呵，当玩一下，整过程就这样。希望对后来人有用。PS：笔试成绩有 40 多分到 70 多分不等，好像 50、60 居多，还有就是负责的那几位几好人，而且还有见到挺多美女的····yeah··

3.25 顺德农商银行初面

本文原发于应届生 BBS，发布时间：2011 年 11 月 25 日

昨天去了顺德农商银行的面试，感觉挺靠谱的~面试官都很认真。

一开始是填表，有两张表，一张是填自己的个人情况，跟网申差不多；第二张是调查问卷，有两道题：1、在那么多求职者中，你觉得你的最大竞争力是什么？最大的不足又是什么？请举实例说明。2、分析你自己的性格特征，举实例说明。

填完表，就等着量身高了，有一位工作人员负责量身高和记录的。

然后就每组 6 个人进去面试啦~

有两个面试官，2VS6 的形式，大家坐在一起进行面试。面试官一开始是用顺德话讲开场白的，不过我们组刚好有一位暨大的硕士，他是省外的，所以听不太懂粤语，大家接下来也就用普通话面试了。

先是一个人接一个人的一分钟自我介绍，然后再由面试官一个人接一个人地就简历提问题，面试官很亲切，但也很认真，问的问题都是跟自己的经历有关的，所以答起来也比较轻松自信。

大约快四十几分钟吧，才面试结束哦，面试官还问我们有没有什么问题要问，并告诉我们 12 月上旬会有笔试通知，12 月 17 日笔试，通过笔试的人会再进行一轮总行的终面~

这是我的情况，跟大家分享，希望大家都能快点顺利拿到 OFFER~

3.26 顺德农商行 面筋

本文原发于应届生 BBS，发布时间：2012 年 1 月 10 日

早上 5 点起床~从广州赶到顺德农商行培训中心面试，困~冷~坐 40 分钟左右的车到顺德大良~出来打的到目的地，7 元！一进去就看到当天的面试名单啦~分组面试~大概分成 5 组~每组 5~6 人，坐电梯到 6 楼，HR 姐姐好好人啊

早上要面试的人齐之后，简单地说明下情况之后，拖鞋量身高~很严格，穿长裤地要挽起裤腿~拿纸巾盒死命压我的头，我都不能正常平视，明明 162 都有可能被量成 159 然后就第一
轮面试啦！三位面试官，其中一位主考官~1 分钟自我介绍，然后针对简历问问题~很简单！

等所有人面试完，所有人再聚集一起，就有一个简单的答疑~HR 姐姐先公开说明薪酬待遇情况~除了 211 和硕士之外，其他的都是劳务派遣！第一年基层工作之后，有一个考核，可以转为正式员工，概率为 20%，考核不过下年继续！三年内转为正式员工的概率平均为 50%！接着说工资啦大专生我没注意听，本科生前三个月税后，扣五险一金后，2200 左右！包吃住！后 9 个月，什么都扣完之后，2700 左右，公积金单位帮忙交 28%！研究生前三个月忘了后 9 个月 3200 左右吧，好像原谅我~~~~~

然后！当场公布第二轮名单~没进的就可以走了~~我进了第二轮还是 5 个人一组，3 个面试官~1 分钟自我介绍，后针对你问问题~这次问得很久~还是针对你自我介绍的时候说的问的~所以因人而异~大概是遇到什么问题，什么挫折之类的，然后怎么解决~稍微有准备都可以应付！还有会问你些专业问题，我就中招了勉强答了一下~然后我就兜到别的方面，转移一下啦~~~~~这次都没有直接出结果，然后就回去等通知啦！！！我和 BF 就去顺德吃小吃，双皮奶啊~冻牛奶啊~正宗顺德炒菜啊~好好吃在此谢谢 my dear 就回广州啦！

全部倾情奉献啊~希望接下来几天面试的同学加油啦！！！！

3.27 阳江农信社面试

面试之前，想了解一下面试环节是怎样的。但是很无奈的是，我翻遍了历年的所谓面经，都没有找到阳江的。我在想，是否阳江人特别不爱凑热闹还是怎样。反正不管怎样，我刚刚面试完了，简短的写一下面经吧，为将来要报考阳江农信社的师弟师妹做一下贡献。哈哈，当然，希望 RP 爆发，保佑如我所愿吧。

面试之前，在 4 楼人力资源部坐等了一会，大家聊聊天，互相调节一下紧张的气氛。我发现今天下午面试的人全部都是女生呢。莫非银行真的比较偏重招女生？

接着到了五楼的侯等室，恩，两排椅子排排坐。有工作人员来发签名单，大家签到。接着发了个信封，要我们在信封写上自己的名字，关闭手机，放到信封里面。接着开始抽签啦，抽到的号码就是你进去面试的序号。抽签完了之后，按照顺序，一号直接上场，2 号坐到侯等室门口的一张椅子那里继续等。。。一号的出来了，二号进去。如此类推。

进入面试室，几位面试官，应该是八位吧，还有一位计时工作人员坐在环形的桌子旁。我们呢，就要站在类似科室讲台的一张小桌子那里作答啦。我觉得站着比坐着紧张一些呢，真的感觉像在演讲。

三分钟自我介绍，完了后，计时员会提醒你，桌子上有一道必答题，你要先把问题复述出来，然后开始作答。之后到抽题抽一道题，作答。之后如果还有时间的话，领导就问一些问题罗，这个问的问题应该不大一样。我的是就我的专业问的。

好啦，接下来就是等通知了。我觉得自己还是没有练就丝毫不紧张的功力啊。还是有少少紧张呢。个人的口才也不算出色，哎呀，反正过去了就不想啦，接下来就看看能不能收到通知咯。大家都加油吧～～

3.28 顺德农商银行一面归来

刚刚参加完顺德农商银行（容桂支行）一面回来，跟大家分享分享经验吧。

农商银行招聘流程：首先是支行出面，1 月 4 号左右会通知是否能参加笔试，1 月 9 号笔试（听 HR 讲笔试地点在大良），最后是总行的终面。

每个支行的面试形式会有所不同，容桂支行是 2 个面试官 VS6 个应聘者；乐从支行则是 3 个面试官 VS3 个应聘者。（估计是看你所应聘的支行的人数而定吧）

Part One—自我介绍

没有规定顺序，小组自我发挥，每人 1-2 分钟自我介绍，其实时间也没有很严格限制，我就觉得自己讲了超过 2 分钟。（用粤语）

Part Two—一对一发问

面试官主要针对简历上的问题逐一对应聘者进行发问。每人大概是 2-3 个问题吧。

我们这个小组被问到的问题如下：

1、谈谈你的兴趣爱好。

2、谈谈你在学校的经历。

3、现场模拟你在学校如何推销广发银行的信用卡。（因为那个同学说自己在校期间曾经帮广发推销信用卡）

4、谈谈中国现在的经济状况。（那个学生的专业是经济学）

5、谈谈你遇到过的困难，你是怎样解决的。

经验总结：

1、心态要淡定，不要太紧张。相对于国有四大银行，农商的面试氛围还是比较轻松的。所以展现真实的自己就 OK 了。

2、对简历要熟悉。面试官主要是针对简历上你的学习、实践经历，还有就是现场填的一份表上的问题进行发问，所以对自己所写的东西要熟悉，这样在面试中会更有利。

3、带笔。在待考室的时候，会现场量身高同时要求填农商银行的简历（其实就是网上那个申请表）还有一份问卷。问卷里有两个问题：（1）你最大的竞争优势，你的不足之处是什么，举例说明。（2）描述一下你的性格特点，用具体的事例说明。

面试大概是 1 个小时左右，希望有意应聘农商银行的亲们都能拿到 offer 啦~~

3.29 韶关农信社面试经历

4.24 下午在韶关市委党校八楼参加了韶关市农信社的面试，我就把自己的一些面试过程写出来吧，希望对今后报考韶关农信的朋友有些帮助吧！

面试时间：2009 年 4 月 24 日（周六）

上午 8：30—12：00；下午 2：00—5：30

面试地点：韶关市委党校行政大楼八楼（西河惠民北路 157 号）

面试人员：根据笔试成绩及招聘名额，按 1：2 比例确定面试人员

面试分上下午两组，是根据分数的高低分的，韶关今年是 54 分入围，上午的那组是 59 分以上的，有 102 人，下午的是 54-59 分的（还有几个 59 的分到了下午这组），有 103 人！

面试流程：上午的我不是很清楚，不过跟下午的都差不多的，我是下午面试，所以就说下午的啦！

我是 1 点 30 分左右到党校的，按它的指示直接坐电梯上了八楼，上去后已经看到好长的队伍，哦，原来是排队签到。先在侯考试核对了身份，签了名确认，然后 按成绩的高低的序号领取号码牌，手机上交，手机也贴上你面试的序号，呵，我排得比较前，数字也蛮吉利的！（希望能够带来好运吧）

我找了张凳子坐下，工作人员看到该来的都来了后，就跟我们说了下面试的一些注意问题，从中得到的信息就是：下午 103 人都是按序号去面试，1 号考生面试 时，2 号考生就出去走廊那等着先，其余考生在侯考室。1 号考生面试完交上号码牌拿着自己的手机就可以走了，整个面试时间不会很长，3-5 分钟一个！

下面说下我面试的具体情况吧：

面试地点距离侯考室几十步的距离，是间大教室，有 20 平方左右吧，最中间是考官，起码 7 个以上，具体多少没认真数，左边有几个，应该是记分员，右边有一 个是监督员。考生站在中间，没凳子桌子之类的，就这样直直的对着考官（不过听说上午是有凳子桌子之类的）。一开始我跟各位考官打下招呼，各位考官好，我是 ×号考生。可能是没说名字，后来一位考官问我是不是××名，得到确认后主考官就说，先说下自我介绍，我大概用了一分钟吧！

我的自我介绍主要先说了叫什么名，哪里人，政治面貌等。然后再从思想上，学习上，工作上等介绍了自己。

介绍完毕后主考官接着问了我是哪里人？然后问了我问是不是××学校的（其实考官那都有你相关资料了的，比如报名时候交上去的登记表跟就业推荐表这些信息，考官都是已经提前了解的）。

最后问了我一个问题，你了解农信社吗？我就说有个初步的了解，它主要是服务三农，由什么个体工商户等入股组成，为县域经济的发展服务（大概是这样说的 吧，具体就不是很记得了，不过也就是几句话），后来出了考场才想到，如果把农信社的性质：集体经济，韶关农信社的组成：9 个县级联社，161 个营业网点组 成答上去应该比较好。但这都是后话咯。

回答完这些问题，考官就叫我退场了，我致谢了考官就出去了。呵，整个过程就 3 分多钟吧。

考试的着装问题：今天下午面试的 90%以上都是穿正装的，其实窗口行业也是比较注重这个的，如果有的话尽量穿正装吧，没的话穿得自然大方也行吧！

这就是我今天下午面试的一些经历，加些少少经验吧。其中可能有些遗漏或者说得不对的，大家可以指出啊，或者今天下午一起面试的补充下啦！

希望这次面试能够顺利通过，农信社可以说是我最后一根救命稻草了:110）。今年能够进入农信社我就很满足了。希望能够再次带给大家好消息！

第四章 广东农村信用社综合求职经验

4.1 2017 茂名高州农信社笔试面试经验贴（超级全面）

本文原发于应届生 BBS，发布时间：2017 年 3 月 24 日
地址：http://bbs.yingjiesheng.com/thread-2096028-1-1.html

回馈论坛，大量干货，不废话。作为过来人，给师弟师妹们一个参考，同时省去收集信息的麻烦。

一、面试的是高州农信社，应聘流程如下：

16 年 12 月 10 号，广东金融学院，全省农信农商行招聘专场，递交简历。
17 年 3 月 4 号，全茂名各县市高州、茂名、电白、信宜、化州，全部集中茂名第十中学笔试。（笔试前两周短信通知）
17 年 3 月 15 号，出面试名单，不公布分数，不排名。
3 月 17 号，发面试通知，3 月 22 号面试，当天出拟录用公告。

（每年笔试面试，各地区不同，详细资讯可关注中公华图网校、中公华图农信 QQ 群，根据其他地区的时间推测本地区的。
一般 12 月上旬集体招聘会，农历新年前夕或农历二月初左右陆续笔试，笔试后两周面试，不会差太远。）

4.2 2017 年廉江农村信用社的笔经和面经~

本文原发于应届生 BBS，发布时间：2017 年 3 月 8 日
地址：http://bbs.yingjiesheng.com/thread-2094113-1-1.html

今天第一次写面经，本来都不打算写的，那是因为我在找面经的时候居然没有湛江市的农村信用社，太不公平了！！！一方面为了给后面的学弟学妹多个参照，另一方面也听说在这里发帖可能会过哦~不管怎样，刚刚面试完，我有点小激动。总之，知无不言言无不尽，决定把我这次经历写下来。
先介绍一下今年湛江市农信社的招聘情况。今年市区不招人，听说去年招了 20 个，够了，楼主偏偏是市区人，运气有点背。所以那天去广金运动场报名的时候，只丢了一份简历给廉江农信社，只因楼主老家在廉江，会一点廉江话，事实上楼主已经搬到市区住好多年没回过去了。跟楼主一起去的舍友是清远妹子，人家早在 1 月初就收到笔试通知，而我，都快要忘记这件事的时候，刚过完年，廉江农信社的短信才姗姗来迟，叫我带资料去总社报名，那时我所有资料都在广州啊，急得我团团转！幸好有个朋友刚好要回广州上班，叫她帮我把资料寄了回来。

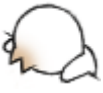

廉江农信社的报名时间是 2 月 8 号到 13 号，我是 12 号才去，当我填完表格看了一眼，报名通道有两条，一条是本科，另外一条是大专，这时我才想起廉江今年是收大专生的！我报名的时候已经被排到 227 名，听一旁的工作人员在聊天，说今年有七百多人报名。what？！卧槽太恐怖了，一个小小信用社居然有那么多人报名！人数主要是被专科生刷出来的啊！听说徐闻招 34 个人，但是人家要求的都是本科以上，所以报名人数大概两百多人左右，竞争没那么激烈，然而廉江，虽然招 40 个人，但是报名人数却达到七百多，听到数字那一刻，我心里面觉得很

悬，如果一个本科生都考不过专科生，有点丢脸

报名结束后，没多久就收到笔试通知，地点是在麻章区的机电学校，离楼主的家不远，还好。那天目测应该有两三千人过来考笔试，毕竟都包下了整个学校，人数挺多的，还有不少人是开车送过来，导致整条路塞得很厉害。至于笔试，没什么好说的，我只能说很有湛江特色，我已经很多年没在湛江读书了，然而做起卷子却好像回到当初在湛江经历中考、高考的情景。我就用了五天复习，从收到笔试通知到笔试当天，刚好五天，练习的资料还是去年在广金拿的。如果你做过别的地方农信社的试题的话，你会发现题型都一样，行测+金融部分，两个小时。因为我本来也计划参加省考，毕业论文刚好写完，那段时间有空，所以就顺便刷刷省考的行测，自己找视频看。行测的题型按顺序有数字推理、数学运算、选词填空、阅读理解、文字推理、图形推理、阅读材料题，最后一部分是金融知识，其中数学运算和金融知识的题目最多，两个合起来都 40 题了，一共一百题，一题一分。总体来说，湛江农信社的题非常简单，你要做的，就是要刷高分，只要考到 60 分以上基本就能进入面试，分数出来后最高分也就七十多。很多人很水的，经过这次面试我才知道，所以也不要给自己太大压力。

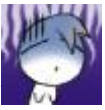

笔试结束后，就是漫长的等待，等待，我可以说，整个广东省里面湛江出成绩的时间是最慢的，期间我老妈还不怕死打电话去廉江农信社人事部问什么时候才出成绩，对方回答他们也不知道，因为试卷是送到别的地方改的。从 2 月 18 日到 3 月 8 日，中间隔了整整 17 天。这 17 天里我可玩得开心了，说起来惭愧，丝毫没有为面试做任何准备，我那时天真地以为，哪怕进了面试，中间肯定还有两三天准备，不怕不怕，一副死猪不怕开水烫的样子，甚至觉得，哪有那么容易进面试啊，七百多人啊，按以前的比例，农信社一般按照 1：2 这个比例确定面试人数，也就是前 80 名，我还不至于那么厉害吧。于是，就放开地做自己想做的事。有一天晚上，正在玩电脑的时候，收到一条短信，说，我进入了面试，叫我明晚抽签，后天面试，看到短信的我当懵逼了。what？！这么快？我只能说，廉江农信社就是这么喜欢给人惊喜，惊喜不断啊。于是我赶快联系舍友，叫人家寄正装回来给我，可是那

时已经是晚上八九点，学校的快递一早就关门了，无奈之下，只好重新花了两百买了一套正装，心好痛

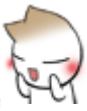

从知道进入面试到真正面试，中间不过隔了一天，我运气好，抽中了五十多号，几乎就是下午第一批这样子。我问过去年面试进了赤坎农信社的同学，当然，人家牛逼啊，进了农信社没去，最后选了光大，离家也近，想当初，光大可是网申就把我刷了，可能是因为我最后一天才网申吧，而且那时还傻傻地填了竞争最激烈的佛山南海区。不好意思扯远了，这位同学给了我很多有用的建议，包括她去年的面试地点时间形式题目都告诉我了。去年赤坎

农信社面试是在大天然酒店举行（真有钱 ），形式是半结构这样子，一群领导坐在你前面，大概会有两三道问题，其中一道选答题一到必答题，选答题放在箱子里，用信封装好，让你自己去抽。我同学抽中的是，二胎政策对农信社的影响。之后还有两道题，内容大概是"如果领导让你做违规的事，你怎样做"；"请你谈谈对社会主义形式 XXX 的看法（她不是很记得了）"。总之题型就是这样，我觉得廉江的话应该也是差不多，甚至可能比这个更简单。

廉江农信社的面试，平均每人就四五分钟左右，形式从早上面试的那一批人的口中就知道了：一进去，先来个自我介绍，然后让你抽个问题回答，说白了，就两个问题。早上的妹子，她抽中的问题是，"请你谈谈对'多个朋友多条路'这句话的看法"。她很热情，还跟我说了一些别人抽中的问题，比如对加班的看法，还有如果你是柜员，你有急事要走开该怎么做.....所以，廉江农信社的面试，可以说是我在这么多银行里见过最简单的了，因为一直都没有一个参考，所以会觉得各种面试形式都有，心怕怕。我觉得吧，跟公务员那种还是有点像的，如果你事先

看多点这种"套路"的题，还是懂的。

回来再说说我亲身的经历吧！下午终于轮到我去面试了，地点依然在廉江农信社总社，由于排名靠得比较前，估计一点半左右就可以面完。手机要提前装好信封袋，写好名字交给工作人员。我觉得廉江农信社的工作人员都很 nice 啊，面对我们这些学生，哪怕是保安都笑着鼓励我们，叫我不要太紧张，大胆地说就行了，其中一个员工还请我吃桔子。在等候室里，桌面还放着一堆水果，让我们随便吃。当然啦，大家都很拘谨，不敢去碰。我觉得，廉江真是个人性化的地方，不像我在广州那样，工作人员个个表情严肃，无形中就有一种压力。到我进面试室时，形式，大概就跟我那个同学一样，在场有十个面试官左右，坐成 u 形，你站在讲台上，有个麦克风给你。我一自我介绍完，然后就抽问题了，我抽中的问题是"现在流行微信朋友圈，但是父母与子女交好友的比例低于百分之五十，你对这种情况怎么看"，一开始有点空白，然后说了一堆话之后自己也不是很记得自己说了什么，可能太紧张导致逻辑有点乱。不过，就这样吧，一天时间准备，我觉得自己尽力了。

我也是后来才知道（据可靠来源 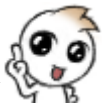 ），为什么廉江信用社这么快就开始面试，其实是有原因的。新上任的社长希望从招聘抓起，不想让太多关系户进来，为了避免夜长梦多，所以要速战速决。本来我很担心笔试成绩说不定会有人作假，其实他们从一收到成绩之后就立刻开始面试，所以，笔试成绩这方面不用担心，能进面试的说明笔试都过关了。还有一点可以确定的是，新的社长希望招聘更多有知识文化的人进来，所以本科生比专科生肯定有优势很多。农信社是我最后能进银行的机会了，93 人里面录取 40 人，个人觉得还是很有希望的，虽然自我感觉面试表现一般吧，如果真的能进的话，哪怕去乡下也无所谓，毕竟我"飘荡"了大半年，现在连个工作都没着落，觉得很心酸。不进的话也无所谓，就这样吧，反正面试也结束了。

4. 3 广东银信中心笔经面经

本文原发于应届生 BBS，发布时间：2016 年 5 月 11 日
地址：http://bbs.yingjiesheng.com/thread-2042079-1-1.html

楼主是在武汉参加的宣讲，当时有三位经理和几位人力，都很热心的介绍和回答我们的问题。
笔试：我报的产品岗，所以主要考察一些经济金融知识，没有行测内容。这些只要看过银行一本通或者百度一下历年的农信社笔试题就可以啦。
面试：春招只有一次结构化面试，也是当时宣讲的几位经理提问，问你一些简历相关的事还有愿不愿意在广东下面市县的分支机构工作。

面试完隔了差不多一个月才收到体检通知，又隔了一个多星期收到录用通知。
整个流程大概就是这样。虽然最后没有选择银信，但我相信对有意向在广东二三线城市发展的盆友来说是个非常好的机会！

4.4 广东银信网络岗笔经面经

本文原发于应届生 BBS，发布时间：2016 年 5 月 30 日
地址：http://bbs.yingjiesheng.com/thread-2044268-1-1.html

楼主某上海 985 通信小本，广州站的笔试面试
投的网络管理岗，笔试比较基础吧，网络、电气、软件都有所涉及
面试也是随便聊聊，为什么来这里（我是广东人），对岗位有什么了解，有什么实习经历之类

4.5 潮阳农商笔试面经 和 普宁面经

本文原发于应届生 BBS，发布时间：2016 年 3 月 29 日
地址：http://bbs.yingjiesheng.com/thread-2036945-1-1.html

LZ 参加潮阳考
笔试题目很多做过，但是答案记住了 7 成左右而已
题目往年公务员真题
金融题楼主是买了一本银行从业书在看 蛮好 看往年真题（不公布成绩）

面试（提前两天去抽取面试顺序）
2 分钟自我介绍+3 分钟答辩
但楼主去时变成 2 分钟自我介绍，30 秒答辩（两道银行简答题，银行三大风险和巴塞尔新资本协议三大支柱，楼主两个问题回答得还行，错一点点）
面试官说完可以了 我就惊愕了 从没遇到过这么精简的形式
此处求我的心里阴影面积

2 分钟面试超快，楼主事先练习过。介绍时在校期间获奖情况就简单说下，一笔带过。但问题是，当我讲到获得国奖，发表论文时，一个人从一排面试官面前晃荡一圈走过去时，所有面试官都看向他
我心里顿时奔腾奔腾奔腾再奔腾。而且，面试官的反应让我觉得，国奖、论文是什么鬼勒。心里真是累。

普宁我没考，只知道一分半自我介绍，一分半答辩

我之前把论坛上的面经全部整理出来，发觉去面潮阳的农信社，一点用处都没有
宝宝心里苦啊

整个面试下来，楼主对自己表现是不大满意的。除了面试的客观情况之外，总觉得自己发挥得没特别好。最介意的就是讲国奖那一部分的重点时，面试官没有怎么仔细听。
自己上台经验可以，后面没有因为这个影响。（楼主习惯性讲话配手势），讲到快要结束时（我刚好讲完啦，本想再扯点什么），计时员纵然说停，吓死宝宝了，没有一点点防备。

不过，最安慰的是，中间一个面试官全程都有在仔细听我讲。

付出很多，希望有好的结果。我来造福后人，顺便赞赞人品。噢耶~

4.6 农信社上岸经验贴

本文原发于应届生 BBS，发布时间：2016 年 4 月 9 日
地址：http://bbs.yingjiesheng.com/thread-2038237-1-1.html

本人刚刚考上农信社，后天要去体检了，在这里想分享一下我的经验给大家，希望对下一年的同学们有用。
网申其实也是去广金投简历，如果投简历当天你没有空过去，也可以托同学帮你交简历的。
接下来就是笔试了，我笔试准备了两个星期，笔试有行测和金融，行测主要是背诵近两年的省考真题，不过我今年考的涉及的是近三年的考题，还有国考，还有模拟卷。我个人觉得你如果有提前去复习，完全是没问题的，甚至你考试的时候很多题一看就知道答案，完全不用思考。金融这部分可以去做一些银行从业资格的题，或者看一本叫公共基础的书。
面试也不会很难，面试我们当时只给了一天时间，最重要的是你要背好你的自我介绍，但是不用太多太复杂，讲重点。因为面试的时候是有很多个考官，前面 5、6 个左右 4 个，你站在中间的时候是会很紧张的，一定要背好。接下来问答题也不会很难，主要是你要了解农信社的服务宗旨啊还有银行一些结构以及他内部人员的主要作用。当你掌握这些以后你就可以回答好随机提问的问题。
大概就是这样

4.7 2016 潮安农信

本文原发于应届生 BBS，发布时间：2016 年 4 月 1 日
地址：http://bbs.yingjiesheng.com/thread-2037333-1-1.html

今天结束了两年的求职路。不知算不算结束，反正是终于有一个回报了。在此劝告师弟师妹不要一心想进银行，真的非常难，特别是潮汕地区的，比较容易进的是佛山，肇庆，中山的银行，对非本地的也比较包容。.我是金融学专业的，可选择的太少，没办法只能硬着头皮上了。大四我投很多银行简历就被刷了，连笔试机会都没有。

楼主 15 届的毕业生，去年也参加潮安农信招聘了，笔试进了，面试被刷了。在学校申请暂缓就业就可以考农信。今年再考了一次，终于在今天收到录取通知。

初面是去年 12 月在广金，九点去到，排到差不多十二点多，人很多很多。今年整个潮州去笔试大概五百多人。潮安比较多，可能有 200 人。去投简历肯定不止 200 人，所以应该很多人简历就被刷了。怎么筛选的不清楚，有些专业不对口也能进，有些专业对口也进不了。看运气？

今年笔试在 3 月 19 日，100 题 120 分钟。时间比省考充足。题型是 5 数字推理，15 数学计算，10 成语，10 言语理解，10 图形推理，10 逻辑判断，10 定义，20 金融知识，10 资料分析。金融知识可以看看论坛上的金融基础 300 题，有几道是有的，不过也只几道而已。笔试之前听说是各地省考，我刷了很多很多题，买了华图的必做 1000 题。还做了国考，手机可以下载粉笔公考，没事就练。但是最后一题都没有出，出的很多是浙江和吉林的省考。我没做到。每年都不一样的，所以这个也有运气的成分，考完试听见别人说在哪里哪里做过这些题，瞬间不开心。不过还好，做的题比较多，练了速度，过了笔试。平时练习就要计时，多少分钟做哪个部分要分配好，真的要分秒必争。

面试 4 月 30 日，一般笔试后十天面试。进的比例 1:2，听说招 30 人，有 57 人面试。先抽签，然后就等了。有些要等到下午，有饭盒吃。进去面试要做好心理准备，里面很多人，中间五个面试官，两边还有几个，我第一年就是这样被吓到了。。面试是三分钟自我介绍+一道必答题+一道抽签题。不过必答题也不是全部人一样的，会换。必答题我知道的有问职业规划，问有些人觉得工作环境和工作待遇很重要，你怎么想，联合实际谈谈。多选也很多，我知道的就对柜台业务的理解，还有我抽的是四个词选一个你觉得最重要的，其中两个是责任心，沟通，另外两个词忘了。面试我是在论坛找的面筋，看往年的题。

然后今天发信息说通过了，很开心！之前一直在这里取经，就想说以后一定要来写经历回馈以后的师弟师妹！在此祝愿师弟师妹都能找到合心意的工作！多去尝试，加油。

4.8 中山农商

本文原发于应届生 BBS，发布时间：2016 年 3 月 21 日
地址：http://bbs.yingjiesheng.com/thread-2036033-1-1.html

楼主已经签约了，在论坛里得到了很多资料很感激，按照约定回来回馈论坛。我很喜欢中山这个地方，虽然不是本地人哈哈哈。但是本地应聘会有一定优势。

笔试方面，就是数学题有几题是省考原题，好像是 2014 年的山东 TAT 我也记不清了，出来的时候他们都说计算题都是，但是楼主没看就蒙过去了，其他的都米有原题，有可能是我没做到。复习之前做了 2015 年省考题和 2014 年的省考题，2013 年没做完。可能有一定的手感所以过了，分数是不公布的。20 道金融题目，楼主金融专业毕业，素以觉得难度不大。一共一百道题，两个小时。建议多做题，保持手感，找方法，大概一个月左右就可以。

面试那天冷炸了，都是俊男美女，一水儿的高挑，楼主很猥琐地围观了上午的那一批。对手很厉害，自我介绍加上一个提问就结束了，不知道评分标准。尽量自信又谦虚诚恳吧。

我看到有未来同事在这里发帖分享了嘿嘿嘿，肯定是我前面一组的。

来年祝大家都能心想事成啦。

4.9 顺德农商行--广东农村信用社 ji 笔试+ 一面+二面

本文原发于应届生 BBS，发布时间：2016 年 3 月 11 日
地址：http://bbs.yingjiesheng.com/thread-2034994-1-1.html

首先说说我从去年到今年面试过的企业

1、广东工行佛山分行 2、联合利华 3、顺德农商行 4、平安银行佛山分行

作为一枚大四应届生，学校大四上学期还有课程，所以一直在学校，我的学校距离省会 300 公里，属于偏远山区，很多机会都是错过，所以我在投的简历都是经过自己思考的，不然到时候简历通过了，通知我去面试又要面对一顿车马劳顿的奔波，太累了。 大概每一年的 9，10 月份就是各大银行的网申时间，我对自己的简历足够有自信，所以我只投了一家银行，就是工行，还有那段时间我是打算报考国家公务员的，所以没那么多时间跑去广州参加各大银行的考试，所以我真的只选择了一家四大银行之一的工行进行网申， 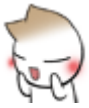 后来我才知道我大宇宙行的笔试可以说是这么多银行考试里面题目量最多，最难的一个考试（后面会叙说工行的考试有多坑）。还有其实银行我没有多大关注，以至于我错过了顺德农商行第一批的招聘。顺德农商行是我后来参加第三批招聘的。

11 月 15 号 工行笔试是在广州大学城进行的，我是前一天晚上做卧铺六个小时到广州，那一个没休息好，刚下火车就去大学城了，中午觉都没睡，我一直觉得我自己状态简直太糟糕了，发誓下次不坐晚上的卧铺。 然后第一次去大学城，大学城真的是超级大，尤其是广州大学，我在里面找了半个小时才找到考场，真的辛亏没在我妹宿舍睡觉，不然肯定迟到考试。工行

笔试有好像考了三个小时。题目量也是惊人，2.5 个小时做 120 题好像，（毕竟时隔久远，不太记得了） 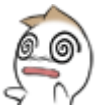 ，题目类型主要是言语理解类，数学运算类，还有英语，还有一些关于经济利润方案的运算，我觉得让我觉得坑的是！！！大部分题目不提供选项，也就是连蒙的机会都不给你，代入的方法没有用！！！！！全部提供空格栏，让你直接填答案，国考的行测都没这么难，反正我准备了国考的人都做的心有余悸，觉得我这次白来了。说实话，考完试，老爸来大学城接我我的心情也是就当为国考积累经验的态度，把自己 aq 了一下。

11 月 29 号 又来到广州参加国家公务员考试，超级多人来考的，我在广州南方医科大，但是我太迟下手，附近的酒店都被定完了，没办法选了个有两三站公交站距离的酒店。其实考完我也是觉得我状态太烂了，太紧张了，不过开心的是可以回家了。

12 月份我就在家待了 15 天左右，因为我想去 12 月 12 号广金那场农商行的招聘。期间，我还参加了华师和广技师的两场校园招聘，去华师那天，真的很不幸运，刚去到就投了两个简历就下超级大雨，招聘会提前结束，无奈之下，我只能去逛街了哈哈哈 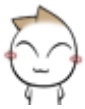 ，逛到一半居然收到上午在平安银行收摊前收到的我的简历的负责人的短信通知下午在暨南大学参加平安银行的终面通知，简直太开心了，于是我就开始奔去暨南大学，去到发现，有很多穿西装的人在等候了，到后来我才知道，他们都是通过笔试和初面的，那天是他们早就收到通知的终面。进入会议室才发现，那天下午他们是要准备群面啊，，我之前完全也是没有准备群面的东西，所以一整场都在看大神们撕逼，场面太激烈了，结束后了解了一下都是 985，211 的人尖啊，反正那次我是当学习的心态，因为发言较少，所以也没进，但是认识了很多大神，结束后交换了联系方式，就算没进我也挺开心的。

然后我就意识到要来论坛上找经验帖，积累一下面筋，然后发现联合利华供应链招聘，于是我想反正也是闲着，我就投了我第二份网申，就是联合利华的，也是比较用心，三个 open questions 都很用心回答，然后就收到中华网的笔试通知，这次又是在大学城，中大，其实我挺怕在大学城笔试的，因为实在太！！远！！了！！！

12 月 12 号，本来是打算参加广金的农商行专场，可是联合利华的笔试又在今天，所以弄得我要舍弃了，本来以为联合利华的笔试是全英文的 sql 但是后来在考试的时候才发现居然不是全英文，全英文的是招 MT 的，可是我也错过 MT 的报名和网申，供应链不用全英文，题目大概有 40 题，大概 40 分钟，听说后来另外一个考场提前了十分钟收卷，题目主要是图形推理和资料分析。做完觉得挺简单的。还可以带计算机，所以感觉没什么难度。考完试我马不停蹄的赶到广金的招聘会，到中午了还是超级多人的，第一次看到这么多人的招聘会，然后我就在顺德农商行那条队伍排下来了，我从 12 点半排到下午四点都没轮到我啊，眼看四点就要散场了，我也是心累啊，如果早知道让妈妈去帮我排队，我从中大赶过去或许还可以面试到。总之那天我排了快四个小时的队，也没有轮到我交简历，不过结束的时候，面试官都会去队伍后面收简历，其实我也是觉得无望了。从来没见过这么多人的招聘会啊。

后来去广技师面试，交了几份简历都是要等通知。对了，一月份有事务所叫我去面试，坐标再体育西，但是那时候我在学校要考试，所以又放弃了。

好，大 boss 要来了，1 月 9 号 又是有两个面试冲突，一个是工行佛山分行的终面，一个是联合利华的终面，我只有和工行说推迟一天了。因为联合利华只安排了一天面试，工行有两天选择

1.9 号联合利华，我是安排在 10.55 分的 但是我提前一个小时去到，就也让我提前面了，一共分两次，第一次是单面，是一个姐姐比较年轻，也是问一些宝洁八大问之类的问题，我还是 handle 住了，和她面完我就有把握我可以进入下一轮，果然等了一个小时左右，就去第二次单面，这次是一个老一点的女人，是一个培训师，她的气场比较大，问的问题也是我没有准备过的，所以气场就输了，想想也不应该那么紧张，我觉得放松 谦虚的心态反而会让面试官不会太大打出手，面试官都会通过你我讲话的逻辑挑刺，他们会找出自以为是逻辑漏洞来反问质疑你，你不能按着他们的逻辑走，因为太多其他因素可以辩驳。所以面对面试官的质疑，应该从容不破，别掉到他们专门为你准备的逻辑陷阱里面。找到逻辑漏洞适时回击。

说说今年联合利华的后续，其实那天我有和在场的小伙伴留微信，后来也是没有一个人收到他们的 offer 通知，我猜测联合利华今年应该不会招销售供应链的人，因为今天经济形势不大好，很多外企和大企业都在裁员，而且那场笔试另外一个

考场提前十分钟收卷，对于那场的考生不大公平。所以我大胆估计，今年联合利华的广州区域没有招人计划。所以到目前为止，既没给任何人发拒信也没有通知。

1.10 号去工行佛山分行面试，又是早到了半个小时，我不知道第一个签名第一个面试，我还以为第一个签名第一个抽签，所以 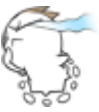 居然是我第一个面试。

工商的面试时半结构的面试，有三个面试官，然后我就 babababa 开讲了，主要都是在吹自己哈哈哈，但是我后来才发现，其实银行的面试官都是希望你别太活跃了，中规中矩比较好，我就是说太多事了，表现的自己太厉害了，才。。。。后来细细思考他的问题，简直是无力空白啊，所以他们开始反问你的时候，你一定要心平气和的回应，别太逞强。

其实工行我有一个不喜欢的地方就是，有一栏要填写是否有亲戚在工行工作，我当时填的是无，其实关系要找起来是有的，我只是想靠我自己的实力进去吧。

然后到 1.20 之前无意看到农商行第三次招聘的信息，所以我就投了我第三份网申， 过几天就通知我去面试了，先去支行进行初面，由于我之前算经历过几场终面，所以心态基本上不紧张的，而且我的姿态也是放的很低，不会再大张旗鼓的说自己校园的那些事，而且更突出我的特点，就是把话说虚一点，如果他们要开始追问了， 我在慢慢把自己的经历说出来，这样会让你的姿态更为低调和谦虚。其实面试完我是觉得我肯定会通过初面进入笔试，果然，真的就进入笔试了，然后听说会考 20 题的银行类知识，我就在论坛里找到以前考过的小伙伴提供的资料，我只是考试前一天打印出来，全部过了一眼，具体 我也不知道考了没有，总之看了总有一点心理安慰。 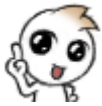 神奇的是我又被通知过了笔试，一个月后才通知，那时候我差点忘记了这次考试尼。

我同学都说我太幸运了，好吧，我承认，没有准备的考试都过了，准备了的国考反而没过，我的心是 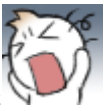 的。

2.20 号左右，去顺德培训中心终面，那里的面试准备的太 sweet 了 ，在两个候场室都准备的点心茶水，实在是太贴心，果然是土豪银行哈哈哈。

那天分两场，一场是全面，商务模拟谈判，一场是半结构化面试，还好不是无领导小组，商务谈判我觉得挺好玩的，我也是把我的姿态放的比较低，不会紧紧咬着对方不放，也没有辩论的意思，总之对自己表现还算满意，对了到第二轮面试的时候，面试官通常都会问你对自己的表现打几分，或者你觉得你那组中谁表现的最好，对方谁表现的不好，你结束群面的时候都要先做好准备怎么回答。

直到今天上午被通知通过了终面，参加体检的时候，我很开心，总算走过了百分之九十的求职路。希望积攒 rp，体检顺利，还有回馈毕业生 bbs，我从上面学到了很多，以此作为反馈吧。

4.10 2016 年佛山三水农信社招聘笔经+面经

本文原发于应届生 BBS，发布时间：2016 年 1 月 8 日

地址：http://bbs.yingjiesheng.com/thread-2028177-1-1.html

lz 抱着试试的心态投了 2016 三水农信社的柜员. . . 一路走到终面，结果还没出呢，不过还是撸个帖子，希望能给师弟师妹们一点帮助，也帮自己攒点 RP 吧

12. 12 现场招聘。 去了广金的现场招聘，相比起其他地区，感觉三水区还是蛮少人的，lz 9 点多到那里排了 2

分钟队差不多就面了 3.4 分钟，其实就是个简单面谈吧。HR 好像比较关心是不是本地人，要简单的自我介绍，还会问“如果以后工作要到其他镇愿不愿意啊”之类的……

12.18 一面。 因为 lz 在广金已经进行过面谈了，所以那天就去交了他要求交的资料、量身高、拍照，然后就可以走了。没有去广金招聘会的则要进行面谈，问题就跟上面说的差不多。lz 是上午去交的资料，人数大概是 300 人，据说当天下午也有一批人，所以估计这个一面人数是 600 人左右。

12.26 笔试。 22 号收到的通知，考试人数不到 300 人，而且当天 lz 的那个考场有几个人没到，估计统共就 250 左右的人考试。考试内容就是 75 道行测+25 道金融常识，有些题目是 2015 年国考的原题。如果有准备过国考的同学做笔试应该是无压力的，lz 之前就是准备了 2 个月国考，做得比较慢都还有时间剩...

01.06 面试。 4 号中午收到的通知，到了现场有 31 个人参加面试。面试顺序不知道是不是按笔试成绩排的咧（lz 也不太敢问那么多，别打我），lz 的面试顺序比较靠前，真是紧张的要死！一进去大约有 10 个面试官吧，做完自我介绍后，其中一个发问，然后其他的应该就是做记录、评分。只问了两个问题，一个就是对农信社的了解，另一个是专业问题（估计是会计、经济类这种跟银行沾点边的专业才会问专业问题吧，因为去年那个帖的 lz 都不是问专业问题的 T^T 所以 lz 就没准备专业问题了唉...）感觉面试最好化妆，化个淡妆整个人看起来都不一样了！穿的正装要整齐干净，不要皱巴巴的，尽量穿上正装外套，男生最好系领带哦，鞋子要穿黑色皮鞋，女生最好还是穿高跟鞋吧，显得修长点（lz 那天还看到有人穿凉鞋、靴子...真是...）面带微笑！自信！

嗯，大概就是酱！希望大家是过儿，成功拿到 offer 儿~

4.11 佛山高明农商银行

本文原发于应届生 BBS，发布时间：2015 年 12 月 27 日

地址：http://bbs.yingjiesheng.com/thread-2025653-1-1.html

楼主不是佛山银，追随男朋友选择了高明农商银行。广金初面时候好像面试官挺在意外地人选择原因，楼主就地区前景发展之类什么的巴拉巴拉一些。22 号接到笔试通知，当时在 bbs 上搜一些经验贴，没找高明地区的（这也是 lz 决定在这里发帖原因，积攒点人品哈哈哈），当然感谢贴吧朋友分享经验，确实有用。笔试大概 170 人，一个课室一起考。lz 大头虾没带身份证过去，忐忑不安面对检查证件的 hr，幸运的是遇到应该大 boss 之类人物，看了学生证跟身份证复印件就放 lz 进去。考试过程还有其他考官查证件，遇到我情况，他们都去请示那位在楼下检查我证件大 boss，幸好相安无事。（lz 教训出门之前最好再次检查所需物品）一共 100 题，2 个钟。金融知识部分 20 题三之一是银行公共基础 300 题里面的，在此感谢贴吧朋友分享，lz 复习了这部分。语言表达与判断推理，出现好几道 2015 年国考，各地区省考真题。看来平时练习这部分时候做国考省考真题是直接有效的，遇到真题概率很大。数量关系部分 5 道题是推算规律题目，15 道应用题类，包括了浓度在混合之后求法，段数长度，方阵人数公式外围人数，排列组合（一些复习资料会有这些问题总结公式）。。。大概记住就这些，希望有用。发个帖积攒人品，希望笔试能过哈哈。

4.12 2015 年农商行秋招经验分享

本文原发于应届生 BBS，发布时间：2015 年 9 月 25 日

地址：http://bbs.yingjiesheng.com/thread-1983262-1-1.html

论坛上有较多的经验介绍，我也来简单补充一下。

初面：楼主报的的容桂支行，貌似每个支行的面试形式都会有一点差异。面试是在下午两点半开始的，先是进入等候室等候，工作人员会给每个人分发两张纸，一张是填写个人简历，跟网申填的差不多，另一张是上面有两道题目，一题是关于个人的优缺点问题，另一题是分析自身的性格特征，两题都需要结合具体事项说明，填写资料的时候，工作人员会将我们带过来资料收齐，先填完资料的同学先量身高，然后在原位等候面试官。面试官来了之后，按照递交资料的顺序，6 个人一组进入面试室，里头坐着 3 个面试官，3 对 6 的形式。工作人员会简单介绍一下农商行的情况，接下来就是自我介绍，自我介绍没分顺序，谁先准备好就先讲。面试官问的问题，主要是针对简历和你的自我介绍的内容来问的，所以要熟悉自己的简历内容。

笔试：楼主本以为初面的表现不太好，初面通过的机率不会太大，就没有准备笔试这部分。九月初的时候突然收到笔试通知，那个惊喜呀… 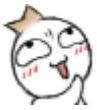 可是，重点来了，距离笔试就只有十天的时间…楼主之前都没有参加过这类型正规的招聘，所以这次算是我第一次参加笔试，一脸迷茫.. 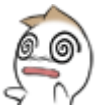 建议大家可以上网搜索一下相关的题目，了解一下大概的题型，也可以购买关于银行招聘的复习资料来看看。考试题量有一百题，虽然不多，但是在时间把握上要注意，特别是数学题上耗费的时间会特别的多，建议不会的就先 hold 住，先把会做的题先做了。本以为考试是 2:30 一直到 5:00 的，今年来了个加试，行测只做到 4:30，第二场考试是 187 道的选择题，考核的应该是偏向于分析个人性格特征的题吧，题量很多，不过时间较行测的充裕。

总结，笔试的题目有点烧脑，可能是楼主的思维转不过来吧，在时间把握上真的要注意，不然很难在规定时间内完成题目。接下来就是坐等二面通知了..内心特紧张的，毕竟笔试没有发挥好，不过貌似挺多人都不太有信心，楼主我也淡定了一点...

终面：等了大概十多天的时间终于等到了终面通知...悬着的心总算放下来了... 面试当天会按照先到顺序抽取号码牌，并把手机放入指定的信封中，等到面试结束后拿着号码牌去拿手机就 ok 了。往届据说是无领导小组+半结构化面试。今年也改革了，还是两轮，但是第一轮是类似于无领导小组的群面，一组十个人，进入面试室内按序号分为两组，然后两组是以合作关系来商谈，楼主那场群面谈得好像在吵架..所以提醒一下大家，群面的时候要注意控制一下情绪... 面完之后是单面，5 对 1 的面试，本以为会让我们自我介绍的，可能是因为每个考场的面试官不同吧，楼主这场没有要求自我介绍，一开始就是提问到实习的经验，所以在这里再次提醒一下，要熟悉自己的简历内容。面试官会针对你的回答和你的经历抛出一个问题，然后再延伸出其他相关问题，感觉这次终面问的问题都很考究，楼主后来被问到了日常工作中绩效和人员管理的一个情景模拟，其实淡定点就好，我觉得面试官主要是通过你的回答来分析你的个人能力，听到问题后先别急着回答，冷静下来想一想会不会有更好的说法。

面试结束会有一个答疑环节，工作人员主要说明一下关于员工培养、晋升渠道、薪酬待遇等问题，答疑结束后就可以自行离开了。今年在薪金方面比往年稍微高了一点，一年的实习期，本科生前三个月 3300，后九个月 4000；双学位的会比本科生稍微高一点，但不会高过研究生；研究生前三个月 4100，后九个月 5500。入职两个月后，每月会有 500 的住房公积金，外地生源会帮忙解决住宿问题。每位被录用的同学都会有一年的实习期，据说在每一年里都会有各职位的竞聘。

而关于招聘计划，这次终面大概 200+的人数，答疑的过程中有人问到大概招聘多少人时，工作人员的回复是不对外公开，但也有些人说录用比例会挺高，但是到底有多高，这就不知道了。终面结果大概会在十月中下旬出炉，祈祷一下，希望能收到体检通知吧

面试经验就分享到这里了，希望能帮助到你们吧，大家一起加油吧

4.13 惠州市农商行笔试面试经历

本文原发于应届生 BBS，发布时间：2015 年 3 月 29 日
地址：http://bbs.yingjiesheng.com/thread-1958136-1-1.html

在参加农商行笔试面试前楼主来过论坛找笔经和面经，发现关于惠州农商行的笔经面经寥寥无几，要不就是好几年前的，跟今年的情况不太一样，因此写一下 2015 年惠州农商行的笔试面试情况。

今年是 2 月 1 号进行笔试，惠州、博罗和龙门统一考试，笔试内容有行测和金融知识，没有英语，金融知识有 20 道题，考的很专，建议网上找一份"金融知识三百题"的资料来看，考试前一晚楼主看了一点点，考试时发现有些就是原题...

关于面试，大概是在考试后的一两个星期进行的，早上八点到等候室签到，签到表顺序和面试顺序不同，惠州的（不包括博罗、龙门）今年有接近 70 个进入面试，招多少个不清楚，签到之后工作人员会说明面试流程和要求。大概 9 点开始面试，念到名字的出示就业推荐表原件，身份证和准考证，并把个人物品放到等候室外面的大厅（有人看管的），然后就回到等候室等面试。这里提个醒，面试是一对多，一个面试者多个面试官，只有一个面试室，面试室前面坐了一长排面试官，左右两边还各有几个工作人员，环境压力可想而知...进去面试室之后先抽签，抽到几号，工作人员就会告诉你你要回答的题目是什么，然后就站在指定的位置上（没错，是站在贴了一张纸的位置上）开始自我介绍，介绍完毕后回答抽到的题目，全程（自我介绍+1 个题目）控制在 5 分钟，面试官不提问，回答完问题后就从另一个门出去，拿上放在大厅的个人物品和手机就直接坐电梯回去，不允许再回到等候室，这也是为什么要把东西放在大厅的缘故吧。所以在后面面试的人也没机会跟前面面试的人交头接耳。至于抽签的问题，楼主也才抽到一个，就不以偏概全啦！

4.14 清远农信社经验之谈

本文原发于应届生 BBS，发布时间：2015 年 3 月 13 日
地址：http://bbs.yingjiesheng.com/thread-1955793-1-1.html

LZ 考的是清远县级的农信社，已通过体检。当时考试前就遇到很多情况都不了解，关于农信社的相关网站几乎没

有，主要还是在应届生这里寻求答案，所以就跟大家谈谈我所知道的一些经验吧，希望以后能对跟我从前一样的人多少有点帮助。

1.报名

广金每年都有这个的招聘会，基本就在 12 月份，能去现场就尽量去吧，特别是市级的。也可以直接到要报考的地方投递简历等东西报名，时间一般比招聘会晚几天，具体的可以自己百度。（PS：非本人亲自报名也是可以的）。至于网上报名，貌似不支持。另外，基本报名就有笔试机会，所谓的筛选简历基本没用，因为招聘不限专业，对异地限制也很少。

2.笔试

试题：论坛几乎每年都有真题分享跟笔经（每年都有个汇总），可以参考。总的来说，考的几乎都是公务员省考题（近 4 年），今年的特殊了些，考了国考模拟题。

题型是 言语理解（没有病句，主要是选词填空 10 道和片段阅读 10 道），数量关系（数字推理 5 道，数学运算 15 道），判断推理（25 道），资料分析（10 道）和银行从业基础（25 道），共 100 道题，120 分 钟。题型是我考试的，也看过其他地方和前几年的，就算有所改变也不会很大。另外，清远每年都会与其他市考一套题，过往都是揭阳，而今年则换成了惠州。

试题可见 http://bbs.yingjiesheng.com/forum.php?mod=viewthread&tid=1951231&extra=page%3D1%26filter%3Dauthor%26orderby%3Ddateline

备考：BBS 上太多，就简单说一下，首先建议猜题及多做题并行，则有所侧重地多做题，因为出的都是今年省考真题，运气好些就能猜中，不好的话做多了也有题感。其次做题要分次序，计算题不好的尽量放最后做吧，考试是可以带计算机的（尽量带吧，方便太多）。对于银行从业基础类的题，BBS 上有**银行从业基础 300 道（必看）**，只能说这个实在无解，每年都至少有几道，另外再附上其他地方看到的基础题吧（上一年有考到，今年没有）。

其他：笔试时间具体看市里面的决定，年前年后都是不定的，（但有个规律是看过年时间，1 月份早过年的，就会年后考，今年 2 月中下旬才过年的就会年前考）所以还是有空就多做题吧，会在考前一个星期左右通知笔试具体时间的，一般以短信形式。考试在清城中学，早上 9 点，远的建议提前一天在周边旅馆住宿。

达标：主要还是看招多少人划分数线，而笔试成绩是保密的，说是属于银行机密（或许会有人担心公平性，但就我所见即便成绩保密但还是公平的，认识的一些人家人就是农信社的，甚至级别不小，但笔试没过，谁也帮不了，可见笔试审核还算公平）。另外，提醒一点，虽然还有面试，但笔试成绩很重要，占总成绩至少 6 成，可参考公务员，如果你笔试高人一等，面试别人也难以拉你下马了。

3 面试

时间：笔试后第 4 天就接到面试通知，也是短信形式。而面试时间是几天之后。

准备：仪容仪表这个很重要，发型要规矩些，且最好穿正装。自我介绍是必备的，

面试：听说往年是群面，而今年则是单面，具体可以看看 http://bbs.yingjiesheng.com/forum.php?mod=viewthread&tid=1953218&extra=page%3D1%26filter%3Dauthor%26orderby%3Ddateline

关键词是形象，礼貌，自信，淡定。

其他：关于面试通过比例，一般为 2:1，这里也就涉及到了笔试了，如果计划要招 20 人，则面试人数大约会是 40 人，则会划线在笔试成绩 40 名左右。刚也说过笔试跟面试成绩大概是 6:4，所以笔试成绩尽量靠前，必定是有好处的。还是关于公平性，只能说大部分都是公平的，主要还是看成绩。其实到了面试，基本有点关系的家里都会找找关系，特别是县级地方，除非关系人特高级，不然人人都找也就相当于没有了。或者关系一般但成绩硬伤也是挺困难的。反正据我知道的，有说"过了笔试就没问题了家里有关系"，笔试是过了但还是没进；有托了关系，成绩一般过不了的；也有什么关系都没找，当作省考前练习但是进了的。所以，关系是要找的，试也是要尽

力考的。

4.体检

通过面试的通知会比通过笔试的通知时间长些，大概两个星期，所以也别急。

了解了一下，体检不会太严，小问题很多人多少都会有点所以不用太担心，而大问题其实在学校的体检时也应该都知道了。这里的体检主要是看是否有传染病，其影响不言而喻。体检基本是不刷人的，大可放宽心。另外，如果面试通过了，会要求交上三方协议，先准备好吧。

最后，愿各位前程似锦。

（ps：看过很多 BBS 上的贴，印象很深的就是个别一些人上来就各种问，明明 BBS 上就有也很多很明显，但就是不会自己找，都大学生了，你的事情可不是别人的（女生除外哈），同学）

银行从业基础 1.doc
371.79 KB, 下载次数：8

银行从业基础 2.doc
288.25 KB, 下载次数：4

银行从业基础 300.doc
155.04 KB, 下载次数：9

4.15 清远清新农信社备考有感

本文原发于应届生 BBS，发布时间：2015 年 2 月 14 日
地址：http://bbs.yingjiesheng.com/thread-1953218-1-1.html

笔试完就想写一篇经验贴，因为一直以来也在关注 BBS，觉得帮助甚大，有必要回馈一下，帮助下一届孩子们。最重要的是，根据之前帖子分享经验来复习，非常幸运的在一百分的题目中，有大概八十五题是做过的，当然也不是全部记得答案，但起码整个考试过程都是很顺利的！最后得分 80+

1.关于笔试备考

笔试时间：2015.02.01

笔试地点：清城中学

农信社的笔试并不难，关键是复习的方向要把握准确。因为之前参加过工行的笔试，觉得题目真的是相当考验人，自己的没有好好准备，所以一击即落。有段时间也活在这个阴影里，觉得自己太水。所以在备考农信社时在缺乏信心之余就咬咬牙抽空准备了。今年的题目分布大概是：

1-5.数字推理

6-20.数量关系

21-阅读理解（选词啊，文段阅读啊)

？-65.逻辑推理（图形推理，逻辑判断)

66-90.金融知识

91-100.资料分析（今年可以带计算机，所以资料分析很方便，但是也还是花了些时间才做完）

行测就是看各省公务员省考真题。看之前有帖子有些单纯说省考真题，难免会有些筒子会误会觉得只是广东省省考真题考记住是各省！！各省！！（当然也不是每个省每年都有一份题，有十几个省份是联考的，只用一份题目，所以别看到各省就不想看，觉得太多）关于看哪年的，我自己看的是 2013 和 2014 年的，也就是最新的两年。当然，今年题目也有少部分是抽取了 2015 年国家公务员考试模拟题。所以想要考一场有把握的试，可以提前看看 BBS，有些市区会先考，比如今年佛山和揭阳先考，就有人分享真题，你就可以大概估摸今年题库的抽取路数。2015 年清远考试真题链接：http://bbs.yingjiesheng.com/forum.php?mod=viewthread&tid=1951231&extra=page

%3D1%26filter%3Dauthor%26orderby%3Ddateline 可以参考一下（与惠州同日考，所以题目一样）

关于金融部分，就看银行从业 300 题，有空就做做 http://www.exam8.com/zige/CCBP/ 这个是考试吧的链接，里面会有每年银行从业考试真题，有空练练，不用刻意背下来，做过肯定对答案有印象。但是有一点必须说，不是全部金融题目都是这里面抽，有大概十题左右是财会方面的，我也没复习到。所以不知道题源。

2.关于面试

面试时间：2015。02.10

面试地点：清新区青和市场农信社总部

流程 1：抽签

早上九点准备开始面试，但是当天八点半到后发现已经很多人到了，在排队抽签。很幸运抽到 15 号，不用排到下午

流程 2：候场

没有分组，一个一个轮流进去，候场的在另外一个会议室等着，有空唠唠嗑，消除紧张情绪

流程 3：入场

进去后发现主要的面试官有五个，但是旁边还有坐着几个领导吧，还是什么干部，不懂。面试者站在一个小舞台上，前面杵着一根麦，由于时间关系，面试者多，所以后面自我介绍都省了。主要问了我五个问题：Q1.请介绍你的家庭情况； Q2.你觉得做事和做人那个重要；Q3.你的专业特长；Q4. 我们农信社暂时没有国际业务这一块，你进来后怎么办？（因为我是国际贸易专业）Q5.农信社是你的首选吗？有没考虑考公务员？

其实面试完，我都不知道自己当时说了什么，但是有一点很重要，就是要淡定，不要紧张，适当微笑！一进场那时先向面试官投以微笑！

3.总结

从 9 月校招开始，我也没怎么跑宣讲会，其实内心最想回到家乡这边工作，而且最实际的一点就是，地方的农信社待遇不错。所以在备考方面下了功夫也花了时间，结果也比较满意。过年后会发体检通知。希望对以后想考农信社的孩子有帮助，祝你们成功。

4.16 2014 年秋招，顺德农商银行面试+笔试+面试经验

本文原发于应届生 BBS，发布时间：2015 年 1 月 22 日
地址：http://bbs.yingjiesheng.com/thread-1949285-1-1.html

lz 一直想写一篇关于顺德农商银行的秋招经验，原因是自己参加招聘的时候一直苦于没有找到完整的面试经验，希望能够对师弟师妹们有所帮助。但是鉴于本人的写作水平有限，一直不敢献丑 ，从终面之后一直在关注是否有同学分享了面经，如果有的话 lz 就不用写了 。但是很可惜没有，所以师弟师妹们只能够忍受师兄

蹩脚的语言水平了。 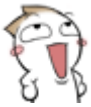 不知不觉又说了好多废话，哈哈，其实师兄文章最大的毛病是说了一大堆，却没说出重点（作文分数一直在及格线游离） 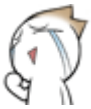

以上都是废话可不看，要是你已经看了 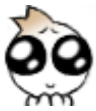 ，以下开始说重点：

顺德农商银行的秋招分为网申、支行面试、笔试、总行面试四部分 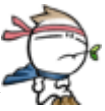

一、网申，lz 是在 11 月初完成网申的，当时听说顺德农商行很高冷以为会连网申都过不了的 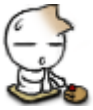 。网申时需要登陆顺德农商银行官网的"人才招聘"（在左下角），注册并填写简历信息，然后申请职位，佛山户口的可以选择"户口所在地支行"，非佛山户口只能选择"总行分配"。即使忘了网申，也可以通过参加 12 月中旬在广金举办的广东省农信社招聘专场，现场上交简历并简单面试。

二、支行面试，这里的支行指的是以镇为单位的，管理着镇上所有的网点，比如说乐从支行管理着镇上 30+的网点。12 月份上旬，lz 被电话通知过了网申（有很多批），并告知需准备资料（有一大堆，得用笔记）去顺德乐从支行（你报名或者分配的支行）参加面试，lz 是下午 3 点的面试，但是迟到了 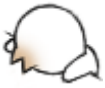 。1、从大堂进去后，需用身份证领取来访单，然后有一位姐姐带到会议室等候，会议室有 25 人左右；2、进入会议室后需要签到，并且脱鞋量身高（好残酷，还好 lz175 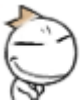 ）；3、然后上交资料，领取两张表填写，其中一张是简历信息，另一张上面有两个道题，一道简述自己最大的优缺点，另一道简述金融与经济的关系；4、HR 姐姐介绍支行的薪资待遇；5、面试环节：自我介绍+半结构，面试过程由支行行长跟两个 HR 姐姐负责，第一环节自我介绍一分钟，然后把感兴趣的留下参加第二环节，谁先想好谁就先说，超时 HR 姐姐会终止你，介绍时尽量说一些跟别人不同并且能吸引面试官的，特别是支行长，第一环节结束后过了一会，HR 姐姐宣布留下来的名单，有 15 人分成 3 组，很多在 lz 看来很优秀的但是受限于身高没能留下。第二环节是 3v5 的半结构面试，主要是问一些常见的面试问题和简历上的问题做进一步了解，比如为什么面试顺德农商银行，优缺点之类的，这些上网搜索一下面试常见问题都可以应付自如的。面试完已经 6 点多，lz 匆匆回广州，风那个吹那个冷啊 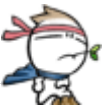

三、笔试，面试后大概一周接到乐从支行 HR 的电话通知，告知通过了面试和笔试的时间地点，同时总行也发了邮件到邮箱，关于笔试的复习看行测和银从考试的银行基础两本书就可以。笔试时间是 12 月 21 日 9:30，地点在大良的中专学校，lz 在天河客运站搭 7:10 的车大概一小时到达大良客运站，步行至考场大概 20 分钟，9 点之前就已经到达。笔试内容：80%行测+20%银行知识，时间两个小时，其中行测数学计算和数据分析需加快速度，避免无法全部完成。

四、总行面试，2015 年 1 月 6 日总行在官网公布了面试的名单，可自行下载查看面试地点和时间；lz 这一届招聘总共有 600+人通过了笔试，分成 5 天 10 批，lz 的面试时间实在 14 号下午 14:00，地点在顺德农商银行培训中心，进去的时候要先在保安处签到，之后直走上二楼，在走廊随机领取号码牌（需验身份证），60 多人被分成了 6 组 lz 那一组 11 个人，随后进入等候室按照号码就坐。放好物品后，需到组别对应的位置量身高并领取信封写上姓名及号码将手机关机后放到信封里，等面试结束后用号码牌领取。等等等等等等等等等等候.....
面试分为两个环节：无领导小组+半结构，第一环节同时进行，1、3、5 分为一大组，2、4、6 为一大组，分别前往面试室面试。按照号码就坐之后，HR 会宣读面试流程，首先是小组内的无领导面试，然后各小组派一名代表出来做总结，最后由所有面试官评分（每个小组都有 5-6 个面试官观察你们无领导讨论），第一名 120%分数，第二 100%第三 80%；由于三个小组拿到的题目是一样的，所以组内的讨论结果就尤为重要。第二环节半结构面试，每一组按号码从小到大进行（未排到号码的同学在原来的等候室等待），面试官还是刚才无领导讨论坐在对面的几个面试官，每个人的面试时间 HR 声称是十分钟，面试官会先让你进行一分钟自我介绍，但其实她会突然打断你进行提问，然后一直提问下去，类似于压力面试但也没那么紧张，lz 面试了 10+分钟，都是比较常见的问题，

上网参考一下别人如何回答就可应付。面试介绍之后就可以换手机走人了 。PS:在和其他同学交流中，发现有一个情景模拟问题都被问到，就是如果你跟一个客户经理一起去见一位大客户，你应该怎么做？

谢谢各位看到了这里，lz 写作水平有限，如果让看客心情不愉快了，你 tamadelaidawoa

据说这是一个神奇的网站，希望能够收到顺德农商银行的体检通知。

4.17 佛山农商 2015 校招面经&笔经

本文原发于应届生 BBS，发布时间：2015 年 1 月 6 日
地址：http://bbs.yingjiesheng.com/thread-1944270-1-1.html

为了感谢应届生一直以来对我的帮助特地面完回来回馈大家~~

2014 年 12 月 13 日　广金农信社招聘会海面
基本上比较大的城市都很多人排队的，比较偏远的如清远就没有人排。。。有的地区顾虑到人多就只收简历随便问几个问题，但是佛山禅城的 HR 来的算比较多所以面试会久一些，但是来排佛山的实在太多了估计最后应该面不完吧。。。这里说下面试过程：首先是自我介绍，自我介绍完了 HR 会提问。HR 问的问题挺随机的，问我的就是学了什么课程，学校情况（楼主是本 B 学校 ），还问了一些基本专业知识比如商业银行的三性和叫我

说有关金融的三个词语。。。幸好隔壁的工作人员 MM 提醒了一下我 然后看见我的英语水平就叫我用英文自我介绍一下完全没准备的我说得超烂。。。HR 最后还补刀一句"根本没有四级水平" 幸好 HR 哥哥人好最后给了我一个笔试的机会

2014 年 12 月 21 日 佛山电大笔试

完全没想过这么快就笔试 居然还在四六级的后一天。。。两个小时 100 道题，其中行测与金融知识题量比大概是 8:2，行测基本上正常的题型都有，好像说是从省考的题目中抽出来的，难度不算大，不过楼主数学实在太差，数学题基本不会 金融知识感觉不是平常那种题型，是比较贴近现实的题目，所以不会 还有法律题我也不会 考试是用答题卡的，跟高中考试差不多，没有前面人说的常识题。总共 600 人考试。

2015 年 1 月 6 日 佛山农商银行总行大楼一面

600 人的笔试刷了 400 剩下 200 进入一面。一面居然没有发短信，还是楼主顺道去官网溜达的时候发现的 。。。幸好有这个习惯。。。总行大楼离地铁站太远了，，，走了我 20 分钟才到 去到十三楼先弄名牌，交简历就业推荐表复印件，签到，然后交手机~~~~~~~不懂为什么要交手机，是怕泄题吗？面试形式是无领导，一组 11 个人，我们组全是女生，进去面试前试室外有个称每个人都要量身高体重。。。总共好像有 5 个面试官，面试官隔壁的投影有计时，到时间会自动提醒。（赞一个）第一步每个人先一分钟的自我介绍，然后抽题，两分钟阅读题目，每人一分钟陈述观点，十分钟讨论，两分钟总结。题目还算简单，基本上组员意见还是挺一致的。。。也很和谐。。。。还有一点，官培和柜员是一起面试的，所以组员有海龟有硕士有 211 亚历山大。。。求不刷啊

面经写完了，楼主想问下童鞋们这次佛山农商招多少人还有待遇怎么样，求知情人士透露 另求过求 OFFER

啊 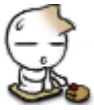

4.18 给下年农信考试的一点经验

本文原发于应届生 BBS，发布时间：2014 年 4 月 7 日
地址：http://bbs.yingjiesheng.com/thread-1852729-1-1.html

本人今年考潮安农信 笔试面试通过了 现在等待体检 趁有空 发发经历 给他人参考
对于笔试 就是行测和金融知识 好像 100 题 全部单选 金融题大概 20 题吧 我也不太记得了 行测题目大多都是往年公考题目 金融题就金融题 我也不知去哪找 反正我网上找了很多很多 打印都打印了 500 多张 结果就出了 2 题 而且有一题我还忘了 坑爹~~~~
对于面试 记得穿正装哦 成绩出后 3 天就面试了 面试 8 点半前要到 可是我早早就到了 那天有下雨 几个美眉穿着裙子 在门口发抖~~~~8 点多点开门就进去了 首先是签到 等到人齐了就抽签 按抽签顺序面试 警类先面 在到柜员 总共 40 多人 9 点半才开始面试 我抽都停靠后的签 就一直等 手机又上交了 就一直坐在那物色美眉 哈哈哈哈 有几个挺漂亮的 一直等到下午 中午他们有提供午餐 所以大家做好准备呆一天吧 面试第一部分是自我介绍 然后是一道固定题 应该就是大家都一样的 还有一道随机题 就是考官随机抽的 都是些应急应变题和看法的题目 面试完就可以走了 就这样。
个人感觉题目大概好像是有题库的 你们自己搜搜农信社面试题库吧 天机不可泄露太多 哈哈哈 你去搜搜 肯定有好处 每道题都去看一遍 想想怎么回答 很多题目都是可以变通的 问法不一样 但是内容大同小异 大家加油吧 求接下来顺顺利利 对于找工作的心情 是不好受的

4.19 2013 届中山农信社笔试和面试经验

本文原发于应届生 BBS，发布时间：2013 年 2 月 1 日
地址：http://bbs.yingjiesheng.com/thread-1667465-1-1.html

2012 年 12 月 8 日，顶着寒风来到广东金融学院，参加 2013 届农信社专场。8 点 15 分到达足球场，现场已经有很多毕业生在排队了。看着中山农信社长长的队伍（到场的时候，大约几十人，后来离开时，三条长长的队伍，也不知道几百号了），一种有形的压力油然而生。不知道是何缘故，后来中山农信社（也是现场唯一一个），开设了一个研究生窗口，那个人数保持在 5 人左右，还是挺快捷的。这里要提醒的是，在这个专场交的简历至关重要，如果通过了初面和笔试，这份简历将会陪着你到终面。 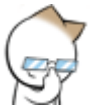

面完试就是长长的等待，可能人数比较多，筛选过程比较久，直到元旦过后才通知笔试。笔试定在 2013 年 1 月 12 日上午 9:00-11:00，中山市委党校。参加笔试的毕业生人数大概 330 左右，估计初面刷了好多人。总体而言，相比广州农商行、顺德农商行，中山农信社的笔试题目还是比较简单，题型跟省考行测类似，印象中有数列、数学运算、选词填空、逻辑判断、图形推理、类比推理、常识题、资料分析等，120 分钟 100 题，时间比较充裕！笔试完，还是漫长的等待，本

以为要等春节过后才终面的，想不到，来得竟如此突然。。。终面的时间定在了 2013 年 1 月 31 日。

终面一天内完成，分为上午和下午，可想而知，参加终面的人数不多，从编号来看，应该是 150-200 人左右。终面的流程较为简单，第一环节是填写应聘人员登记表，这个相信大家都填过好多次啦，里面有两栏估计比较重要的，就是联社内部亲属关系以及中山市内主要社会关系咯，留空的孩子伤不起啊！第二环节，量身高，交材料（记得带上就业推荐表的原件和复印件，很多同学没有带复印件）。量身高不是很严格，量了一下，问你平时是多少，然后就记录了。第三环节，面试室面试。应聘者三人一组，里面一字排开，大概有 10 位面试官，首先是自我介绍，没有限定时间，大概 2-3min 为宜。然后，其中一个坐边边的面试官就问，本次招聘主要是招一线柜员，到时候可能会分配到偏远的乡镇去工作，问问我们是否有了解过，谈谈自己的看法。另外，其中一个面试官问了一个同学，问他篮球打得如何？最后，一个面试官就问，研究生也是分配到基层工作的，问是否愿意听从单位的安排，整个面试大概持续 10 分钟左右吧。终面没有想象中难，自信点，准备下就可以了。

中山农信社没有现场答疑环节，所以尚不知道薪酬水平，也不知道如何安排。

总的来说，地方性金融机构的面试流程还是比较简单的，没有四大国有行以及其他商业银行那么繁琐，自我感觉的话，面试官主观因素和应聘者的硬性条件还是占了较大比例。面试的结果会在春节后公布，希望能够顺利拿到 offer 啦！

4.20 清远农商行笔试+面试题

本文原发于应届生 BBS，发布时间：2013 年 1 月 20 日

地址：http://bbs.yingjiesheng.com/thread-1662596-1-1.html

19 号早上考笔试，在清远技师学院，广州去大约一个钟多一点，附近租了间房，四十大洋，笔试还是按八十道行测+二十道金融经济法律之类的。笔试难度为一般，比起其它农商行貌似简单了很多，很历年的省考中好像来了几道题，最起码也是类型题。多做做国考省考就没问题了。在考场基本来了六成的学生，大概清远农商行就来了 350 号人左右吧，如果真想去清远的孩子往考场一坐就成功了一半了呀。只还记得一题是 1，26，9，124，（），342.想了挺久也没猜出来。。。下午就去逛旧城，其实发展得也还可以，到五点还没收到信息就要准备辙了，然后就收到信息说明天早上八点半在清远农商行总行面试，就是在喜来登酒店后面，也不帮我们写清楚一点，害我瞎转了二圈才找到。去到是被带到在一楼饭堂等候，还以为它会人性化的请我们尝尝它的早餐，谁知最后竟然让我在那里整整坐了一早上到 12 点多才面试。，（顺便鄙视下它总行的饭堂）。去到时它会让你现场抽签，共分为十组，每组七人，不过最后二组是 8 人，目测共有 72 人，分为 A 到 J 组，分好组就可以自己找到同

组的，可以事先聊一下，到时面试时就可以和谐多了。等待的时间太长了，最后都是闲聊扯淡了。哈哈，然后一组一组上三楼会议室面试，前面几组的大家状态好，一组大约 30 分钟，我们后面的因为大家饿得晕晕的了，进去发现面试官状态也不好，有一二个还在玩手机。面试题是小组讨论，题目是处理人际关系的最重要二个，列出了 6 个选项，用三分钟阅读材料，二分钟陈述观点，十分钟讨论。因为大家在前面已聊熟了，所以很和谐，不过最后又要鄙视下面试官，讨论时间还没结束，但大家已统一了意见，就打断说可以了（我们原以为还要选出一人作总结的，原来这次是不用的，直接省略了）。总体还是简单了，当作在清远旅游了 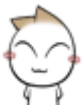 ，最后一个小发现是男生很多是来收经验的，最后不一定会去，但女生就好像比较坚定想进去。最后祝大家好运。good luck!

4.21 农商笔试面试经验

本文原发于应届生 BBS，发布时间：2012 年 3 月 31 日

离笔试刚好有一个月时间，总结了一下，希望对报考信用社的各位同学有帮助，包括一些笔试和面试的内容。笔试出的题和省考的差不多（难度，类型和省考的差不多，题目从各省的省考真题出），题目是 100 条，时间是 2 小时（省考是 90 分钟）。广东省内考的题型一般是由省农信出题，所以基本差不多。

笔试中可能也会出现和金融有关的基础知识（比较简单的,有时间可以买银行从业证的基础知识那本书来了解银行的基本知识），打算报考银行的同学可以提前阅读以下和金融银行有关的书。在此贡献一份我备考时用的模拟题，希望对大家有帮助。

笔试准备了大概半个月，考试成绩比较满意。材料是广东省的省考真题和这一份模拟题，一定要在规定的时间完成，按照省考 90 分钟的时间来练习，到真正考试的时候你会发觉时间足够。不然到考试的时候一定不够时间。

面试

在面试前并没有公布采取结构化面试还是无领导小组面试（AC），所以考试之前对这些方面都要作准备。

到候考试以后才宣布是采取无领导小组面试（AC）的形式，分为四个环节

1. 自我介绍一分钟，不能超时
2. 针对所提问题阐述自我观点，时间一分钟，不能超时
3. 相互辩论时间由考官控制，举手发言
4. 最后的总结发言，由一位同学举手发言，时间不超过 2 分钟。

结束答题以后要说“答题完毕”，完成 4 个环节后就可退场。

面试题目精选：类似就是这些吧

1. （时政题） 美国对中国的态度好差，但最近就向中国示好，话要以中国为榜样，问你对此有乜睇法

2.（情景题）如果你是大堂经理，一个九十岁的老人来办业务，你带他去前台，别人批评你，说是插队，你会怎样处理

3. （观点题）很多人都说朋友越多越好，你怎么看

总体感觉不是很难，但是要突围必须要有较为灵活的思维，争取在辩论和总结的时候发言。自我介绍也是争取分数的一个重要环节，特别是不擅长辩论的人，要做好自我介绍的准备，要表现得自信和精神。

结构化面试

在面试以前也做了很多的资料准备，不过大多是应对结构化面试的，以下的题目仅供参考，有的是过去某年的真题。至于答案，最好自己针对个人情况作答。

自我认识

1. 进行改你认为自身最大的优点和缺点是那些？
2. 你认为自身有那些素质可以胜任银行柜员？
3. 评价一下你的父母
4. 进入单位以后很多地方都不理想，此时另一家单位电话邀你面试，你怎么做？
5. 如果获得工作机会，你会如何开展工作？
6. 五年内你的职业规划
7. 制度与人情之间你将如何取舍

银行篇

8. 谈谈你对农村信用合作社的认识
9. 为什么报考农村信用合作社
10. 你如何看待农村信用合作社的改革？
11. 如果让你到路途遥远的基层工作，你会怎么办（网点一般在偏远乡镇）
12. 农村信用合作社是怎么支持三农建设的
13. 如何建设好农村信用合作社？
14. 长期坐柜台会让人没有上进心？你怎么看？
15. 农村信用合作社为什么要革？

4.22 江门市区农村信用社笔试+面试经历（超详细）

整个招聘过程不是很透明，如招多少人，笔试分数都没在官网公布，何时公布面试结果，待遇福利都没交代。不

象五邑其他地区公布成绩。整个招聘过程从最开始短信通知到面试持续 3 个月，如同马拉松赛跑。

150 人笔试（5 个考场），64 人面试（据说是 56 分以上进入面试），分成上午、下午各 3 组（不是按成绩分组），总共 6 组，每组 10-11 人。
（1）春节期间短信通知进入笔试
（2）笔试时间 2010 年 3 月 20 日上午 9：30-11：30，地点在江门职业技术学院（江门潮连大道 6 号），都是行测题，和省考国考题有部分类似，30 人一间教室，3 个监考，有点严。五邑地区笔试同一天，试卷也一样。
（3）面试地点时间 4 月 14 日，在江门市区农村信用社总部 8 楼，购书中心旁边，江门汽车总站下车搭 24 路公交车到农村信用社站下车，2 元。只需携带本人身份证原件，不需要其他证件与简历。

上午下午题目不一样。
我分在下午，我那组 50 分钟才花 30 分钟，因为大家意见很统一，没什么分歧，很快达成一致，估计悲剧了。

面试分两块（总共 50 分钟/组）：
（1）轮流自我介绍，1 分钟/每人
（2）无领导小组讨论（江门是五邑地区中最晚面试的，和新会面试题一样，估计五邑地区题都一样，但面试时间不一样）

题目是某旅行社的某导游带一个旅游团到某地旅游，碰到以下情况
1、原预定的酒店已经满了
2、部分团员职业是银行职员、公务员、教师
3、团员还没吃晚饭
4、忘记了
5、忘记了
你将如何妥善处理？
先各自谈自己的观点，两分钟内。
再讨论 15 分钟，每人每次不超过 2 分钟。
最后推选 1 人总结发言。
注：有 4 个考官坐那，11 考生围坐成 1 圈，有工作人员记时，超时会提醒。

另外据说 2009 年面试有 70 人，最终招 10 人，不知道真假，有待验证。

4.23 谈在农信半年的感想

本人今年进入到某地信社，跟大家分享一下我的经验，希望对大家有帮助。

1、关于招聘会。今年招聘会定于 11.28，当天能早去的童鞋尽量早去，因为人真的灰常灰常多。应聘的人多，其次分布是不均，珠三角城市（佛山、中山、珠 海等）是非常热门的选择，因此排队的人极多，去年我第一个投禅城，花了 1 个半小时，过程顺利。然后是顺德，足足花去我 3 个+小时，整个面试过程却只有 1 分 多钟，多了都不给，牛 X。所以早去是有好处的，排在前面，面试官还没有疲劳，给的时间相应的多。另外说点小技巧，大家可以找有空的朋友帮忙排队，这样可以 省下不少时间。

2、关于笔试。招聘会等于一面，通过的人就被通知去当地参加笔试，笔试内容其实就是公务员行政测试题，只是难度相对要小，2 个小时做 100 道选择题，这里靠个人平时积累就不多说。
3、关于面试。笔试通过后，会有人通知去面试。面试时一定要穿着得体，把该带的材料带去。面试的内容也是每个地方各异的，有的是无领导小组讨论，有的是平 时的自我介绍完问问题。面试官一般人数在 5 人以上，有些童鞋不免紧张，说话都哆哆嗦嗦的，切记要调整好心态。听清楚问题作答，不要答非所问，跟我同组的 2 人，一个紧张过度，说话断断续续，一个扯得太远，听他们说完我就知道他们没戏了。
4、体检就不说了。

以下是根据坛友的问题回答的：
1、专科生可以应聘吗？
答：看地区，顺德信社对于外地户口只要本科以上，本地可以放宽专科。其他的地区应该专科都可以报
2、非应届生可以报吗？
答：年龄不超过限制的都可以报，前提是办了暂缓就业。
3、考试内容
答：公务员行政测试题，2 小时做 100 道选择题，难度比公务员要小很多。
4、...4 想不出来，有疑问的就跟帖问吧。

附录：更多求职精华资料推荐

强烈推荐：应届生求职全程指南（第十三版，2019 校园招聘冲刺）

下载地址：http://download.yingjiesheng.com

该电子书特色：内容涵盖了包括职业规划、简历制作、笔试面试、企业招聘日程、招聘陷阱、签约违约、户口问题、公务员以及创业等求职过程中的每一个环节，同时包含了各类职业介绍、行业及企业介绍、求职准备及技巧、网申及 Open Question、简历中英文模板及实例点评、面试各类型全面介绍、户口档案及报到证等内容，2019 届同学求职推荐必读。

应届生求职网 YingJieSheng.COM，中国领先的大学生求职网站

http://www.yingjiesheng.com

应届生求职网 APP 下载，扫扫看，随时随地找工作

http://vip.yingjiesheng.com/app/index.html